GeekBrains

Циклы for, while

Семинар 2

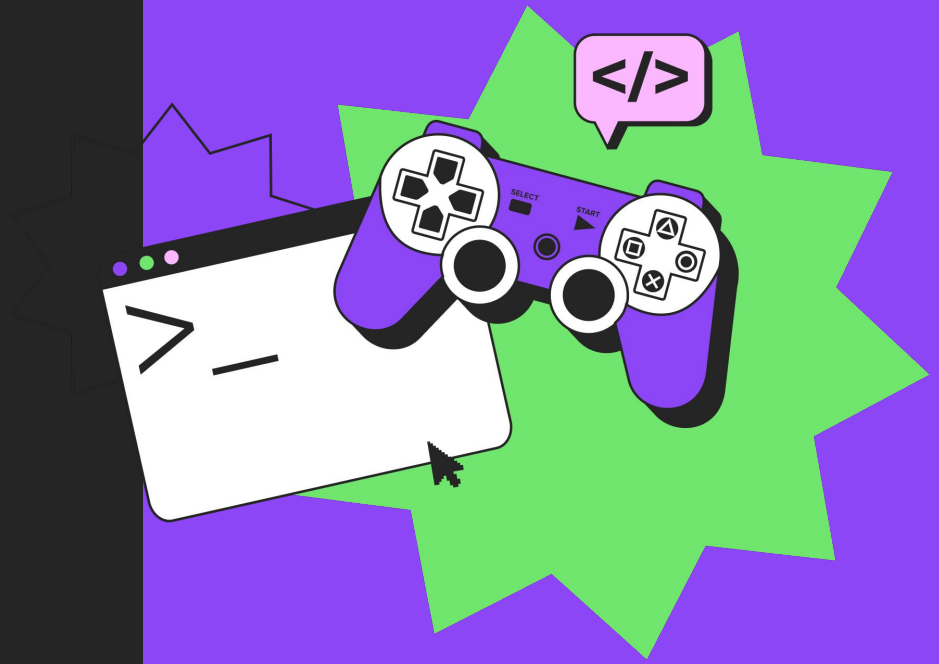

Содержание урока

План курса

1. Лекция 1. Знакомство с Python
1. Семинар 1
2. Семинар 2
2. Лекция 2. Коллекции данных. Профилирование и отладка
3. Семинар 3
4. Семинар 4
3. Лекция 3. Функции, рекурсия, алгоритмы
5. Семинар 5
6. Семинар 6
4. Лекция 4. Функции высшего порядка.Работа с файлами
7. Семинар 7
8. Семинар 8
5. Лекция 5. Google Colab. Знакомство с аналитикой
9. Семинар 9
10. Семинар 10

Что будет на уроке сегодня

- 📌 Закрепить полученные знания с лекции по теме циклы(for, while)
- 📌 Обсуждение домашнего задания
- 📌 Решение в группе задач
- 📌 Домашнее задание
- 📌 Подведение итогов

Домашнее задание

Задание	Пример
Задача 2: Найдите сумму цифр трехзначного числа.	123 -> 6 (1 + 2 + 3) 100 -> 1 (1 + 0 + 0)
Задача 4: Петя, Катя и Сережа делают из бумаги журавликов. Вместе они сделали S журавликов. Сколько журавликов сделал каждый ребенок, если известно, что Петя и Сережа сделали одинаковое количество журавликов, а Катя сделала в два раза больше журавликов, чем Петя и Сережа вместе?	6 -> 1 4 1 24 -> 4 16 4 60 -> 10 40 10
Задача 6: Вы пользуетесь общественным транспортом? Вероятно, вы расплачивались за проезд и получали билет с номером. Счастливым билетом называют такой билет с шестизначным номером, где сумма первых трех цифр равна сумме последних трех. Т.е. билет с номером 385916 – счастливый, т.к. 3+8+5=9+1+6. Вам требуется написать программу, которая проверяет счастливость билета.	385916 -> yes 123456 -> no
Задача 8: Требуется определить, можно ли от шоколадки размером $n \times m$ долек отломить k долек, если разрешается сделать один разлом по прямой между дольками (то есть разломить шоколадку на два прямоугольника).	3 2 4 -> yes 3 2 1 -> no

Практика

Задача №9. Решение в группах

По данному целому неотрицательному n вычислите значение n!. N! = 1 * 2 * 3 * ... * N (произведение всех чисел от 1 до N) 0! = 1 ***Решить задачу используя цикл while***

Input: 5

Output: 120

15 минут

Задача №9. Общее обсуждение

По данному целому неотрицательному n вычислите значение n!. N! = 1 * 2 * 3 * ... * N (произведение всех чисел от 1 до N) 0! = 1 ***Решить задачу используя цикл while***

Input: 5

Output: 120

5 минут

Задача №11. Решение в группах

Дано натуральное число A > 1. Определите, каким по счету числом Фибоначчи оно является, то есть выведите такое число n, что φ(n)=A. Если A не является числом Фибоначчи, выведите число -1.

Input: 5

Output: 6

15 минут

Задача №11. Общее обсуждение

Дано натуральное число A > 1. Определите, каким по счету числом Фибоначчи оно является, то есть выведите такое число n, что φ(n)=A. Если A не является числом Фибоначчи, выведите число -1.

Input: 5

Output: 6

5 минут

Перерыв

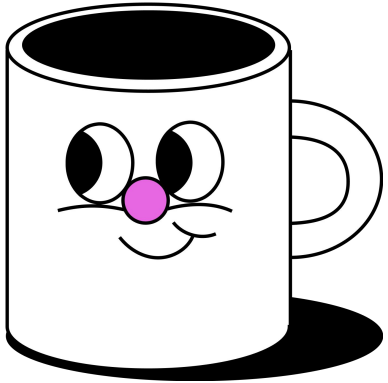

<<5:00->>

Задача №13. Решение в группах

Уставшие от необычно теплой зимы, жители решили узнать, действительно ли это самая длинная оттепель за всю историю наблюдений за погодой. Они обратились к синоптикам, а те, в свою очередь, занялись исследованиями статистики за прошлые годы. Их интересует, сколько дней длилась самая длинная оттепель. Оттепелью они называют период, в который среднесуточная температура ежедневно превышала 0 градусов Цельсия. Напишите программу, помогающую синоптикам в работе.
Пользователь вводит число N – общее количество рассматриваемых дней (1 ≤ N ≤ 100). В следующих строках располагается N целых чисел.
Каждое число – среднесуточная температура в соответствующий день. Температуры – целые числа и лежат в диапазоне от –50 до 50

Input: 6 -> -20 30 -40 50 10 -10
Output: 2

15 минут

Задача №13. Общее обсуждение

Уставшие от необычно теплой зимы, жители решили узнать, действительно ли это самая длинная оттепель за всю историю наблюдений за погодой. Они обратились к синоптикам, а те, в свою очередь, занялись исследованиями статистики за прошлые годы. Их интересует, сколько дней длилась самая длинная оттепель. Оттепелью они называют период, в который среднесуточная температура ежедневно превышала 0 градусов Цельсия. Напишите программу, помогающую синоптикам в работе.
Пользователь вводит число N – общее количество рассматриваемых дней (1 ≤ N ≤ 100). В следующих строках располагается N целых чисел.
Каждое число – среднесуточная температура в соответствующий день. Температуры – целые числа и лежат в диапазоне от –50 до 50

Input: 6 -> -20 30 -40 50 10 -10
Output: 2

5 минут

Задача №15. Решение в группах

15. Иван Васильевич пришел на рынок и решил купить два арбуза: один для себя, а другой для тещи. Понятно, что для себя нужно выбрать арбуз потяжелей, а для тещи полегче. Но вот незадача: арбузов слишком много и он не знает как же выбрать самый легкий и самый тяжелый арбуз? Помогите ему!

Пользователь вводит одно число N – количество арбузов. Вторая строка содержит N чисел, записанных на новой строчке каждое. Здесь каждое число – это масса соответствующего арбуза

Input: 5 -> 5 1 6 5 9

Output: 1 9

15 минут

Задача №15. Общее обсуждение

15. Иван Васильевич пришел на рынок и решил купить два арбуза: один для себя, а другой для тещи. Понятно, что для себя нужно выбрать арбуз потяжелей, а для тещи полегче. Но вот незадача: арбузов слишком много и он не знает как же выбрать самый легкий и самый тяжелый арбуз? Помогите ему!

Пользователь вводит одно число N – количество арбузов. Вторая строка содержит N чисел, записанных на новой строчке каждое. Здесь каждое число – это масса соответствующего арбуза

Input: 5 -> 5 1 6 5 9

Output: 1 9

5 минут

Вопросы?

Вопросы?

Вопросы?

Вопросы?

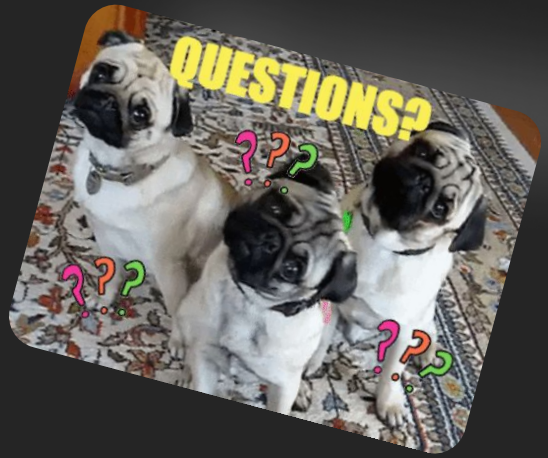

Домашнее задание

Домашнее задание

Задание	Пример
Задача 10: На столе лежат n монеток. Некоторые из них лежат вверх решкой, а некоторые – гербом. Определите минимальное число монеток, которые нужно перевернуть, чтобы все монетки были повернуты вверх одной и той же стороной. Выведите минимальное количество монет, которые нужно перевернуть.	5 -> 1 0 1 1 0 2
Задача 12: Петя и Катя – брат и сестра. Петя – студент, а Катя – школьница. Петя помогает Кате по математике. Он задумывает два натуральных числа X и Y (X,Y≤1000), а Катя должна их отгадать. Для этого Петя делает две подсказки. Он называет сумму этих чисел S и их произведение P. Помогите Кате отгадать задуманные Петей числа.	4 4 -> 2 2 5 6 -> 2 3
Задача 14: Требуется вывести все целые степени двойки (т.е. числа вида 2^k), не превосходящие числа N.	10 -> 1 2 4 8

Рефлексия

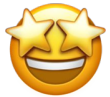

Был урок полезен вам?

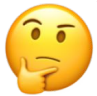

Узнали вы что-то новое?

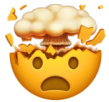

Что было сложно?

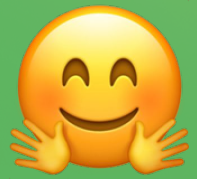

Спасибо за внимание!