بسمه‌تعالی

دانشگاه صنعتی امیرکبیر (پلی‌تکنیک تهران) دانشکده مهندسی کامپیوتر

درس مبانی اینترنت اشیاء نیمسال دوم سال تحصیلی ۱۴۰۱-۱۴۰۰

تمرین سری اول - نسخه سخت‌افزاری

انجام این تمرین به صورت گروهی امکان‌پذیر است

دانشجویان محترم توجه داشته باشند که تنها موظف به پاسخگویی به یکی از نسخه‌های تمرین هستند. لذا در صورت انتخاب نسخه‌ی نرم‌افزاری (شبیه‌سازی) نیازی به انجام نسخه سخت‌افزاری نخواهند بود و یا در صورت انتخاب نسخه‌ی سخت‌افزاری نیازی به انجام نسخه‌ی نرم‌افزاری نیست.

لیست قطعات مورد نیاز برای تمرین:

- یک عدد برد توسعه NodeMCU
- یک عدد Bread Board
- سیم جامپر نری به نری و نری به مادگی
- مقاومت های ۳۳۰ اهم و ۱۰کیلو اهم
- ده عدد دیود نوری (LED[1])
- یک الی سه عدد حسگر تشخیص میزان نور (LDR[2])
- ماژول Buzzer
- سنسور تشخیص فاصله Ultrasonic SRF04
- ماژول RFID به همراه تگ کارتی و جاسوئیچی

شرح تمرین:

هدف از این تمرین، بررسی عملکردها و قابلیت‌های نود اینترنت اشیاء است. در این تمرین از برد توسعه NodeMcu به عنوان یکی از نودهای اینترنت اشیاء استفاده می‌نماییم. برد NodeMCU یک پلتفرم سخت‌افزاری متن باز است که برای پروژه‌های IoT که به اتصال بی‌سیم نیاز دارند، مناسب است. برای آشنایی با نحوه عملکرد این برد، آموزش‌های آنلاین مختلفی در سایت‌های ایرانی و خارجی وجود دارد که می‌توانید از آن‌ها بهره ببرید. به طور مثال، برای آشنایی مقدماتی با برد NodeMCU می‌توانید به این لینک مراجعه کنید.

[1] Light emitting diode
[2] Light-Dependent resistor

بخش تئوری:

۱. در مورد مقادیر آنالوگ و دیجیتال به سوال‌های زیر با توضیح کافی پاسخ دهید.

A. تفاوت مقدار آنالوگ و دیجیتال در چیست؟

B. در ریزپردازنده ها چگونه می‌توان مقدار آنالوگ را به دیجیتال تبدیل کرد؟

C. فرض کنید یک مدار با زمین[3] ۰ ولت و بیشینه ولتاژ ۳,۳ ولت داریم. مقادیر آنالوگ و دیجیتال در این مدار در چه بازهایی می‌تواند باشد و چه مقادیری را اختیار می‌کند؟

۲. در یک خانه هوشمند یک پنکه با بیشینه توان ۲۰۰ دور بر دقیقه وجود دارد. با فرض اینکه مقدار دور بر دقیقه و ولتاژ ورودی به پنکه رابطه خطی داشته باشند و فرکانس PWM[4] میکروکنترلر برابر 500Hz باشد برای اینکه پنکه ۸۰ دور در دقیقه بچرخد مقدار duty cycle را بر حسب درصد و همچنین زمان در یک دوره زمانی را محاسبه کنید. اگر بخواهیم در کد از تابع analogWrite() استفاده کنیم برای رسیدن به ۸۰ دور در دقیقه باید چه مقداری (بین ۰ تا ۲۵۵) به تابع بدهیم؟

۳. درمورد مقاومت LDR به سوال های زیر پاسخ دهید

A. در مورد مقاومت LDR تحقیق کرده و توضیح دهید نحوه کار آن چگونه است.

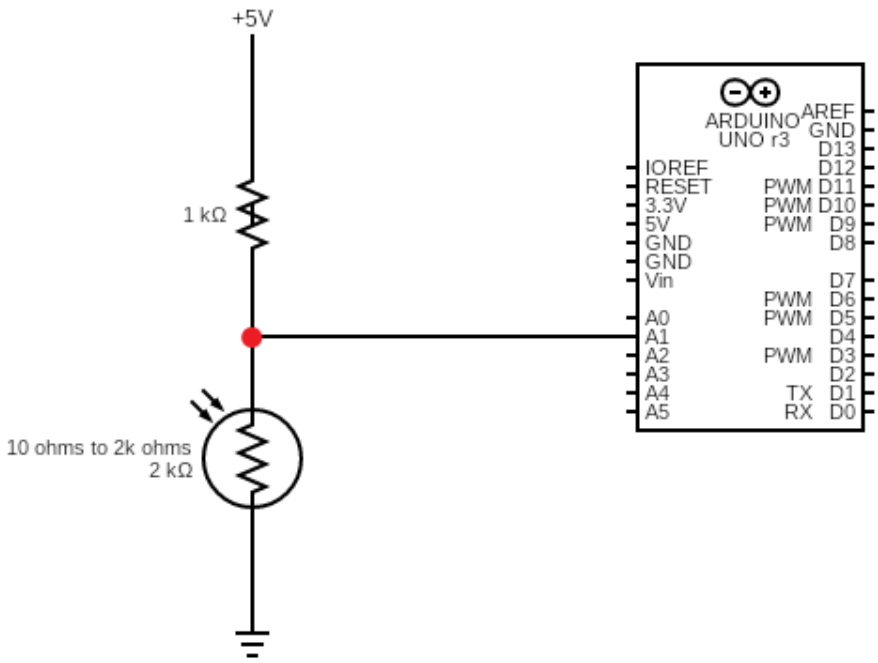

B. با توجه به مدار شکل ۱ به سوال های زیر پاسخ کامل دهید

i. مدار مشخص شده در شکل ۱ را به طور کامل تحلیل کنید و مشخص کنید چه کاری انجام می‌دهد. (پین A1 یک پین ADC است)

ii. مقدار ولتاژ کمینه و بیشینه‌ایی که برروی پین A1 قرار می‌گیرد را محاسبه کنید

[3] ground
[4] Pulse-width modulation

شکل ۱ – مدار LDR

۴. نحوه کار، کاربردها، فرکانس کاری و عملکرد ۸ پایه RFID را توضیح دهید.

۵. سه نوع موتور الکتریکی نام ببرید و نحوه کار هرکدام را به طور مختصر توضیح دهید همچنین برای هرکدام ۲ کاربرد مثال بزنید.

بخش عملی:

۶. برد NodeMCU را راه اندازی کنید و اسم و شماره دانشجوی خودتان را را بر روی ترمینال آردوینو نمایش دهید.

۷. با استفاده از LDR یک جایگزین برای کلید فشاری[5] به منظور روشن و خاموش کردن LED درست کنید. توجه کنید که کلید باید حالت[6] قبلی خود را ذخیره کند. برای مثال اگر یک بار دست خود را جلوی LDR قرار دادید و برداشتید LED روشن شود و روشن بماند و هنگامی که بار دیگر دست خود را نزدیک LDR گرفتید LED خاموش شود.

[5] Push button
[6] state

۸.

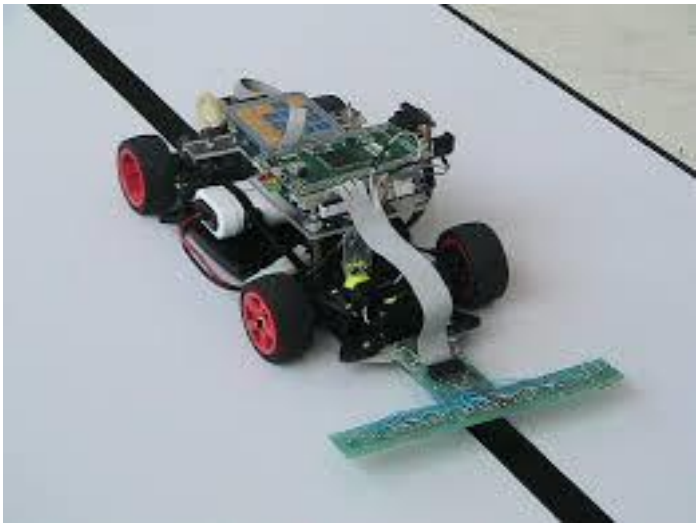

تشخیص خط!

یک تیم رباتیک در حال ساخت ربات‌های امدادگری است که مسیر حرکتی خود را از طریق خط‌هایی که بر روی زمین کشیده شده است پیدا می‌کند. این ربات خط‌ها را دنبال کرده تا به موقعیت مصدومان برسد و عملیات امداد را شروع کند.

مسئولیت تحقیق و پیاده سازی بخش line detection این ربات به شما سپرده شده است. برای سادگی فرض کنید محیطی که ربات بر روی آن قرار می‌گیرد سفید با خط های سیاه است. برای مثال می‌توانید از یک برگه سفید که بر روی آن مسیر سیاه رنگی با چسب لنت مشخص شده است مانند شکل ۲ استفاده کنید.

شکل ۲

مراحل کار:

الف) با استفاده از ADC ،ولتاژ خروجی حسگر LDR را خوانده و عدد خوانده شده را به یک عدد بین صفر تا صد مقیاس کنید و در خروجی نمایش دهید. همچنین شدت نور تابیده شده به LDR را تغییر دهید تا تغییرات عددی به خوبی قابل مشاهده باشند.

ب) حال با استفاده از یک LDR و LED مانند شکل ۲ یک سنسور تشخیص خط طراحی کنید. هر گاه که ربات (اینجا منظور از ربات bread board به همراه قطعات مورد نیاز است که بر روی آن قرار می‌گیرد) بر روی خط سیاه رنگ نیست LED قرمز رنگ روشن شود و buzzer بوق هشدار بزند و هروقت ربات بر روی خط سیاه بود LED سبز رنگ روشن شود و buzzer خاموش بماند.

راهنمایی: شدت بازتاب نور ازسطوح با رنگ های مختلف متفاوت است. رنگ سفید همه طول موج‌های نور جذب شده را بازتاب می‌کند اما رنگ سیاه همه طول موج های رنگ های مختلف را جذب کرده و بازتابی ندارد. به این ترتیب با میزان بازتاب نور تابیده شده از سطح مقدار مقاومت LDR تغییر می‌کند.

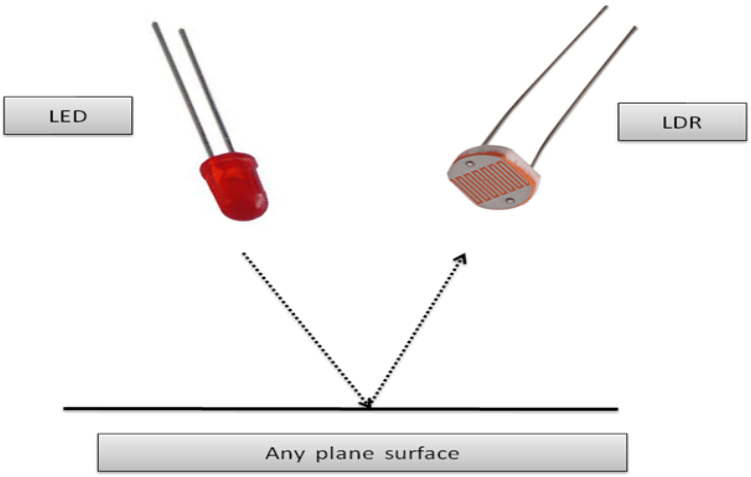

ج) تا اینجا از مقاومت LDR به عنوان یک سنسور آنالوگ استفاده کردیم و درواقع یک سنسور آنالوگ ایجاد کردیم. حال در این بخش می‌خواهیم از LDR به عنوان یک سنسور دیجیتال استفاده کنیم. روند کار به این صورت است که همان مدار (شامل LDR، مقاومت و LED) ایجاد شده بخش قبل را این بار به جای پین ADC میکروکنترلر به یک پین دیجیتال متصل می‌کنیم.

ج-الف) توضیح دهید این روش چگونه باعث می‌شود که ما از یک قطعه که عدد آنالوگ تولید می‌کند مقدار دیجیتال (۰ یا ۱) دریافت می‌کنیم. آیا این روش باعث می‌شود که مقدار خروجی مقاومت LDR ۰ یا ۱ باشد؟ برای تغییر آستانه[۷] ۰ یا ۱ بودن باید چه عاملی را در مدار تغییر داد؟

ج-ب) می‌خواهیم سیستم مسیریاب رباتی که طراحی کردیم را تغییر دهیم و به جای یک سنسور LDR که به وسیله ADC مقدار آن را می‌خوانیم، سه عدد LDR داشته باشیم و مقادیر آن‌ها را به صورت دیجیتالی دریافت کنیم(۰ به معنی روی خط مشکی نبودن و ۱ به معنی بر روی خط قرار داشتن یا برعکس). برای این کار باید LDR هارا در یک خط روی مدار مانند شکل ۲ قرار دهیم با توجه به این آرایش LDR ها، برای این که ربات در مسیر مستقیم حرکت کند LDR وسط همواره باید بر روی خط مشکی باشد. اگر LDR سمت راست برروی خط مشکی باشد و خط را تشخیص دهد به این معنی است که ربات به سمت چپ متمایل شده است پس برای تصحیح مسیر ربات باید به سمت راست برود. اگر ربات به سمت راست متمایل شده باشد یعنی LDR سمت چپ بر روی خط قرار گرفته است. حال با توجه به توضیحات داده شده رباتی طراحی کنید که با ۳ عدد LDR خط را تشخیص دهد و با یک سروو موتور زاویه‌ایی که ربات باید داشته باشد تا بر روی خط بماند و به مسیر مستقیم ادامه دهد را مشخص کند.

راهنمایی: ۳ زاویه برای قرارگیری بازوی سروو موتور در کد مشخص کنید، سپس زاویه ایی که باید ربات برای ماندن بر روی خط داشته باشد را با سروو نشان دهید. مثلا اگر LDR وسط خط سیاه را تشخیص می‌دهد سروو باید در زاویه ۰ درجه قرار بگیرد و اگر LDR سمت راست خط سیاه را تشخیص دهد سروو موتور زاویه ۳۰ درجه به چپ را نشان دهد.

[7] threshold

شکل ۳ - نحوه قرار گیری LED و LDR

۹.

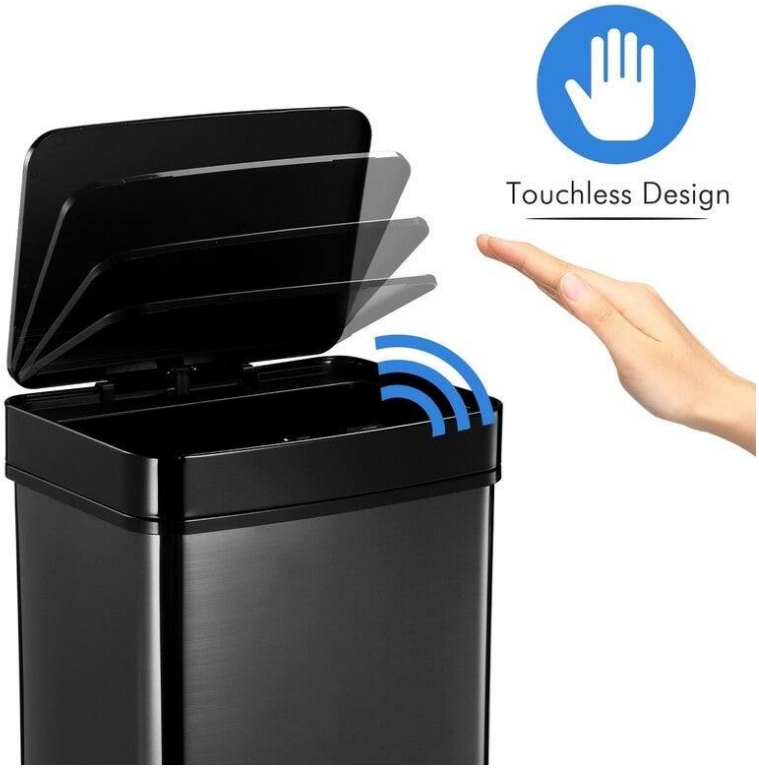

سطل زباله هوشمند!!

با توجه به همه‌گیری ویروس کرونا و اهمیت رعایت بهداشت می‌خواهیم سطل زباله‌ایی طراحی کنیم که برای باز شدن دربش نیاز به هیچ گونه تماس فیزیکی‌ای نداشته باشد. به این صورت که اگر فردی دستش را در نزدیکی سطل زباله قرار داد تشخیص داده و درب باز شود. برای تشخیص نزدیکی از سنسور ultrasonic SRF04 و برای باز کردن درب سطل از موتور سروو استفاده می‌کنیم.

اما مشکلی وجود دارد و مسئله به همین سادگی نیست. فرض کنید که این سطل زباله قرار است درون یک راهرو مجتمع تجاری قرار بگیرد. بدیهی است که سطل زباله نباید هر بار که یک فرد از کنار آن عبور می‌کند دربش را باز کند. پس باید بتوانیم تشخیص دهیم که چه کسی صرفا از نزدیکی سنسور فاصله سنج سطل رد شده و چه کسی واقعا می‌خواهد از سطل زباله استفاده کند. با توجه به توضیحات گفته شده این سطل زباله را طراحی کنید و مشکل مطرح شده حل کنید.

تذکر: از delay استفاده نکنید

شکل ۴ – سطل زباله هوشمند

۱۰. Screen light!

در این تمرین می‌خواهیم با توجه به شدت نور محیط، روشنایی صفحه تلفن همراه را کنترل کنیم. برای این کار از یک LED به عنوان جایگزینی برای نور صفحه گوشی استفاده کنید. برای تشخیص شدت نور محیط از LDR به عنوان سنسور شدت نور محیط استفاده کنید و با استفاده از PWM نور LED را بر مبنای میزان نور محیط بیرونی کنترل کنید. توجه کنید که نور صفحه گوشی نباید بر روی مقدار سنسور تشخیص نور تاثیر گذار باشد.

۱۱.

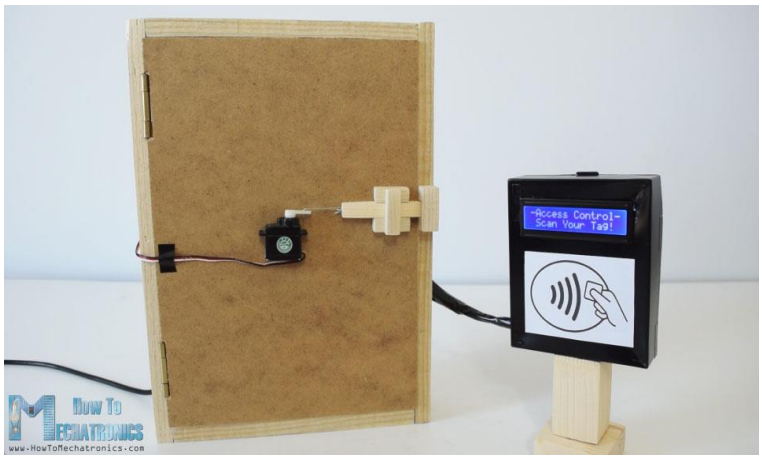

حضور غیاب قبل از کرونا!

استاد بهمان از حضورغیاب کاغذی و وقت‌گیر سر کلاس خسته شده است و همچنین می‌خواهد برای افرادی که ۱۰ دقیقه دیرتر از خود او وارد کلاس میشوند غیبت منظور کند. استاد می‌داند که همه دانشجویان یک تگ مخصوص به خودشان دارند و از شما می‌خواهد که سیستمی برای حضور و غیاب برپایه RFID مانند شکل ۵ ایجاد کنید.

سیستمی طراحی کنید که با نزدیک کردن کارت یا تگ به ماژول RFID، ابتدا اطلاعات تگ خوانده شده و در قسمت Serial Monitor نشان داده شود سپس با استفاده از پروتکل NTP[۸] زمان ورود فرد در Serial Monitor نشان داده شود. اگر این زمان در بازه زمانی مجاز بود یک LED به مدت ۳ ثانیه روشن شود و سروو موتوردر حالت باز کردن درب قرار گیرد، در غیر این صورتBuzzer به مدت ۱ ثانیه به صدا در بیاید و سروو موتوردر حالت بسته ماندن درب باقی بماند. بازه زمانی مجاز از لحظه ورود تا ۱۰ دقیقه بعد از ورود استاد به کلاس است. تشخیص زمان ورود استاد به کلاس با استفاده از کلیدی که در بخش ۷ تمرین ساختید انجام می‌شود. همچنین در انتهای کلاس اسامی افراد حاضر و غایب باید در قالب لیست اعلام شود. توجه کنید حتی اگر فردی تگ خودش را نزده هم باید در انتهای کلاس در لیست غایبین باشد.

راهنمایی۱: هر تگ را به اسم یک دانشجو map کنید.

راهنمایی۲: لازم نیست برای زمان برگذاری کلاس یک زمان مشخص مانند ۱۰:۴۵ تا ۱۲:۱۵ تعیین کنید. برای راحت تر شدن تست هایتان از هر زمانی که کلید استاد زده می‌شود تا یک بازه ۱۰ دقیقه‌ای زمان مجاز ورود به کلاس در نظر بگیرید. همچنین تایم پایان کلاس را میتوانید ۱۵ دقیقه بعد از زده شدن کلید استاد در نظر بگیرید.

نکته: ماژول RFID که تهیه می‌کنید شامل دو عدد تگ هست(تگ کارتی و تگ سوئیچی).

شکل ۵ - درب هوشمند با استفاده از RFID

[۸] NTP یا پروتکل زمان تحت شبکه، یکی از قدیمی ترین پروتکلهای مورد استفاده در شبکه های مبتنی بر IP است. با استفاده از این پروتکل امکان هماهنگ نمودن و استفاده از ساعت دقیق در شبکه های کامپیوتری به وجود می آید. برای آشنایی بیشتر میتوانید این لینک را بررسی کنید

نحوه تحویل تمرین

۱. این تمرین در ۲ بخش تئوری و عملی طراحی شده است.
برای بخش های تئوری یک فایل ارائه تهیه کرده و از روی آن پاسخ خود را در قالب یک ویدیو ضبط کنید.
برای هر سوال قسمت عملی هم یک ویدیو کوتاه حداکثر ۳ دقیقه ای تهیه کنید که شامل دو بخش زیر باشد.

الف) تحلیل مختصر کد و نحوه عملکرد سیستم
ب) اجرای کد و نمایش درستیِ عملکرد سیستم

توجه: دانشجویان این مجوز را دارند که زمان هر ویدیو را مدیریت نموده به نحوی مجموعا از ۳۳ دقیقه فراتر نرود (به عنوان مثال می‌توانید ویدیوی سناریوی چهارم را در ۲ دقیقه ضبط کرده و ۱ دقیقه به ویدیو سناریوی پنج اضافه نمایید).

۲. تحویل تمرین در قالب **۱۱ فایل ویدئویی** انجام می‌شود، یعنی برای هر مرحله از ۱۱ مرحله توضیح داده شده در بخش قبل باید یک فایل ویدئویی جداگانه وجود داشته باشد. در هر ویدئو مشخص شود کدام مرحله از مراحل فوق در حال انجام است.

۳. چنانچه به‌صورت گروهی تمرین را انجام می‌دهید، **همه افراد گروه باید در تهیه ویدئوها مشارکت داشته باشند** برای هر سوال باید صدای هر ۲ عضو گروه باشد و هر نفر بخشی را توضیح دهد. در غیر این صورت نمره‌ای به گروه تعلق نمی‌گیرد.

۴. در هر ویدئو باید مشخص شده باشد که این فایل متعلق به شما است. برای مثال قبل از توضیح مراحل انجام کار، **یک فایل word حاوی نام افراد گروه، شماره دانشجویی و بخش مربوطه** بر روی سیستم نشان دهید که مشخص کند این ویدئو توسط شما ضبط شده است.

۵. تمرین در قالب یک **فایل zip تحویل** داده شود و باید برای هر مرحله از ۱۱ مرحله، یک فایل ویدئو به همراه کد وجود داشته باشد (به جز سوال های ۱ تا ۵ که تئوری می‌باشد و فقط دارای ویدئو است). در صورت عدم تحویل کد نمره‌ی بخش مربوطه به طور کامل صفر لحاظ خواهد شد. همچنین نحوه نام‌گذاری فایل zip نهایی باید به‌صورت زیر باشد:

HW1_studentNumber.zip که در آن StudentNumber شماره دانشجویی سرگروه می‌باشد. (مثال: HW1_9631079)

۶. دقت کنید که **حجم فایل Zip شده نهایی، حداکثر ۲۵۰ مگابایت باشد**. برای کاهش حجم ویدیوها توصیه می‌شود از نرم‌افزار ZD Soft Screen Recorder استفاده نمایید. برای مستند کردن عملکرد قطعات می‌توانید مدار را از طریق وبکم نشان داده یا اینکه از اجرای کد و عملکرد سیستم با دوربین فیلمبرداری کنید و سپس روی سیستم‌عامل خود ویدیو را به اجرا درآورده و از طریق نرم افزار مذکور مجددا ویدیوی گرفته شده را ضبط نمایید و توضیحات لازم برای عملکرد سیستم را ارائه کنید. بدین صورت حجم ویدیو ارسالی بسیار کاهش خواهد یافت.

۷. فولدر هر مرحله از ۱۱ مرحله که شامل ویدئو و کد است را به صورت زیر **نام‌گذاری** نمایید. این نحوه نام‌گذاری متناسب با تمرین خواسته شده در هر مرحله است.

01. ADC
02. PWM
03. LDR
04. RFID
05. Motors
06. Hello world
07. Button
08. Line Detection
09. smart bin
10. screen Light
11. attendance system

۸. تمامی ویدئوهای ضبط شده باید قابل پخش با آخرین نسخه نرم‌افزار KMPlayer باشد.

۹. می‌توانید تمرین را به‌صورت گروهی انجام دهید.

۱۰. مهلت تحویل تمرین ۶ فروردین ۱۴۰۱ است. برای اطلاع از سیاست‌های تاخیر به شیوه‌نامه مراجعه نمایید.

۱۱. در صورت عدم رعایت موارد ذکر شده، نمره مربوط به بخش خوانایی کسر خواهد شد.

موفق و مؤید باشید