제 2 교시

수학 영역(가 형)

홀수형

5지선다형

1. 두 벡터 $\vec{a}=(1,3)$, $\vec{b}=(5,-6)$에 대하여 벡터 $\vec{a}-\vec{b}$의 모든 성분의 합은? [2점]

① 1 ② 2 ③ 3 ④ 4 ⑤ 5

2. $\lim_{x\to 0}\frac{e^{6x}-1}{\ln(1+3x)}$의 값은? [2점]

① 1 ② 2 ③ 3 ④ 4 ⑤ 5

3. $\int_0^{\frac{\pi}{2}} 2\sin x\,dx$의 값은? [2점]

① 0 ② $\frac{1}{2}$ ③ 1 ④ $\frac{3}{2}$ ⑤ 2

4. 두 사건 A와 B는 서로 독립이고

$$\mathrm{P}(B^C)=\frac{1}{3},\ \mathrm{P}(A|B)=\frac{1}{2}$$

일 때, $\mathrm{P}(A)\mathrm{P}(B)$의 값은? (단, B^C은 B의 여사건이다.) [3점]

① $\frac{5}{6}$ ② $\frac{2}{3}$ ③ $\frac{1}{2}$ ④ $\frac{1}{3}$ ⑤ $\frac{1}{6}$

이 문제지에 관한 저작권은 한국교육과정평가원에 있습니다.

5. 숫자 $1, 2, 3, 4, 5$ 중에서 중복을 허락하여 네 개를 택해 일렬로 나열하여 만든 네 자리의 자연수가 5의 배수인 경우의 수는? [3점]

① 115 ② 120 ③ 125 ④ 130 ⑤ 135

6. 함수 $f(x)=x^3+x+1$의 역함수를 $g(x)$라 할 때, $g'(1)$의 값은? [3점]

① $\frac{1}{3}$ ② $\frac{2}{5}$ ③ $\frac{2}{3}$ ④ $\frac{4}{5}$ ⑤ 1

7. 한 개의 주사위를 3번 던질 때, 4의 눈이 한 번만 나올 확률은? [3점]

① $\frac{25}{72}$ ② $\frac{13}{36}$ ③ $\frac{3}{8}$ ④ $\frac{7}{18}$ ⑤ $\frac{29}{72}$

이 문제지에 관한 저작권은 한국교육과정평가원에 있습니다.

8. 좌표공간의 두 점 $\mathrm{A}(1, a, -6)$, $\mathrm{B}(-3, 2, b)$에 대하여 선분 AB를 $3:2$로 외분하는 점이 x축 위에 있을 때, $a+b$의 값은? [3점]

① -1 ② -2 ③ -3 ④ -4 ⑤ -5

9. $\int_1^e \ln\frac{x}{e}\,dx$의 값은? [3점]

① $\frac{1}{e}-1$ ② $2-e$ ③ $\frac{1}{e}-2$ ④ $1-e$ ⑤ $\frac{1}{2}-e$

10. 좌표평면 위를 움직이는 점 P의 시각 $t\,(t>0)$에서의 위치 (x, y)가

$$x=t-\frac{2}{t},\ \ y=2t+\frac{1}{t}$$

이다. 시각 $t=1$에서 점 P의 속력은? [3점]

① $2\sqrt{2}$ ② 3 ③ $\sqrt{10}$ ④ $\sqrt{11}$ ⑤ $2\sqrt{3}$

이 문제지에 관한 저작권은 한국교육과정평가원에 있습니다.

11.

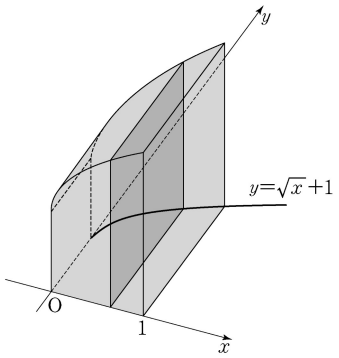

그림과 같이 곡선 $y=\sqrt{x}+1$과 x축, y축 및 직선 $x=1$로 둘러싸인 도형을 밑면으로 하는 입체도형이 있다. 이 입체도형을 x축에 수직인 평면으로 자른 단면이 모두 정사각형일 때, 이 입체도형의 부피는? [3점]

① $\frac{7}{3}$ ② $\frac{5}{2}$ ③ $\frac{8}{3}$ ④ $\frac{17}{6}$ ⑤ 3

12. 좌표공간에서 평면 $2x+2y-z+5=0$과 xy평면이 이루는 예각의 크기를 θ라 할 때, $\cos\theta$의 값은? [3점]

① $\frac{1}{12}$ ② $\frac{1}{6}$ ③ $\frac{1}{4}$ ④ $\frac{1}{3}$ ⑤ $\frac{5}{12}$

이 문제지에 관한 저작권은 한국교육과정평가원에 있습니다.

13. 정규분포 $\mathrm{N}(0,\ 4^2)$을 따르는 모집단에서 크기가 9인 표본을 임의추출하여 구한 표본평균을 $\overline{X}$, 정규분포 $\mathrm{N}(3,\ 2^2)$을 따르는 모집단에서 크기가 16인 표본을 임의추출하여 구한 표본평균을 $\overline{Y}$라 하자.
$\mathrm{P}(\overline{X} \geq 1) = \mathrm{P}(\overline{Y} \leq a)$를 만족시키는 상수 a의 값은? [3점]

① $\frac{19}{8}$ ② $\frac{5}{2}$ ③ $\frac{21}{8}$ ④ $\frac{11}{4}$ ⑤ $\frac{23}{8}$

14.

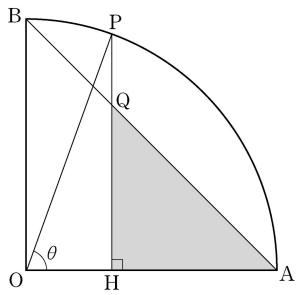

그림과 같이 반지름의 길이가 1이고 중심각의 크기가 $\frac{\pi}{2}$인 부채꼴 OAB가 있다. 호 AB 위의 점 P에서 선분 OA에 내린 수선의 발을 H, 선분 PH와 선분 AB의 교점을 Q라 하자. $\angle \mathrm{POH} = \theta$일 때, 삼각형 AQH의 넓이를 $S(\theta)$라 하자.
$\lim_{\theta \to 0+} \frac{S(\theta)}{\theta^4}$의 값은? (단, $0 < \theta < \frac{\pi}{2}$) [4점]

① $\frac{1}{8}$ ② $\frac{1}{4}$ ③ $\frac{3}{8}$ ④ $\frac{1}{2}$ ⑤ $\frac{5}{8}$

이 문제지에 관한 저작권은 한국교육과정평가원에 있습니다.

15. 곡선 $y=2e^{-x}$ 위의 점 $\mathrm{P}(t, 2e^{-t})$ $(t>0)$에서 y축에 내린 수선의 발을 A라 하고, 점 P에서의 접선이 y축과 만나는 점을 B라 하자. 삼각형 APB의 넓이가 최대가 되도록 하는 t의 값은? [4점]

① 1 ② $\frac{e}{2}$ ③ $\sqrt{2}$ ④ 2 ⑤ e

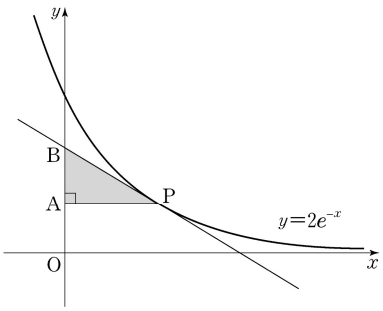

16. 좌표공간에서 원점에 대한 세 점 A, B, C의 위치벡터를 차례로 $\vec{a}, \vec{b}, \vec{c}$라 할 때, 이들 벡터 사이의 내적을 표로 나타내면 다음과 같다.

$\cdot$	$\vec{a}$	$\vec{b}$	$\vec{c}$
$\vec{a}$	2	1	$-\sqrt{2}$
$\vec{b}$	1	2	0
$\vec{c}$	$-\sqrt{2}$	0	2

예를 들어, $\vec{a}\cdot\vec{c}=-\sqrt{2}$이다. 세 점 A, B, C에 대하여 두 점 사이의 거리의 대소 관계로 옳은 것은? [4점]

① $\overline{\mathrm{AB}} < \overline{\mathrm{AC}} < \overline{\mathrm{BC}}$
② $\overline{\mathrm{AB}} < \overline{\mathrm{BC}} < \overline{\mathrm{AC}}$
③ $\overline{\mathrm{AC}} < \overline{\mathrm{AB}} < \overline{\mathrm{BC}}$
④ $\overline{\mathrm{BC}} < \overline{\mathrm{AB}} < \overline{\mathrm{AC}}$
⑤ $\overline{\mathrm{BC}} < \overline{\mathrm{AC}} < \overline{\mathrm{AB}}$

이 문제지에 관한 저작권은 한국교육과정평가원에 있습니다.

17. 좌표평면 위의 한 점 (x, y)에서 세 점 $(x+1, y)$, $(x, y+1)$, $(x+1, y+1)$ 중 한 점으로 이동하는 것을 점프라 하자.
점프를 반복하여 점 $(0, 0)$에서 점 $(4, 3)$까지 이동하는 모든 경우 중에서, 임의로 한 경우를 선택할 때 나오는 점프의 횟수를 확률변수 X라 하자. 다음은 확률변수 X의 평균 $\mathrm{E}(X)$를 구하는 과정이다. (단, 각 경우가 선택되는 확률은 동일하다.)

> 점프를 반복하여 점 $(0, 0)$에서 점 $(4, 3)$까지 이동하는 모든 경우의 수를 N이라 하자. 확률변수 X가 가질 수 있는 값 중 가장 작은 값을 k라 하면 $k=$ (가) 이고, 가장 큰 값은 $k+3$이다.
>
> $$\mathrm{P}(X=k)=\frac{1}{N}\times\frac{4!}{3!}=\frac{4}{N}$$
>
> $$\mathrm{P}(X=k+1)=\frac{1}{N}\times\frac{5!}{2!\,2!}=\frac{30}{N}$$
>
> $$\mathrm{P}(X=k+2)=\frac{1}{N}\times\boxed{\text{(나)}}$$
>
> $$\mathrm{P}(X=k+3)=\frac{1}{N}\times\frac{7!}{3!\,4!}=\frac{35}{N}$$
>
> 이고
>
> $$\sum_{i=k}^{k+3}\mathrm{P}(X=i)=1$$
>
> 이므로 $N=$ (다) 이다.
> 따라서 확률변수 X의 평균 $\mathrm{E}(X)$는 다음과 같다.
>
> $$\mathrm{E}(X)=\sum_{i=k}^{k+3}\{i\times\mathrm{P}(X=i)\}=\frac{257}{43}$$

위의 (가), (나), (다)에 알맞은 수를 각각 a, b, c라 할 때, $a+b+c$의 값은? [4점]

① 190 ② 193 ③ 196 ④ 199 ⑤ 202

18. 확률변수 X는 평균이 m, 표준편차가 5인 정규분포를 따르고, 확률변수 X의 확률밀도함수 $f(x)$가 다음 조건을 만족시킨다.

> (가) $f(10)>f(20)$
> (나) $f(4)<f(22)$

z	$\mathrm{P}(0\le Z\le z)$
0.6	0.226
0.8	0.288
1.0	0.341
1.2	0.385
1.4	0.419

m이 자연수일 때, $\mathrm{P}(17\le X\le 18)$의 값을 오른쪽 표준정규분포표를 이용하여 구한 것은? [4점]

① 0.044 ② 0.053 ③ 0.062 ④ 0.078 ⑤ 0.097

이 문제지에 관한 저작권은 한국교육과정평가원에 있습니다.

19. 두 양수 k, p에 대하여 점 $\mathrm{A}(-k, 0)$에서 포물선 $y^2=4px$에 그은 두 접선이 y축과 만나는 두 점을 각각 F, F′, 포물선과 만나는 두 점을 각각 P, Q라 할 때, $\angle \mathrm{PAQ}=\frac{\pi}{3}$이다.
두 점 F, F′을 초점으로 하고 두 점 P, Q를 지나는 타원의 장축의 길이가 $4\sqrt{3}+12$일 때, $k+p$의 값은? [4점]

① 8 ② 10 ③ 12 ④ 14 ⑤ 16

20. 함수 $f(x)=e^{-x}\int_0^x \sin(t^2)\,dt$에 대하여 <보기>에서 옳은 것만을 있는 대로 고른 것은? [4점]

<보 기>

ㄱ. $f(\sqrt{\pi})>0$
ㄴ. $f'(a)>0$을 만족시키는 a가 열린 구간 $(0, \sqrt{\pi})$에 적어도 하나 존재한다.
ㄷ. $f'(b)=0$을 만족시키는 b가 열린 구간 $(0, \sqrt{\pi})$에 적어도 하나 존재한다.

① ㄱ ② ㄷ ③ ㄱ, ㄴ ④ ㄴ, ㄷ ⑤ ㄱ, ㄴ, ㄷ

이 문제지에 관한 저작권은 한국교육과정평가원에 있습니다.

21. 닫힌 구간 $[0, 1]$에서 증가하는 연속함수 $f(x)$가

$$\int_0^1 f(x)\,dx = 2\,,\ \int_0^1 |f(x)|\,dx = 2\sqrt{2}$$

를 만족시킨다. 함수 $F(x)$가

$$F(x) = \int_0^x |f(t)|\,dt \quad (0 \le x \le 1)$$

일 때, $\int_0^1 f(x)F(x)\,dx$의 값은? [4점]

① $4-\sqrt{2}$ ② $2+\sqrt{2}$ ③ $5-\sqrt{2}$
④ $1+2\sqrt{2}$ ⑤ $2+2\sqrt{2}$

단답형

22. ${}_4\mathrm{H}_2$의 값을 구하시오. [3점]

23. 부등식 $\left(\frac{1}{2}\right)^{x-5} \ge 4$를 만족시키는 모든 자연수 x의 값의 합을 구하시오. [3점]

이 문제지에 관한 저작권은 한국교육과정평가원에 있습니다.

24. 좌표공간에서 평면 $x+8y-4z+k=0$이 구 $x^2+y^2+z^2+2y-3=0$에 접하도록 하는 모든 실수 k의 값의 합을 구하시오. [3점]

25. $0<x<2\pi$일 때, 방정식 $\cos^2 x-\sin x=1$의 모든 실근의 합은 $\frac{q}{p}\pi$이다. $p+q$의 값을 구하시오. (단, p, q는 서로소인 자연수이다.) [3점]

26.

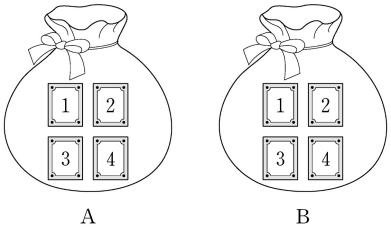

두 주머니 A와 B에는 숫자 1, 2, 3, 4가 하나씩 적혀 있는 4장의 카드가 각각 들어 있다. 갑은 주머니 A에서, 을은 주머니 B에서 각자 임의로 두 장의 카드를 꺼내어 가진다. 갑이 가진 두 장의 카드에 적힌 수의 합과 을이 가진 두 장의 카드에 적힌 수의 합이 같을 확률은 $\frac{q}{p}$이다. $p+q$의 값을 구하시오. (단, p, q는 서로소인 자연수이다.) [4점]

이 문제지에 관한 저작권은 한국교육과정평가원에 있습니다.

27. 다음 조건을 만족시키는 음이 아닌 정수 a, b, c의 모든 순서쌍 (a, b, c)의 개수를 구하시오. [4점]

> (가) $a+b+c=7$
> (나) $2^a \times 4^b$은 8의 배수이다.

28. 점근선의 방정식이 $y=\pm\frac{4}{3}x$이고 두 초점이 $\mathrm{F}(c, 0)$, $\mathrm{F}'(-c, 0)\,(c>0)$인 쌍곡선이 다음 조건을 만족시킨다.

> (가) 쌍곡선 위의 한 점 P에 대하여 $\overline{\mathrm{PF}'}=30$, $16 \le \overline{\mathrm{PF}} \le 20$이다.
> (나) x좌표가 양수인 꼭짓점 A에 대하여 선분 AF의 길이는 자연수이다.

이 쌍곡선의 주축의 길이를 구하시오. [4점]

이 문제지에 관한 저작권은 한국교육과정평가원에 있습니다.

29. 한 모서리의 길이가 4인 정사면체 ABCD에서 삼각형 ABC의 무게중심을 O, 선분 AD의 중점을 P라 하자. 정사면체 ABCD의 한 면 BCD 위의 점 Q에 대하여 두 벡터 $\overrightarrow{OQ}$와 $\overrightarrow{OP}$가 서로 수직일 때, $|\overrightarrow{PQ}|$의 최댓값은 $\frac{q}{p}$이다. $p+q$의 값을 구하시오. (단, p, q는 서로소인 자연수이다.) [4점]

30. $x>a$에서 정의된 함수 $f(x)$와 최고차항의 계수가 -1인 사차함수 $g(x)$가 다음 조건을 만족시킨다. (단, a는 상수이다.)

> (가) $x>a$인 모든 실수 x에 대하여 $(x-a)f(x)=g(x)$이다.
> (나) 서로 다른 두 실수 α, β에 대하여 함수 $f(x)$는 $x=\alpha$와 $x=\beta$에서 동일한 극댓값 M을 갖는다. (단, $M>0$)
> (다) 함수 $f(x)$가 극대 또는 극소가 되는 x의 개수는 함수 $g(x)$가 극대 또는 극소가 되는 x의 개수보다 많다.

$\beta-\alpha=6\sqrt{3}$일 때, M의 최솟값을 구하시오. [4점]

> ＊ 확인 사항
> ○ 답안지의 해당란에 필요한 내용을 정확히 기입(표기)했는지 확인하시오.

이 문제지에 관한 저작권은 한국교육과정평가원에 있습니다.