Nama : Andrean Rizky Mahardika
NIM : 20507334008
Kelas : GK1

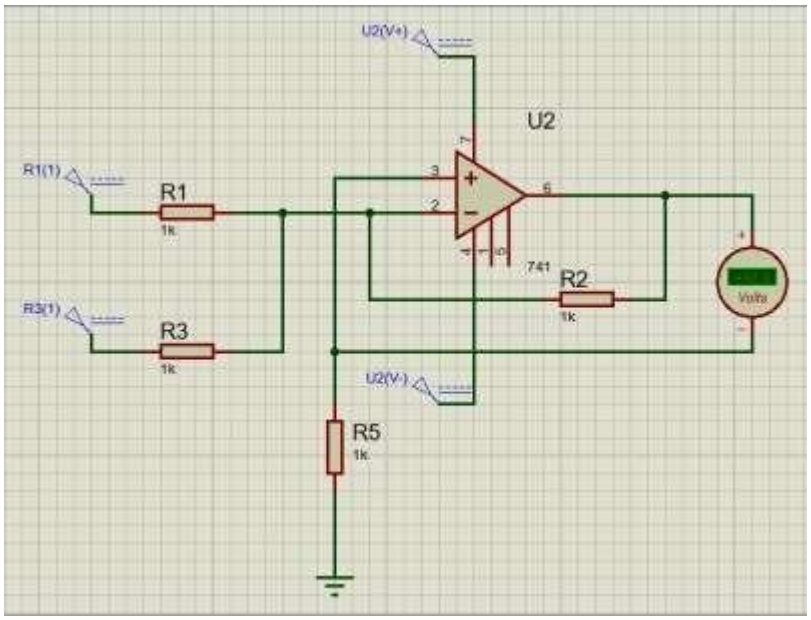

File summing

Komponen:
1. MINRES1K
2. 741 (Op-Amp)

Langkah Kerja:
1. Check pada properties dari tegangan sumber tegangan DC, pastikan tegangan masukan tidak bernilai 0 volt.

No.	Sumber	Tegangan
1.	Tegangan sumber Op-Amp Positif	12 volt
2.	Tegangan sumber Op-Amp Negatif	-12 volt
3.	Tegangan masukan 1	1 volt
4.	Tegangan masukan 2	1 volt

2. Amati besarnya tegangan keluaran dan isi tabel berikut.

Tegangan keluaran	-2 volt
Penguatan tegangan	-2 kali

3. Buat analisis dan kesimpulan Analisa :

a. pada terminal positif memiki besar teganagan sebesar 12 volt sedangakan pada terminal negative memiliki teganagan sebesar – 12 volt
b. pada rangkaian memiliki 2 tegangan masukan da masing masing memiliki nilai 1 Volt
c. Pada rangkaian memiliki tegangan keluaran -2 volt dan penguat tegangan -2 kali dari hasil pengukuran

Kesimpulan:

a. Pada rangkaian dapat disimpulkan bahwa teganagan keluaran menghasilkan taganagan negative apabila teganagan keluaran memiliki besar yang sama dengan besar tegangan semua tegangan masuk meliputi masukan 1 dan 2 dijumlahakan
b. Apabila teganagan masukan pada rangkaan positif maka tegangan keluran yang dihasilakan akan bernilai negatif

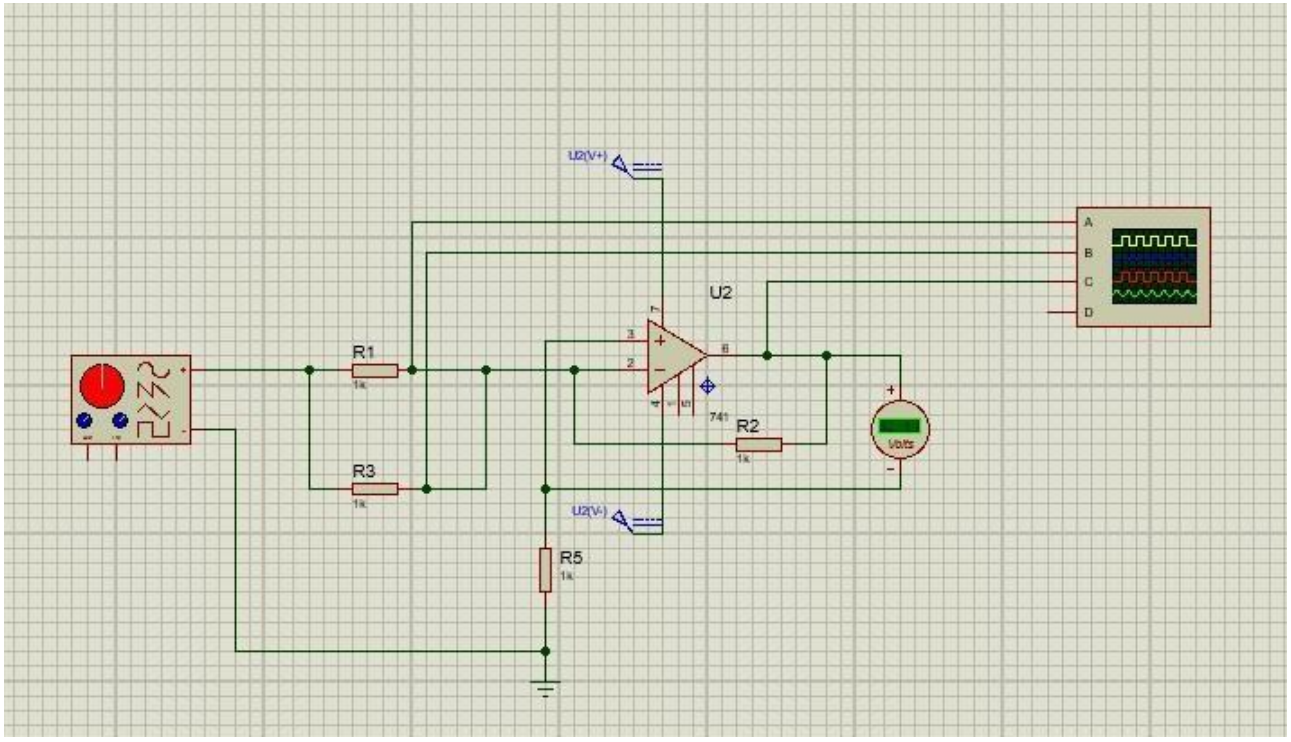

File summing2

Komponen:

1. MINRES1K
2. 741 (Op-Amp)

Langkah Kerja:

1.

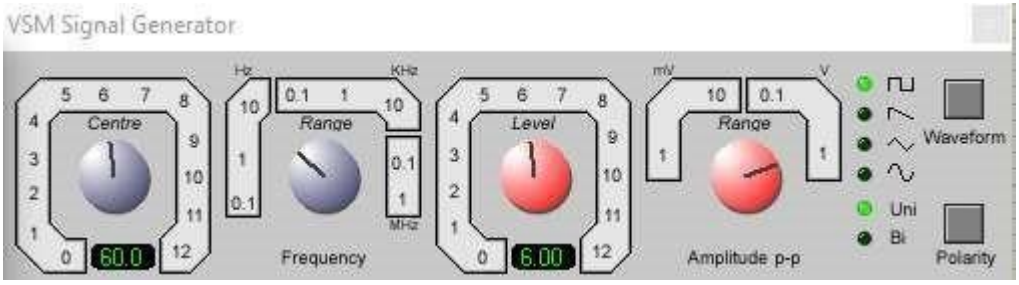

Atur frequency, level, dan waveform menjadi square pada Frequency Generator.

2.

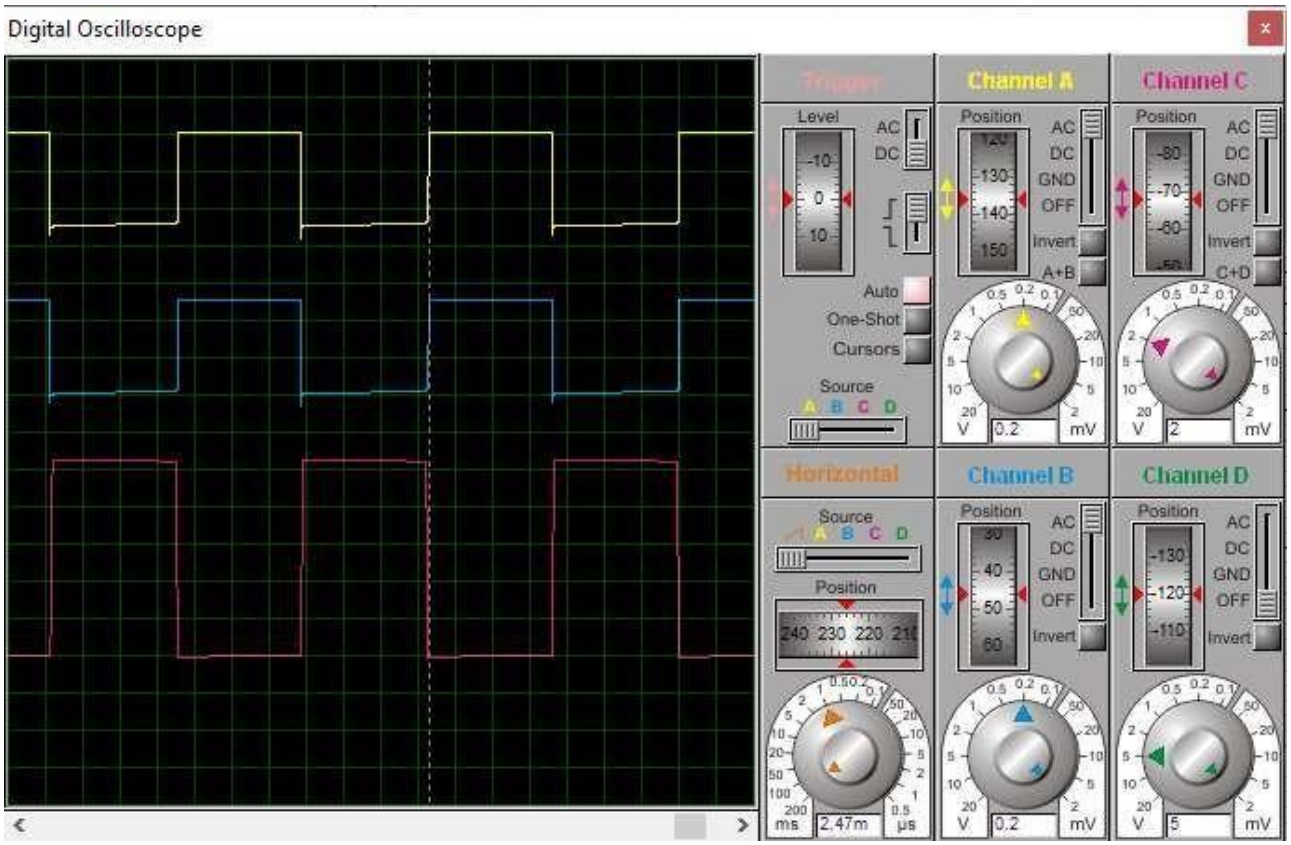

Amati tampilan Digital Oscilloscope dan ambil screenshot.

3. Amati berapa volt/div parameter pada oscilloscope untuk channel A, B, C.
4. Hitung tegangan peak-to-peak pada channel A, B, dan C, lalu isi tabel berikut.

Channel	Volt/Div	Peak-to-peak
Channel A Input	0.2 volt/div	0.5volt
Channel B Input	0.2 volt/div	0.5 volt
Channel C Output	2 volt/div	4 volt

4. Buat analisis dan kesimpulan.

Analisa :

a. apabila frekuensi pada signal generator diatur posisinya pada frekuensi 60 hz dan posisi amplitude nya dirubah menjadi 6 volt maka dapat dilihat pada chanel A memiliki besaran nilai gelombang sebesar 0.2Volt/Div dengan besar peak to peaknya sebesar 0.5 Volt.
b. apabila frekuensi pada signal generator diatur posisinya pada frekuensi 60 hz dan posisi amplitude nya dirubah menjadi 6 volt maka dapat dilihat pada chanel B memiliki besaran nilai gelombang sebesar 0.2 Volt/Div dengan besar peak to peaknya sebesar 0.5 Volt.
c. apabila frekuensi pada signal generator diatur posisinya pada frekuensi 60 hz dan posisi amplitude nya dirubah menjadi 6volt maka dapat dilihat pada chanel C memiliki besaran nilai gelombang sebesar 2 Volt/Div dengan besar peak to peaknya sebesar 4 Volt.

Kesimpulan:

a. pada rangkaian summing 2 jika frekuensi pada signal generator diatur posisinya pada frekuensi 60 hz dan posisi amplitude nya dirubah menjadi 6 volt maka dapat dilihat pada chanel A dan B memiliki besaran nilai keluaran yang sama sedangkan pada chanel C berbeda
.

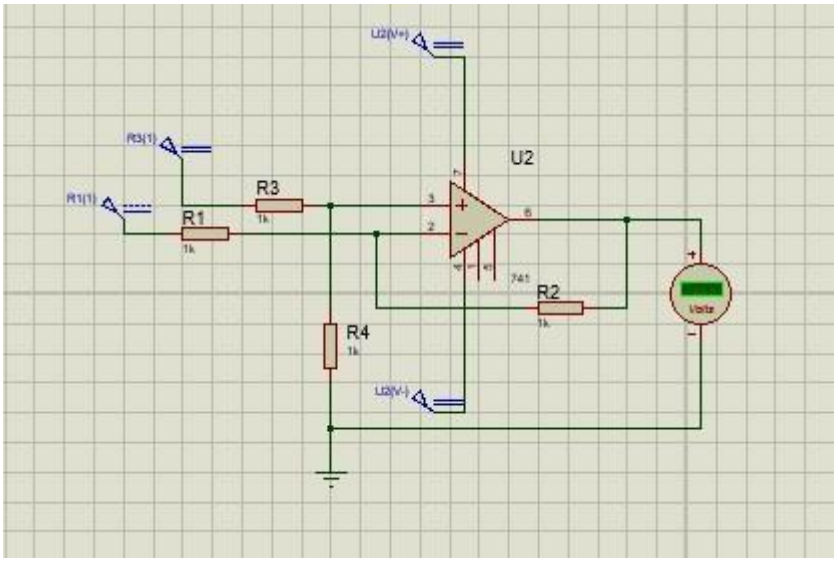

File differential

Komponen:
1. MINRES1K
2. 741 (Op-Amp)

Langkah Kerja:
1. Check pada properties dari tegangan sumber tegangan DC, pastikan tegangan masukan tidak bernilai 0 volt.

No.	Sumber	Tegangan
1.	Tegangan sumber Op-Amp Positif	12 volt
2.	Tegangan sumber Op-Amp Negatif	-12 volt
3.	Tegangan masukan di terminal positif	2 volt
4.	Tegangan masukan di terminal negatif	1 volt

2. Amati besarnya tegangan keluaran dan isi tabel berikut.

Tegangan keluaran	1 volt

3. Buat analisis dan kesimpulan.
   Analias :
   a. Pada rangkaian terminal positif memiliki nilai sebesar 12 volt sedangkan untuk terminal negative memiliki nilai tegangan sebesar -12 volt

b. Pada rangkaian terminal positif memiliki nilai masukan sebesar 2 volt sedangkan untuk terminal negative 1 Volt
c. Hasil dari keluaran tegangan sebesar 1 volt

Kesimpulan :

a. Pada rangakaian dapat disimpulkan bahwa tegangan masukan yang berbeda yaitu pada terminal positif 2 volt dan 1 volt untuk terminal negative sedangkan untuk hasil keluaranya memiliki nilai yang sama yaitu 1 volt

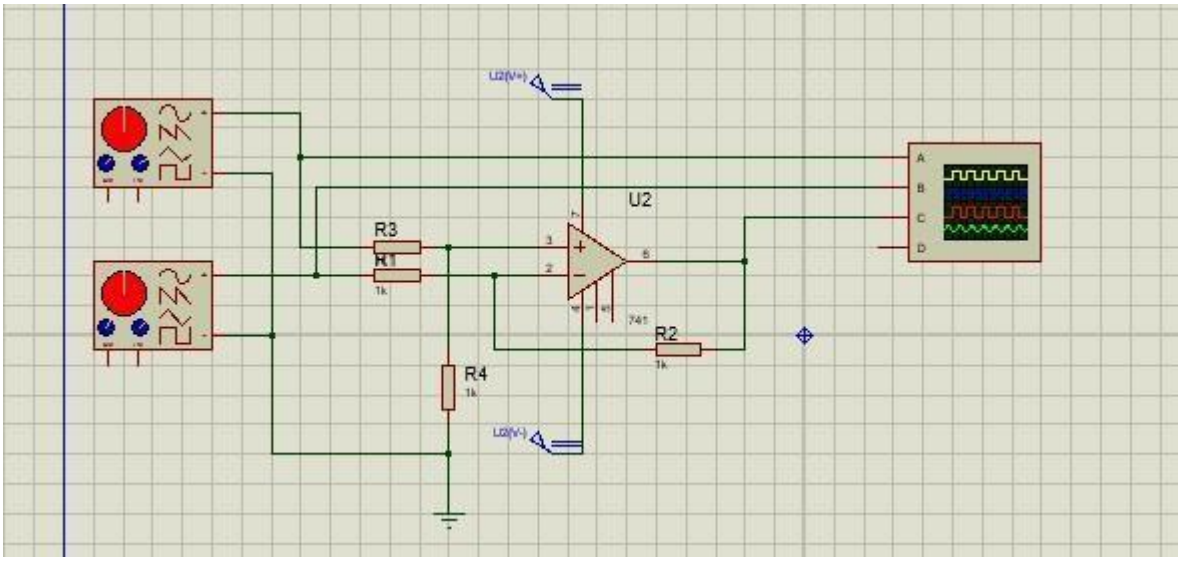

File differential2

Langkah Kerja:

1.

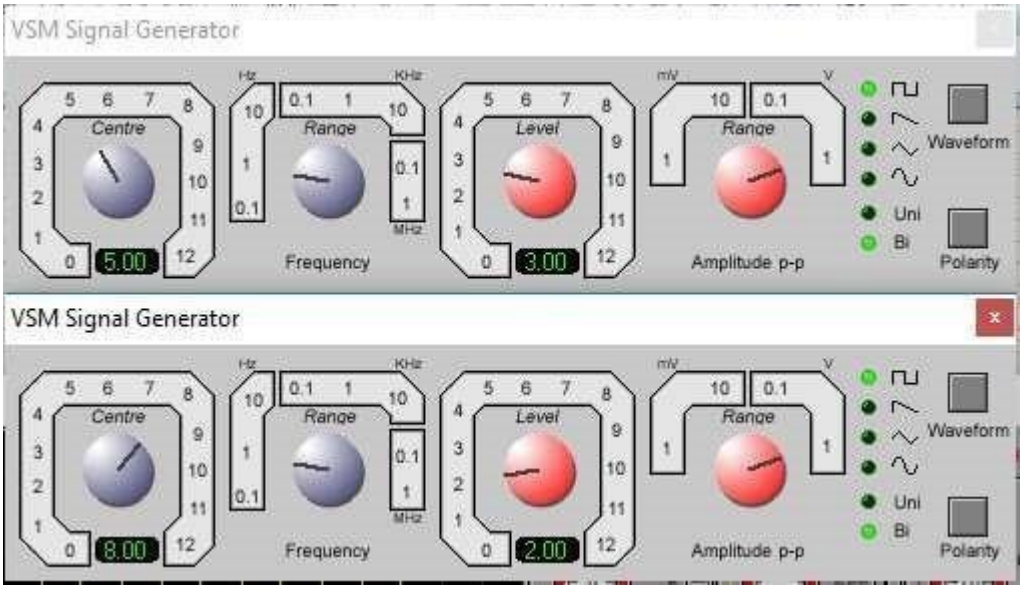

Atur frequency, level, dan waveform menjadi square pada Frequency Generator.

2.

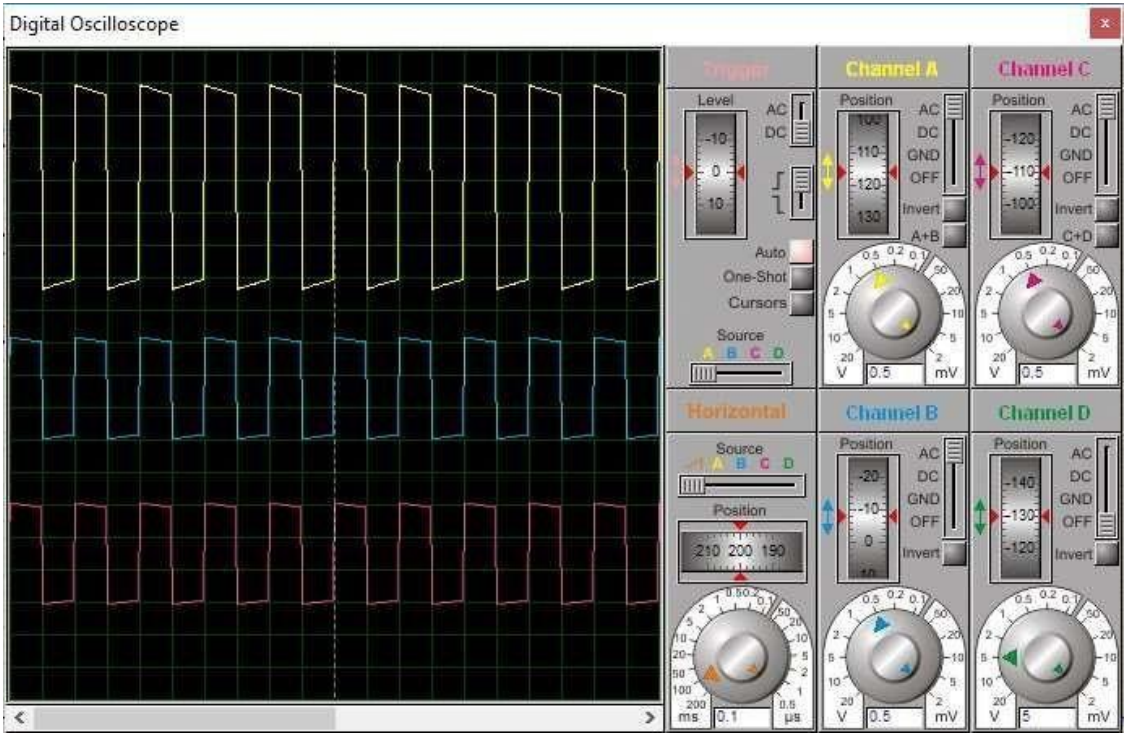

Amati tampilan Digital Oscilloscope dan ambil screenshot.

3. Amati berapa volt/div parameter pada oscilloscope untuk channel A, B, C.
4. Hitung tegangan peak-to-peak pada channel A, B, dan C, lalu isi tabel berikut.

Channel	Volt/Div	Peak-to-peak
Channel A Input	0.5 volt/div	3 volt
Channel B Input	0.5 volt/div	1.5 volt
Channel C Output	0.5 volt/div	1.5 volt

5. Buat analisis dan kesimpulan.
   Analisa :
   Pada rangakaian diferential 2 di atas signal generator pada tegangan masukan 1 frekuensi berada pada posisi 5 hz dan amplitude sebesar 6 volt, dan signal generator pada tegangan

masukan 2 frekuensi berada pada posisi 8 hz dan amplitude sebesar 2 volt,kemudian pada input chanel A volt/div sebesar 0.5volt dan peak-to-peak sebesar 3 volt, chanel B volt/div sebesar 1.5volt dan peak-to-peak sebesar 1.5volt, dan chanel C volt/div sebesar 0.5volt dan peak-to-peak sebesar 1.5 volt

a. pada rangkaian jika signal masukan 1 posisi frekuensi dirubah pada posisis 5 hz dan amplitude pada posisi 6 volt sedangkan pada masukan 2 posisi frekuensi dirubah menjadi 8 hz dan amplitudenya sebesar 2 volt maka pada input chanel A akan menghasilakan nilai tegangan sebesar 0.5 volt / div dan tegangan peak to peaknya sebesar 3 volt
b. pada rangkaian jika signal masukan 1 posisi frekuensi dirubah pada posisis 5 hz dan amplitude pada posisi 6 volt sedangkan pada masukan 2 posisi frekuensi dirubah menjadi 8 hz dan amplitudenya sebesar 2 volt maka pada input chanel B akan menghasilakan nilai tegangan sebesar 0.5 volt / div dan tegangan peak to peaknya sebesar 1.5 volt
c. pada rangkaian jika signal masukan 1 posisi frekuensi dirubah pada posisis 5 hz dan amplitude pada posisi 6 volt sedangkan pada masukan 2 posisi frekuensi dirubah menjadi 8 hz dan amplitudenya sebesar 2 volt maka pada input chanel C akan menghasilakan nilai tegangan sebesar 0.5 volt / div dan tegangan peak to peaknya sebesar 3 volt

Kesimpulan:

Pada rangakaian diferential 2 di atas dapat disimpulkan bahwa:

a. pada rangkaian jika signal masukan 1 posisi frekuensi dirubah pada posisis 5 hz dan amplitude pada posisi 6 volt sedangkan pada masukan 2 posisi frekuensi dirubah menjadi 8 hz dan amplitudenya sebesar 2 volt maka pada input chanel A akan menghasilakan nilai tegangan sebesar 0.5 volt / div dan tegangan peak to peaknya sebesar 3 volt
b. pada hasil pengukuran yang terlihat pada chanel A , B dan C semua hasil pengungukuran memiliki hasil yang sama yaitu 0.5 volt / div
c. hasil pengukuran untuk tegangan peak to peak terlihat bahwa pada chanel B dan C memiliki hasil yang sama yaitu 1.5 volt sedangkan untuk chanel A berbeda yaitu 3 volt