실험 2-1. 등가속도 운동

1. 목적

이 실험에서 글라이더는 일차원 가속도 운동을 조사하는데 사용된다. 글라이더는 경사면 에어트랙 위에서 미끄러져 내려오게 된다.

여러분은 글라이더의 가속도가 일정한지 아닌지를 확인할 수 있을 것이다. 초기에 글라이더의 가속도가 일정한 상수라고 가정하고 실험한 후, 이 실험 결과가 가정과 일치하는지를 확인함으로써, 글라이더의 가속도가 상수인지의 여부를 알 수 있다.

2. 이론

일정한 경사를 가지는 에어트랙 상에서 글라이더가 미끄러져 내려오는 경우를 생각해 보자. 처음 정지해 있던 글라이더가 거리 d 만큼 내려오는데 t 초의 시간이 걸렸다면, 글라이더의 운동이 등가속도 운동이라고 가정하면 글라이더의 이동거리와 시간의 관계는 다음과 같이 주어진다.

$$d = \frac{1}{2}at^2$$

여기서 a 는 글라이더의 가속도이다. 가속도가 상수인지 여부는 글라이더의 이동거리를 달리하면서 그때까지 걸리는 시간을 구하고, 이동시간과 이동거리의 그래프가 이차식으로 주어지는지 또는 이동시간의 제곱과 이동거리의 그래프가 선형적으로 주어지는지 여부로 판단할 수 있다. 포토게이트 타이머를 이용해서 글라이더가가 거리 d 만큼 움직이는데 걸리는 시간을 결정할 수 있을 것이다.

3. 기구와 장치

기구와 장치	Equipment	수량	비고
2m 트랙	2m Air Track	1	
에어블로어	Air Blower	1	
글라이더	Glider	1	
충돌용범퍼	Bumper	1	
추	Mass Set	several	
전자 저울	Balance	1	공용
포토게이트	Photo-Gate Timer	2	

4. 실험방법

주 의 사 항	- 글라이더가 트랙에 직접 부딪치지 않도록 충돌면에 항상 범퍼를 장착한다. - 글라이더가 트랙을 이탈해서 떨어지지 않도록 조심해서 실험한다.

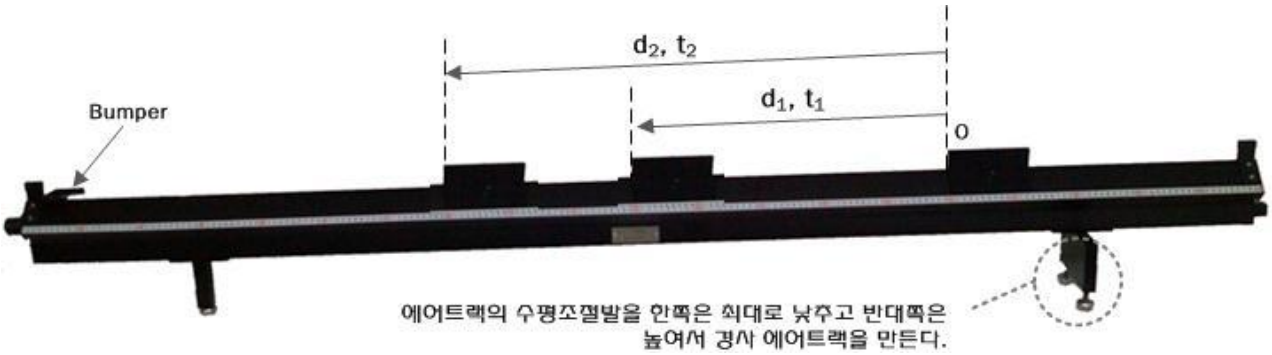

[그림 1]

(1) 그림 1과 같이 에어트랙과 글라이더, 범퍼를 준비하고, 수평조절발을 통하여 경사 에어트랙을 만든다. 실험전 에어블로어를 작동시켜 글라이더가 마찰없이 잘 미끄러져 내려오는지를 확인, 즉 마찰음이 없음을 확인하여 둔다.
포토게이트 타이머를 사용할 경우 경사각도는 180cm 지점에 글라이더를 올려놓고 포토게이트 타이머를 설치할 수 있는 한계 내에서 최대로 한다.

(2) 그대로 에어블로어의 전원을 OFF시켜 둔 상태에서 글라이더가 60cm 이동하는데 걸리는 시간을 측정한다. 먼저 글라이더의 앞 끝이 에어트랙의 180cm 지점에 오도록 글라이더를 위치시켜둔다.
포토게이트 타이머를 사용하여 시간을 측정할 경우 포토게이트 타이머 1 이 글라이더가 움직이기 시작하는 점에서 작동하여 글라이더가 원하는 길이만큼 내려오면 포토게이트 타이머 2 가 작동할 수 있도록 미리 정밀하게 세팅하여 둔다.

(3) 에어블로어 전원을 작동시켜 글라이더가 미끄러져 내려오게 하고, 글라이더가 60cm(에어트랙의 120cm 지점) 이동하는데 걸리는 시간을 측정하여 기록한다. 이 과정을 3회 이상 반복 평균한다.

(4) 마찬가지 방법으로 글라이더가 70cm(에어트랙의 110cm 지점) 이동하는데 걸리는 시간을 측정하여 기록한다.
포토게이트 타이머를 사용할 경우 포토게이트 타이머 1 의 위치는 고정된 상태에서 포토게이트 타이머 2 의 위치를 글라이더가 70cm 이동한 지점에서 작동할 수 있도록 조정한다.

(5) 글라이더의 이동거리를 10cm씩 늘려가면서 150cm까지 이동시간을 측정하여 기록한다.

(6) 글라이더의 이동시간(t)과 이동거리(d)의 관계 그래프를 그리고, 이차식으로 주어지는지를 확인한다.

- 기울어진 각도를 탄젠트 인벌스로 계산하여 구하고, 구한 값으로 a값을 계산 (a=gsintheta)하여 실험값과 비교한다.

DATA SHEET

수레의 무게(M): _____ g

회수	$d(cm)$	t(sec)				t^2
		측정값1	측정값2	측정값3	평균값	
1	60					
2	70					
3	80					
4	90					
5	100					
6	110					
7	120					
8	130					
9	140					
10	150					

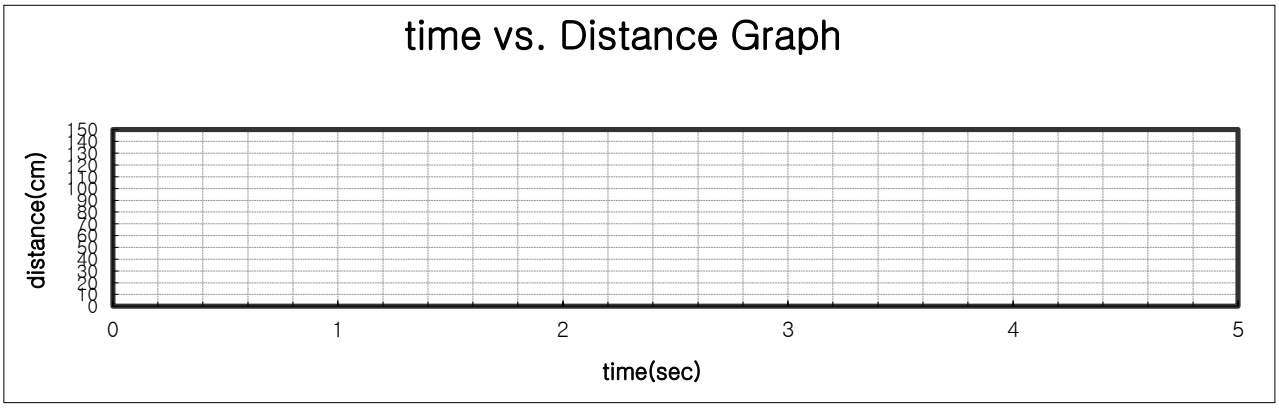

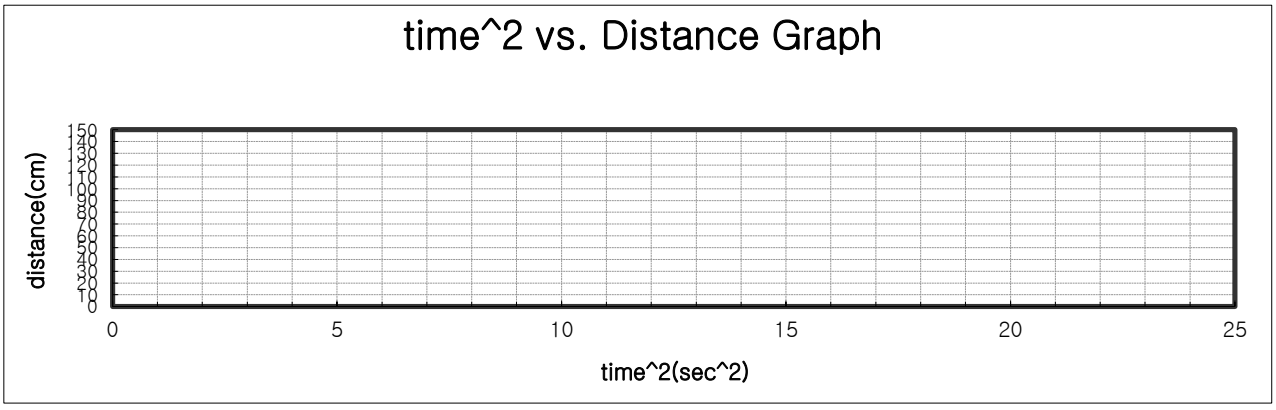

시간 증가에 따른 거리 변화 그래프

실험 2-2. 가속도 측정과 뉴턴의 제 2법칙

1. 목적

떨어지는 질량과 글라이더의 가속도가 같음을 이용하여 뉴턴의 제 2 법칙을 이해한다.

2. 이론

글라이더는 정지 상태에서 출발할 것이고, 거리 d 를 이동하는 동안 가속될 것이다. 포토게이트 타이머를 이용해서 글라이더가 거리 d 만큼 움직이는데 걸리는 평균 시간을 결정할 수 있을 것이다.

글라이더의 가속도 a 에 대한 실험 값은 아래 식에 의해 결정될 수 있다.

$$d = \frac{1}{2}at^2 \text{ 로부터 } a = \frac{2d}{t^2}$$

에어트랙이 이상적인 수평이라고 가정하면, 뉴턴의 제 2법칙 $(F = ma)$ 으로부터 이 계의 가속도가 다음과 같음을 알 수 있다.

$$a = \frac{F_{net}}{M_{total}} \text{ 또는 } a = (\frac{m}{M_{total}})g \text{ (이론값) } (m = m_{추} + m_{추걸이})$$

3. 기구와 장치

기구와 장치	Equipment	수량	비고
2m 트랙	2m Air Track	1	
수평계	Level	1	공용
에어블로어	Air Blower	1	
글라이더	Glider	2	
블레이드	Glider Blades	1	
충돌용범퍼	Bumper	1	
O형 고리	Glider Hook	1	
추걸이	Mass Hanger	1	
추	Mass Set	several	
도르래	Pulley	1	
실	String	1	
가위	Scissors	1	공용
전자 저울	Balance	1	공용
포토게이트	Photo-Gate Timer	2	

4. 실험방법

주 의 사 항	- 글라이더가 트랙에 직접 부딪치지 않도록 충돌면에 항상 범퍼를 장착한다. - 추걸이가 땅에 닿지 않게 실의 길이를 조절한다. - 글라이더에 추를 얹을 때는 좌우 대칭이 되도록 양쪽에 같은 질량을 놓는다. - 글라이더가 트랙을 이탈해서 떨어지지 않도록 조심해서 실험한다.

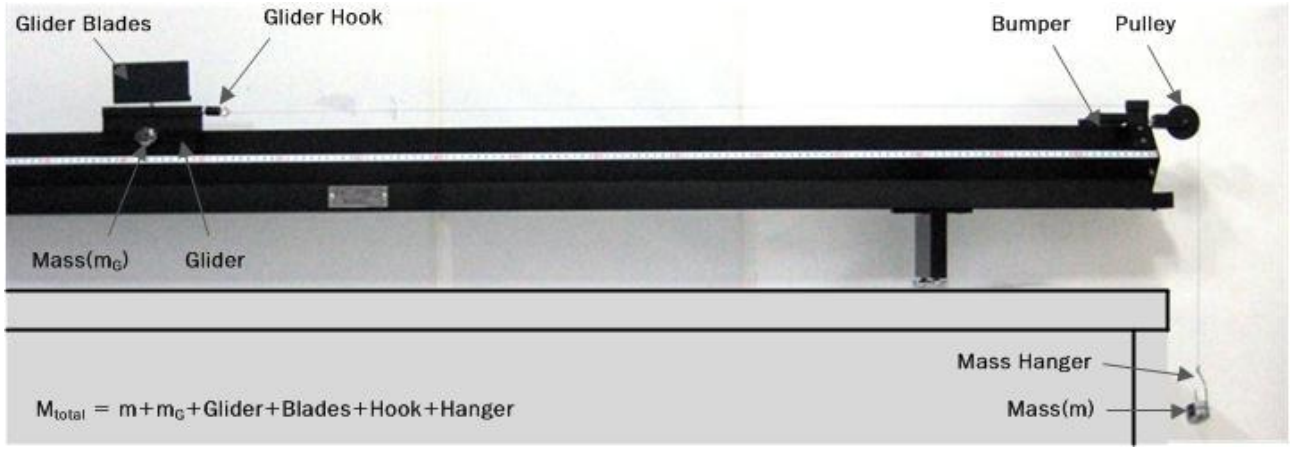

(1) 그림과 같이 에어트랙에 범퍼, 도르래를 장착하고, 글라이더가 가속되지 않도록 에어트랙의 수평을 조절한다. 수평은 두 글라이더를 에어트랙에 올려 놓고 글라이더가 마찰없이 움직이는 상황(마찰음이 없는 상황)에서 두 글라이더가 어느 한쪽으로 쏠리지 않도록 조정한다.

(2) 글라이더의 양쪽에 10g, 20g, 30g, 50g의 질량(총220g)을 모두 얹고 에어블로어를 작동하여 글라이더가 마찰없이 운동하는지를 확인하고, 그 상태에서 에어블로어의 전원을 OFF시켜둔다.

(3) 그림과 같이 줄의 한쪽 끝에 추걸이 연결하고 0형 고리를 통하여 글라이더와 연결한다.

(4) 글라이더 양쪽에 있는 10g 질량(총 20g)을 추걸이에 옮겨 걸고 글라이더를 출발지점까지 옮겨 놓는다. 글라이더가 움직이는 거리 d를 결정하고 표 위에 기록한다.

(5) 마찰에 의해 글라이더가 정지되어 있는 상태에서 에어블로어의 전원을 켜서 글라이더를 운동시킨다. 글라이더가 정지 상태에서 거리 d만큼 움직이는 동안의 평균시간을 구하라. 가장 믿음이 가는 세 개의 실험 결과를 평균해서 표에 기록해라.

(6) 두 10g의 질량을 다시 글라이더에 얹고, 글라이더 양쪽의 20g 질량을 추걸이에 걸고 (4)~(5)의 과정을 반복한다.

(7) 표에 있는 모든 질량에 대해 반복하라.

(8) 도르레를 제외한 계의 전체 질량 M_{total} (글라이더, 추가된 질량, 블레이드, O형고리, 추걸이)을 결정해라. 그리고, 표 위에 기록해라.

(9) 이론적인 방정식과 실험 결과를 이용해서 표를 완성하라.

DATA SHEET

1. M_{total} : _____ g
2. d : _____ cm

회수	$m(gram)$	시간 (sec)			
1	20				
2	40				
3	60				
4	80				
5	100				

평균시간 (sec)	a (실험값) cm/s^2	a (이론값) cm/s^2	a의 % $diff$

$$a\%diff = \frac{\left|a_{th} - a_{\exp}\right|}{a_{th}} \times 100\%$$

3.

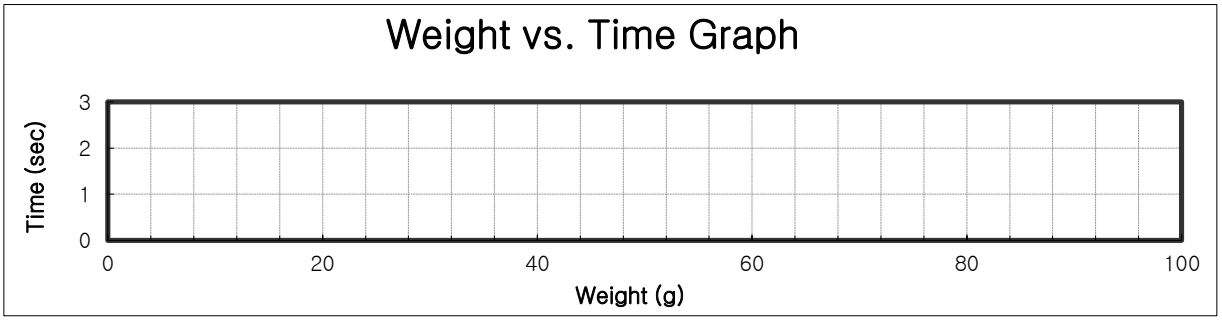

무게 증가에 따른 시간변화 그래프

4.

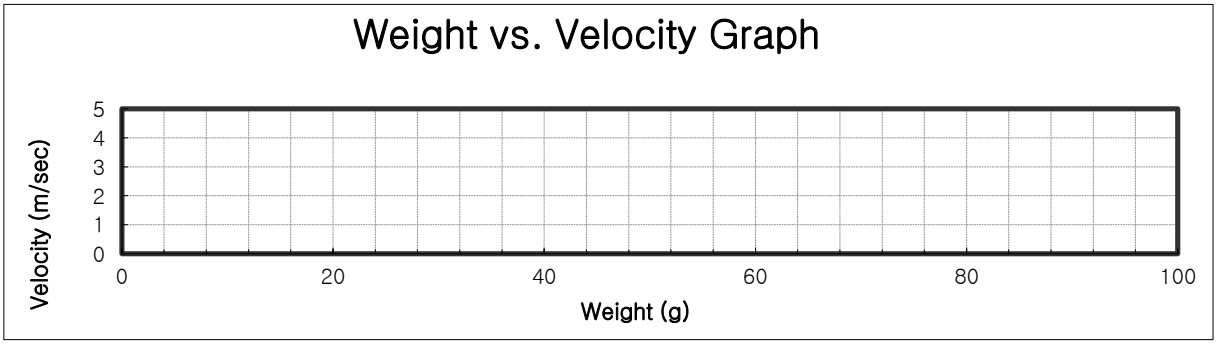

무게 증가에 따른 속도변화 그래프

실험 2-3. 뉴턴의 제 2법칙

1. 목적

뉴턴의 제 2 법칙 $(F = ma)$을 확인한다

2. 이론

뉴턴의 제 2법칙에 따르면 $F = ma$이다. F는 질량 m인 물체에 작용하는 순수한 힘이고, a는 물체의 가속도이다.

도르래에 매달려 있는 질량 m_2에 부착된 줄을 수평 트랙 위에 놓여 있는 질량인 m_1 글라이더에 연결하면, 전체 계(글라이더와 매달린 질량)에 작용하는 순수한 힘 F는 매달려 있는 질량의 무게가 된다. 즉, $F = m_2 g$이다. 이때 마찰은 무시한다. 뉴턴 제 2법칙에 따르면 이 순수한 힘은 ma와 같다. 여기서, m은 가속되고 있는 전체 질량이고, 이 경우에는 $m_1 + m_2$이다. 이 실험은 마찰이 없는 경우에 $m_2 g$가 $(m_1 + m_2)a$와 같은지를 알아보는 실험이다. 가속도를 얻기 위하여 글라이더는 정지 상태에서 출발 시켜야 하고, 어떤 거리 (d)를 이동하는데 걸리는 시간 (t)도 측정해야 한다. 이 때 $d = \frac{1}{2}at^2$이므로 가속도는

$$a = \frac{2d}{t^2} \qquad (a\text{는 상수라고 가정})$$

로부터 계산할 수 있다.

3. 기구와 장치

기구와 장치	Equipment	수량	비고
2m 트랙	2m Air Track	1	
수평계	Level	1	공용
에어블로어	Air Blower	1	
글라이더	Glider	1	
블레이드	Glider Blades	2	
충돌용범퍼	Bumper	1	
O형 고리	Glider Hook	1	
추걸이	Mass Hanger	1	
추	Mass Set	several	
도르래	Pulley	1	
실	String	1	
가위	Scissors	1	공용
전자 저울	Balance	1	공용

포토게이트	Photo-Gate Timer	2

4. 실험 방법

주 의 사 항	- 글라이더가 트랙에 직접 부딪치지 않도록 충돌면에 항상 범퍼를 장착한다. - 추걸이가 땅에 닿지 않게 실의 길이를 조절한다. - 글라이더에 추를 얹을 때는 좌우 대칭이 되도록 양쪽에 같은 질량을 놓는다. - 글라이더가 트랙을 이탈해서 떨어지지 않도록 조심해서 실험한다.

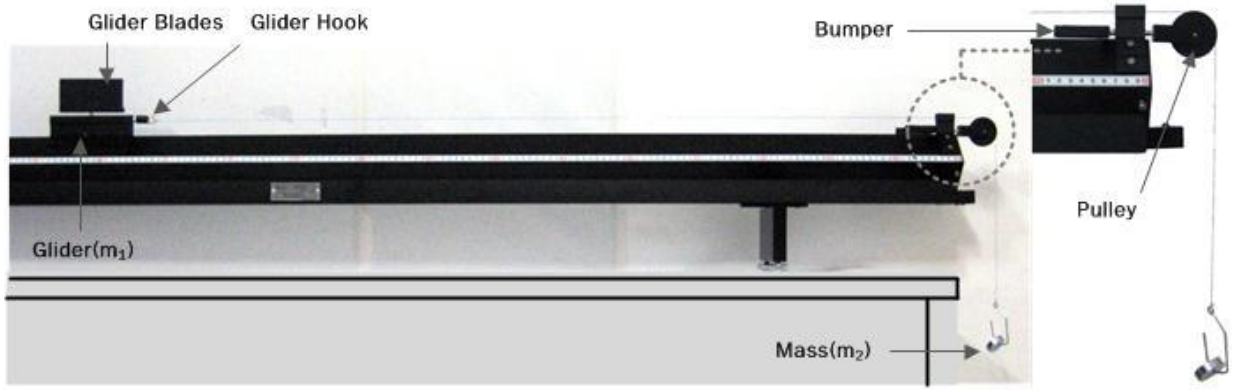

(1) 그림과 같이 에어트랙에 범퍼, 도르래를 장착하고, 글라이더가 가속되지 않도록 에어트랙의 수평을 조절한다. 수평은 두 글라이더를 에어트랙에 올려 놓고 글라이더가 마찰없이 움직이는 상황(마찰음이 없는 상황)에서 두 글라이더가 어느 한쪽으로 쏠리지 않도록 조정한다. 그 상태에서 에어블로어의 전원을 OFF 시켜둔다.

(2) 질량 저울을 이용해서 글라이더의 질량(m1, 블레이드, 오형고리 포함)을 측정한 다음 [표 1]에 기록한다. 추걸이의 질량을 측정하고 이를 더하여 추의 질량(m2)로 한다.

(3) 그림과 같이 줄의 한쪽 끝에 추걸이 연결하고 0형 고리를 통하여 글라이더와 연결한다.

(4) 추걸이에 걸 질량을 결정하고 이를 추걸이에 걸고, 또한 글라이더가 움직이는 거리 d를 결정하고 글라이더를 출발지점까지 옮겨놓는다. 이를 [표 1]에 기록한다.
전체 소요 시간이 너무 짧으면 반응 시간등 시간 오차가 발생하기 쉽고, 글라이더가 너무 느리게 움직이면 도르래 마찰 등의 요인이 커지기 쉽다. 따라서 소요시간은 2초 내외가 적당하다.

(5) 마찰에 의해 글라이더가 정지되어 있는 상태에서 에어블로어의 전원을 켜서 글라이더를 운동시킨다. 글라이더가 정지 상태에서 거리 d만큼 움직이는 동안의 평균시간을 구하라. 최소 5번 측정해서 [표 1]에 이 값들을 기록하라.

(6) 글라이더의 질량을 증가시켜서 위 과정을 반복한다..

초기 해방 위치	(cm)
최종 위치	(cm)
전체거리 d	(cm)

5. 실험 결과

(1) 평균 시간을 계산해서 [표 1]에 기록한다.

(2) 초기해방위치와 최종 위치의 차이를 구함으로써 전체 이동 거리를 계산한다.

(3) 가속도를 계산해서 [표 2]에 기록한다.

(4) 각각의 경우에, 전체 질량과 가속도를 곱해서 [표 2]에 기록한다.

(5) 각각의 경우에, 계에 작용하는 순수한 힘을 계산해서 [표 2]에 기록한다.

(6) F_{NET} 와 $(m_1 + m_2)a$ 사이의 퍼센트 차이를 계산해서 [표 2]에 기록한다.

[표 1]

글라이더의 질량	매달린 질량	1	2	3	4	5	평균 시간

[표 2]

글라이더의 질량 m_1	가속도	$(m_1 + m_2) \times a$	F(알짜)=$m_2 g$	$\%diff$

6. 질문

(1) 이 실험 결과가 $F = ma$ 임을 증명했나?

(2) $F = ma$ 에서 질량 m 이 글라이더의 질량과 왜 같지 않나?

(3) 질량과 중력의 곱을 이용하여 글라이더에 작용하는 힘을 계산할 때, 글라이더의 질량을 왜 포함하지 않았나?