Aufgabe 1:

a)

3 · 5 = __

6 · 10 = __

9 · 5 = __

2 · 5 = __

3 · 10 = __

b)

6 · 5 = __

12 · 5 = __

3 · 15 = __

8 · 5 = __

2 · 10 = __

c)

15 · 3 = __

5 · 3 = __

5 · 10 = __

4 · 15 = __

2 · 30 = __

d)

15 : 3 = __

30 : 2 = __

20 : 5 = __

30 : 6 = __

45 : 3 = __

e)

40 : 8 = __

50 : 10 = __

60 : 5 = __

45 : 5 = __

40 : 4 = __

f)

60 : 4 = __

30 : 5 = __

15 : 5 = __

60 : 5 = __

30 : 15 = __

Aufgabe 2: Wie lange es dauert es?

a) von 7.10 Uhr bis 7.20 Uhr: _____

c) von 20.00 Uhr bis 20.15 Uhr: _____

e) von 7.50 Uhr bis 8.35 Uhr: _____

b) von 7.30 Uhr bis 14.00 Uhr: _____

d) von 9.00 Uhr bis 18.30 Uhr: _____

f) von 16.30 Uhr bis 20.15 Uhr: _____

g) von 20.45 Uhr bis 6.30 Uhr: _____

Aufgabe 3: Wie spät ist es? Schreibe beide Möglichkeiten auf:

a)

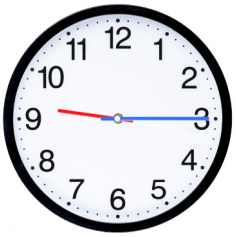

___ . ___ Uhr

___ . ___ Uhr

b)

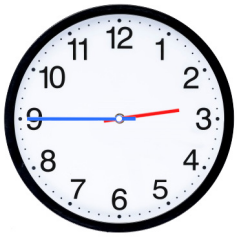

___ . ___ Uhr

___ . ___ Uhr

c)

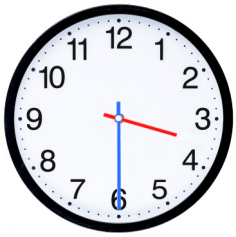

___ . ___ Uhr

___ . ___ Uhr

d)

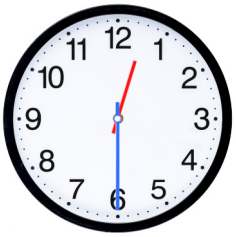

___ . ___ Uhr

___ . ___ Uhr

e)

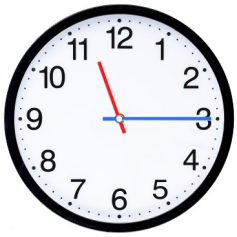

___ . ___ Uhr

___ . ___ Uhr

f)

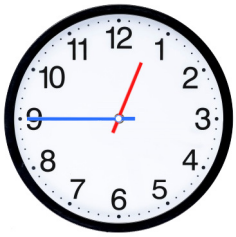

___ . ___ Uhr

___ . ___ Uhr

g)

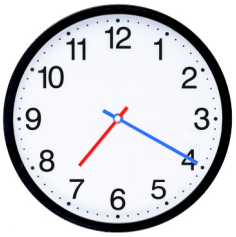

___ . ___ Uhr

___ . ___ Uhr

h)

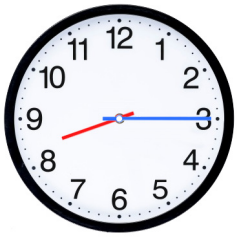

___ . ___ Uhr

___ . ___ Uhr

i)

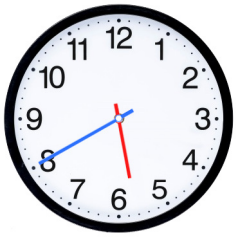

___ . ___ Uhr

___ . ___ Uhr

Aufgabe 4: Es ist 7.20 Uhr. Wie spät ist es in...

a) 2 Stunden: __ . __ Uhr

b) 30 Minuten: __ . __ Uhr

c) 3 Stunden: __ . __ Uhr

d) 1 Stunde und 40 Minuten: __ . __ Uhr

e) 12 Stunden: __ . __ Uhr

f) 2 Stunden und 10 Minuten: __ . __ Uhr

Aufgabe 5: Es ist 16.45 Uhr. Wie spät war es vor...

a) 3 Stunden: __ . __ Uhr

b) 50 Minuten: __ . __ Uhr

c) 10 Stunden: __ . __ Uhr

d) 1 Stunde und 45 Minuten: __ . __ Uhr

e) 17 Stunden: __ . __ Uhr

f) 2 Stunden und 25 Minuten: __ . __ Uhr

Aufgabe 6:

a) Marie geht jeden Morgen um 7.15 Uhr zur Schule.
Für den Weg zur Schule braucht Marie 15 Minuten.
Heute ist Marie 10 Minuten zu spät losgelaufen.
Wann kommt Marie heute in der Schule an?

b) Papa geht um 9.00 Uhr zur Arbeit und kommt um 18.30 Uhr nach Hause.
Auf der Arbeit macht er 30 Minuten Pause.
Wie lange hat Papa insgesamt gearbeit?

c) Oma und Opa kommen mit dem Auto zu Besuch. Sie fahren um 10.30 Uhr los und brauchen 3 Stunden und 30 Minuten für die Fahrt.
Um welche Uhrzeit kommen Oma und Opa an?