01. (UERJ) A sabedoria popular indica que, para acender uma lareira, devemos utilizar inicialmente lascas de lenha e só depois colocarmos as toras.
Em condições reacionais idênticas e utilizando massas iguais de madeira em lascas e em toras, verifica-se que madeira em lascas queima com mais velocidade.
O fator determinante, para essa maior velocidade da reação, é o aumento da:

a) pressão b) temperatura c) concentração d) superfície de contato

02. (UFMG) A elevação de temperatura aumenta a velocidade das reações químicas porque aumenta os fatores apresentados nas alternativas, EXCETO

a) A energia cinética média das moléculas.
b) A energia de ativação.
c) A frequência das colisões efetivas.
d) O número de colisões por segundo entre as moléculas.
e) A velocidade média das moléculas.

03. (UFSCAR) Não se observa reação química visível com a simples mistura de vapor de gasolina e ar atmosférico, à pressão e temperatura ambientes, porque:

a) a gasolina não reage com o oxigênio à pressão ambiente.
b) para que a reação seja iniciada, é necessário o fornecimento de energia adicional aos reagentes.
c) a reação só ocorre na presença de catalisadores heterogêneos.
d) o nitrogênio do ar, por estar presente em maior quantidade no ar e ser pouco reativo, inibe a reação.
e) a reação é endotérmica.

04. (UFMG) Um palito de fósforo não se acende, espontaneamente, enquanto está guardado. Porém basta um ligeiro atrito com uma superfície áspera para que ele, imediatamente, entre em combustão, com emissão de luz e calor.

Considerando-se essas observações, é CORRETO afirmar que a reação

a) é endotérmica e tem energia de ativação maior que a energia fornecida pelo atrito.
b) é endotérmica e tem energia de ativação menor que a energia fornecida pelo atrito.
c) é exotérmica e tem energia de ativação maior que a energia fornecida pelo atrito.
d) é exotérmica e tem energia de ativação menor que a energia fornecida pelo atrito.

05. (FUVEST) $NaHSO_4 + CH_3COONa \longrightarrow CH_3COOH + Na_2SO_4$
A reação representada pela equação acima é realizada segundo dois procedimentos:

I. Triturando reagentes sólidos.

II. Misturando soluções aquosas concentradas dos reagentes.

Utilizando mesma quantidade de $NaHSO_4$ e mesma quantidade de CH_3COONa nesses procedimentos, à mesma temperatura, a formação do ácido acético:

a) é mais rápida em II porque em solução a frequência de colisões entre os reagentes é maior.
b) é mais rápida em I porque no estado sólido a concentração dos reagentes é maior.
c) ocorre em I e II com igual velocidade porque os reagentes são os mesmos.
d) é mais rápida em I porque o ácido acético é liberado na forma de vapor.
e) é mais rápida em II porque o ácido acético se dissolve na água.

06.

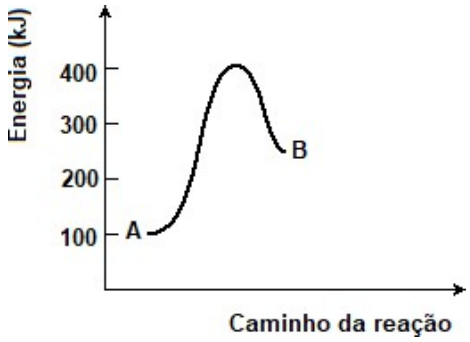

(UFRGS) Observe o gráfico a seguir.

O perfil da reação genérica A → B, nele representado, indica que a energia de ativação do processo, em kJ, é igual a

a) 100. b) 150. c) 250. d) 300. e) 400.

07. (UFV) A formação do dióxido de carbono (CO_2) pode ser representada pela equação: $C(s) + O_2(g) \longrightarrow CO_2(g)$.

Se a velocidade de formação do CO_2 for de 4 mol/minuto, o consumo de oxigênio, em mol/minuto, será:

a) 8 b) 16 c) 2 d) 12 e) 4

08. (PUCRJ) A amônia é um produto básico para a produção de fertilizantes. Ela é produzida cataliticamente, em altas pressões (processo Haber), conforme a equação $N_2 + 3H_2 \longrightarrow 2NH_3$.

Se a velocidade de produção de amônia foi medida como:

velocidade $= \Delta[NH_3]/\Delta t = 2{,}0 \times 10^{-4}$ mol.L^{-1}.s^{-1}

a velocidade da reação em termos de consumo de N_2 será:

a) $1{,}0 \times 10^{-4}$ mol . L . s^{-1}
b) $2{,}0 \times 10^{-4}$ mol . L . s^{-1}
c) $3{,}0 \times 10^{-4}$ mol . L . s^{-1}
d) $4{,}0 \times 10^{-4}$ mol . L . s^{-1}
e) $5{,}0 \times 10^{-4}$ mol . L . s^{-1}

09. (PUCMG) A tabela a seguir mostra situações experimentais realizadas por um estudante sobre a reação: $Zn(s) + 2HCl(aq) \longrightarrow ZnCl_2(aq) + H_2(g)$.

Experiências	Massa de Zn(s)	Forma do Zn	Concentração do ácido em mol/L	Temperatura (°C)
I	1,0	barra	0,2	20
II	1,0	pó	0,2	60
III	3,0	pó	0,2	20
IV	3,0	barra	0,5	60
V	3,0	pó	0,5	60

Assinale a experiência em que a reação entre o metal zinco e a solução de ácido clorídrico se processou com maior rapidez:

a) I b) II c) III d) IV e) V

10.

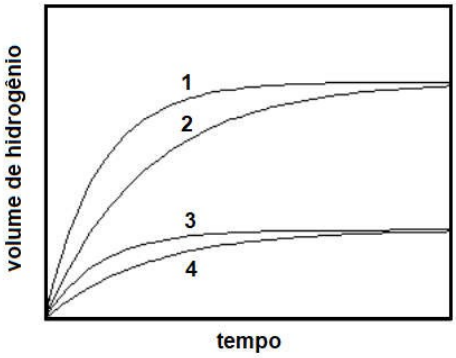

(FUVEST) Foram realizados quatro experimentos. Cada um deles consistiu na adição de solução aquosa de ácido sulfúrico de concentração 1 mol/L a certa massa de ferro. A 25 °C e 1atm, mediram-se os volumes de hidrogênio desprendido em função do tempo. No final de cada experimento, sempre sobrou ferro que não reagiu. A tabela mostra o tipo de ferro usado em cada experimento, a temperatura e o volume da solução de ácido sulfúrico usado. O gráfico mostra os resultados.

Experimento	Material	Temperatura / °C	Volume da solução de H_2SO_4 / mL
A	pregos	60	50
B	limalha	60	50
C	limalha	60	80
D	limalha	40	80

As curvas de 1 a 4 correspondem, respectivamente, aos experimentos.

	1	2	3	4
a)	D	C	A	B
b)	D	C	B	A
c)	B	A	C	D
d)	C	D	A	B
e)	C	D	B	A

11. (UFMG) Em dois experimentos, massas iguais de ferro reagiram com volumes iguais da mesma solução aquosa de ácido clorídrico, à mesma temperatura. Num dos experimentos, usou-se uma placa de ferro; no outro, a mesma massa de ferro, na forma de limalha.
Nos dois casos, o volume total de gás hidrogênio produzido foi medido, periodicamente, até que toda a massa de ferro fosse consumida.

Assinale a alternativa cujo gráfico melhor representa as curvas do volume total do gás hidrogênio produzido em função do tempo.

a)

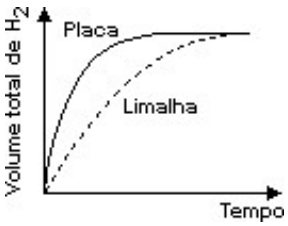

b)

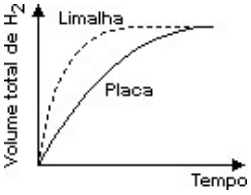

c)

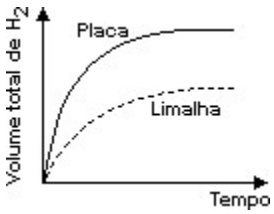

d)

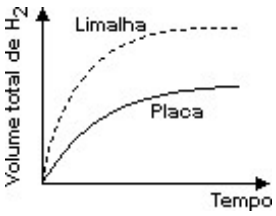

12. (UECE) Todas as alternativas apresentam reações químicas que ocorrem no dia-a-dia. Assinale a alternativa que mostra a reação mais rápida que as demais:

a) $C_2H_5OH + 3O_2 \longrightarrow 2CO_2 + 3H_2O$

b) $4Fe + 3O_2 \longrightarrow 2Fe_2O_3$

c) $6CO_2 + 6H_2O + \text{Luz Solar} \longrightarrow C_6H_{12}O_6 + 6O_2$

d) $CaCO_3 \longrightarrow CaO + CO_2$

13. (UNIRIO)

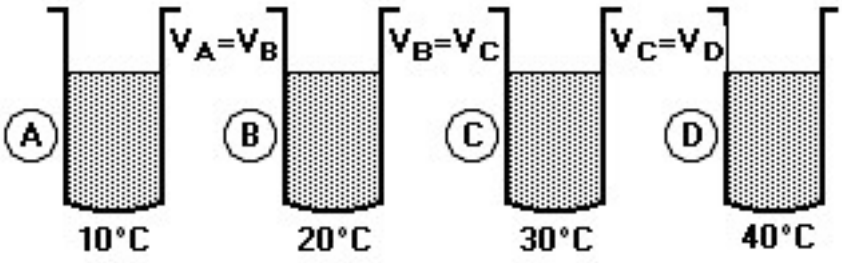

Em cada um dos recipientes A, B, C e D foi colocada a mesma massa, em gramas, de pérolas de zinco e o mesmo volume de ácido clorídrico de igual concentração, nas temperaturas indicadas na figura anterior. Após um tempo t, observou-se, em cada recipiente, desprendimento de gás e calor.

Com base nos dados apresentados, a única opção que podemos considerar verdadeira é:

a) não há aumento de energia cinética e, conseqüentemente, não haverá maior número de choques efetivos entre as moléculas reagentes.
b) há liberação de cloro gasoso na reação, em virtude do aumento da temperatura.
c) a intensidade da reação será a mesma nos recipientes A, B, C e D, pois o volume de ácido clorídrico é também o mesmo.
d) a temperatura não interfere na velocidade da reação, sendo a taxa de desaparecimento do zinco proporcional ao volume do ácido.
e) a taxa de desaparecimento do zinco nos recipientes será A < B < C < D.

14. (UNITAU) Na reação de dissociação térmica do HI(g), a velocidade de reação é proporcional ao quadrado da concentração molar do HI. Se triplicarmos a concentração do HI, a velocidade da reação:

a) aumentará 6 vezes.
b) aumentará 9 vezes.
c) diminuirá 6 vezes.
d) diminuirá 9 vezes.
e) diminuirá 3 vezes

15. (PUCMG) Considere a seguinte reação química: $N_2(g) + 2O_2(g) \rightarrow 2NO_2(g)$, em que a velocidade da reação obedece à equação: $V = K\,[N_2]\,[O_2]^2$
Triplicando a concentração moL/L de gás nitrogênio e duplicando a concentração moL/L de gás oxigênio e mantendo as demais condições constantes, nota-se que a velocidade da reação:

a) permanece constante.
b) triplica.
c) aumenta seis vezes.
d) aumenta nove vezes.
e) aumenta doze vezes.

16. (UNITAU) Seja a reação de decomposição: $2N_2O_5 \longrightarrow 4NO_2 + O_2$.

Podemos afirmar que:

a) a velocidade da reação pode ser calculada pela expressão $v = k[N_2O_5]^2$.

b) a velocidade da reação pode ser calculada na forma: $v = k[NO_2]^4.[O_2].[N_2O_5]^2$.

c) a ordem global da reação é 5.
d) é uma reação endotérmica, por causa do O_2.
e) é uma reação exotérmica, por causa do NO_2.

17. (PUCCAMP) Para diminuir a poluição atmosférica muitos carros utilizam conversores catalíticos que são dispositivos como "colméias" contendo catalisadores apropriados e por onde fluem os gases produzidos na combustão. Ocorrem reações complexas com transformações de substâncias tóxicas em não-tóxicas, como

$$2CO + 2NO \xrightarrow{cat.} 2CO_2 + N_2$$
$$2CO + O_2 \xrightarrow{cat.} 2CO_2$$
$$2NO_2 \xrightarrow{cat.} N_2 + 2O_2$$

Das seguintes afirmações acerca dessas reações

I. são todas de catálise heterogênea.

II. os catalisadores são consumidos nas reações.

III. os catalisadores aumentam a superfície de contato entre os reagentes.

IV. baixas temperaturas provavelmente aumentam a eficácia dos conversores catalíticos.

Pode-se afirmar que SOMENTE

a) I está correta
b) II está correta
c) III está correta
d) I e III estão corretas
e) II e IV estão corretas

18. (FUVEST) Em solução aquosa ocorre a transformação:

$$\underset{\text{(Reagentes)}}{H_2O_2 + 2I^- + 2H^+} \longrightarrow \underset{\text{(Produtos)}}{2H_2O + I_2}$$

Em quatro experimentos, mediu-se o tempo decorrido para a formação de mesma concentração de I_2, tendo-se na mistura de reação as seguintes concentrações iniciais de reagentes:

	Concentrações iniciais (mol/L)			
Experimento	H_2O_2	I^-	H^+	Tempo (s)
I	0,25	0,25	0,25	56
II	0,17	0,25	0,25	87
III	0,25	0,25	0,17	56
IV	0,25	0,17	0,25	85

Esses dados indicam que a velocidade da reação considerada depende apenas da concentração de:

a) H_2O_2 e I^-.
b) H_2O_2 e H^+.
c) H_2O_2.
d) H^+.
e) I^-.

19. (UNIRIO) Num laboratório, foram efetuadas diversas experiências para a reação:

$$2H_2(g) + 2NO(g) \longrightarrow N_2(g) + 2H_2O(g)$$

Com os resultados das velocidades iniciais obtidos, montou-se a seguinte tabela:

Experiências	$[H_2]$	[NO]	$v(mol.L^{-1}.s^{-1})$
1	0,10	0,10	0,10
2	0,20	0,10	0,20
3	0,10	0,20	0,40
4	0,30	0,10	0,30
5	0,10	0,30	0,90

Baseando-se na tabela anterior, podemos afirmar que a lei de velocidade para a reação é:

a) $v = k.[H_2]$
b) $v = k.[NO]$
c) $v = k.[H_2][NO]$
d) $v = k.[H_2]^2[NO]$
e) $v = k.[H_2][NO]^2$

20.

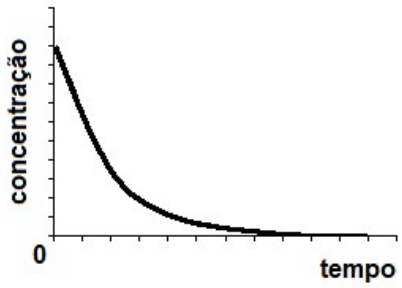

(UFPE) Óxidos de nitrogênio, NO_X, são substâncias de interesse ambiental, pois são responsáveis pela destruição de ozônio na atmosfera, e, portanto, suas reações são amplamente estudadas. Num dado experimento, em um recipiente fechado, a concentração de NO_2 em função do tempo apresentou o seguinte comportamento:

O papel do NO_2 neste sistema reacional é:

a) reagente.
b) intermediário.
c) produto.
d) catalisador.
e) inerte.

21. (UFMG) Considere a reação entre pedaços de mármore e solução de ácido clorídrico descrita pela equação $CaCO_3(s) + 2H^+(aq) \longrightarrow CO_2(g) + H_2O(l) + Ca^{2+}(aq)$.

A velocidade da reação pode ser medida de diferentes maneiras representada graficamente.

Dentre os gráficos, o que representa corretamente a velocidade dessa reação é

a)

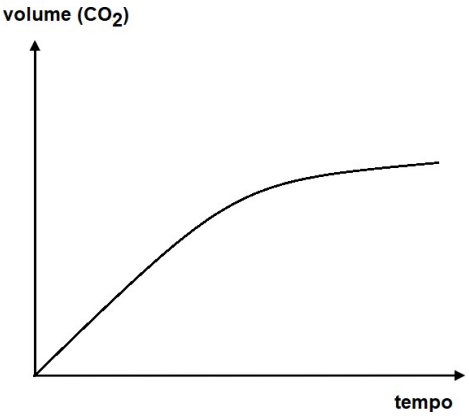

d)

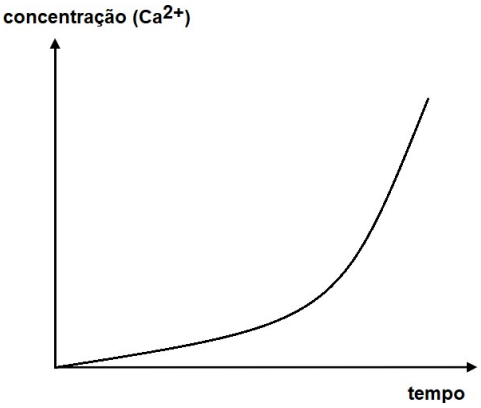

b)

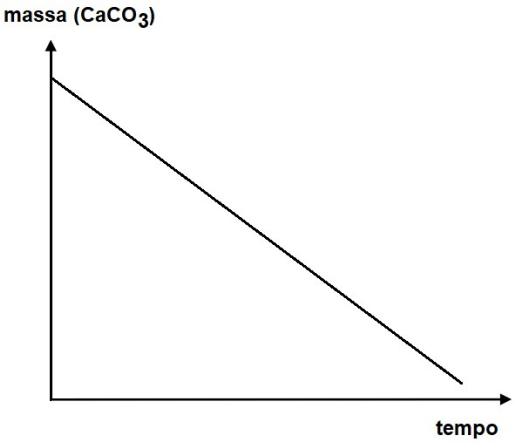

e)

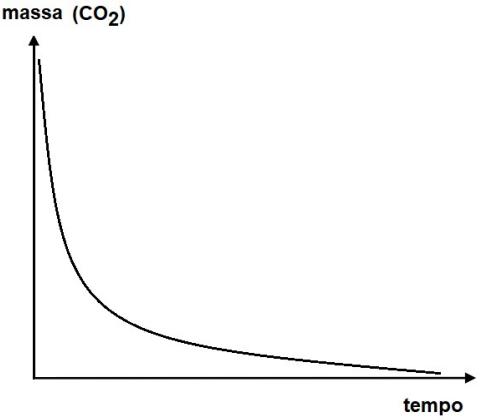

c)

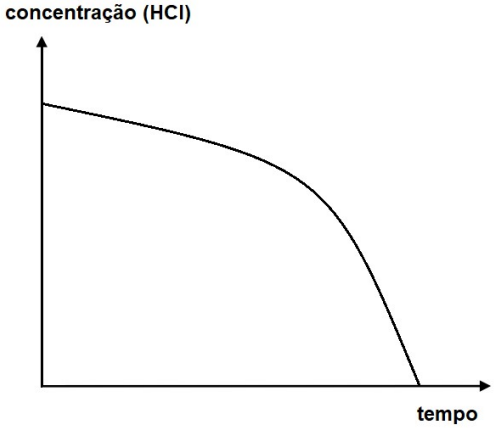

22.

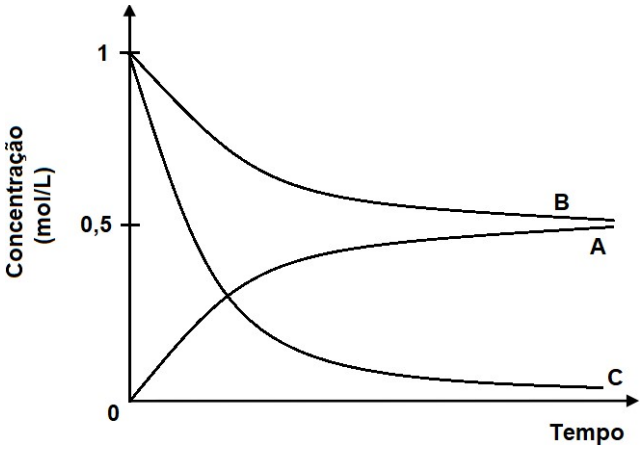

(UFPE) O gráfico a seguir representa a variação de concentração das espécies A, B e C com o tempo:

Qual das alternativas a seguir contém a equação química que melhor descreve a reação representada pelo gráfico?

a) $2A + B \rightarrow C$
b) $A \rightarrow 2B + C$
c) $B + 2C \rightarrow A$
d) $2B + C \rightarrow A$
e) $B + C \rightarrow A$

23.

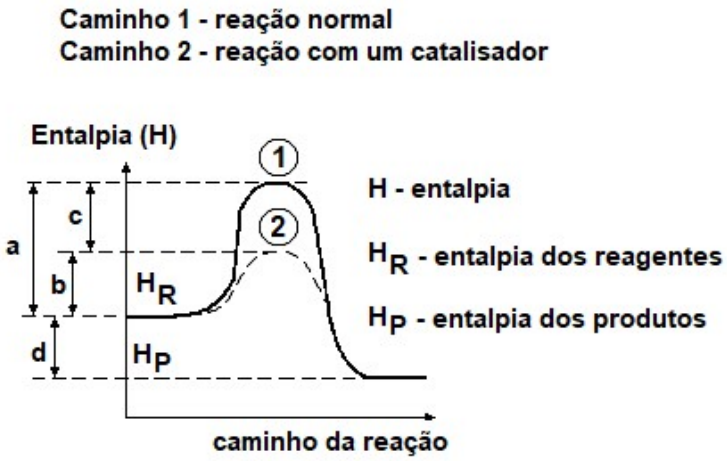

(UNIRIO) O gráfico a seguir refere-se ao diagrama energético de uma reação química (reagentes $\rightarrow$ produtos), onde se vêem destacados dois caminhos de reação:
Após uma analise das entalpias dos reagentes, dos produtos e dos valores a, b, c e d, podemos afirmar que:

a) reação é endotérmica e a presença do catalisador diminuiu o ΔH de a para b.
b) reação é endotérmica e a representa o ΔH com a presença do catalisador.
c) reação é exotérmica e a energia de ativação, sem a presença do catalisador, é representada por c.
d) presença do catalisador diminuiu o ΔH da reação representada por c.
e) presença do catalisador diminuiu a energia de ativação de a para b e mantém constante o ΔH da reação representada por d.

24.

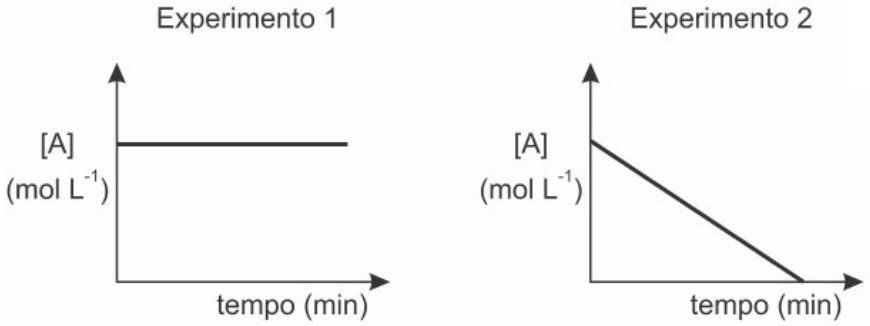

A possibilidade de reação de o composto A se transformar no composto B foi estudada em duas condições diferentes. Os gráficos abaixo mostram a concentração de A, em função do tempo, para os experimentos 1 e 2.

Em relação a esses experimentos, considere as afirmações abaixo.

I. No primeiro experimento, não houve reação.

II. No segundo experimento, a velocidade da reação diminui em função do tempo.

III. No segundo experimento, a reação é de primeira ordem em relação ao composto A.

Quais estão corretas?

a) Apenas I.
b) Apenas II.
c) Apenas III.
d) Apenas I e III.
e) I, II e III.

25. (ITA) A equação: 2A + B → PRODUTOS representa uma determinada reação química que ocorre no estado gasoso. A lei de velocidade para esta reação depende da concentração de cada um dos reagentes, e a ordem parcial desta reação em relação a cada um dos reagentes é igual aos respectivos coeficientes estequiométricos. Seja v_1 a velocidade da reação quando a pressão parcial de A e B é igual a p_A e p_B, respectivamente, e v_2 a velocidade da reação quando essas pressões parciais são triplicadas.

A opção que fornece o valor CORRETO da razão v_2/v_1 é

a) 1. b) 3. c) 9. d) 27. e) 81.

26.

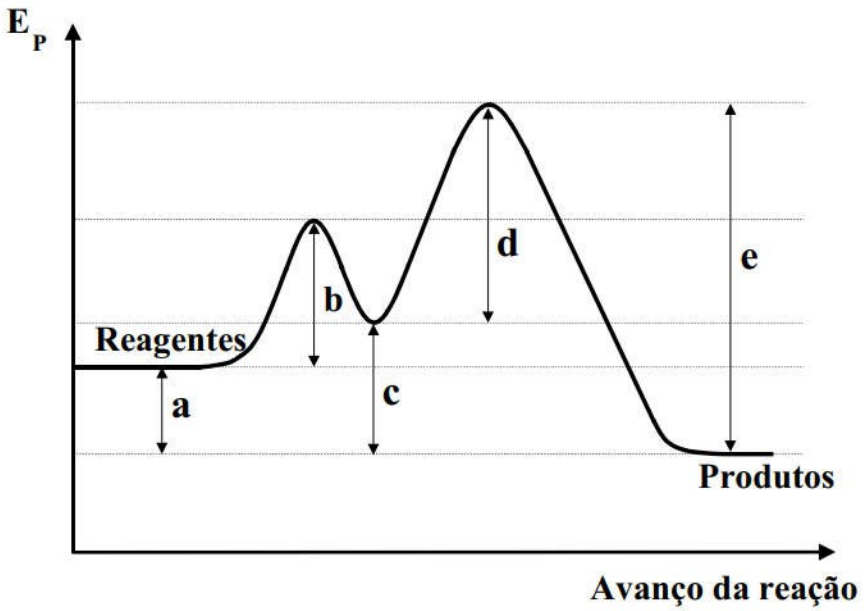

(ITA) Considere uma reação química representada pela equação: Reagentes → Produtos. A figura a seguir mostra esquematicamente como varia a energia potencial (E_p) deste sistema reagente em função do avanço da reação química. As letras a, b, c, d e e representam diferenças de energia.

Com base nas informações apresentadas na figura é CORRETO afirmar que

a) a energia de ativação da reação direta é a diferença de energia dada por c - a + d.
b) a variação de entalpia da reação é a diferença de energia dada por e - d.
c) a energia de ativação da reação direta é a diferença de energia dada por b + d.
d) a variação de entalpia da reação é a diferença de energia dada por e - (a + b).
e) a variação de entalpia da reação é a diferença de energia dada por e.

27. (IME) Uma mistura gasosa ideal de propano e ar é queimada a pressão constante, gerando 720 litros de CO_2 por hora, medidos a 20 °C. Sabe-se que o propano e o ar encontram-se em proporção estequiométrica.
Determine a velocidade média de reação da mistura em relação ao ar, considerando a composição do ar 21 % de O_2 e 79 % de N_2, em volume.

Dados:
Massas atômicas: O = 16,00; N = 14,00; C = 12,00.

28. (FUVEST) A sequencia das reações I e II é proposta para explicar a destruição do ozônio da estratosfera. Os átomos de Cl se formam pela ação de radiação de alta energia sobre os clorofluorocarbonos (CFC).

$$O_3 + Cl \longrightarrow O_2 + ClO \quad (I) \quad \Delta H = -120\ kJ/mol\ de\ O_2$$

$$ClO + O \longrightarrow Cl + O_2 \quad (II) \quad \Delta H = -270\ kJ/mol\ de\ O_2$$

$$O_3 + O \longrightarrow 2O_2 \quad (III)$$

a) Pode-se dizer que os átomos de cloro atuam como catalisadores na destruição do ozônio. Explique o porquê.

b) A destruição do ozônio representada pela equação III é favorecida por baixas ou altas temperaturas? Justifique com base no ΔH da reação.

29. (FUVEST) Para remover uma mancha de um prato de porcelana fez-se o seguinte: cobriu-se a mancha com meio copo de água fria, adicionaram-se algumas gotas de vinagre e deixou-se por uma noite. No dia seguinte a mancha havia clareado levemente.
Usando apenas água e vinagre, sugira duas alterações no procedimento, de tal modo que a remoção da mancha possa ocorrer em menor tempo. Justifique cada uma das alterações propostas.

30.

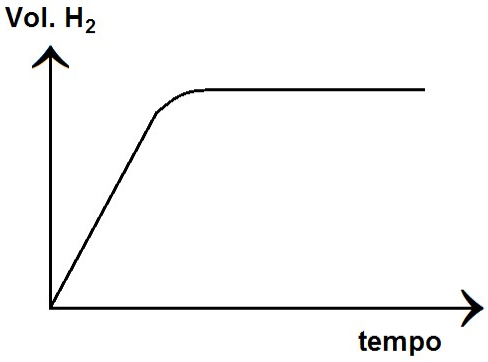

(FUVEST) Para estudar a velocidade da reação que ocorre entre magnésio e ácido clorídrico, foram feitos dois experimentos a 15 °C utilizando a mesma quantidade de magnésio e o mesmo volume de ácido. Os dois experimentos diferiram apenas na concentração do ácido utilizado. O volume de hidrogênio produzido em cada experimento, em diferentes tempos, foi medido a pressão e temperatura ambientes. Os dados obtidos foram:

Experimento	Tempo / min.	0	1	2	3	4	5	6	7
I	(vol. H_2) / cm^3	0	18	33	48	60	63	63	63
II	(vol. H_2) / cm^3	0	28	49	60	62	63	63	63

EXPERIMENTO I

a) Em qual dos experimentos a velocidade da reação foi maior? Justifique com base nos dados experimentais.

b) A curva obtida para o experimento I (15 °C) está no gráfico acima. Neste mesmo gráfico, represente a curva que seria obtida se o experimento I fosse realizado a uma temperatura mais alta. Explique.

31.

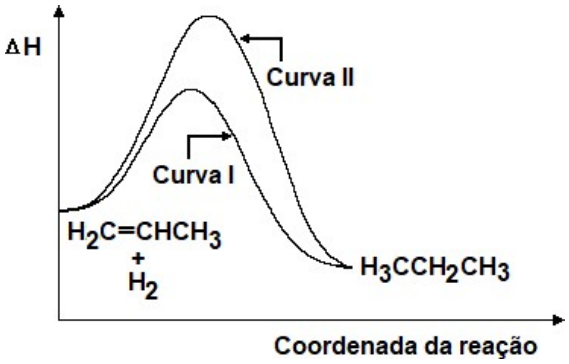

(UFMG) As curvas I e II representam caminhos possíveis para a reação de hidrogenação do propeno.

a) INDIQUE a curva que corresponde ao caminho da reação mais rápida.

b) ESCREVA o fator responsável por essa diferença de velocidade.

c) COMPARE os complexos ativados formados nos dois caminhos da reação.

d) A reação ocorre pelos dois caminhos no mesmo sistema? JUSTIFIQUE sua resposta.

32. (UNESP) Colocou-se solução concentrada de peróxido de hidrogênio num recipiente de vidro à temperatura ambiente, sem que nenhuma reação visível fosse observada. Com a adição de pequena porção de dióxido de manganês sólido à solução, ocorreu a liberação rápida de grande quantidade de oxigênio gasoso.

a) Que tipo de fenômeno físico-químico o dióxido de manganês promoveu?

b) Que alteração energética o dióxido de manganês sólido produz no sistema?

33. (UNESP) A cinética da reação $2HgCl_2 + C_2O_4^{2-} \rightarrow 2Cl^- + 2CO_2(g) + Hg_2Cl_2(s)$ foi estudada em solução aquosa, seguindo o número de mols de Hg_2Cl_2 que precipita por litro de solução por minuto. Os dados obtidos estão na tabela.

$[HgCl_2]$ $(mol.L^{-1})$	$[C_2O_4^{2-}]$ $(mol.L^{-1})$	Velocidade $(mol.L^{-1}.min^{-1})$
0,100	0,15	$1,8 \times 10^{-5}$
0,100	0,30	$7,2 \times 10^{-5}$
0,050	0,30	$3,6 \times 10^{-5}$

Pede-se:

a) Determinar a equação de velocidade da reação.

b) Calcular o valor da constante de velocidade da reação.

c) Qual será a velocidade da reação quando $[HgCl_2] = 0,010$ mol/L e $[C_2O_4^{2-}] = 0,010$ mol/L?

34. (UNESP) Uma mistura de dois volumes de H_2 gasoso e 1 volume de O_2 gasoso, quando submetida a uma faísca elétrica, reage explosivamente segundo a equação: $2H_2(g) + O_2(g) \rightarrow 2H_2O(g)$, liberando grande quantidade de energia.

No entanto, se essa mistura for adequadamente isolada de influência externas (por exemplo, faísca elétrica, luz,...) pode ser mantida por longo tempo, sem que ocorra reação.

Se, ao sistema isolado contendo a mistura gasosa, forem adicionadas raspas de platina metálica, a reação também se processará explosivamente e, no final, a platina adicionada permanecerá quimicamente inalterada.

a) Explicar porque no sistema isolado, antes da adição da platina, não ocorre a reação de formação de água.

b) Explicar porque a platina adicionada ao sistema isolado faz com que a reação se processe rapidamente.

35. (UNESP) Se uma esponja de ferro metálico empregada em limpeza, como por exemplo o Bom Brill, for colocada em uma chama ao ar, inicia-se uma reação química. Esta reação prossegue espontaneamente, mesmo quando a esponja é retirada da chama, com desprendimento de material incandescente sob a forma de fagulhas luminosas. Após o término da reação, a esponja torna-se quebradiça e escura. No entanto, se um arame de ferro aquecido na mesma chama e também ao ar, a única alteração que se nota ao final é o escurecimento de sua superfície.

a) Por que há grande diferença nas velocidades de reação nos dois casos?

b) Escreva a equação balanceada da reação de formação de um possível produto da reação, com o respectivo nome, para os dois casos.

36. (UNESP) Explique os seguintes fatos experimentais:

a) Limalha de ferro dissolve-se mais rapidamente em ácido clorídrico se a mistura for submetida à agitação.

b) A hidrólise alcalina de acetato de etila é mais rápida a 90 °C de que a temperatura ambiente.

37. (UNESP) Explique, cientificamente, as seguintes observações experimentais.

a) Uma barra de ferro aquecida em uma chama não altera muito seu aspecto visual. Contudo, se sobre esta mesma chama se atira limalha de ferro, verifica-se que as partículas de limalha se tornam incandescentes.

b) A adição de níquel metálico, finalmente dividido, aumenta a velocidade da reação entre $C_2H_4(g)$ e $H_2(g)$ para produzir $C_2H_6(g)$.

38. (UNESP) Em duas condições distintas, a decomposição do NH_4NO_3, por aquecimento, conduz a diferentes produtos:

I. NH_4NO_3 puro

$$NH_4NO_3(s) \xrightarrow{\text{aquecimento}} N_2O(g) + 2H_2O(g) + 169\ \mathbf{kJ}$$

II. NH_4NO_3 em presença de impurezas de cloreto:

$$NH_4NO_3(s) \xrightarrow{\text{aquecimento}} N_2(g) + 2H_2O(g) + \tfrac{1}{2}O_2(g) + 273\ \mathbf{kJ}$$

Explique, em termos de energia de ativação:

a) Por que a decomposição do NH_4NO_3 puro ocorre pelo processo representado em I, embora aquele representado em II corresponda a um processo mais exotérmico.

b) O papel do íon cloreto na decomposição representada em II.

39.

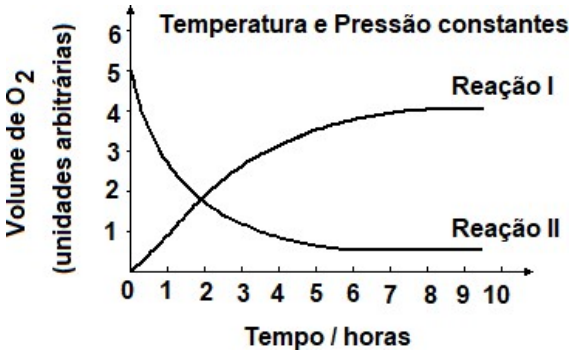

(UNICAMP) Numa reação que ocorre em solução (reação I), há o desprendimento de oxigênio e a sua velocidade pode ser medida pelo volume do $O_2(g)$ desprendido. Uma outra reação (reação II) ocorre nas mesmas condições, porém consumindo $O_2(g)$ e este consumo mede a velocidade desta reação. O gráfico representa os resultados referentes às duas reações:

Considerando as duas horas iniciais, qual das reações tem velocidade maior? Justifique sua resposta.

40.

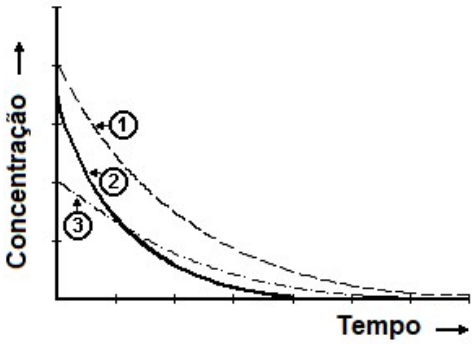

(UNICAMP) Soluções aquosas de água oxigenada, H_2O_2, decompõem-se dando água e gás oxigênio. A figura a seguir representa a decomposição de três soluções de água oxigenada em função do tempo, sendo que uma delas foi catalisada por óxido de ferro (III), Fe_2O_3.

a) Qual das curvas representa a reação mais lenta? Justifique em função do gráfico.

b) Qual das curvas representa a reação catalisada? Justifique em função do gráfico.

41.

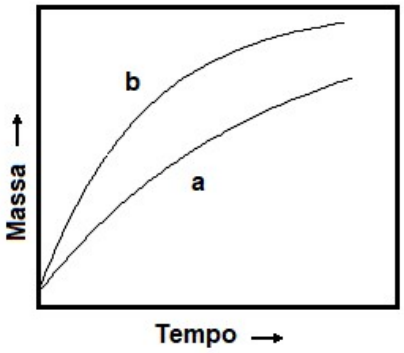

(UNICAMP) O gráfico a seguir representa as variações das massas de um pequeno pedaço de ferro e de uma esponja de ferro (palha de aço usada em limpeza doméstica) expostos ao ar (mistura de nitrogênio, N_2, oxigênio, O_2, e outros gases além de vapor d'água).

a) Por que as massas da esponja e do pedaço de ferro aumentam com o tempo?

b) Qual das curvas diz respeito à esponja de ferro? Justifique.

42. (FUVEST) A obtenção de $SO_3(g)$ pode ser representada pela seguinte equação:

$$SO_2(g) + \frac{1}{2}O_3(g) + \text{catalisador} \rightleftharpoons SO_3(g)$$

A formação do $SO_3(g)$, por ser exotérmica, é favorecida a baixas temperaturas (temperatura ambiente). Entretanto, na prática, a obtenção do $SO_3(g)$, a partir do $SO_2(g)$ e $O_2(g)$, é realizada a altas temperaturas (420 °C). Justifique essa aparente contradição.