WAYGROUND formerly Quizizz **Lembar kerja**

Matematika "Jam"

Jumlah questions: 10

Estimasi pengerjaan: 6menit

Nama instruktur: Qurrota Ayun

Nama

Kelas

Tanggal

1.

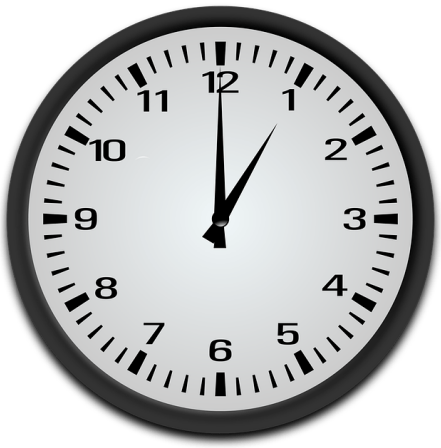

Gambar di samping menunjukkan waktu pada siang hari. Maka penulisan yang benar adalah ...

a) 13.00

b) 12.00

c) 10.00

d) 01.00

2. Edo bangun tidur pukul 6 pagi, maka penulisan waktu yang tepat adalah ...

a) 18.00

b) 16.00

c) 06.06

d) 06.00

3.

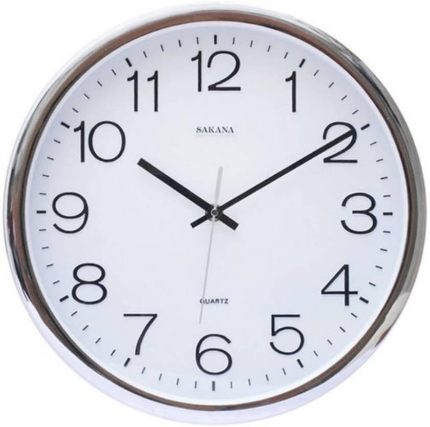

Gambar di samping menunjukkan pukul ... (pagi hari)

a) 10.01
b) 10.00
c) 10.10
d) 22.10

4. Siti hendak pergi ke rumah dayu pukul 15.00, waktu tersebut juga menunjukkan pukul ...

a) 3 pagi
b) 3 sore
c) 5 pagi
d) 5 sore

5. Pukul 7 malam, ditulis ...

a) 17.00
b) 07.17
c) 07.00
d) 19.00

6.

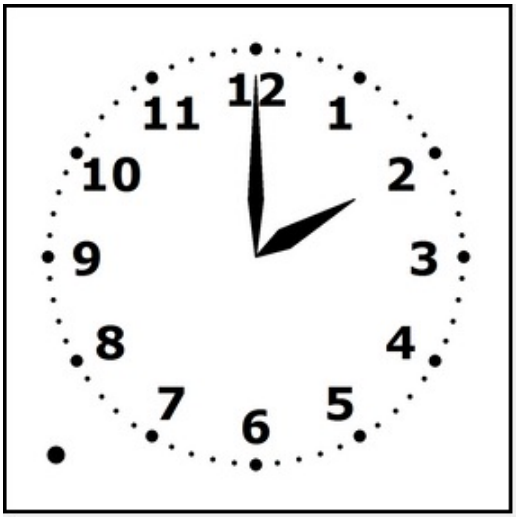

pada gambar jam di berikut, jarum panjang menunjuk pada angka ... dan jarum pendek menunjuk angka ...

a) 12 dan 1

b) 12 dan 12

c) 12 dan 3

d) 12 dan 2

7.

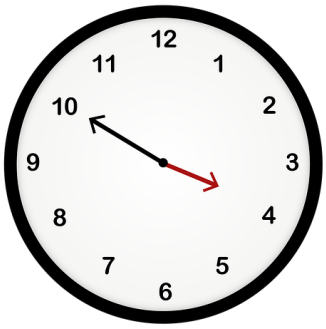

Jarum panjang pada jam menunjukkan ...

a) menit

b) pewaktu jam

c) angka

d) detik

8.

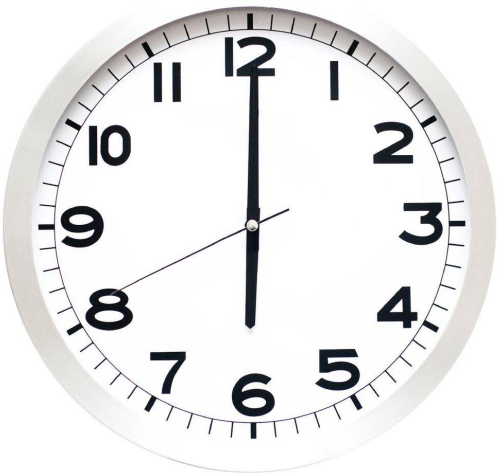

jam disamping menunjukkan waktu pagi hari, dapat ditulis pukul ...

a) 18.00

b) 16.00

c) 06.00

d) 06.06

9.

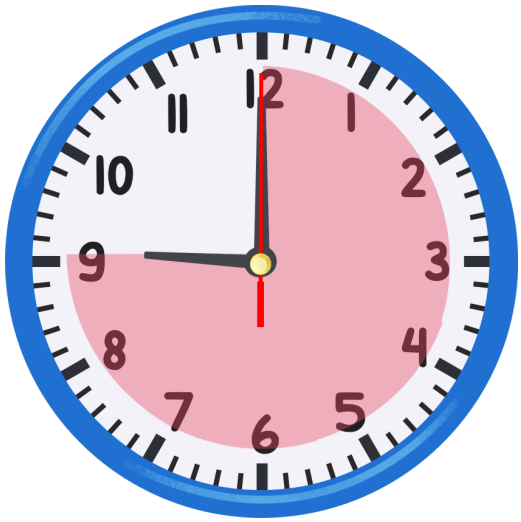

gambar jam berikut dapat dibaca pukul ...

a) delapan

b) sembilan

c) sepuluh

d) dua belas

10.

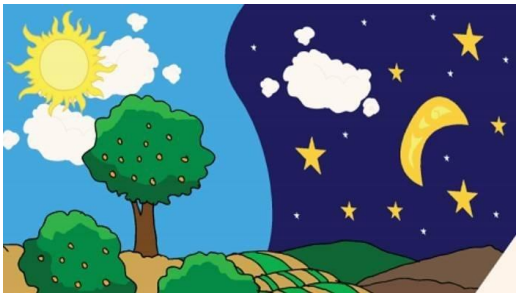

Lamanya waktu dalam 1 hari adalah...

a) 10 jam

b) 12 jam

c) 1 jam

d) 24 jam