Вариант № 12964703 Образовательный портал «РЕШУ ОГЭ» (https://inf-oge.sdamgia.ru)

Если вместо рекламного банера вы видите эту надпись, у вас включен блокировщик рекламы. Наши пользователи сообщают, что блокировщики нарушают работоспособность сайта. Если что-то пойдет не так — обращайтесь к ним
(не удается зарегистрироваться, пропадают списки аналогичных заданий и сведения об источниках заданий, не показываются курсы в разделе «Школа», скрываются решения в разделе «Учителю», разъезжается сайт).

1. Задание 1 № 18240

Статья, набранная на компьютере, содержит 20 страниц, на каждой странице 40 строк, в каждой строке 48 символов. В одном из представлений Unicode каждый символ кодируется двумя байтами. Определите информационный объём статьи в Кбайтах в этом варианте представления Unicode.

2. Задание 2 № 5106

От разведчика была получена следующая шифрованная радиограмма, переданная с использованием азбуки Морзе:

–●–––●––●●●●

При передаче радиограммы было потеряно разбиение на буквы, но известно, что в радиограмме использовались только следующие буквы:

Е	Н	О	З	Щ
●	–●	–––	––●●	––●–

Определите текст радиограммы. В ответе укажите, сколько букв было в исходной радиограмме.

3. Задание 3 № 10870

Напишите наименьшее целое число x, для которого истинно высказывание:

$(X > 2)$ **И НЕ** $(X > 13)$.

4. Задание 4 № 18273

Между населёнными пунктами A, B, C, D, E, F построены дороги, протяжённость которых в (километрах) приведена в таблице.

	A	B	C	D	E	F
A		3	5			15
B	3		1			
C	5	1		1		
D			1		2	6
E				2		2
F	15			6	2	

oge.sdamgia.ru

Определите длину кратчайшего пути между пунктами A и F. Передвигаться можно только по дорогам, указанным в таблице.

5. Задание 5 № 10882

У исполнителя Омега две команды, которым присвоены номера:

1. прибавь 2;

2. умножь на b

(b — неизвестное натуральное число; $b \geq 2$).

Выполняя первую из них, Омега увеличивает число на экране на 2, а выполняя вторую, умножает это число на b. Программа для исполнителя Омега — это последовательность номеров команд. Известно, что программа 11211 переводит число 6 в число 164. Определите значение b.

6. Задание 6 № 10951

Ниже приведена программа, записанная на пяти языках программирования.

Бейсик	Python

DIM s, t AS INTEGER
INPUT s
INPUT t
IF s < 7 OR t > 5 THEN
  PRINT ‘YES’
ELSE
  PRINT ‘NO’
ENDIF
	s = int(input())
	t = int(input())
	if s < 7 or t > 5:
	  print("YES")
	else:
	  print("NO")

Паскаль	**Алгоритмический язык**

var s, t: integer;
begin
  readln(s);
  readln(t);
  if (s < 7) or (t > 5)
  then writeln('YES')
  else writeln('NO')
end.
	алг
	нач
	цел s, t
	ввод s
	ввод t
	если s < 7 или t > 5
	  то вывод "YES"
	  иначе вывод "NO"
	все
	кон

C++	

#include <iostream>
using namespace std;
int main() {
  int s, t;
  cin >> s;
  cin >> t;
  if (s < 7 || t > 5)
  cout << "YES";
  else
  cout << "NO";
return 0;
}
	oge.sdamgia.ru

Было проведено 9 запусков программы, при которых в качестве значений переменных s и t вводились следующие пары чисел:

(9, 5); (11, 2); (4, 5); (7, –2); (4, 4); (7, 7); (1, –1); (3, 9); (2, 2).

Сколько было запусков, при которых программа напечатала «YES»?

7. Задание 7 № 358

Доступ к файлу **com.txt**, находящемуся на сервере **mail.net**, осуществляется по протоколу **http**. Фрагменты адреса файла закодированы буквами от А до Ж. Запишите последовательность этих букв, кодирующую адрес указанного файла в сети Интернет.

А) /
Б) http
В) ://
Г) .txt
Д) .net
Е) mail
Ж) com

8. Задание 8 № 10487

В таблице приведены запросы и количество страниц, которые нашел поисковый сервер по этим запросам в некотором сегменте Интернета:

Запрос	Количество страниц (тыс.)
фрегат & эсминец	500
фрегат	2000
эсминец	2500

oge.sdamgia.ru

Сколько страниц **(в тысячах)** будет найдено по запросу **фрегат | эсминец**?

9.

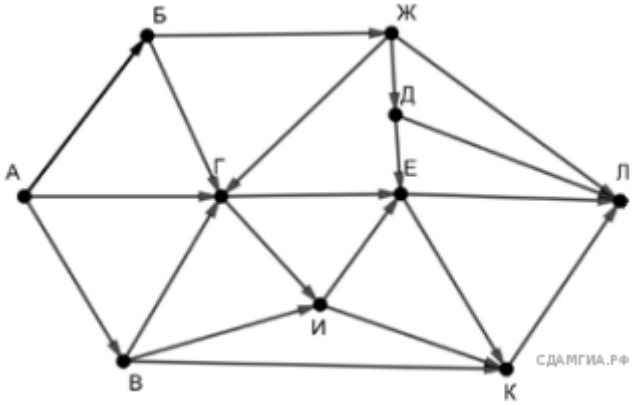

Задание 9 № 10258

На рисунке — схема дорог, связывающих города А, Б, В, Г, Д, Е, Ж, И, К, Л. По каждой дороге можно двигаться только в одном направлении, указанном стрелкой. Сколько существует различных путей из пункта А в пункт Л, проходящих через пункт Е?

10. Задание 10 № 10335

Среди приведённых ниже трёх чисел, записанных в различных системах счисления, найдите минимальное и запишите его в ответе в десятичной системе счисления. В ответе запишите только число, основание системы счисления указывать не нужно.

$$60_{16},\ 134_{8},\ 1100001_{2}.$$

11. Задание 11 № 10533

В одном из произведений И. А. Гончарова, текст которого приведён в подкаталоге **Гончаров** каталога **Проза**, присутствует персонаж по фамилии Штольц. С помощью поисковых средств операционной системы и текстового редактора выясните имя этого персонажа.

Выполните задание, распаковав архив на своём компьютере.

DEMO-12.rar

12. Задание 12 № 10510

Сколько файлов с расширением .htm содержится в подкаталогах каталога **Проза**? В ответе укажите только число.

Выполните задание, распаковав архив на своём компьютере.

DEMO-12.rar

13. Задание 13 № 10586

13.1 Используя информацию и иллюстративный материал, содержащийся в каталоге «Мышь полевка», создайте презентацию из трёх слайдов на тему «Мышь полевка». В презентации должны содержаться краткие иллюстрированные сведения о внешнем виде, об ареале обитания, образе жизни и рационе мышей полевок. Все слайды должны быть выполнены в едином стиле, каждый слайд должен быть озаглавлен.

Мышь полевка.rar

13.2 Создайте в текстовом редакторе документ и напишите в нём следующий текст, точно воспроизведя всё оформление текста, имеющееся в образце.

Данный текст должен быть написан шрифтом размером 14 пунктов. Основной текст выровнен по ширине, и первая строка абзаца имеет отступ в 1 см. В тексте есть слова, выделенные жирным шрифтом, курсивом и подчеркиванием.

При этом допустимо, чтобы ширина Вашего текста отличалась от ширины текста в примере, поскольку ширина текста зависит от размера страницы и полей. В этом случае разбиение текста на строки должно соответствовать стандартной ширине абзаца.

Хабаровск расположен в восточной части России. Он является административным центром края, территория которого имеет выход к морю и к государственной границе с *Китаем*. Город является важным транспортным узлом на трассе *Транссибирской* магистрали, в нём находится современный *речной порт*, позволяющий принимать суда класса «*река-море*».

Площадь территории	383 км^2
Плотность населения	1599,67 чел./км^2
Население	617 тыс. чел.

СДАМГИА.РФ

14. Задание 14 № 10566

В электронную таблицу занесли данные о тестировании учеников по выбранным ими предметам.

	A	B	C	D
1	округ	фамилия	предмет	балл
2	С	Ученик 1	Физика	240
3	В	Ученик 2	Физкультура	782
4	Ю	Ученик 3	Биология	361
5	СВ	Ученик 4	Обществознание	377

oge.sdamgia.ru

В столбце A записан код округа, в котором учится ученик; в столбце B — фамилия, в столбце C — выбранный учеником предмет; в столбце D — тестовый балл. Всего в электронную таблицу были занесены данные по 1000 учеников.

Выполните задание.

Откройте файл с данной электронной таблицей. На основании данных, содержащихся в этой таблице, ответьте на два вопроса и выполните задание.

1. Определите, сколько учеников, которые проходили тестирование по информатике, набрали более 600 баллов. Ответ запишите в ячейку H2 таблицы.

2. Найдите средний тестовый балл учеников, которые проходили тестирование по информатике. Ответ запишите в ячейку H3 таблицы с точностью не менее двух знаков после запятой.

3. Постройте круговую диаграмму, отображающую соотношение числа участников из округов с кодами «В», «Зел» и «З». Левый верхний угол диаграммы разместите вблизи ячейки G6.

task 14.xls

15. Задание 15 № 601

Выберите ОДНО из предложенных ниже заданий: 15.1 или 15.2.

15.1 Исполнитель Робот умеет перемещаться по лабиринту, начерченному на плоскости, разбитой на клетки. Между соседними (по сторонам) клетками может стоять стена, через которую Робот пройти не может. У Робота есть девять команд. Четыре команды — это команды-приказы:

вверх вниз влево вправо

При выполнении любой из этих команд Робот перемещается на одну клетку соответственно: вверх ↑ вниз ↓, влево ← , вправо →. Если Робот получит команду передвижения сквозь стену, то он разрушится. Также у Робота есть команда **закрасить**, при которой закрашивается клетка, в которой Робот находится в настоящий момент.

Ещё четыре команды — это команды проверки условий. Эти команды проверяют, свободен ли путь для Робота в каждом из четырёх возможных направлений:

сверху свободно снизу свободно слева свободно справа свободно

Эти команды можно использовать вместе с условием **«если»**, имеющим следующий вид:
если *условие* **то**
последовательность команд
все

Здесь *условие* — одна из команд проверки условия. *Последовательность команд* — это одна или несколько любых команд-приказов. Например, для передвижения на одну клетку вправо, если справа нет стенки, и закрашивания клетки можно использовать такой алгоритм:
если справа свободно то
вправо
закрасить
все

В одном условии можно использовать несколько команд проверки условий, применяя логические связки **и, или, не,** например:
если (справа свободно) и (не снизу свободно) то
вправо
все

Для повторения последовательности команд можно использовать цикл **«пока»**, имеющий следующий вид:
нц пока *условие*
последовательность команд
кц

Например, для движения вправо, пока это возможно, можно использовать следующий алгоритм:
нц пока справа свободно
вправо
кц

Выполните задание.

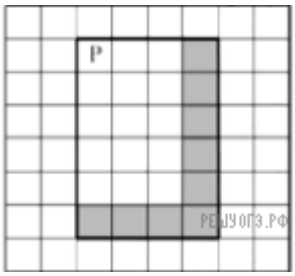

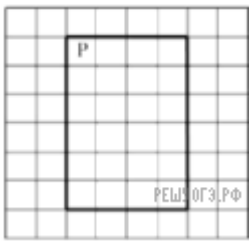

На бесконечном поле имеются 4 стены, расположенные в форме прямоугольника. Длины вертикальных и горизонтальных стен неизвестны. Робот находится в клетке, расположенной в левом верхнем углу прямоугольника. На рисунке указан один из возможных способов расположения стен и Робота (Робот обозначен буквой «Р»).

Напишите для Робота алгоритм, закрашивающий все клетки, расположенные с внутренней стороны правой и нижней стен. Робот должен закрасить только клетки, удовлетворяющие данному условию. Например, для приведённого выше рисунка Робот должен закрасить следующие клетки (см. рисунок).

При исполнении алгоритма Робот не должен разрушиться, выполнение алгоритма должно завершиться. Конечное расположение Робота может быть произвольным. Алгоритм должен решать задачу для любого допустимого расположения стен и любого расположения и размера проходов внутри стен. Алгоритм может быть выполнен в среде формального исполнителя или записан в текстовом редакторе. Сохраните алгоритм в текстовом файле.

15.2 Напишите программу, которая в последовательности натуральных чисел определяет сумму всех чисел, кратных 7 и оканчивающихся на 2. Программа получает на вход натуральные числа, количество введённых чисел неизвестно, последовательность чисел заканчивается числом 0 (0 — признак окончания ввода, не входит в последовательность). Количество чисел не превышает 1000. Введённые числа не превышают 30 000. Программа должна вывести одно число: сумму всех чисел, кратных 7 и оканчивающихся на 2.

Пример работы программы:

Входные данные	Выходные данные
112 24 42 49 22 0	154 oge.sdamgia.ru