TURKSTUDENTCO
DATA SCIENCE
BOOTCAMP

Akış Diyagramı Soruları

Sorular

1.

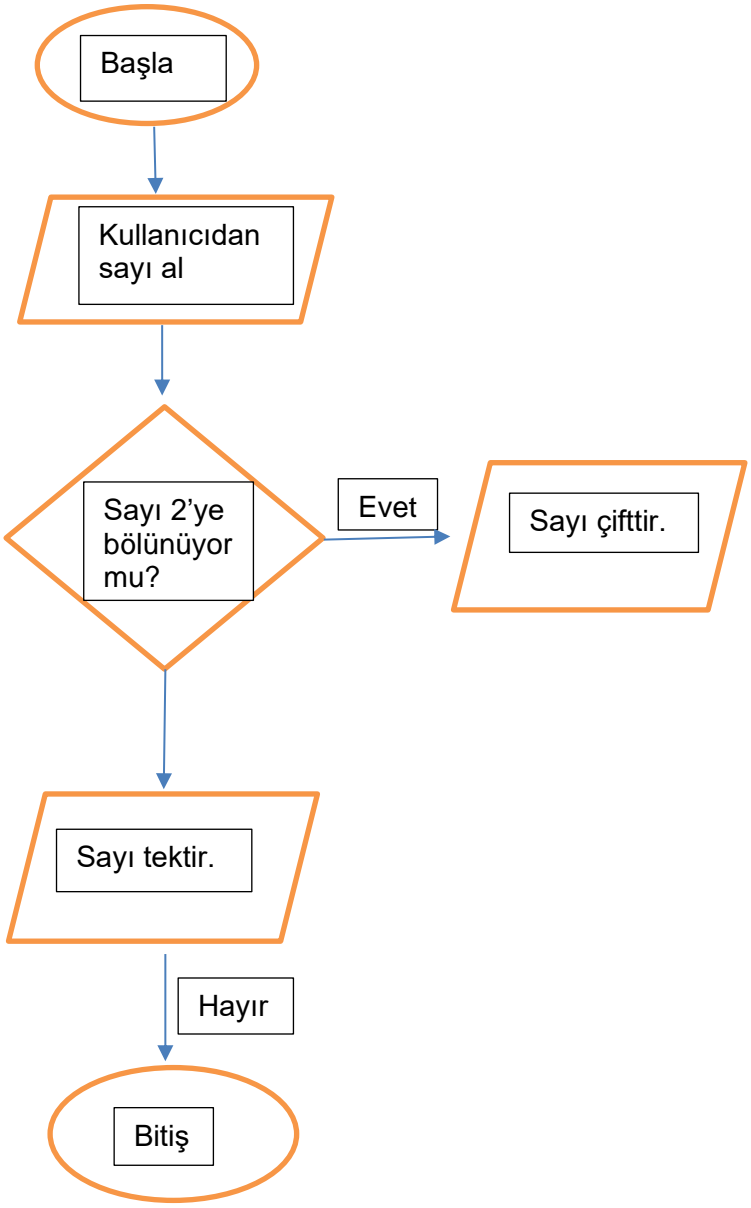

Seviye: Basit

Soru: Bir sayının tek mi çift mi olduğunu bulan programın akış diyagramını çizin

2.

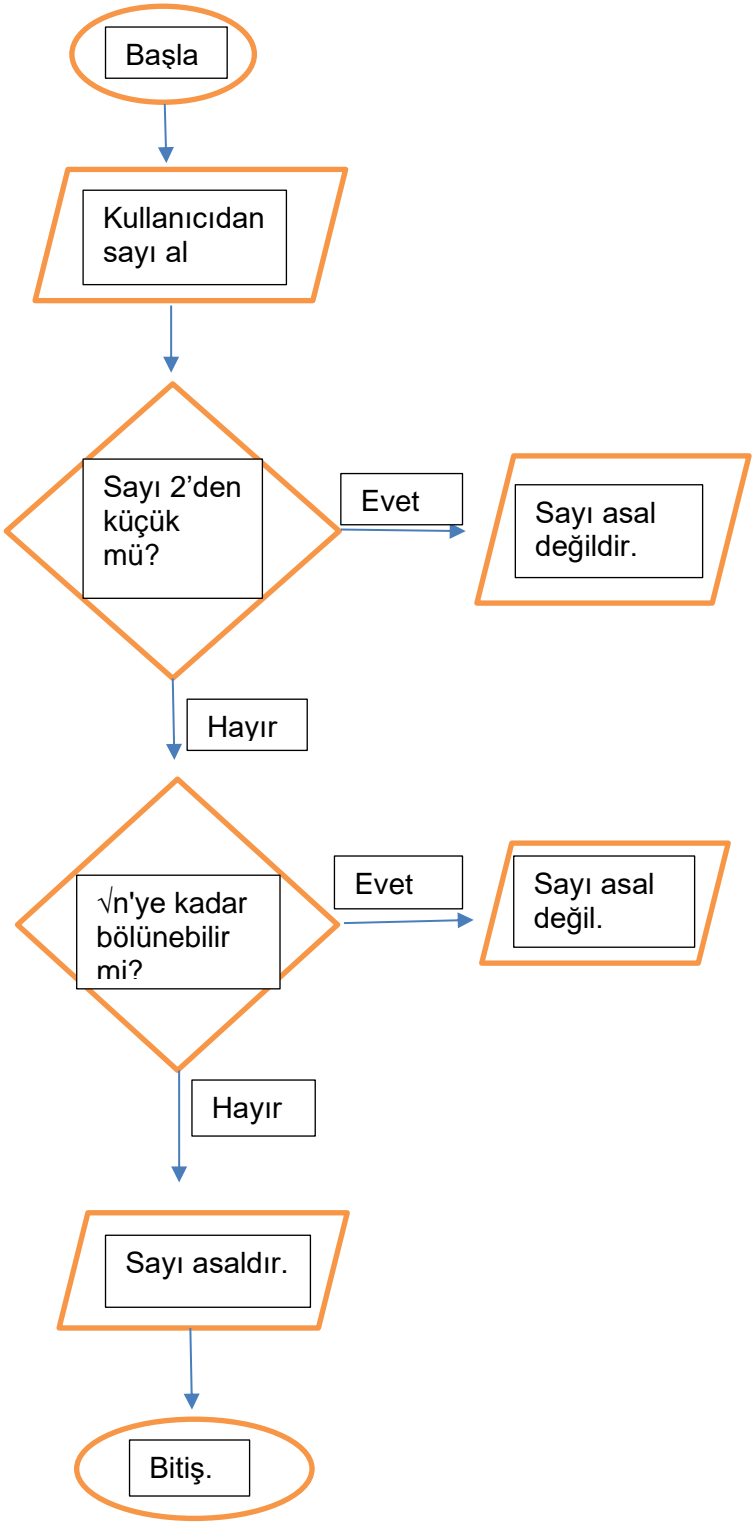

Seviye: Orta

Soru: Bir sayının asal olup olmadığını belirleyen bir programın akış diyagramını çizin.

Açıklama: Kullanıcı bir sayı girer ve program bu sayının asal olup olmadığını kontrol eder. Asal sayılar, yalnızca 1 ve kendisine bölünebilen sayılardır. Algoritma, girilen sayının 2'den büyük olup olmadığını ve 2'den sayının kareköküne kadar olan sayılarla bölünüp bölünmediğini kontrol etmelidir. Eğer bölünemiyorsa, sayı asaldır.

3. **Seviye: İleri**

Soru: Bir öğrencinin sınav notlarına göre harf notu belirleyen bir programın akış diyagramını çizin.

Açıklama: Kullanıcı bir öğrencinin 0 ile 100 arasında bir sınav notu girer ve program bu notun karşılık geldiği harf notunu belirler. Harf notu belirleme kriterleri aşağıdaki gibidir:

90-100: A
80-89: B
70-79: C
60-69: D
0-59: F

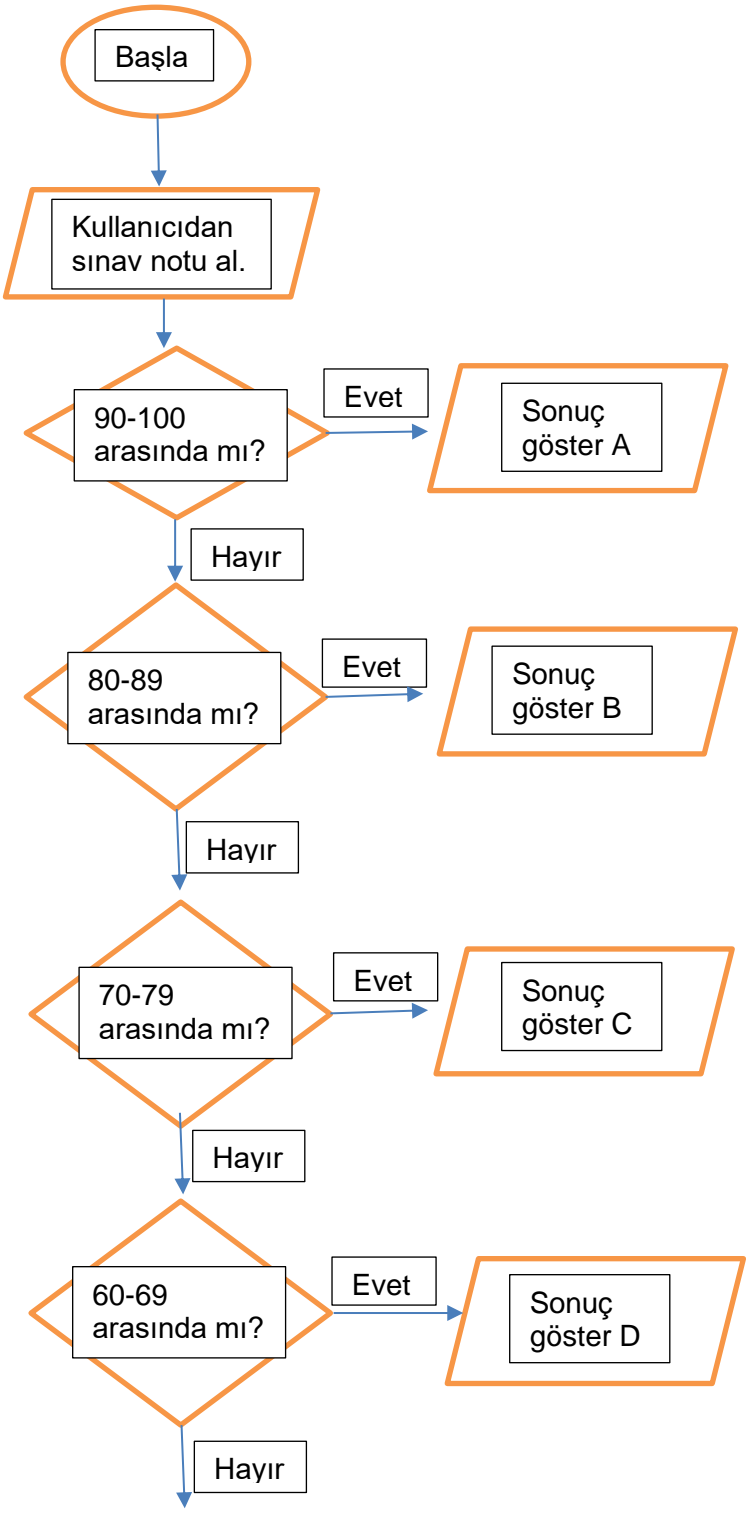

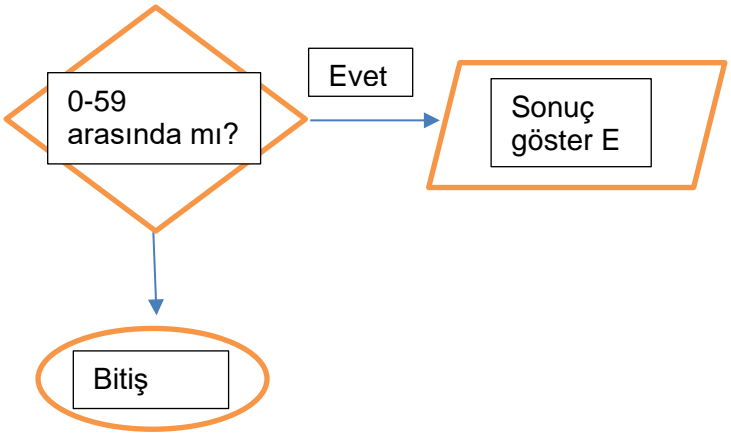

Not : Soru çözümleri pdf olarak istenmektedir.

https://discord.gg/G88GAyva
info@turkstudent.co
https://turkstudent.co/
https://www.linkedin.com/company/turkstudentco/