我会算一算——加法

【课前活动】手指游戏——找好朋友

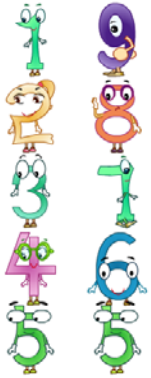

我出1，你出9，1和9是一对好朋友。

我出2，你出8，2和8是一对好朋友。

我出3，你出7，3和7是一对好朋友。

我出4，你出6，4和6是一对好朋友。

我出5，你出5，5和5是一对好朋友。

凑十歌

一九一九好朋友，
二八二八手拉手，
三七三七真亲密，
四六四六一起走。
五五凑成一双手。

练一练

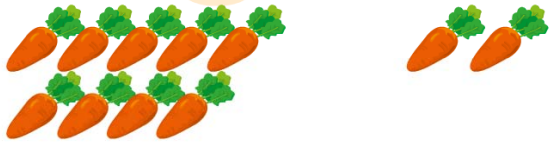

小兔子的萝卜

练一练

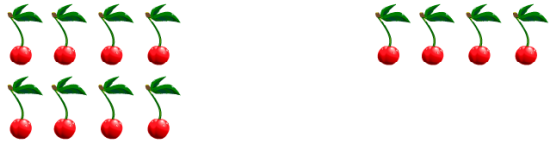

小刺猬的樱桃

【例3】

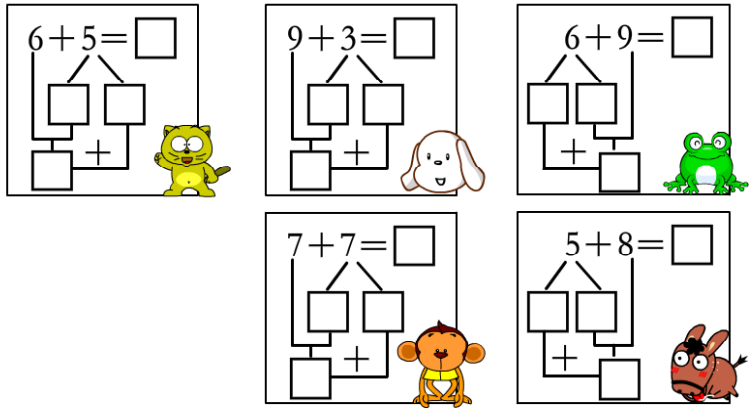

(★★★★)

你能计算出每只小动物房子里算式的得数吗?

【例4】

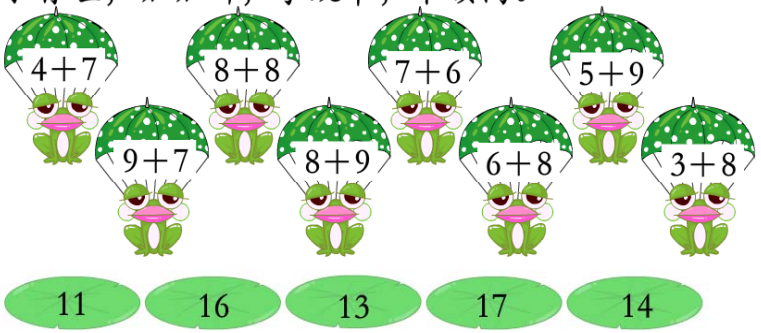

(★★★★)

小青蛙，呱呱叫，学跳伞，本领高。

【例5】

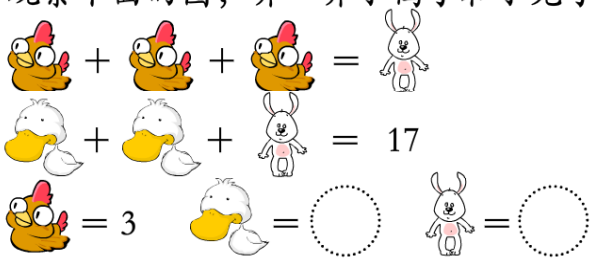

(★★★★★)

观察下面的图，算一算小鸭子和小兔子各代表几?

【例6】(★★★★★)

在○里填上合适的“>”，“<”或“=”

8+9○7+8　　8+2○5+6　　4+9○7+7

7+6○15+4　　9+3○8+4

【本讲总结】

一、加法中的好朋友(10以内)

1和9、2和8、3和7、4和6、5和5

二、凑十法

目的：凑出10

方法：拆小数，补大数

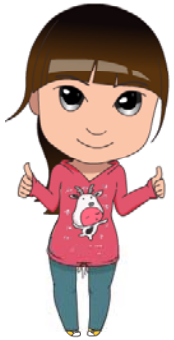

三、数字谜问题

思路：寻找突破口