UNIVERSIDADE DE SÃO PAULO
ESCOLA DE COMUNICAÇÕES E ARTES
DEPARTAMENTO DE MÚSICA

FUVEST - VESTIBULAR 2008
PROVA DE APTIDÃO EM MÚSICA

Curso: ( ) Licenciatura
( ) Canto
( ) Instrumento
( ) Regência
( ) Composição

Instrumento que tocará durante a prova prática:_____
Nome do candidato:_____
Assinatura do candidato:_____

Nota da Avaliação_____,_____ (_____)

Visto dos Examinadores_____

1 a 4. Intervalos, Acordes, Escalas, Métrica, Tonalidade e Processos de composição

1.1.

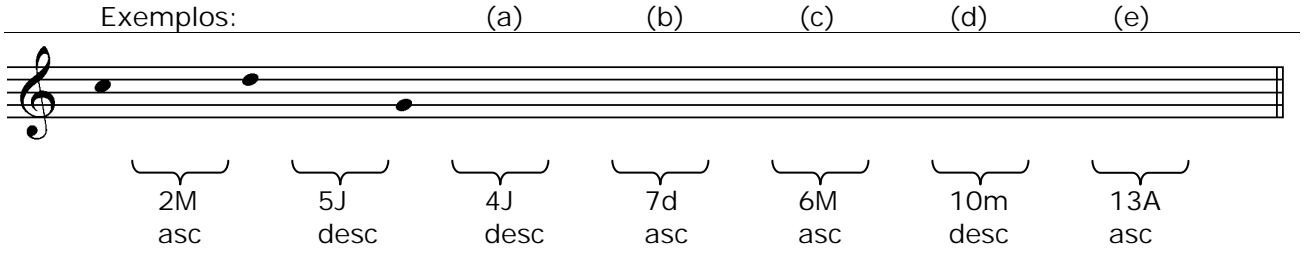

Escreva as alturas correspondentes aos intervalos solicitados - ascendentes (asc) ou descendentes (desc) - de acordo com os exemplos a seguir:

1.2.

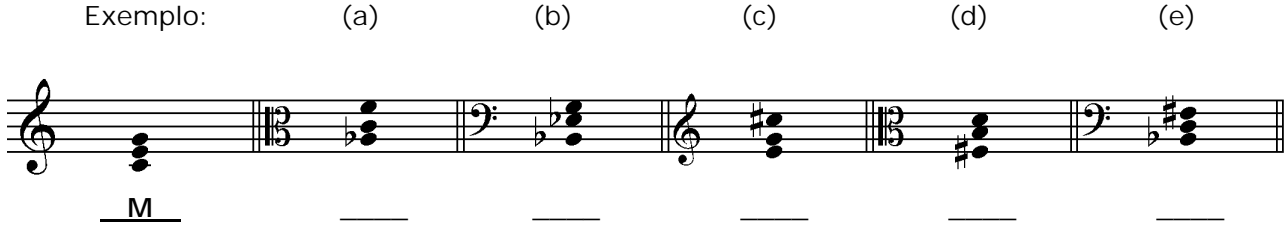

Classifique as tríades de acordo com o exemplo a seguir:

2.1.

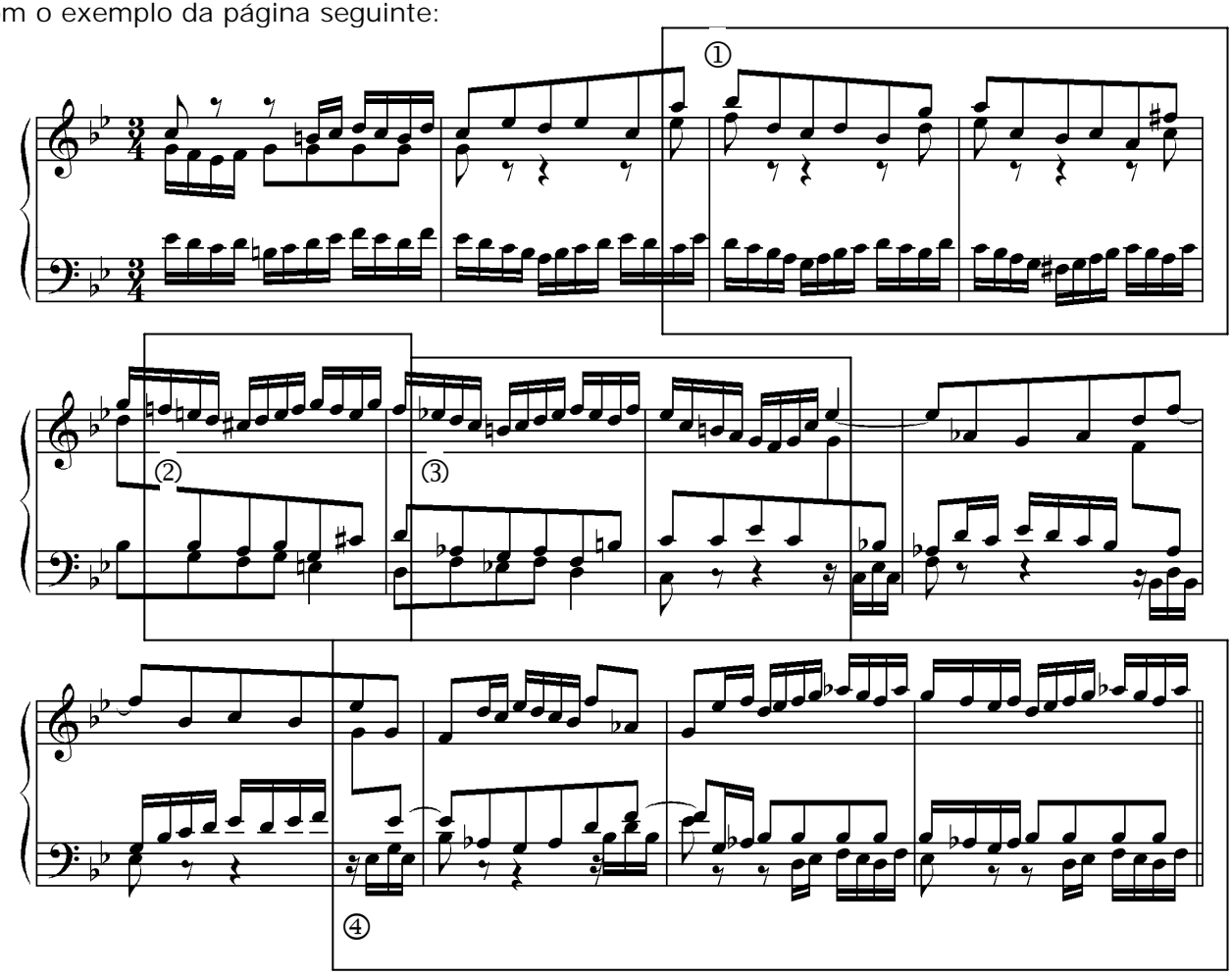

Apresentamos abaixo uma passagem extraída de *O cravo bem temperado I: Fuga XXI*, de Johann Sebastian Bach (compassos 29 a 40). Identifique as escalas - maiores ou menores (natural, harmônica, melódica) - destacadas na partitura e escreva-as nas pautas, de acordo com o exemplo da página seguinte:

Exemplo: Escala Sol menor harmônica

①

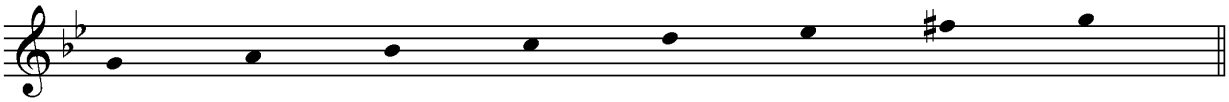

Escala_____

②

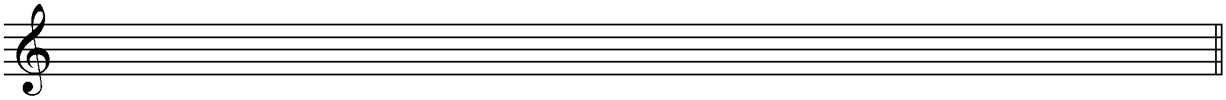

Escala_____

③

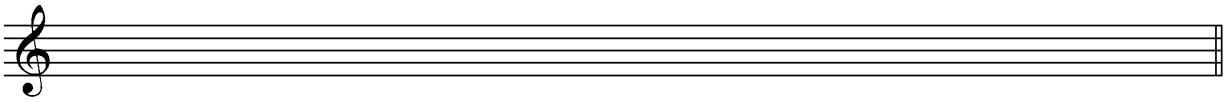

Escala_____

④

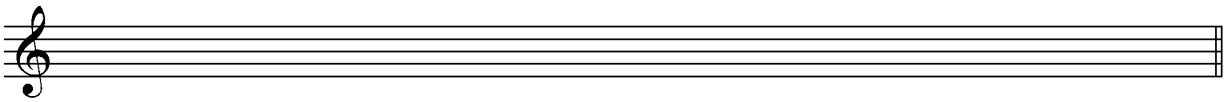

3.1. Discorra sobre alguns dos processos de composição e interpretação envolvidos em uma *Fuga*. (Utilize as linhas abaixo - não use o verso das páginas.)

4.1.

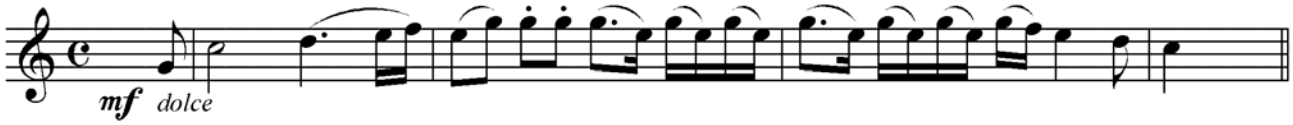

Apresentamos abaixo uma passagem em Dó maior, extraída do *Quarteto de cordas Op. 20 nº2*, de Ludwig van Beethoven (compassos 7 a 10). Transponha a passagem abaixo para as tonalidades requisitadas, depois transcreva apenas sua rítmica de acordo com a nova fórmula de compasso dada:

(a)

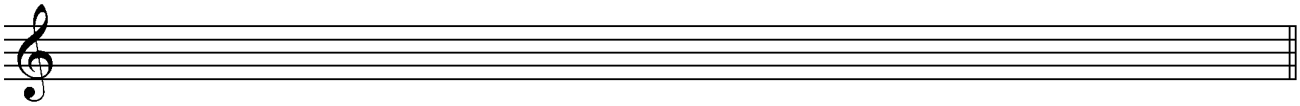

Transponha para Fá maior

(b)

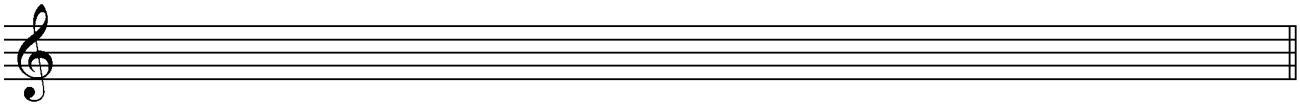

Transponha para Lá maior

(c) Transcreva em $\frac{4}{2}$:

$\frac{4}{2}$ _____ | _____ | _____ | _____ | _____ ||

5 e 6. Tonalidade, forma, progressões harmônicas, cadências e história da música

5.1.

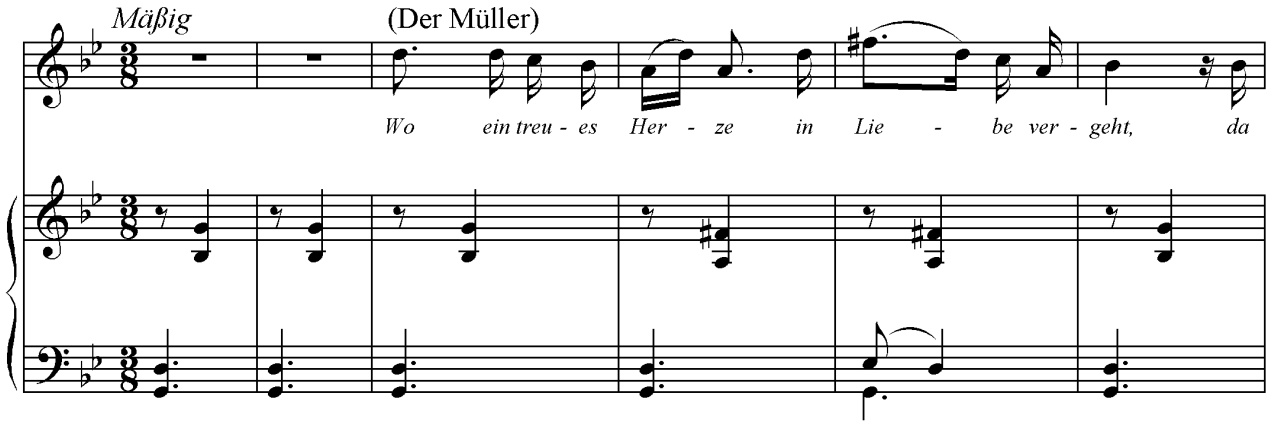

Faça uma análise harmônica do lied D 795 n. 19, *Der Müller und der Bach*, de Franz Schubert (compassos 1 a 28) e classifique as duas cadências. Você pode usar a harmonia tradicional **ou** a harmonia funcional, de acordo com os exemplos a seguir.

Exemplo 1: i

Exemplo 2: t _____

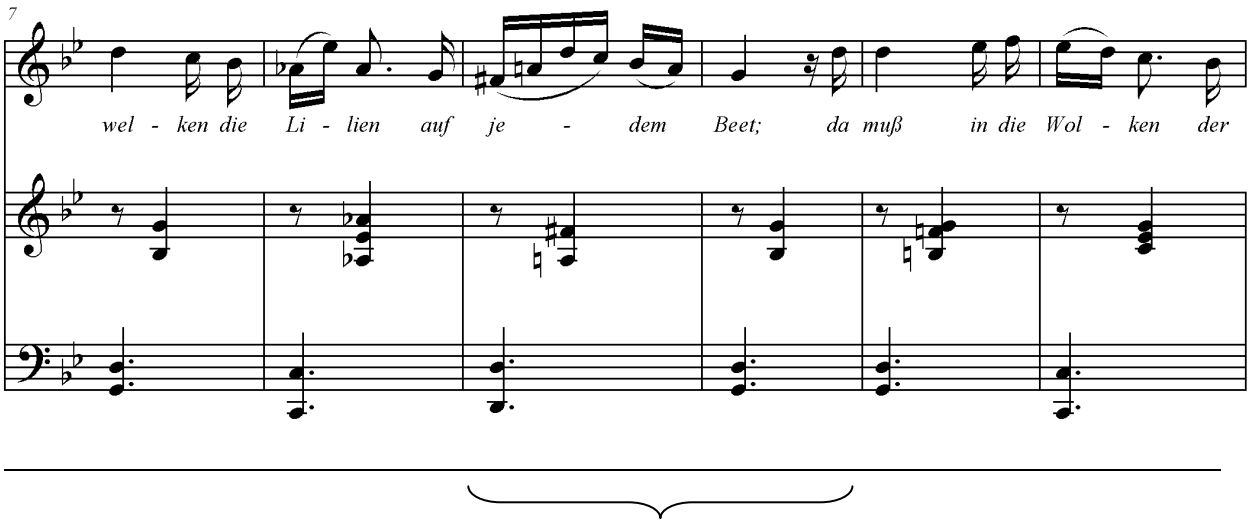

Cadência: _____

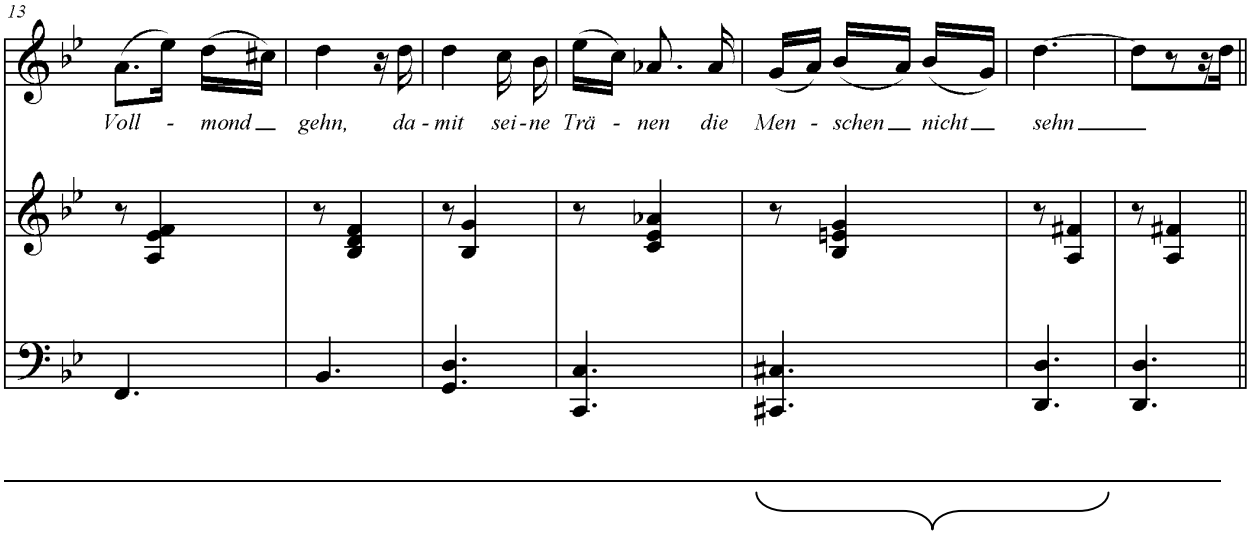

Cadência: _____

6.1. Discorra sobre o período em que viveu Franz Schubert, definindo características estilísticas. (Utilize as linhas abaixo - não use o verso das páginas.)

_____

_____

_____

_____

_____

_____

_____

(continua)

7. Modos

7.1.

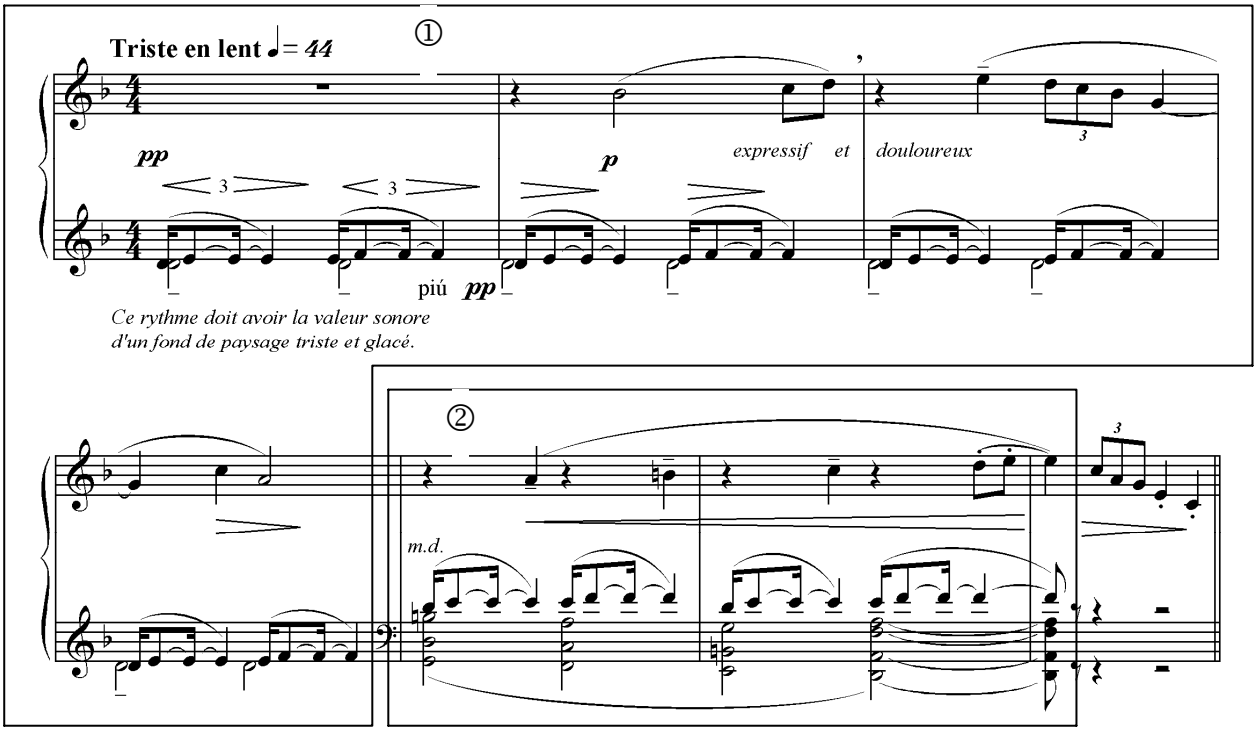

Apresentamos abaixo uma passagem extraída dos *Préludes I: nº 6, Des pas sur la neige*, de Claude Debussy (compassos 1 a 7). Identifique os modos das duas passagens destacadas na partitura e escreva-os nas pautas da página seguinte:

Modo_____

①

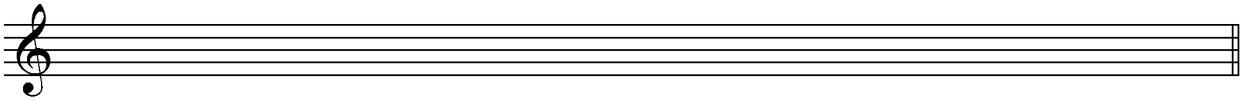

Modo_____

②

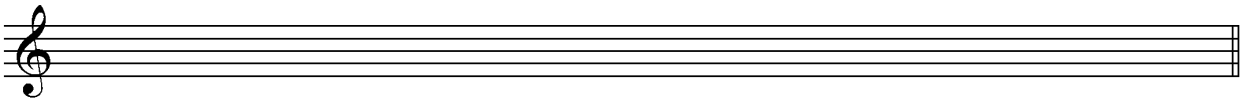

8 e 9. Percepção musical: **Prova:** **A B C**

8.1. Cada ditado será repetido oito vezes, sempre precedido por dois compassos com pulsações metronômicas. Se desejar, utilize como rascunho a página 10.

(a)

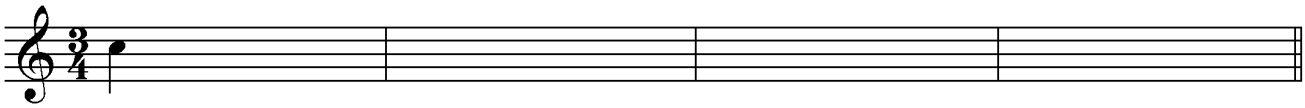

Ditado melódico e rítmico tonal a uma voz

(b)

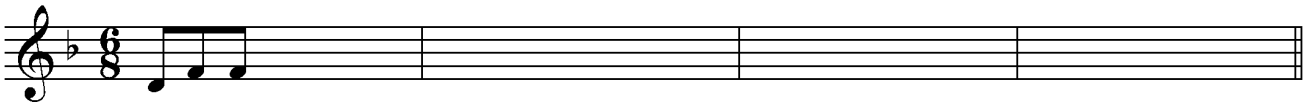

Ditado melódico e rítmico modal a uma voz

9.1.

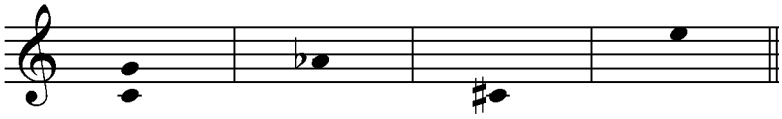

Escreva a altura acima de cada nota dada e classifique o intervalo ouvido. Cada intervalo será repetido cinco vezes.

Exemplo (a) (b) (c)

5J _____ _____ _____

9.2. O exemplo abaixo mostra como foram encadeados os acordes referentes ao I, ao IV e ao V graus – respectivamente, tônica, subdominante e dominante – na tonalidade de Dó maior. Siga o mesmo procedimento e determine as progressões nos itens (a) e (b). Cada progressão será repetida cinco vezes.

Exemplo: I IV V I ou T S D T

(a) _____ _____ _____ _____

(b) _____ _____ _____ _____

10. Questão dissertativa

10.1. Discorra sobre o papel da musicologia histórica e da análise musical no aprendizado das práticas musicais. (Utilize as linhas nas páginas 7 e 8 - não use o verso das páginas. Se desejar, utilize a folha 9 – frente e verso – como rascunho.)

RASCUNHO (NÃO SERÁ CONSIDERADO PARA A CORREÇÃO)

RASCUNHO (NÃO SERÁ CONSIDERADO PARA A CORREÇÃO)

Departamento de Música da ECA-USP - Vestibular 2008
Gabarito da Prova Teórica de Música

1.1.

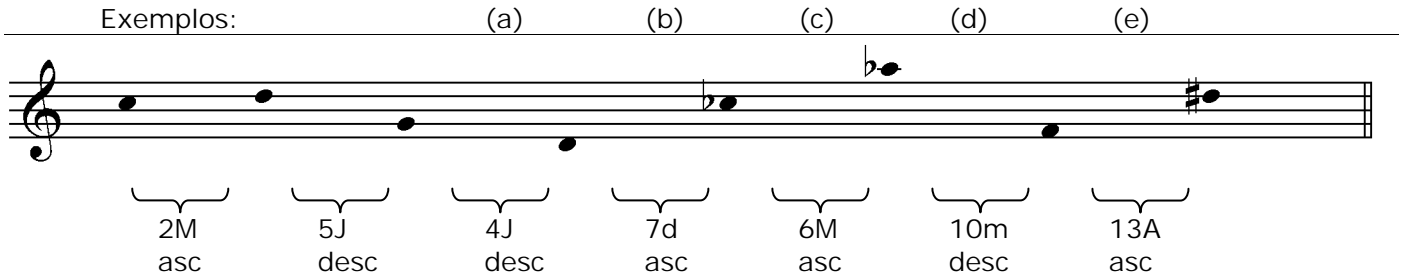

Intervalos:

1.2. Tríades:

(a) m
(b) M
(c) d
(d) m
(e) A

2.1. Escalas: (Considerar válido se todos os acidentes forem ocorrentes.)

Exemplo: Escala Sol menor harmônica

①

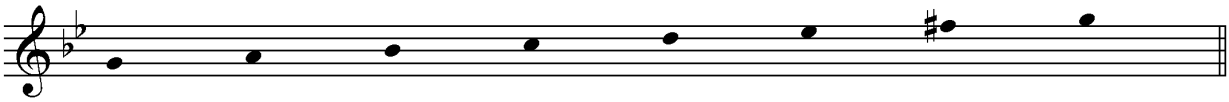

Escala Ré menor harmônica

②

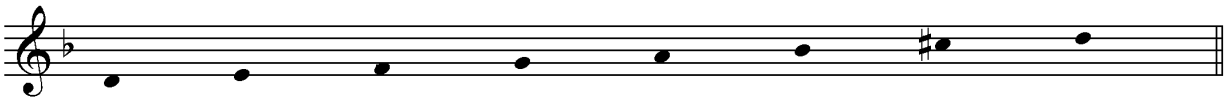

Escala Dó menor harmônica

③

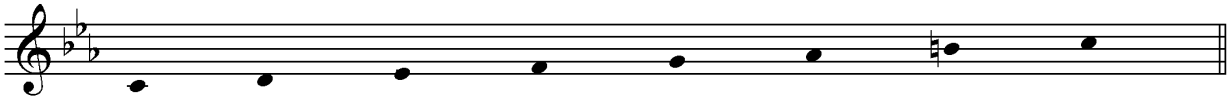

Escala Mi bemol maior

④

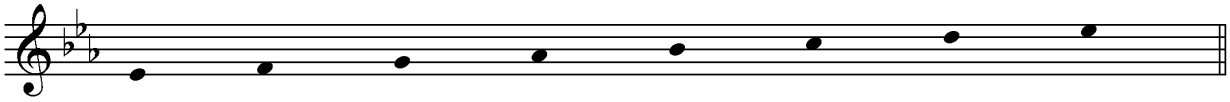

3.1. *Fuga*: Avaliar o conteúdo, a argumentação e o texto do candidato.

4.1. Transposição, transcrição e métrica:

(a)

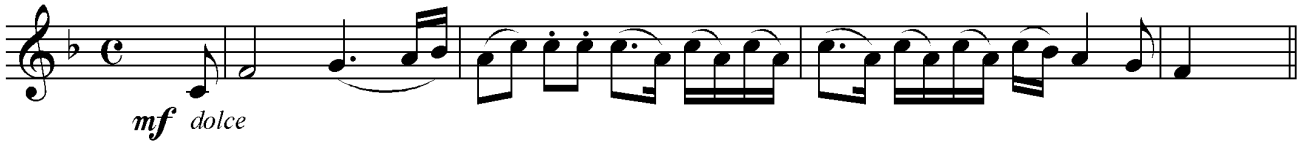

Transposição para Fá maior

(b)

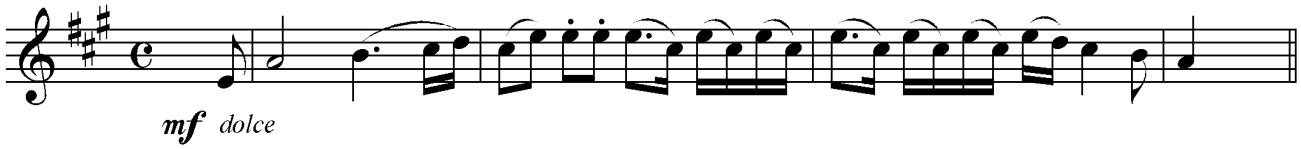

Transposição para Lá maior

(c)

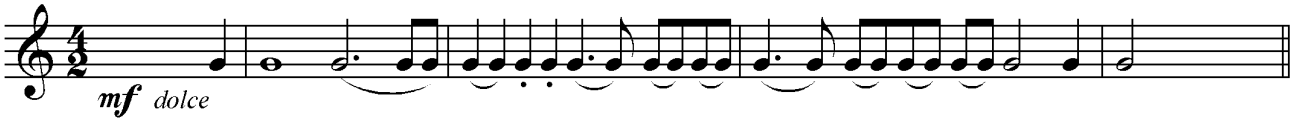

Transcrição em $\frac{4}{2}$

5.1.

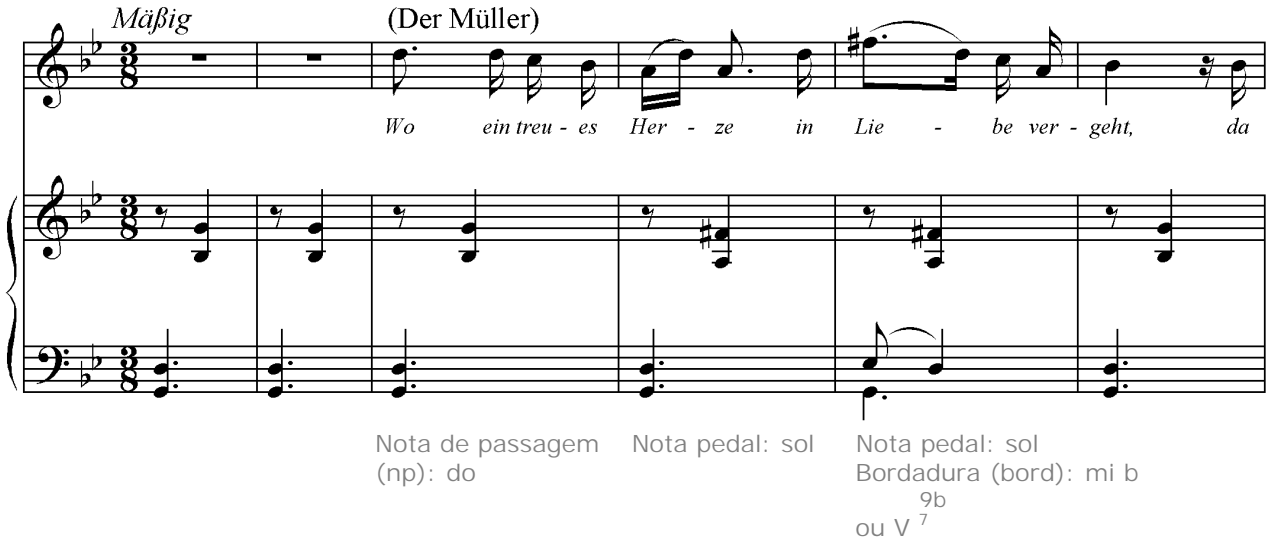

Análise harmônica e classificação das cadências:

Exemplo 1: i V^7 i

Exemplo 2: t D^7 t

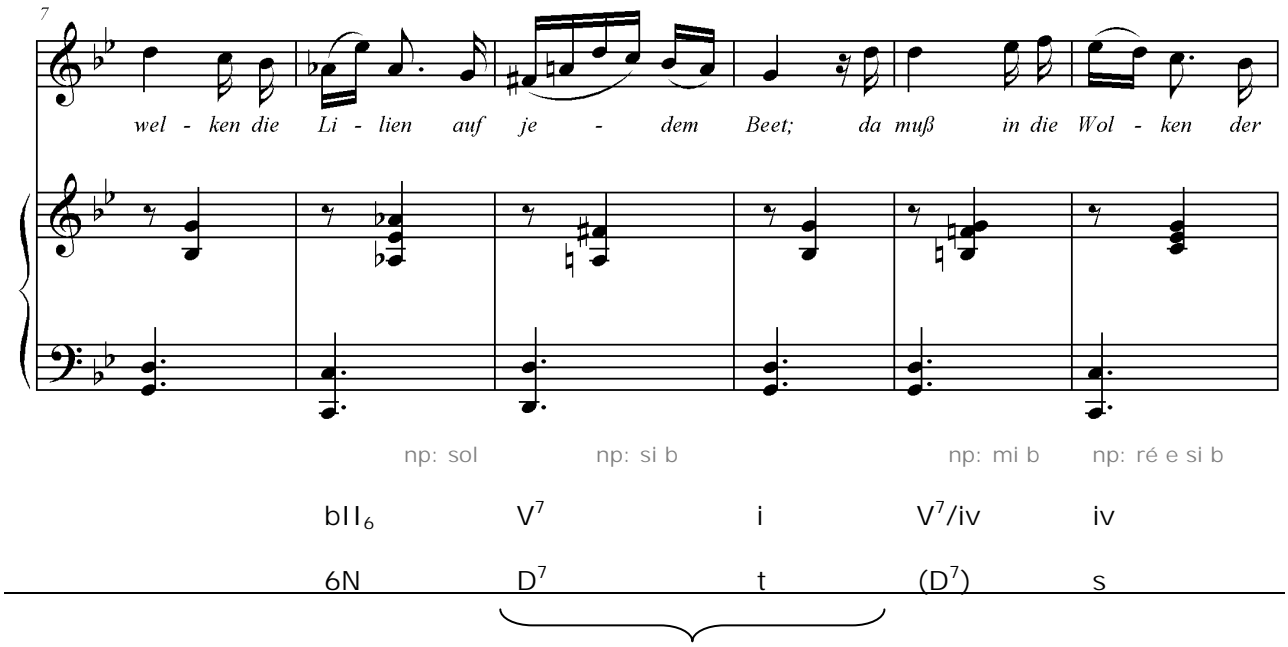

Cadência: Autêntica Perfeita

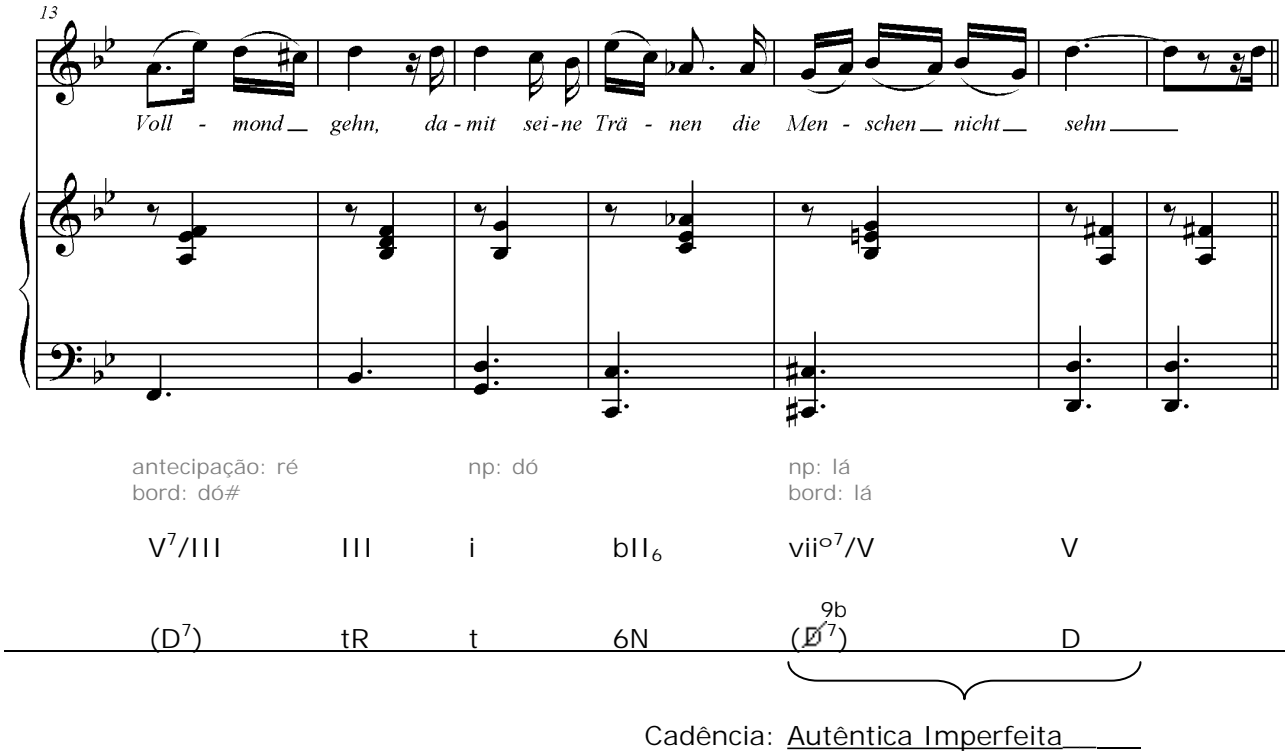

Cadência: Autêntica Imperfeita

6.1. *Lied*: Avaliar o conteúdo, a argumentação e o texto do candidato.

7.1. Modos: (Considerar válido se os acidentes forem ocorrentes.)

Modo Eólio em Ré (ou Aeólio em Ré, Ré Eólio, Ré Aeólio)

①

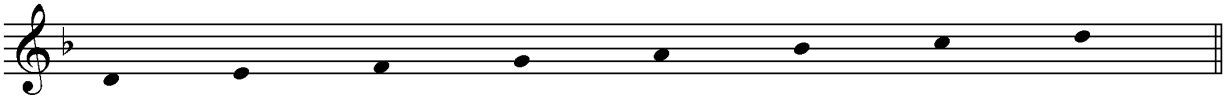

Modo Dórico em Ré (ou Dório em Ré, Ré Dórico, Ré Dório)

②

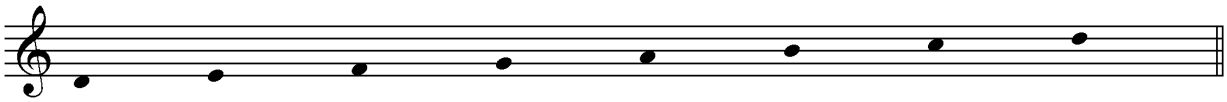

8 e 9. Percepção musical

8.1.

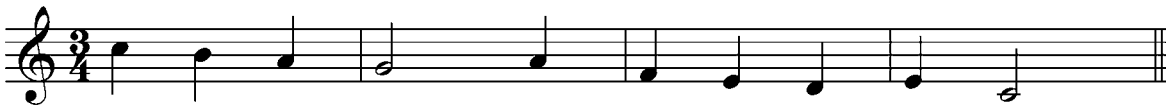

(a) Prova A

8.1.

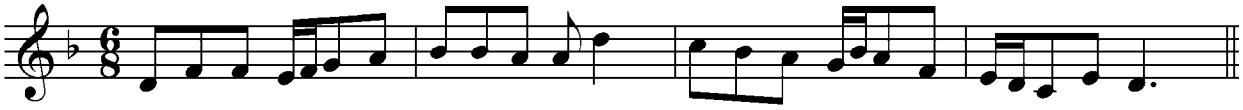

(b) Prova A

9.1.

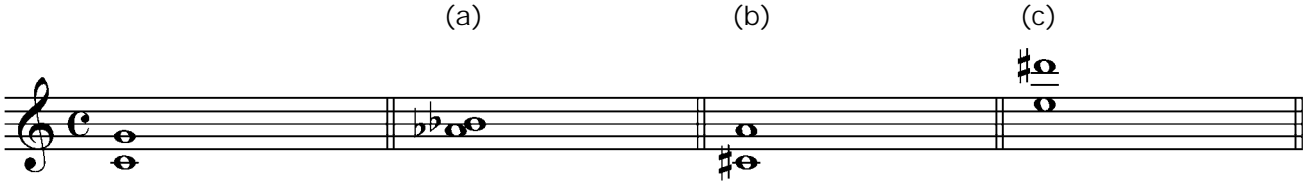

Prova A

2M 6m 7M

9.2. Prova A

(a) I IV I V ou T S T D

(b) V IV V I ou D S D T

8.1.

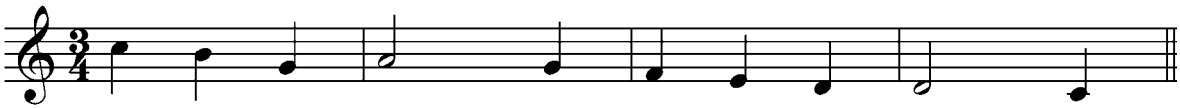

(a) Prova B

8.1.

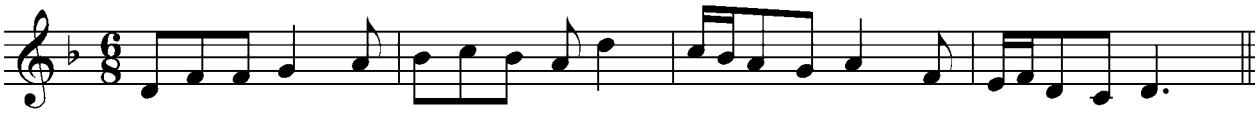

(b) Prova B

9.1.

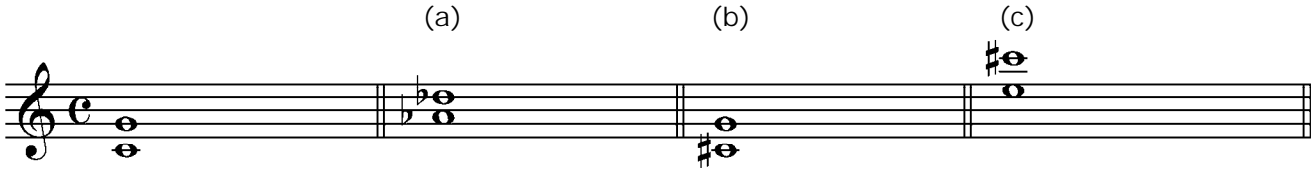

Prova B

4J Tr (ou 5d) 6M

9.2. Prova B

(a)	I	IV	V	IV	ou	T	S	D	S
(b)	V	V	I	I	ou	D	D	T	T

8.1.

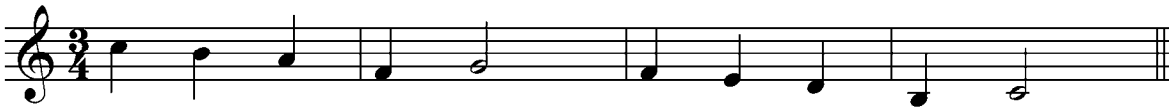

(a) Prova C

8.1.

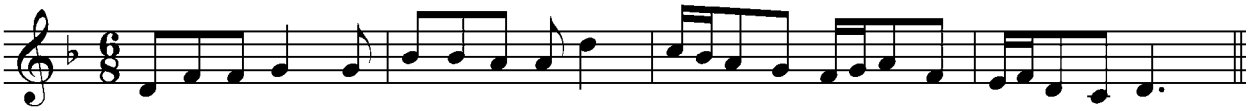

(b) Prova C

9.1.

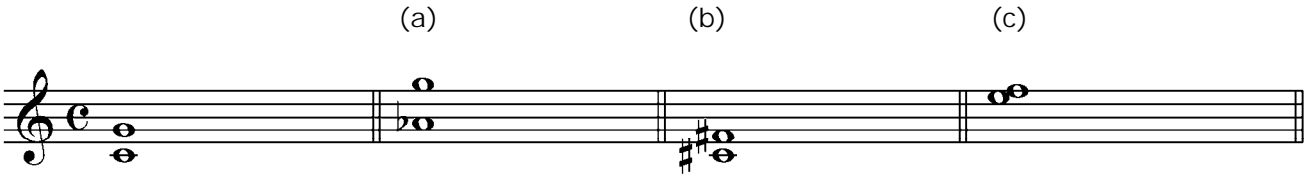

Prova C

7M 4J 2m

9.2. Prova C

(a)	I	I	V	V	ou	T	T	D	D
(b)	IV	IV	V	I	ou	S	S	D	T

10.1. Questão dissertativa: Avaliar o conteúdo, a argumentação e o texto do candidato.