Disciplina: Inteligência Artificial

Professora: Cristiane Neri Nobre

Data de entrega: 02/12

Questão 01

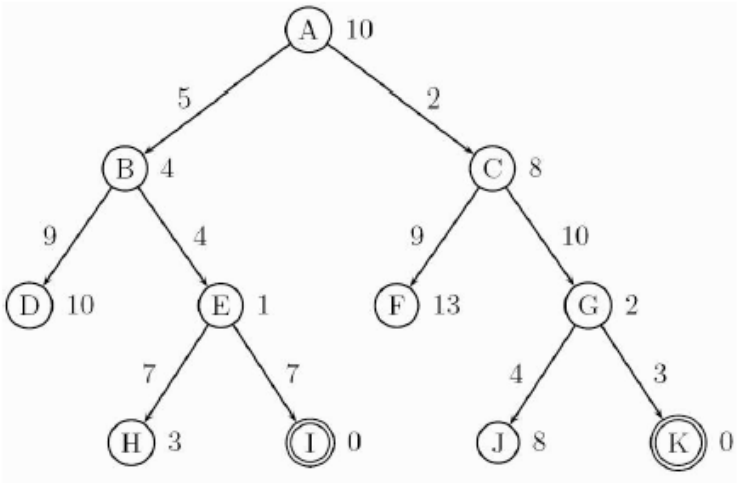

Considere o espaço de busca a seguir. Cada nó é rotulado por uma letra. Cada nó objetivo é representado por um círculo duplo. Existe uma heurística estimada para cada dado nó (indicada por um valor ao lado do nó). Arcos representam os operadores e seus custos associados. Para cada um dos algoritmos a seguir, pede-se:

1) Os **nós visitados** na ordem em que eles são examinados, começando pelo nó A
2) Forneça também a **solução obtida** por cada método
3) Pergunta-se: a **heurística** é admissível? Justifique.

No caso de escolhas equivalentes entre diferentes nodos, prefira o nodo mais próximo da raiz, seguido pelo nodo mais à esquerda na árvore. O algoritmo pára a busca quando encontra o I ou o K. Ou seja, não é necessário encontrar os dois objetivos.

1) Custo uniforme
2) Busca em largura
3) Busca em profundidade
4) Algoritmo de Busca Gulosa
5) Algoritmo A*

Questão 03

Julgue os itens a seguir, relativos a métodos de busca com informação (busca heurística) e sem informação (busca cega), aplicados a problemas em que todas as ações têm o mesmo custo, o grafo de busca tem fator de ramificação finito e as ações não retornam a estados já visitados. Justifique a questão, caso ela seja falsa.

I. A primeira solução encontrada pela estratégia de busca em largura é solução ótima. _____

Justificativa:

II. A busca de custo uniforme minimiza o h(n). _____

Justificativa:

III. As estratégias de busca com informação usam funções heurísticas que, quando bem definidas, permitem melhorar a eficiência da busca. _____

Justificativa:

IV. A estratégia de busca gulosa é eficiente porque expande apenas os nós que estão no caminho da solução. _____

Justificativa:

Questão 04

Para o problema do Puzzle de 8, pede-se:

1. A heurística de Manhattan é admissível? Justifique.
2. Proponha uma outra heurística para este problema. Ela é admissível? Justifique.

Questão 05

Julgue os itens a seguir, relativos a métodos de busca com informação (busca heurística) e sem informação (busca cega), aplicados a problemas em que todas as ações têm o mesmo custo, o grafo de busca tem fator de ramificação finito e as ações não retornam a estados já visitados.

I. A primeira solução encontrada pela estratégia de busca em largura é a solução ótima.
II. A primeira solução encontrada pela estratégia de busca em profundidade é a solução ótima.

III. As estratégias de busca com informação usam funções heurísticas que, quando bem definidas, permitem melhorar a eficiência da busca.

IV. A estratégia de busca gulosa é eficiente porque expande apenas os nós que estão no caminho da solução.

Estão certos apenas os itens

a) I e II.
b) I e III.
c) I e IV.
d) II e IV.
e) III e IV.

Questão 06

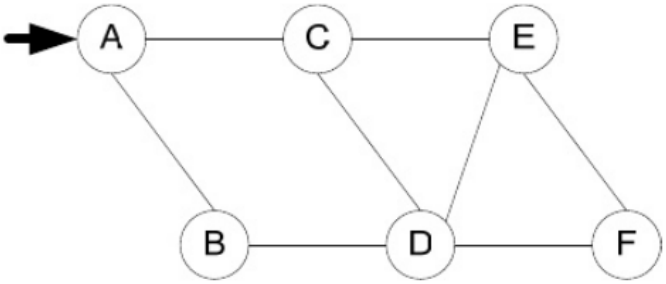

Considere o algoritmo de busca em largura em grafos. Dado o grafo a seguir e o vértice A como ponto de partida, a ordem em que os vértices são descobertos é dada por:

A) A B C D E F
B) A B D C E F
C) A C D B F E
D) A B C E D F
E) A B D F E C

Questão 07

Analise as seguintes as seguintes afirmativas:

I. A estratégia de busca em largura encontra a solução ótima quando todos os operadores de mudança de estado têm o mesmo custo.

II. A estratégia de busca em profundidade sempre expande um menor número de nós que a estratégia de busca em largura, quando aplicadas ao mesmo problema.

III. A estratégia de busca heurística encontra sempre a solução de menor custo.

IV. A estratégia de busca heurística expande um número de nós em geral menor que o algoritmo de busca em largura, mas não garante encontrar a solução ótima.

V. O algoritmo de busca heurística que utiliza uma função heurística admissível encontra a solução ótima.

A esse respeito, pode-se concluir que

(a) apenas a afirmativa V é correta.

(b) todas as afirmativas são corretas.

(c) todas as afirmativas são falsas.

(d) apenas as afirmativas II e V são corretas.

(e) apenas as afirmativas I, IV e V são corretas.

Questão 08 - POSCOMP 2007

[**TE**] Considerando que $h(n)$ é o custo estimado do nó n até o objetivo, em relação à busca informada, pode-se afirmar que

(a) a busca *gulosa* minimiza $h(n)$.

(b) a busca A^* minimiza $h(n)$.

(c) a busca de custo uniforme minimiza $h(n)$.

(d) a busca *gulosa* minimiza $h(n)$ somente se a heurística for admissível.

(e) a busca A^* minimiza $h(n)$ somente se a heurística for admissível.

Questão 09 - POSCOMP 2005

Considere $h(x)$ como uma função heurística que define a distância de x até a meta; considere ainda $h^r(x)$ como a distância real de x até a meta. $h(x)$ é dita admissível se e somente se:

(a) $\exists n \; h(n) \leq h^r(n)$.

(b) $\forall n \; h(n) \leq h^r(n)$.

(c) $\forall n \; h(n) > h^r(n)$.

(d) $\exists n \; h(n) > h^r(n)$.

(e) $\exists n \; h(n) < h^r(n)$.

Questão 10

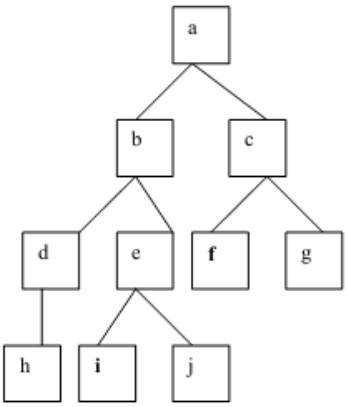

59. Seja a árvore binária abaixo a representação de um espaço de estados para um problema p, em que o estado inicial é a, e i e f são estados finais.

Um algoritmo de busca em largura-primeiro forneceria a seguinte seqüência de estados como primeira alternativa a um caminho-solução para o problema p:

a) a b d h e i

b) a b c d e f

c) a b e i

d) a c f

e) a b d e f

Questão 11

Suponha um algoritmo de busca pelo melhor primeiro (best-first ou busca gulosa) em que a função objetivo é f(n) = (2 – w).g(n) + w.h(n). Que tipo de busca ele realiza quando w = 0? Quando w = 1? E quando w = 2?

Questão 12

Para cada uma das frases abaixo, verifique se a afirmação é **verdadeira** ou **falsa**. **Justifique**.

a) A busca em largura sempre encontra a solução ótima

b) A estratégia de busca heurística sempre encontra a solução de menor custo

c) A busca de custo uniforme minimiza do g(n)

Questão 13

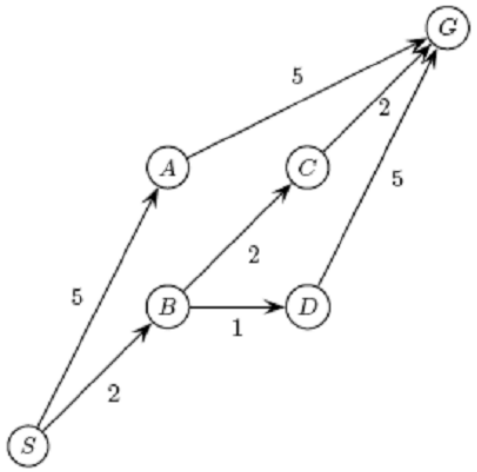

Considere o espaço de busca abaixo, onde S é o estado inicial e G é o único estado que satisfaz o teste de objetivo. Os rótulos nas arestas indicam o custo de percorrê-las e a tabela ao lado mostra o valor de

três heurísticas h1, h2 e h3 para cada estado.

Node	h_0	h_1	h_2
S	0	5	6
A	0	3	5
B	0	4	2
C	0	2	5
D	0	5	3
G	0	0	0

1) Em relação à busca A*, pede-se:
   a) Quais são os nós expandidos pela busca A* usando cada uma das heurísticas (h1, h2 e h3)?
   b) Qual é a solução (caminho) encontrado por cada uma delas?
   c) Quais das heurísticas são admissíveis? Justifique sua resposta.

2) Em relação à busca gulosa, pede-se:
   a) Qual são os nós expandidos?
   b) Qual é a solução (caminho) encontrado?

3) Em relação à busca em profundidade, pede-se:
   c) Qual são os nós expandidos?
   d) Qual é a solução (caminho) encontrado?

4) Em relação à busca em largura, pede-se:
   e) Qual são os nós expandidos?
   f) Qual é a solução (caminho) encontrado?

Questão 14

Considere um jogo do tipo 8-puzzle, cujo objetivo é conduzir o tabuleiro esquematizado na figura abaixo para o seguinte estado final.

1	2	3
8		4
7	6	5

Considere, ainda, que, em determinado instante do jogo, se tenha o estado E0 a seguir.

3	4	6
5	8	
2	1	7

Pelas regras desse jogo, sabe-se que os próximos estados possíveis são os estados E1, E2 e E3 mostrados abaixo.

3	4	6
5		8
2	1	7

E1

3	4	6
5	8	7
2	1	

E2

3	4	
5	8	6
2	1	7

E3

Considere uma função heurística **h** embasada na soma das distâncias das peças em relação ao estado final desejado, em que a distância **d** a que uma peça **p** está da posição final é dada pela soma do número de linhas com o número de colunas que a separam da posição final desejada.

Por exemplo, em E1, **d(1) = 2 + 1 = 3**. A partir dessas informações analise as asserções a seguir.

Utilizando-se um algoritmo de busca gulosa pela melhor escolha que utiliza a função h, o próximo estado no desenvolvimento do jogo a partir do estado E0 tem de ser E3

porque,

dos três estados E1, E2 e E3 possíveis, o est ado com menor soma das distâncias entre a posição atual das peças e a posição final é o estado E3.

Assinale a opção correta a respeito dessas asserções.

a) As duas asserções são proposições verdadeiras, e a segunda é uma justificativa correta da primeira.
b) As duas asserções são proposições verdadeiras, e a segunda não é uma justificativa correta da primeira.
c) A primeira asserção é uma proposição verdadeira, e a segunda é uma proposição falsa.
d) A primeira asserção é uma proposição falsa, e a segunda é uma proposição verdadeira.
e) As duas asserções são proposições falsas.

Questão 15

Considere um espaço de estados onde o estado inicial é o número 1 e a função sucessor para o estado n retorna dois estados, com os números 2n e 2n+1.

a. Desenhe a porção do espaço de estados correspondente aos estados 1 a 15.

b. Suponha que o estado objetivo seja 11. Liste a ordem em que os nós serão visitados no caso da busca em extensão, da busca em profundidade limitada com limite 3 e da busca por aprofundamento iterativo.

Questão 16

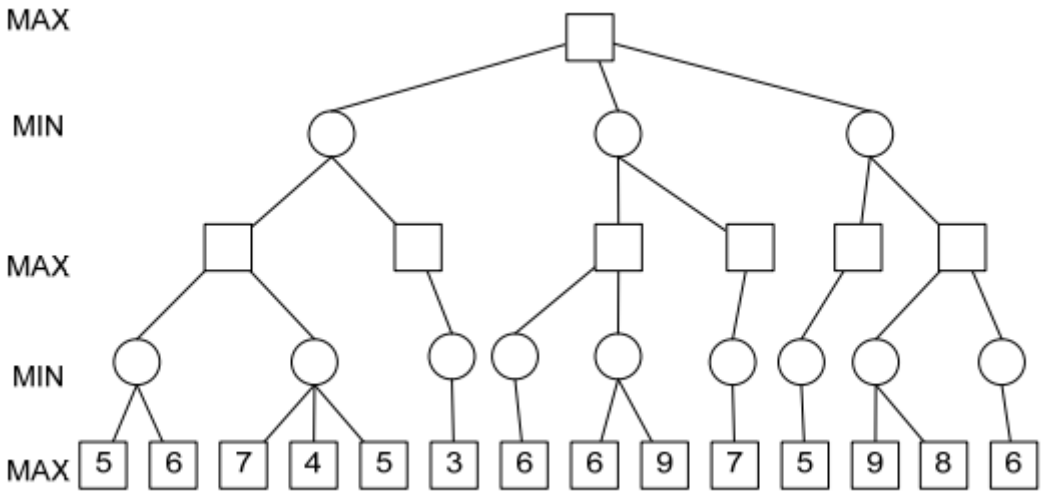

Considere a árvore minimax abaixo, representando um jogo onde queremos maximizar o valor da função de avaliação estática:

Qual quantidade de nós que **não** deverão ser visitados em uma busca da melhor jogada se a estratégia de poda alfa-beta for utilizada?

Questão 17

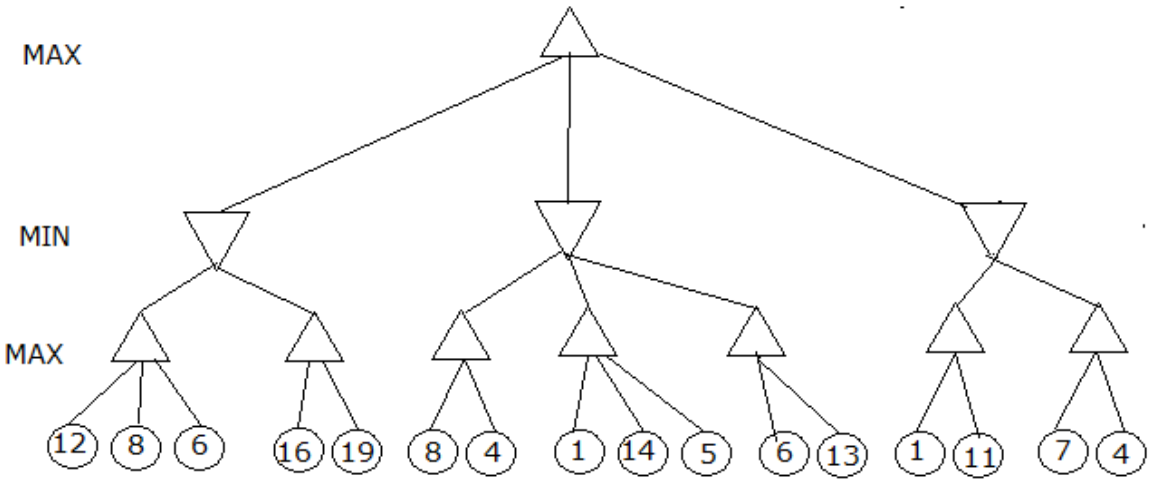

Levando em conta as podas alfa-beta na árvore Mini-Max abaixo, mostre a quantidade de nós que não serão visitados.

MAX
MIN
MAX
12
8
6
16
19
8
4
1
14
5
6
13
1
11
7
4