الجمهورية الجزائرية الديمقراطية الشعبية

وزارة التربية الوطنية — الديوان الوطني للامتحانات والمسابقات

امتحان شهادة بكالوريا التعليم الثانوي دورة جوان 2008

الشعبة : التسيير والاقتصاد

اختبار في مادة : التاريخ والجغرافيا — المدة : 03 ساعات ونصف

على المترشح أن يختار أحد الموضوعين التاليين:

الموضوع الأول : (20 نقطة)

التاريـــــخ

الجزء الأول : (06 نقاط)

"...جاء الجنرال ديغول إلى الجزائر، وذهب إلى قسنطينة وأعلن برنامجا متحـــررا، وإن كـــان لا يختلف كثيرا عن برنامج فيوليت... وأردف ذلك بحركة اعتقالات سوّى فيها بـــين رجـــال اليمـــين ورجال اليسار، فزجّ بفرحات عباس في السجن وألقى القبض على مصالي الحـــاج وأرســـله إلـــى الصحراء ثم الكونغو، ولم تكن هذه المعاملة تتفق في كثير أو قليل مع خطابه في قسنطينة..."

جلال يحي/ العالم العربي الحديث والمعاصر ج 2 ص 691

المطلوب:

1- عرف بالشخصيات التالية : فرحات عباس، مصالي الحاج.

2- اشرح ما تحته خط في الفقرة.

الجزء الثاني : (04 نقاط)

أسفر لقاء مالطا ديسمبر 1989 بين ميخائيل غورباتشوف وجورج بوش على اتفاق مبدئي ينص على إنهاء الحرب الباردة بين المعسكرين .

المطلوب:

انطلاقا من الفكرة واعتمادا على ما درست أكتب مقالا تاريخيا تجيب فيه عن :

1- أهداف هذا الاتفاق .

2- انعكاساته على العلاقات الدولية .

الجغرافيا

الجزء الأول : (06 نقاط)

"... إن التباين القائم بين الدول المتخلفة والدول الصناعية يشكل عرقلة جديدة دون تأكيد السلم، وأن تكوين الكتل الاقتصادية بدلا من تسهيل التعاون بين الأمم يؤدي إلى تسلط الدول الكبرى على البلدان الصغيرة ."

ميثاق الجزائر 1964 ص44 .

المطلوب:

1- أشرح ما تحته خط في الفقرة .
2- على خريطة العالم المرفقة لوّن الدول المشكّلة للتكتلات الاقتصادية التالية :
- الاتحاد الأوربي
- منظمة الأوبيب.

الجزء الثاني : (04 نقاط)

إليك جدولا يمثل نسبة مساهمة بعض الدول في التجارة الدولية .

الدولة	نسبة المساهمة في التجارة الدولية	نسبة مساهمة المواد الأولية في الصادرات
الولايات ا لمتحدة الأمريكية	%13.45	% 16
اليابان	% 5.67	% 3
فرنسا	% 4.48	% 17
كوريا الجنوبية	% 2.47	% 7
مصر	% 0.13	% 63
مالي	% 0.01	% 59

تقرير التنمية البشرية / برنامج الأمم المتحدة الإنمائي 2005

المطلوب:

انطلاقا من الجدول واعتمادا على ما درست اكتب مقالا جغرافيا تجيب فيه عن:
1- التباين في نسبة المساهمة في التجارة الدولية بين الدول الواردة في الجدول مع التعليل .
2- التباين في نسبة المساهمة في صادرات المواد الأولية مع التعليل .

الموضوع الثاني : (20 نقطة)

التاريـــــخ

الجزء الأول : (06 نقاط)

" بدأت غيوم الحرب الباردة تتبدد تدريجيا منذ مجئ غورباتشوف إلى السلطة بسياسة البريسترويكا واقتراحاته الجديدة والجدية لتخفيض التسلح النووي والقوات التقليدية في أوروبا، وسكوته عما يجري فيها من تحولات خاصة في بولونيا، وأسفرت لقاءاته مع ريغن في جنيف 1985، وريكيافيك 1986 وواشنطن 1987 وموسكو 1988 ثم مع جورج بوش في مالطا 1989 عن زوال الكثير من مظاهر الحرب الباردة بتهدئة الصراعات الإقليمية كما في أفغانستان ونيكاراغوا .....وتوقيع اتفاقيات تعاون اقتصادي وعلمي ..."

المطلوب:

1 ـ عرف كلا من الشخصيتين: غورباتشوف، ريغن .

2 ـ عرف مفهوم الحرب الباردة.

3 ـ عين على خريطة العالم المرفقة : واشنطن، موسكو، مالطا.

الجزء الثاني : (04 نقاط)

بعد هزيمة القوات الفرنسية في معركة " ديان بيان فو" قررت فرنسا إنهاء وجودها في الهند الصينية لإخماد ثورة نوفمبر 1954 في الجزائر.

المطلوب:

اعتمادا على الفكرة وعلى ما درست حرر مقالا تاريخيا تبين فيه :

1 ـ عوامل انتصار الحركة التحررية في الهند الصينية ضد الاستعمار الفرنسي.

2 ـ الظروف الخارجية لقيام الثورة التحريرية في الجزائر عام 1954 .

الجغرافيـــا

الجزء الأول : (06 نقاط)

"... لا يمكن وضع استراتيجية سليمة للتنمية في عالم الجنوب دون الفهم الموضوعي لأسباب التخلف وكيفية نشأته ، وقد ظهرت عدة نظريات تحاول تفسير نشأة التخلف في العالم الثالث بظهور الرأسمالية الأوربية وما صاحبها من استعمار لهذا العالم ونهب ثرواته ..."

رابح لونيس / البديل الحضاري .

المطلوب :

1- اشرح ما تحته خط في النص .

2- على خريطة العالم المرفقة لون دول العالم المتخلف .

الجزء الثاني (04 نقاط)

"... إن دول شرقي آسيا تواصل النمو بوتيرة مذهلة ، كما أن التكامل الاقتصادي يواصل ازدياده، ففي عام 1980 وصلت حصة شرقي آسيا من الناتج المحلي الإجمالي 17 % وفي عام 2005 ارتفع الرقم إلى 19% نظرا للنمو الاقتصادي القوي لشرقي آسيا ..."

دليل المستثمرات العالمي / اليابان قبلة المستثمرين

المطلوب :

انطلاقا من الفقرة واعتمادا على ما درست.اكتب مقالا جغرافيا تجيب فيه عن:

1- إمكانات التكامل الاقتصادي بين دول المنطقة .

2- انعكاسات التكامل على التنمية الاقتصادية لدول المنطقة .

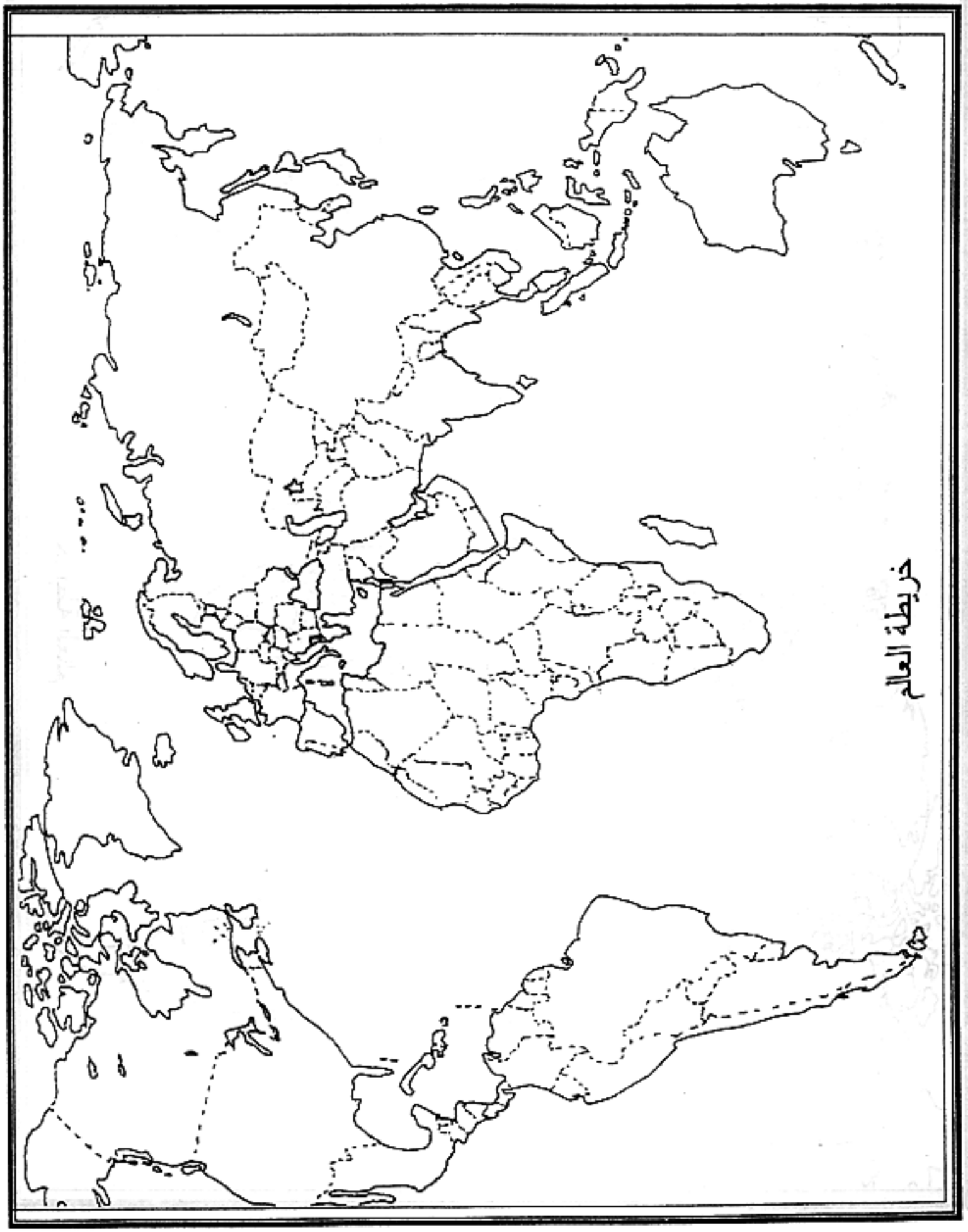

ينجز العمل المطلوب على الخريطة وتعاد مع أوراق الإجابة

المرفقـــات :

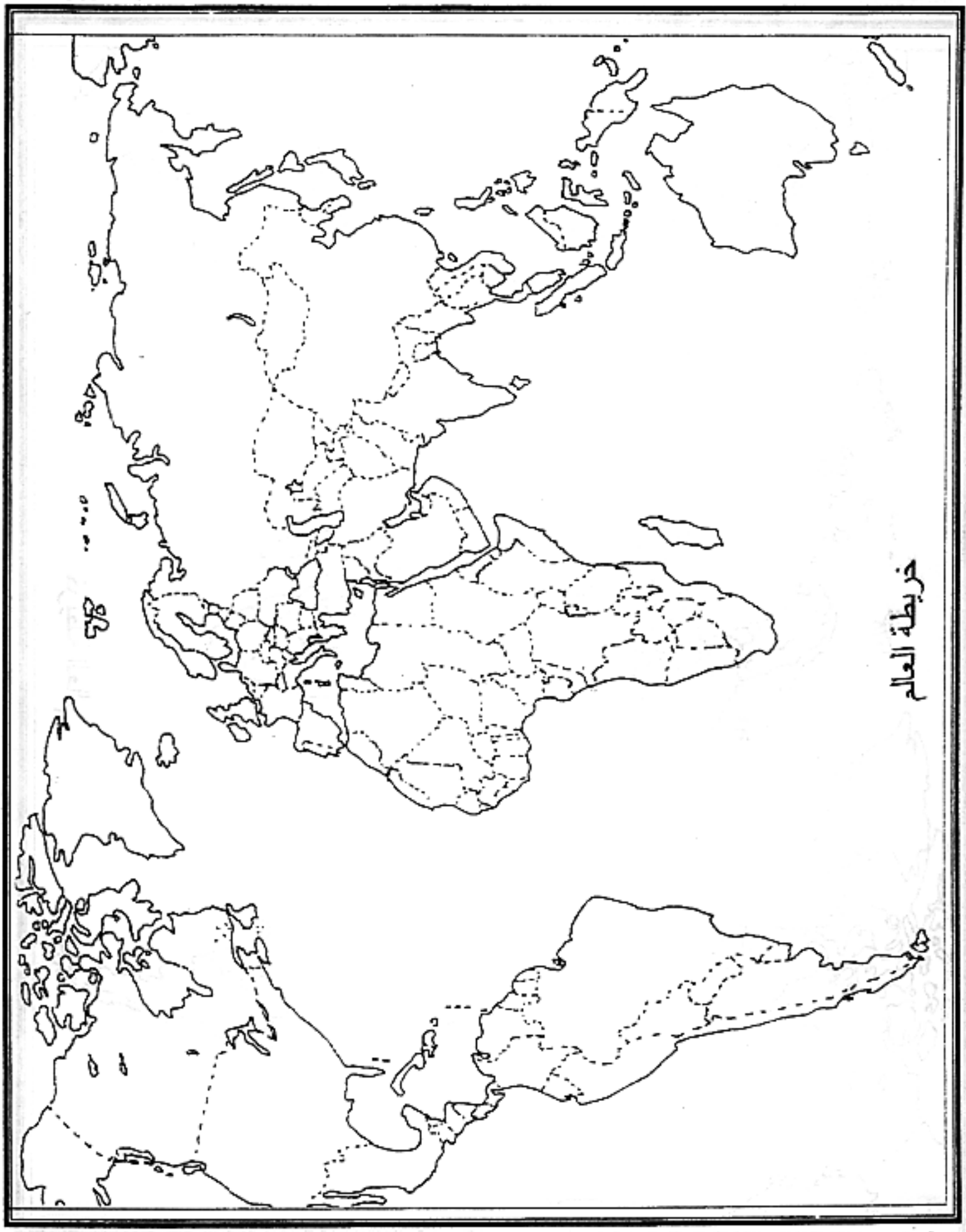

ينجز العمل المطلوب على الخريطة وتعاد مع أوراق الإجابة

الإجابة النموذجية لموضوع امتحان :البكالوريا. **دورة:**جوان 2008
اختبار مادة: .التاريخ والجغرافيا **الشعبة/**.تسيير واقتصاد . **المدة:** 03 ساعات ونصف

الإجابة النموذجية وسلم التنقيط

محاور الموضوع	عناصر الإجابة	العلامة مجزأة	العلامة المجموع
	الموضوع الأول الجزء الأول : (06 نقاط) 1- التعريف بالشخصيات : - **فرحات عباس** : سياسي جزائري (جماعة النخبة)، نشاطه السياسي (1927-1962)، نادى بسياسة الإدماج ثم بالجمهورية الجزائرية المرتبطة بفرنسا، انظم للثورة في سنة 1956 – أول رئيس للحكومة الجزائرية المؤقتة. - **مصالي الحاج** : سياسي جزائري أول من نادى بالاستقلال التام لجزائر من خلال نجم شمال إفريقيا- حزب الشعب الجزائري، حركة انتصار للحريات الديمقراطية. من أكثر السياسيين تعرضا للسجن والنفي والإقامة الجبرية. 2- شرح ما تحته خط : - برنامجا متحررا : برنامج الإصلاح الذي أعلن عنه ديغول بقسنطينة 1943 وجسد في قرار 7 مارس 1944. - برنامج فيوليت : برنامج إصلاحي ينسب إلى موريس فيوليت في عهد حكومة الجبهة الشعبية الفرنسية وقد قوبل بالرفض. - اعتقالات : تلك الأساليب الفرنسية المتمثلة في السجن، الإقامة الجبرية – النفي... - رجال اليمين : هم جماعة النخبة الذين طالبوا بالإصلاحات في ظل الشرعية الفرنسية. - رجال اليسار : التيار الاستقلالي (حزب الشعب الجزائري) المطالب والمتمسك بالاستقلال.	0.5 0.5 1 1 1 1 1	06
المقدمة :	الجزء الثاني : (04 نقاط) - علاقة مالطا بنهاية الحرب الباردة أو - التعريف بلقاء مالطا 1- أهداف الاتفاق : - تجنب قيام حرب نووية. - إنهاء صراع الحرب الباردة	0.5 0.5 0.5	

109

محاور الموضوع	عناصر الإجابة	العلامة مجزأة	العلامة المجموع
	2- انعكاساته على العلاقات الدولية : - قيام الوحدة الألمانية - حل المنظمات الاقتصادية والعسكرية للاتحاد السوفياتي (الكوميكون – حلف وارسو) - انهيار المعسكر الشيوعي , - انفراد المعسكر الغربي بزعامة الو.م.أ بقيادة العالم.	0.5 0.5 0.5 0.5	04
الخاتمة :	الدبلوماسية الرأسمالية أطاحت بالاشتراكية واستراتيجيتها.	0.5	
	الجغرافيا : الجزء الأول : (06 نقاط) 1- شرح المفاهيم : - الدول المتخلفة : هي مجموع دول إفريقيا، آسيا ، أمريكا اللاتينية التي خضعت للاستعمار المباشر وغير المباشر واستقلت حديثا، تعرف بدول العالم الثالث – الدول النامية – الدول السائرة في طريق النمو – دول عالم الجنوب، تتميز بعدم مواكبة التطور الحاصل في عالم الشمال. - الدول الصناعية : الدول المتقدمة اقتصاديا وتكنولوجيا، والقطاع الصناعي يغلب على اقتصادها وفي مقدمتها مجموعة الثمانية. - الكتل الاقتصادية : هي التجمعات ذات الطابع الاقتصادي، القارية، الجهوية، الإقليمية والعالمية، هدفها التعاون وتقوية الروابط فيما بينها بانتهاج السياسات الموحدة. - التعاون : مبدأ هام في بناء العلاقات الدولية تنص عليه المواثيق والمعاهدات الأممية والأعراف غايته نبذ الصراع والخلاف والاستغلال وتحقيق التآزر والتضامن بين الشعوب والدول. 2- تلوين الدول المشكلة لـ : - الاتحاد الأوربي - منظمة الأوبيب. ○ العنوان ○ التوقيع ○ المفتاح	1 1 1 1 0.25 0.75×2 0.25	06
المقدمة :	الجزء الثاني : (04 نقاط) وثيقة جغرافية تتضمن نسبة مساهمة بعض الدول من العالمين المتقدم والمتخلف في مجال التجارة الدولية لسنة 2005. 1- التباين في نسبة المساهمة في التجارة الدولية بين المجموعتين : - مجموعة الدول المتقدمة (الو.م.أ ، اليابان، فرنسا، كوريا ج) نسبة 26,07 % تقودهم الو.م.أ بنسبة 13,45 % . مجموعة الدول المتخلفة (مصر، مالي) بنسبة 0,14 % ويعود هذا التباين إلى ○ سيطرة العالم المتقدم على السوق التجارية العالمية. ○ حاجيات العالم المتخلف للموارد الضرورية الزراعية والصناعية.	0.5 0.25 0.25 0.25 0.25 0.25	

تابع الإجابة

محاور الموضوع	عناصر الإجابة	العلامة مجزأة	العلامة المجموع
	○ الاعتماد الكلي لأسواق عالم الجنوب على منتوجات عالم الشمال للأسباب التاريخية.	0.25	
	2- التباين في نسبة صادرات المواد الأولية :		
	- مجموعة الدول المتقدمة (الو.م.أ ، اليابان، فرنسا) مساهمة المواد الأولية في صادرات كل دولة ضعيفة تمثلها فرنسا بنسبة 17 % من مجموع صادراتها وأدناها اليابان بنسبة 03 % من مجموع صادراته.	0.25	
	- مجموعة الدول المتخلفة (مصر، مالي) تمثل بنسبة عالية في صادرات مواردها الأولية مصر 63 % ، مالي 59 % ويعود ذلك إلى :	0.25	04
	* العالم المتقدم:		
	- فقير من حيث الموارد الأولية هذا من جهة وللحفاظ على موارده الأولية كاحتياطي أو استغلال محلي من جهة ثانية.	0.25	
	* العالم المتخلف :		
	- يمثل نسبة عالية من مجموع صادراته كمادة خام نظرا لضعف الامكانات وعدم وجود صناعات تحويلية وارتباط المواد الأولية بالرأسمال والشركات الأجنبية.	01	
الخاتمة :	اختلاف في المواد المصدرة والمستوردة بين عالم الشمال والجنوب يعكس واقعا اقتصاديا غير متكافئ وتبعية عالم الجنوب للشمال المصنع.	0.5	

تابع الإجابة

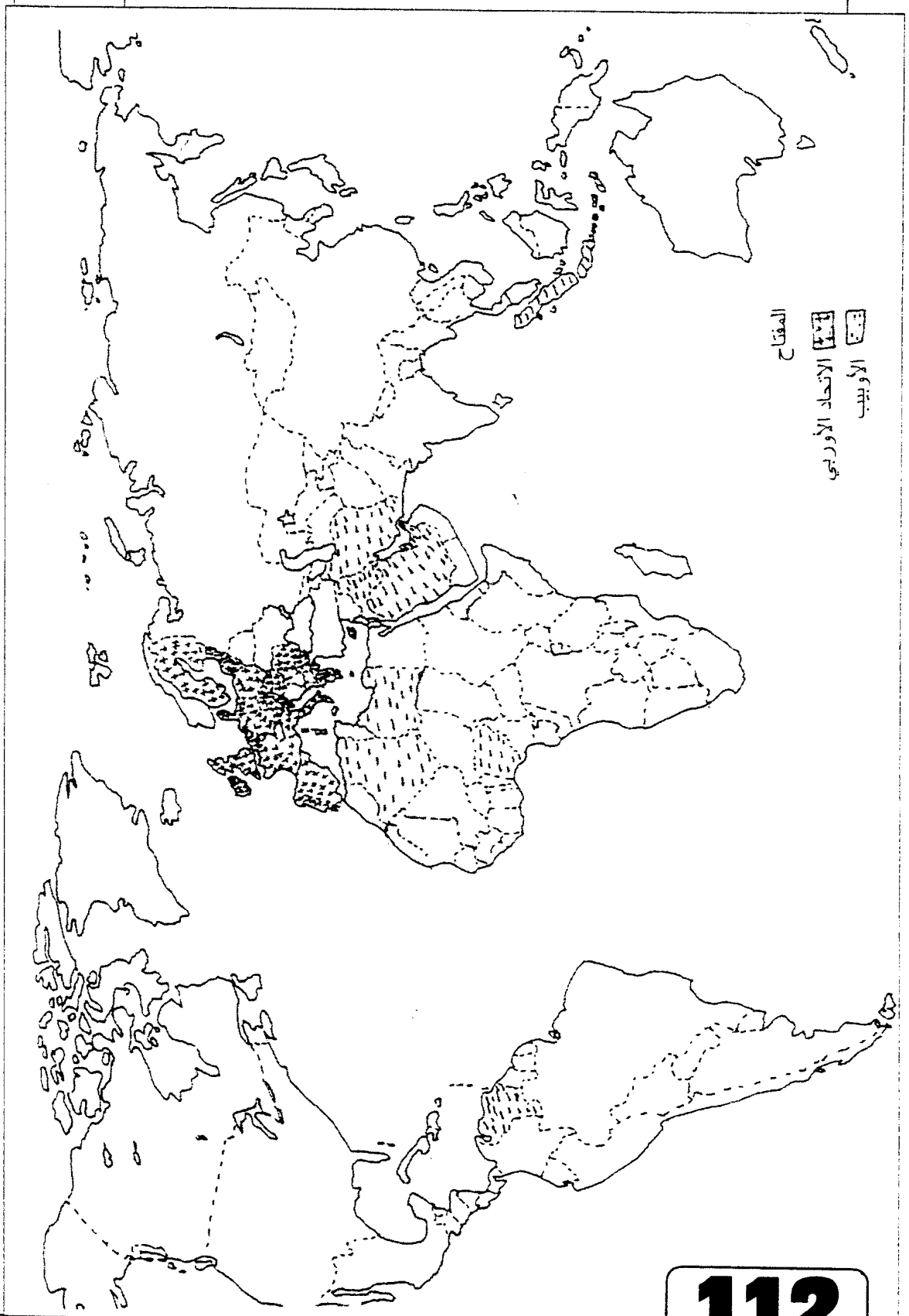

محاور الموضوع	عناصر الإجابة	العلامة	
		مجزأة	المجموع
	خريطة العالم – توقيع الاتحاد الأوربي ودول منظمة الأوبيب		

محاور الموضوع	عناصر الإجابة	العلامة مجزأة	العلامة المجموع
	الموضوع الثاني **تاريخ : الجزء الأول** 1 - **تعريف الشخصيتين:** - **غورباتشوف :** رئيس الاتحاد السوفياتي بين 1985-1989 عرف بإصلاحات الغلاسنوست والبريسترويكا، في عهده تفكك الاتحاد السوفياتي وبدأ انهيار المعسكر الشيوعي، استقال من الحزب الشيوعي في 1991. - **ريغن:** رئيس الولايات المتحدة 1981-1989، عرف بمعاداته للشيوعية، وعرف بحرب النجوم للتفوق على التسلح النووي السوفياتي. 2 - **مفهوم الحرب الباردة:** صراع إيديولوجي عقائدي بين المعسكرين، استخدمت فيه جميع الوسائل ما عدا السلاح لتحقيق مكاسب مادية أو معنوية. 3 - **التعيين على الخريطة:** واشنطن، موسكو، مالطا	1.50 1.50 1.50 1.50	06
المقدمة **العرض** **الخاتمة**	**الجزء الثاني** تصاعد المد التحرري في الهند الصينية والمغرب العربي 1 - **عوامل انتصار الحركة التحررية في الهند الصينية :**- الدعم الشيوعي - ضعف وتراجع الاستعمار التقليدي - نجاح الثورة الشيوعية في الصين - التنظيم المحكم للحركة التحررية . 2 - **الظروف الخارجية لقيام الثورة التحريرية :**- تأثير صراع الحرب الباردة، - نجاح الثورة المصرية. - اندلاع ثورتي تونس والمغرب. - انهزام القوات الفرنسية في الهند الصينية، رغم الوسائل المسخرة إلا أن الاستعمار الفرنسي فشل في احتواء المد التحرري.	0.50 0.50 0.50 0.25 0..25 0.25 0.50 0.25 0.50 0.50	04

تابع الإجابة

محاور الموضوع	عناصر الإجابة	العلامة	
		مجزاة	المجموع

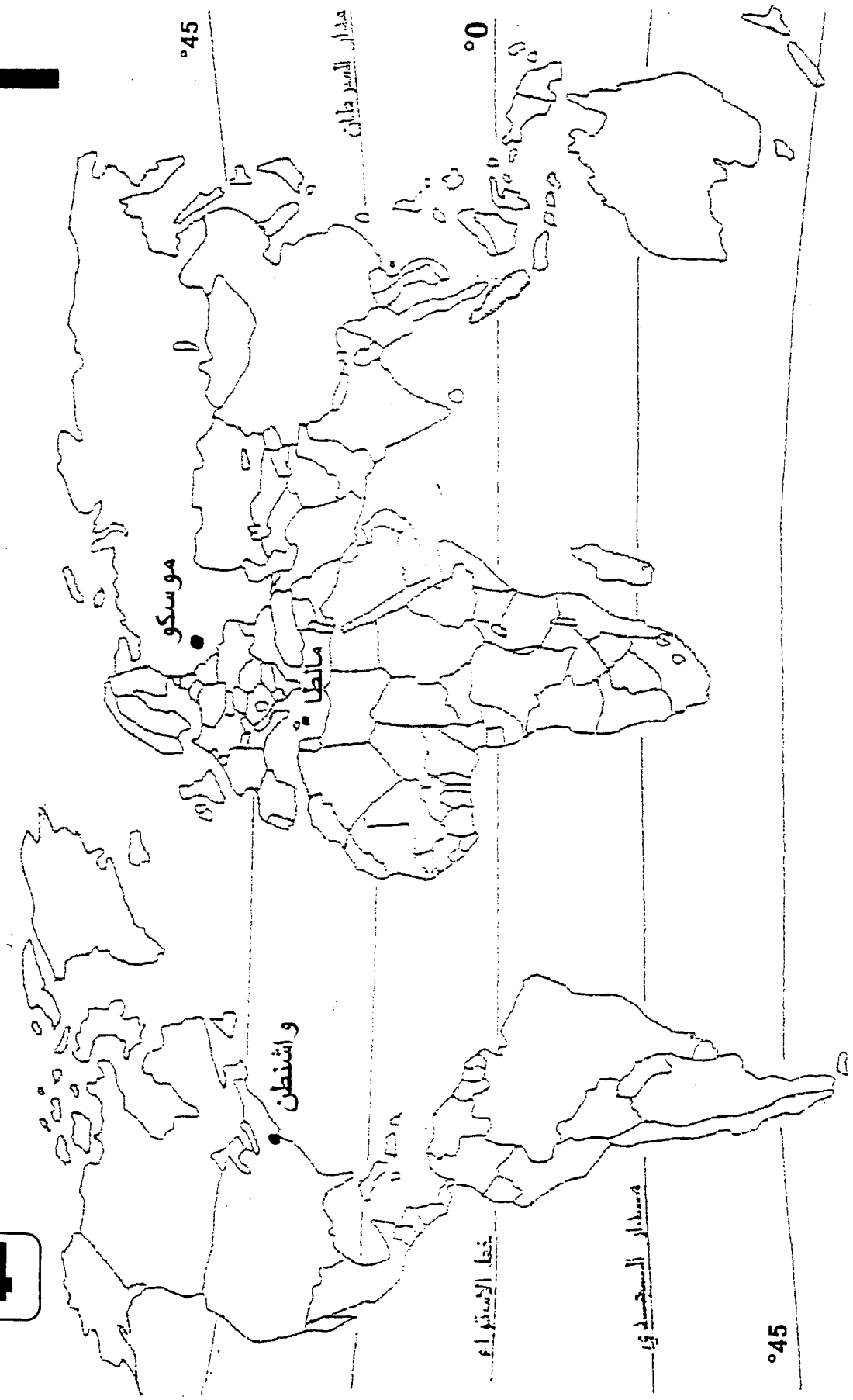

تحديد المواقع الجغرافية

ش

خريطة العالم

114

ور الموضوع	عناصر الإجابة	العلامة مجزأة	العلامة المجموع
	الجغرافيا الجزء الأول 06نقاط 1- شرح ماتحته خط . • استراتيجية ./هي جملة من الإجراءات التنظيمية (خطة) تخص مجال التنمية تأخذ بعين الاعتبار كل الامكانات المتاحة بغية الوصول إلى تحقيق الأهداف المنشودة . • التخلف : هو وضعية اقتصادية تتميز بالتأخر عن ركب الدول المتطورة في جميع المجالات ويتضح ذلك من خلال مؤشرات كثيرة. سياسية اقتصادية واجتماعية • العالم الثالث ./ يقصد به مجموعة الدول التي استقلت حديثا ومن مرادفته . (عالم الجنوب ، العالم المتخلف ، العالم النامي ، الدول السائرة في طريق النمو). 2- تلوين الدول المتخلفة على خريطة العالم . - التوقيع - المفتاح - العنوان	01 0.75 0.50 0.75 01 01 0.50 0.50	06
تنية	الجزء الثاني 04 نقاط وثيقة جغرافية تبين نسب النمو الاقتصادي في شرقي آسيا .	0.50	
رض	1- إمكانيات التكامل الاقتصادي بين دول المنطقة . - وفرة المواد الأولية (الطاقوية ، المعدنية ، الفلاحية) - اليد العاملة المؤهلة + البسيطة . - القوة التكنولوجية - القوة المالية - الشركات العملاقة (اليابانية والكورية) - سعة السوق - استراتيجية الموقع (الاعتماد على الأسطول البحري) . 2-انعكاسات التكامل على التنمية الاقتصادية. - تكوين قطب عالمي واعد اقتصاديا . - إحداث التنمية في الكثير من دول جنوب شرق آسيا . - إحداث توازن بين التنمية والنمو الديمغرافي	0.25 0.25 0.25 0.25 0.25 0.25 0.25 0.50 0.50 0.25	04
تنة	التكتل والتكامل ركيزتان من ركائز النجاح والتفوق .	0.50	

تابع الإجابة اختبار مادة : التاريخ والجغرافيا .الشعبة : تسيير واقتصاد

محاور الموضوع	عناصر الإجابة	العلامة مجزأة	العلامة المجموع

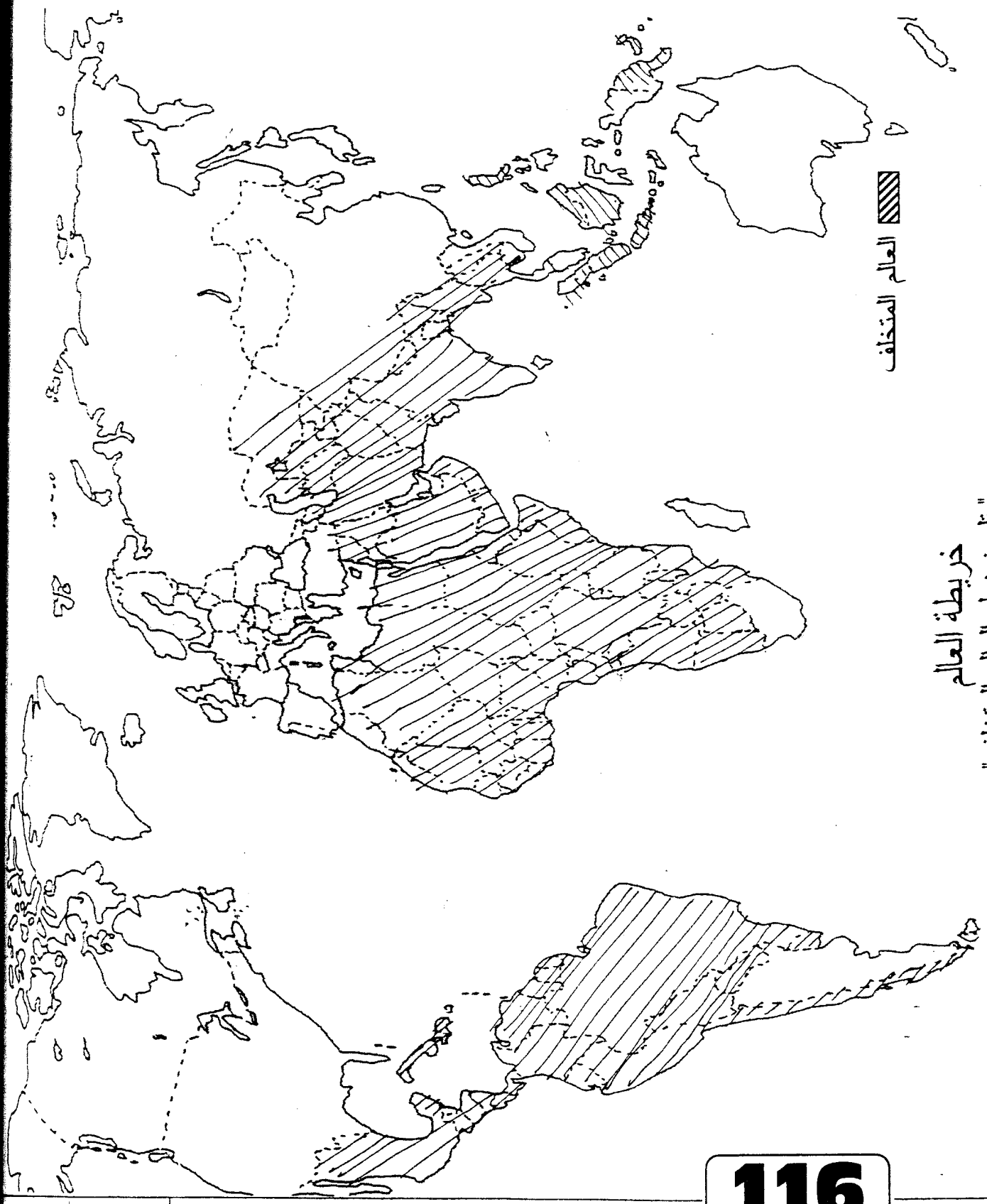

خريطة العالم
" تلوين دول العالم المتخلف "

116