الجمهورية الجزائرية الديمقراطية الشعبية

وزارة التربية الوطنية — الديوان الوطني للامتحانات والمسابقات

امتحان بكالوريا التعليم الثانوي — دورة: جوان 2013

الشعب: علوم تجريبية، رياضيات ، تقني رياضي

اختبار في مادة: التاريخ والجغرافيا — المدة : 03 سا و 30 د

على المترشح أن يختار أحد الموضوعين التاليين:

الموضوع الأول

التاريـــــخ:

الجزء الأول: (06 نقاط)

"... إن مرحلة الحرب الباردة قد اتسمت بالتوتر الشديد بين القطبين وبين المعسكرين الشرقي والغربي... وتزايدت حدّة الحملات الدعائية التشهيرية المتبادلة وحدّة السباق نحو التسلح على المستويين التقليدي والنووي... كما شهدت هذه المرحلة تزايد حدّة سياسات الاستقطاب الدولي لاجتذاب أكبر عدد من دول العالم الثالث حديثة الاستقلال بعد أن نجحا فـــي اقتســـام القـــارة الأوربية بينهما...".

د. ممدوح منصور و د. أحمد وهبان/ التاريخ الدبلوماسي 1815-1991 ص209

1- اشرح ما تحته خط في النّصّ.

2- عرّف بالشخصيات التالية:

- جمال عبد الناصر - نيكتا خروتشوف - رابح بيطاط.

3- على خريطة أوربا المرفقة، وقّع أربع دول من المعسكر الشرقي وأربع دول من المعسكر الغربي.

الجزء الثاني: (04 نقاط)

شهدت القضية الجزائرية أحداثا وتطورات هامة في المحافل الدولية والإقليمية، أثّرت على مكانة فرنسا الخارجية، مما جعلها ترضخ للتفاوض.

المطلـــوب: انطلاقا من الفقرة، واعتمادا على ما درست، اكتب مقالا تاريخيا تبيّن فيه:

1- الأساليب التي استخدمتها الثورة على المستوى الخارجي.

2- انعكاسات هذه الأساليب على مكانة فرنسا الخارجية.

الجغرافيـــــا:

الجزء الأول: (06 نقاط)

1- «... ترى نظرية ارتباط التخلف بظهور الرأسمالية والاستعمار: إن العالم الثالث لم يكن متخلفا قبل أن تستولي عليه أوربا الاستعمارية... إن نهب ثروات المستعمرات أدى إلى نمو الصناعة والزراعة في أوربا... ووجهت اقتصاديات بلدان العالم الثالث لخدمة الاقتصاد الاستعماري الرأسمالي وفرض الاستعمار التقسيم الدولي للعمل أين تخصص العالم الثالث في إنتاج وتصدير المواد الأولية والمحاصيل الزراعية النقدية كالقطن في مصر والكروم في الجزائر، القصدير في بوليفيا، البن في البرازيل، قصب السكر في كوبا، الكاكاو في غانا والشاي في الهند... أما المركز الرأسمالي فيحولها إلى مواد مصنعة ويعيد بيعها إلى بلدان العالم الثالث بأسعار عالية...»

رابح لونيسي/البديل الحضاري ص 53

المطلـــوب:

أ- اشرح ما تحته خط في النّصّ.

ب- على خريطة العالم المرفقة، وقّع أربع دول وردت في النّصّ.

2- الجدول التالي يمثل صادرات الصين سنة 2002 :

البلد أو المنطقة	القيمة (مليون دولار)	% من مجموع الصادرات
الولايات المتحدة الأمريكية	69950	21,5
أوربـــــا	659226	18,2
اليـــابان	48437	14,8
آسيـــــا	121878	37,5
بـــاقي العـــالم	26074	08,0

صور اقتصادية 2006

المطلـــوب: علّق على معطيات الجدول.

الجزء الثاني: (04 نقاط)

عمل قادة أوربا الغربية منذ 1957 على أن تكون القارة الأوربية البيت الأوربي الموحد، وتجلى ذلك في عدد الدول المشكلة للإتحاد الأوربي سنة 2007.

المطلـــوب: انطلاقا من الفقرة، واعتمادا على ما درست، اكتب موضوعا جغرافيا تبيّن فيه:

1- أهداف التكتل الأوربي.

2- مظاهر القوة والضعف في الإتحاد الأوربي.

الموضوع الثاني

التاريـــــخ:

الجزء الأول: (06 نقاط)

1- «... مثلت حركة التحرر في الهند الصينية مظهرا من مظاهر انحسار وتصفية الاستعمار التقليدي وظهور الاستعمار الجديد المجسد في القوى العظمى التي أفرزتها الحرب العالمية الثانية وعلى رأسها الولايات المتحدة الأمريكية التي اشتهرت بسياسة ملء الفراغ الإيديولوجي في المنطقة عقب انسحاب فرنسا...». **تاريخ العالم المعاصر، ص: 233**

المطلـــوب:

أ- اشرح ما تحته خط في النّصّ.

ب- على خريطة العالم المرفقة، وقّع أسماء المناطق والدول الواردة في الوثيقة.

2- عرّف بالشخصيات التالية :

- هو شي منـــه - الجنرال جياب - أحمد سوكارنو.

الجزء الثاني: (04 نقاط)

رغم تباين شعوب المستعمرات من حيث الموقع الجغرافي والوضع السياسي والاقتصادي والاجتماعي والرصيد التاريخي، إلا أنّها اشتركت في بعض خصائصها التحررية.

المطلـــوب: انطلاقا من الفقرة، واعتمادا على ما درست، اكتب مقالا تاريخيا تبرز فيه:

1- الخصائص المشتركة للحركات التحررية.

2- نتائج الحركات التحررية في إفريقيا.

الجغرافيـــــــا:

الجزء الأول: (06 نقاط)

1- حدّد مفهوم المصطلحات التالية:

- التنمية المستدامة - الشراكة - العولمة.

2- الجدول التالي يمثل كمية إنتاج واستهلاك الاتحاد الأوربي للموارد الطاقوية والمعدنية لسنة 2004 :

المادة	الفحم	البترول	الحديد	الغاز الطبيعي
الإنتاج م/طن	340	165	14.8	250 مليار/م^3
الاستهلاك م/طن	307	750	141	420 مليار/م^3

المنظمة العالمية للتجارة 2005

المطلـــوب: علّق على معطيات الجدول.

3- على خريطة آسيا المرفقة، وقّع التنينات الأربعة.

الجزء الثاني: (04 نقاط)

يعرف العالم تزايدا هائلا في مبادلات السلع والخدمات، وتنقلا واسعا لرؤوس الأموال والإعلام.

المطلـــوب: انطلاقا من الفقرة، واعتمادا على ما درست، اكتب موضوعا جغرافيا تبيّن فيه:

1- خصائص أسواق المواد الإستراتيجية (الغذاء والطاقة).

2- انعكاسات واقع المبادلات على العالم المتخلف.

خريطـــة العالـــم

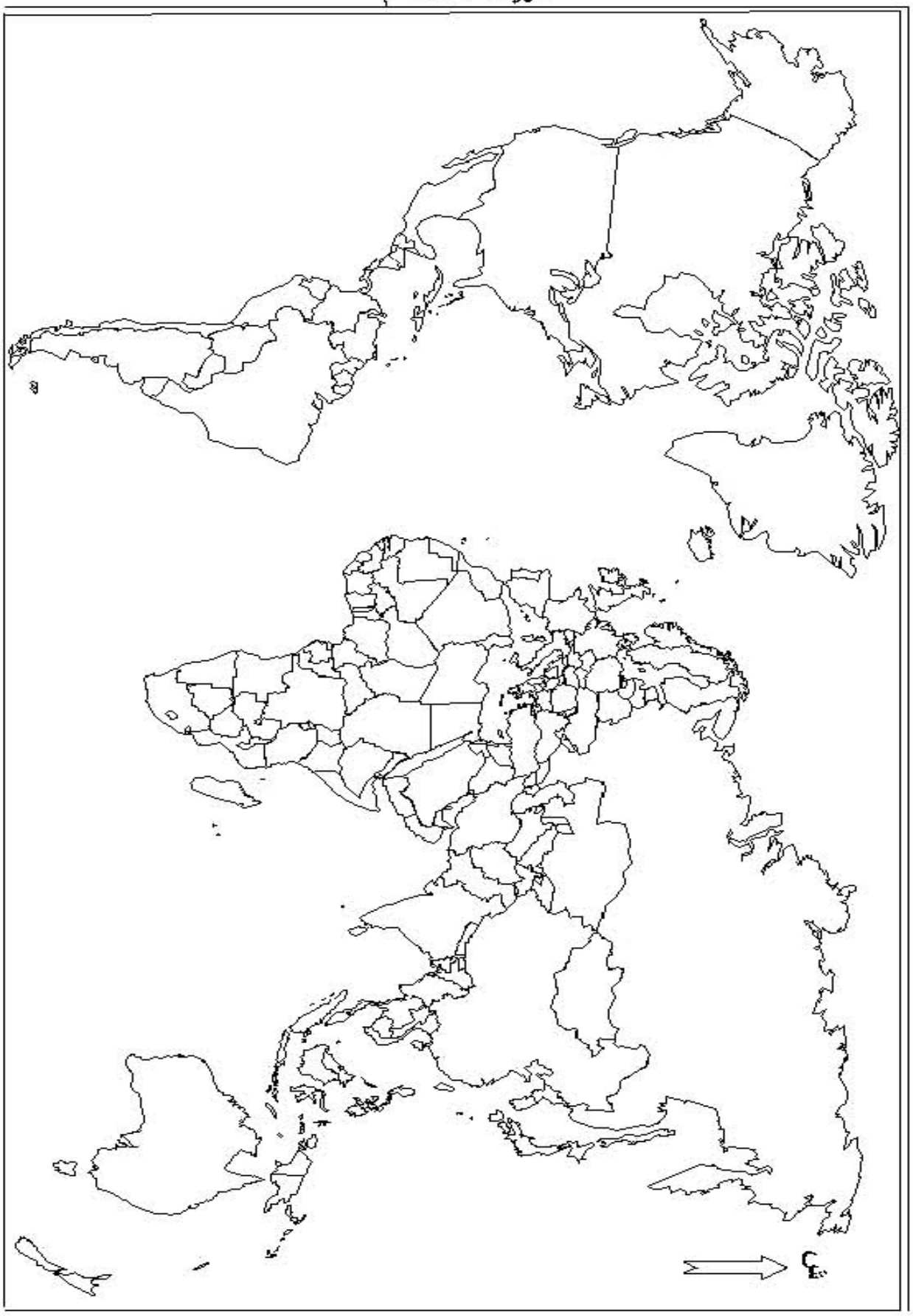

ينجز العمل المطلوب على الخريطة وتعاد مع أوراق الإجابة

خريطـــة أوربـــا

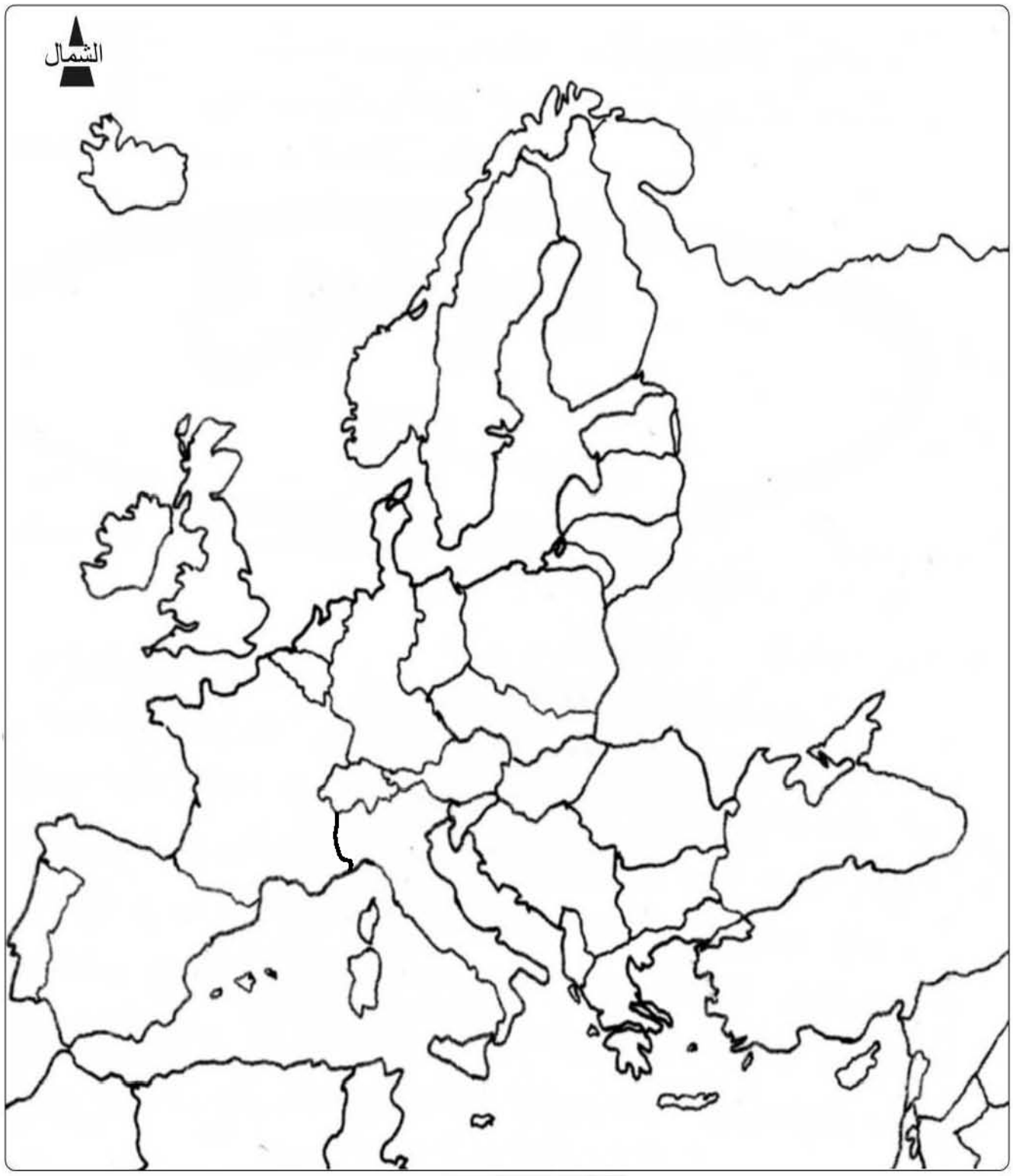

ينجز العمل المطلوب على الخريطة وتعاد مع أوراق الإجابة

خريطـــة شرق وجنوب شرق آسيـــــا

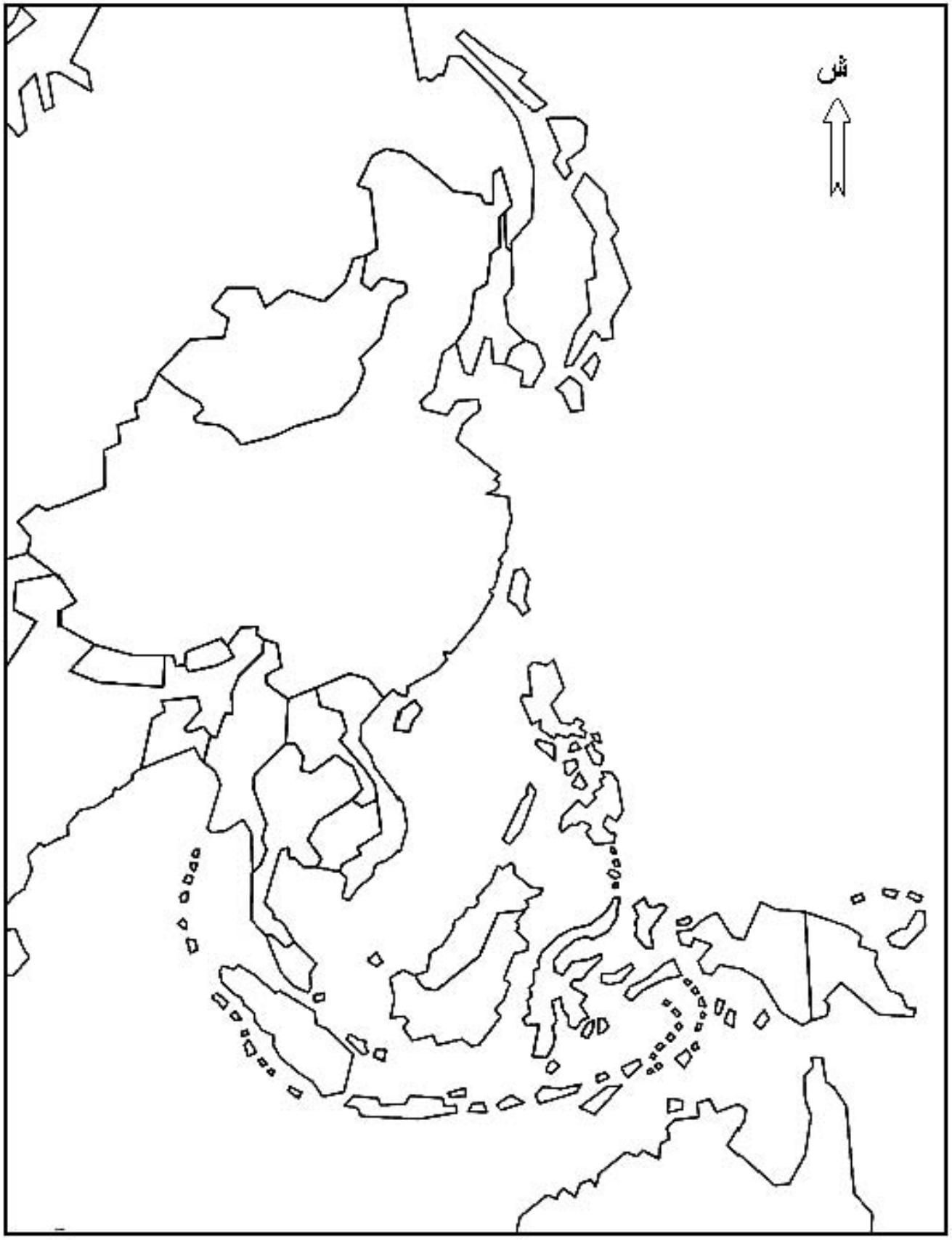

ينجز العمل المطلوب على الخريطة وتعاد مع أوراق الإجابة

الإجابة النموذجية لموضوع امتحان : البكالوريا **دورة:** جوان 2013

اختبار مادة: التاريخ والجغرافيا **الشعبة:** علوم تجريبية، رياضيات وتقني رياضي **المدة:** 03 سا و30 د

الإجابة النموذجية وسلم التنقيط

محاور الموضوع	عناصر الإجابة	العلامة مجزأة	العلامة المجموع
	الموضوع الأول **التاريخ:** **الجزء الأول:** (6 نقاط) **1- شرح ما تحته خط:** - **الحرب الباردة**: صراع إيديولوجي بين الاتحاد السوفيتي والولايات المتحدة الأمريكية ظاهرها حربا بين الشيوعية والرأسمالية وحقيقتها صراع مصالح. - **المعسكرين**: دول المعسكر الشيوعي (الاتحاد السوفيتي، دول وسط وشرق أوربا الصين، الفيتنام ، كوبا ...) ودول المعسكر الرأسمالي (الولايات المتحدة كندا، اليابان ، دول أوربا الغربية ...) - **الاستقطاب الدولي:** سعي كل كتلة إلى جذب دول من العالم إلى صفها من خلال عضوية: الأحلاف، المعاهدات الدفاعية المشتركة، المشاريع الاقتصادية ... **2- التعريف بالشخصيات:** *- جمال عبد الناصر: 1918-1970، زعيم الثورة المصرية 1952، رئيس جمهورية مصر 1954-1970، أحد مؤسسي حركة عدم الانحياز. *- نيكتا خروتشوف: (1894-1971)، رجل دولة سوفياتي خلف ستالين سنة 1953، ساهم في إرساء دعائم التعايش السلمي، أبعد عن السلطة في سنة 1964. *- رابح بيطاط: 1925-2000، مناضل في حزب الشعب وحركة الانتصار للحريات الديمقراطية، عضو اللجنة الثورية للوحدة والعمل أول رئيس للمجلس الشعبي الوطني. **3- التوقيع على خريطة أوروبا:** - الإنجاز. - العنوان. - المفتاح.	0.75 0.75 0.75 0.75 0.75 0.75 4×0.25 0.25 0.25	06

محاور الموضوع	عناصر الإجابة	العلامة	
		مجزأة	المجموع

تعيين دول من المعسكر الشرقي وأخرى من المعسكر الغربي:

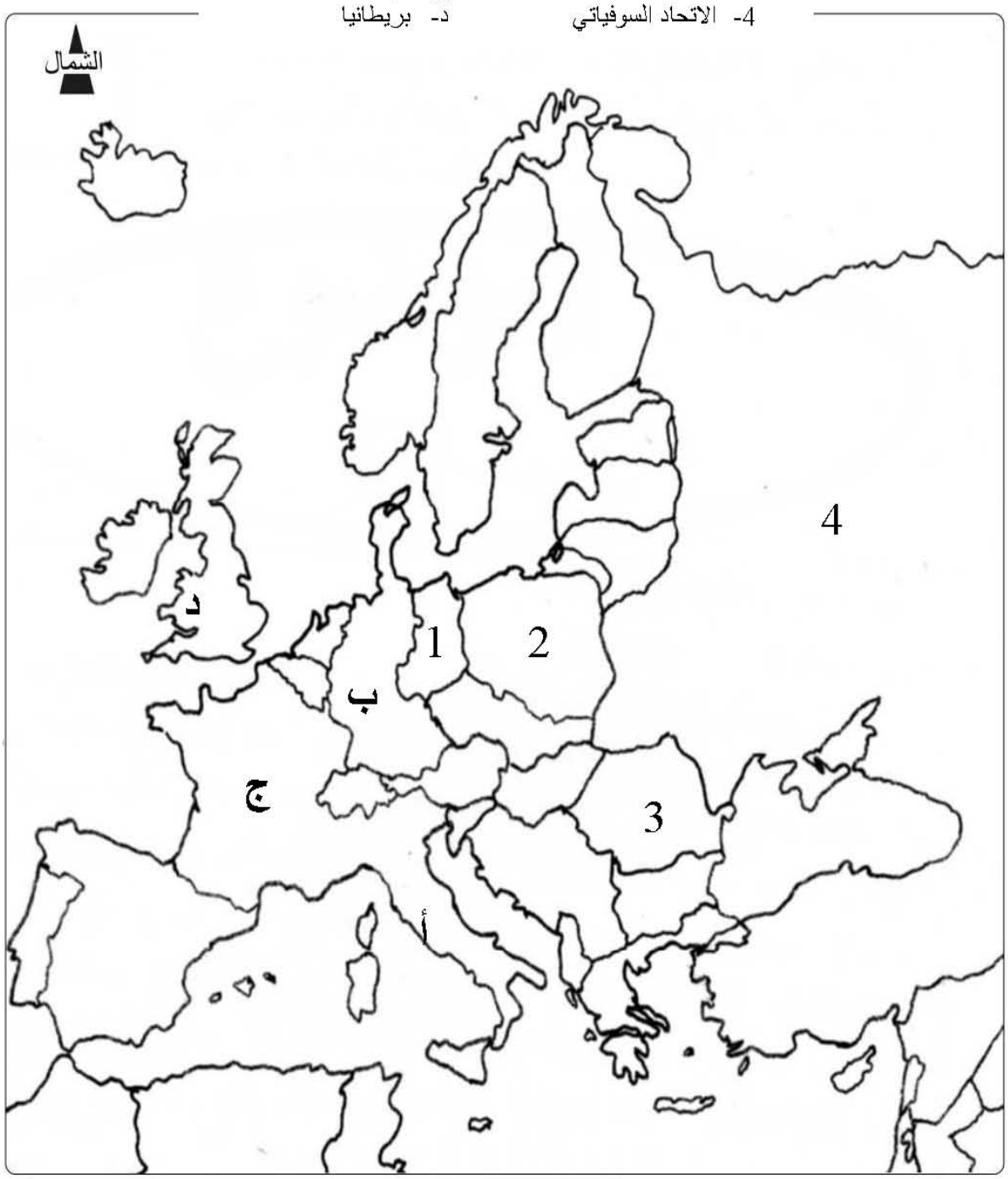

المفتاح:

دول المعسكر الشرقي:	دول المعسكر الغربي:
1- ألمانيا الشرقية	أ- إيطاليا
2- بولندا	ب- ألمانية الغربية
3- المجر	ج- فرنسا
4- الاتحاد السوفياتي	د- بريطانيا

محاور الموضوع	عناصر الإجابة	العلامة مجزأة	العلامة المجموع
	الجزء الثاني: (4 نقاط)		
المقدمة	المواجهة مع الاستعمار الفرنسي كانت داخلية وخارجية، عسكرية وسياسية.	0.50	
العرض	1- **الأساليب التي استخدمتها الثورة على المستوى الخارجي:** – إنشاء إذاعة صوت الجزائر بالقاهرة. – إرسال وفود إلى مختلف الدول للتعريف بالقضية الجزائرية. – تفعيل النشاط الدبلوماسي في الخارج. – إنشاء الحكومة الجزائرية المؤقتة. – طرح القضية الجزائرية في مختلف المحافل الدولية والإقليمية. – نقل الثورة إلى داخل فرنسا.	6×0.25	
	2- **انعكاسات هذه الأساليب على مكانة فرنسا الخارجية:** – اهتزاز مكانة فرنسا دوليا وتراجع دورها. – تزايد الضغوط الخارجية على الدولة الفرنسية. – اتساع المواجهة وتزايد حدتها في المستعمرات الفرنسية.	0.50 0.50 0.50	04
الخاتمة	نجاح الدبلوماسية الجزائرية وتدويل القضية فرض على فرنسا التسليم بمبدأ حق تقرير المصير	0.50	
	الجغرافيا: **الجزء الأول: (06 نقاط)** 1- أ ـ مفهوم المصطلحات: ـ **العالم الثالث:** تسمية أطلقت على دول إفريقيا ، أسيا وأمريكا اللاتينية التي لم تتكتل في سياق الحرب الباردة وهو مصطلح مرادف للعالم المتخلف أو الدول النامية أو السائرة في طريق النمو. ـ **التقسيم الدولي للعمل:** توزيع إجمالي للأدوار بين الدول المتقدمة والدول المتخلفة بحيث تقوم الدول المتخلفة بتصدير خامات الموارد الأولية بينما تقوم الدول المتقدمة بتحويلها إلى مواد مصنعة و تصديرها. ـ **المركز الرأسمالي:** الدول المتقدمة أو الشركات متعددة الجنسيات من خلال (الاستثمار، القروض، النشاط الزراعي و الصناعي والخدماتي).	0.75 0.75 0.75	**06**
	ب ـ التوقيع على خريطة العالم : الدول الواردة في الوثيقة . *- الإنجاز: *- العنوان: 2- التعليق على الجدول: *- تفاوت في نسب التبادل التجاري الصيني من منطقة إلى أخرى. *- تعدد التعامل التجاري الصيني . *- ضخامة نسبة التعامل مع العالم المتقدم 54.5 %. *- أكثر من نصف معاملاتها مع الدول الآسيوية.	4 ×0.25 0.5 0.75 0.50 0.50 0.50	

محاور الموضوع	عناصر الإجابة	العلامة مجزأة	العلامة المجموع
	خريطة بعض الدول المصدرة للمواد الأولية والمحاصيل الزراعية النقدية		

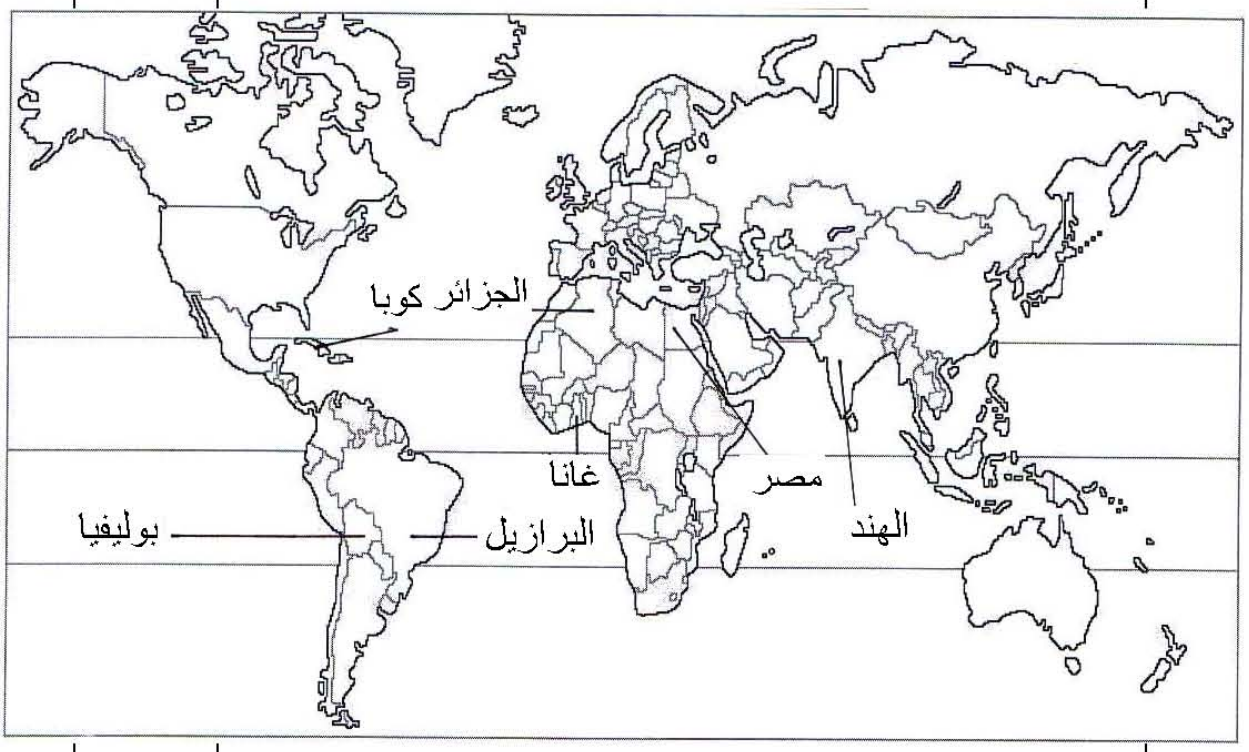

الجزء الثاني: (04 نقاط)

المقدمة : تعتبر معاهدة روما 1957النواة الأساسية لتشكل الإتحاد الأوربي — 0.50

1- أهداف التكتل:

الاقتصادية :

- تشكيل قوة اقتصادية كبرى لاسترجاع المكانة الدولية المفقودة — 0.25
- التخلص من التبعية الأجنبية المالية الأمريكية و الطاقوية والمعدنية — 0.25
- إقامة سوق مشتركة بين الدول الأعضاء لتوفير السلع وتوحيد السعر — 0.25
- تحقيق الاكتفاء الذاتي والأمن الغذائي وتوفير الرفاهية لشعوبهم — 0.25

العرض

السياسية :

- تقوية علاقات الصداقة والتعاون بين الدول الأعضاء — 0.25
- توحيد المواقف الأوربية تجاه القضايا الدولية — 0.25

2 - مظاهر القوة والضعف:

° القوة:

- المساحة والقوة البشرية — 0.25
- القوة الاقتصادية (الشركات الكبرى والمؤسسات المالية) — 0.25
- الموقف السياسي والاقتصادي الموحد في إطار المفوضية الأوربية — 0.25

° الضعف:

- نقص المواد الأولية لاسيما الطاقة — 0.25
- التلوث البيئي نتيجة ضخامة التصنيع — 0.25
- المنافسة الخارجية لاسيما من طرف اليابان ، الولايات المتحدة والصين — 0.25

الخاتمة: الدول الأوربية ضعيفة بمفردها قوية بتكتلها . — 0.50

04

محاور الموضوع	عناصر الإجابة	العلامة مجزأة	العلامة المجموع
	الموضوع الثاني **التاريخ:** **الجزء الأول:** (06 نقاط) **أ ــ مفهوم المصطلحات:** *- حركة التحرر: هو رد الفعل النضالي الوطني الذي قامت به شعوب المستعمرات في كل من إفريقيا وآسيا وأمريكا اللاتينية ضد الاستعمار الأوروبي من أجل التحرر والانعتاق.	0.75	
	*- الاستعمار التقليدي: يطلق على الحركة الاستعمارية التي ظهرت بعد الكشوفات الجغرافية والثورة الصناعية، تزعمتها كل من بريطانيا، فرنسا، هولند والبرتغال، استعملت فيها عدة أساليب لفرض الهيمنة على شعوب إفريقيا وآسيا وأمريكا اللاتنية.	0.75	
	*- ملء الفراغ: سياسة استعمارية جديدة تبنتها الو. م. أ في عهد إيزنهاور بعد تراجع القوى الاستعمارية التقليدية وطبقتها في الهند الصينية بعد انسحاب الاستعمار الفرنسي منها.	0.75	**06**
	ب ــ التوقيع على خريطة العالم المناطق والدول الواردة في الوثيقة: *- الإنجاز:	1.25	
	*- العنوان:	0.25	
	2- التعريف بالشخصيات: *- هوشي منه: زعيم سياسي فيتنامي قاد حركة التحرر في بلاده رئيس جمهورية فيتنام الشمالية 1945.	0.75	
	*- الجنرال جياب: فان غويان جياب: بطل معركة ديان بيان فو 1954 وصاحب مقولة الاستعمار تلميذ غبي لا يفهم إلا بتكرار الدرس.	0.75	
	*- أحمد سوكارنو: 1901-1970، سياسي وزعيم اندونيسي، تزعم تحرير بلاده من الاستعمار الهولندي ،رئيس اندونيسيا 1951-1967، ساهم في تأسيس حركة عدم الانحياز من خلال مؤتمر باندونغ 1955.	0.75	

محاور الموضوع	عناصر الإجابة	العلامة مجزأة	العلامة المجموع

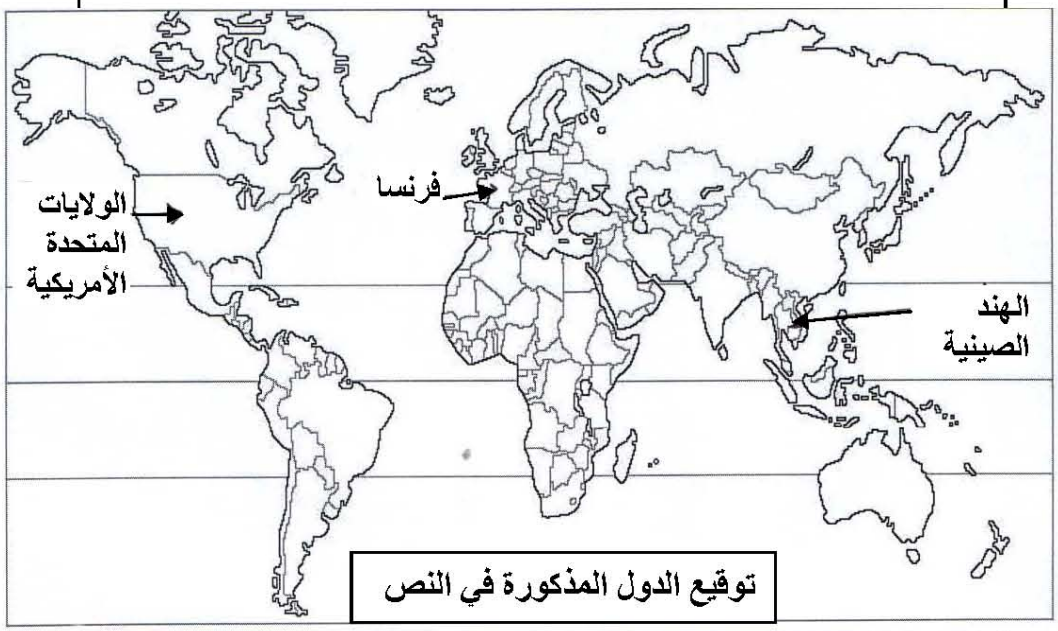

الجزء الثاني: (04 نقاط)

المقدمة: الحركات التحررية بين الخصائص المشتركة والأهداف المحققة. 0.5

العرض:

1- الخصائص المشتركة :

- وحدة العدو: الاستعمار بأشكاله المختلفة. 0.25
- وحدة الهدف: الاستقلال. 0.50
- الشمولية والشعبية. 0.25
- التضامن والوطنية. 0.25
- التزامن. 0.25

2- نتائج الحركات التحررية في إفريقيا:

- حصول أغلب الدول على الاستقلال وتراجع الإمبراطوريات الاستعمارية 0.50
- ظهور التضامن الأفروآسيوي. 0.25
- القضاء على الأنظمة العميلة . 0.25
- تزايد قوة الدول المستقلة وتكتلها في منظمات إقليمية (الوحدة الإفريقية سابقا وحركة عدم الانحياز) . 0.50

الخاتمة: تمكنت الحركات التحررية من تحرير الشعوب إلا أنها لم تتمكن من تحريرها من التخلف 0.50

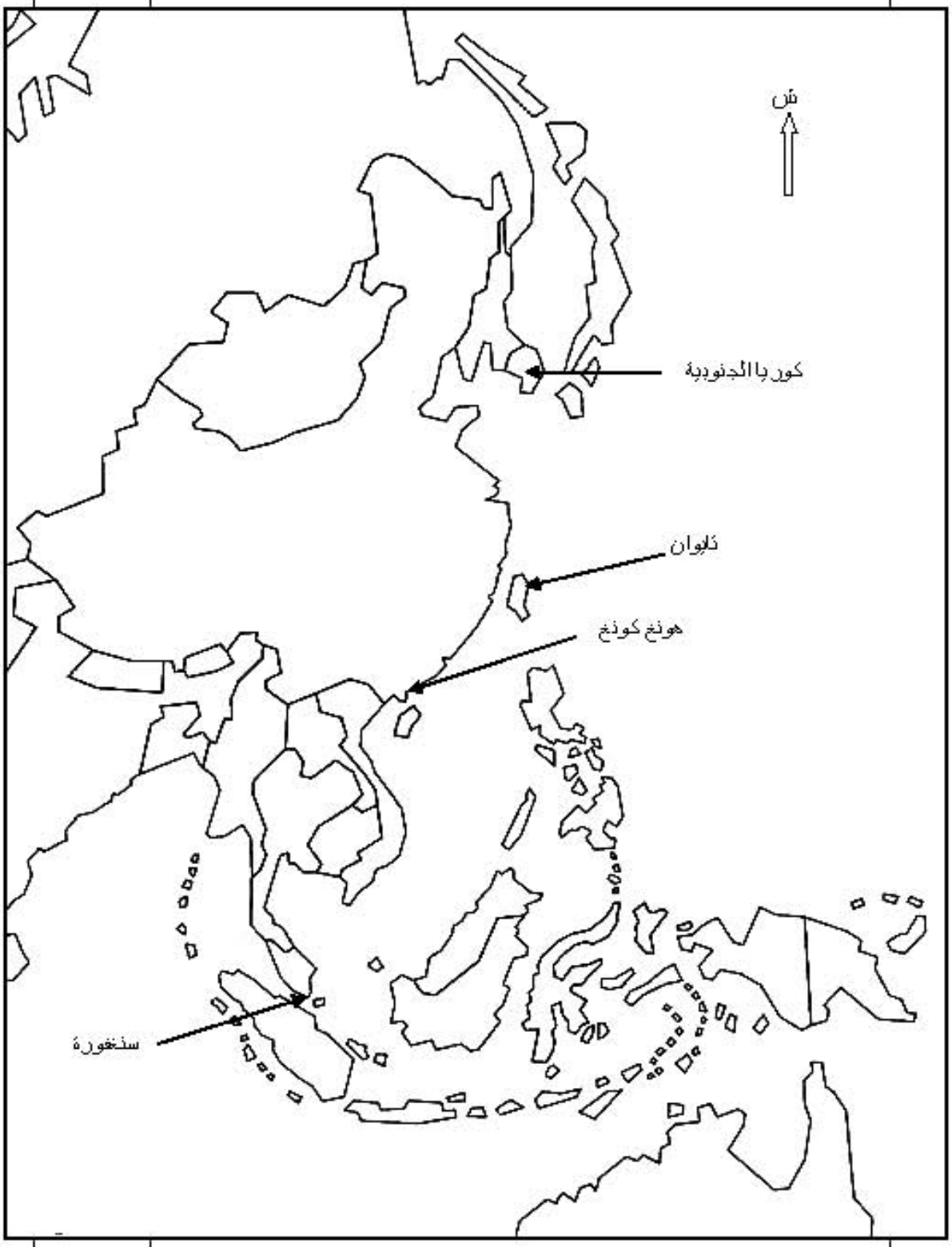

04

محاور الموضوع	عناصر الإجابة	العلامة مجزأة	العلامة المجموع
	الجغرافيا:		
	الجزء الأول: (06 نقاط)		
	1- مفهوم المصطلحات:		
	*- التنمية المستدامة: هي التنمية التي تلبي حاجيات الحاضر دون المساس بمستقبل الأجيال القادمة.	0.75	
	*- الشراكة: التعاون بين دولتين أو أكثر بموجب اتفاقيات ،تهدف إلى تبادل الخبرات والمنفعة لتحقيق مصالح مشتركة .	0.75	
	*- العولمة: ظاهرة فرضت نفسها منذ الثمانينات ،تتميز بتوزيع أنماط سياسية اقتصادية وثقافية ،أنتجها الشمال المتقدم	0.75	
	2 – التعليق على معطيات الجدول:		06
	- التفاوت الكبير في الإنتاج باستثناء الفحم.	0.50	
	- طاقة إنتاجية كبيرة وقوة استهلاكية.	0.50	
	- الاستهلاك أكبر من الإنتاج دليل على الحركية الصناعية والتبعية للخارج.	0.25	
	- استهلاك الفحم أقل من الإنتاج بسبب الاعتماد على البترول والغاز والطاقات البديلة.	0.50	
	- استهلاك الحديد يفوق الإنتاج بحوالي10 مرات وهذا مظهر من مظاهر النشاط الصناعي الواسع.	0.25	
	- استهلاك الغاز ضعف الإنتاج بسبب النشاط الاقتصادي وكذلك الظروف المناخية (البرودة)	0.25	
	3 – التوقيع على خريطة آسيا:		
	- الإنجاز- توقيع التنينات الأربعة.	4×0.25	
	- المفتاح.	0.25	
	- العنوان.	0.25	

محاور الموضوع	عناصر الإجابة	العلامة مجزأة	العلامة المجموع
	تعيين التنينات الأسيوية الأربعة: كوريا الجنوبية، هونغ كونغ، تايوان، سنغفورة.		

محاور الموضوع	عناصر الإجابة	العلامة مجزأة	العلامة المجموع
	<u>الجزء الثاني</u>: (04 نقاط)		
المقدمة	العولمة التجارية وأثرها على العالم المتخلف.	0.50	
العرض	1 ــ **خصائص أسواق المواد الاستراتيجية:**		**04**
	ــ احتكار العالم المتقدم لتجارة المواد الاستراتيجية	0.50	
	ــ سيطرة المواد الغذائية والأولية على صادرات العالم المتقدم إلى العالم المتخلف.	0.25	
	ــ سيطرة المواد الطاقوية والأولية على صادرات العالم المتخلف.	0.25	
	ــ تحكم العالم المتقدم في الأسواق العالمية: إنتاجا وأسعارا.	0.50	
	2 ــ انعكاسات واقع المبادلات على العالم المتخلف:		
	ــ التبعية التجارية والمالية.	0.50	
	ــ عجز الموازين التجارية وموازين المدفوعات.	0.25	
	ــ ارتفاع حجم الديون الخارجية.	0.50	
	ــ استنزاف الثروات وانتشار الأزمات في العالم المتخلف.	0.25	
الخاتمة	ضرورة تكتل دول الجنوب والتصدي لظاهرة العولمة وانعكاساتها.	0.50	
	<u>ملاحظة</u>: تقبل الإجابات الصحيحة الأخرى.		