# Chaines de Markov et épidémiologie : propagation d'une épidémie dans une population

3I005

1er décembre 2020

L'objectif de ce projet est de manipuler des chaînes de Markov pour étudier la propagation d'une épidémie dans une population. Votre rendu sera un notebook, il est attendu que les codes soient commentés et les résultats interprétés. Les packages `random` et `matplotlib` sont conseillés.

## 1 Description du modèle

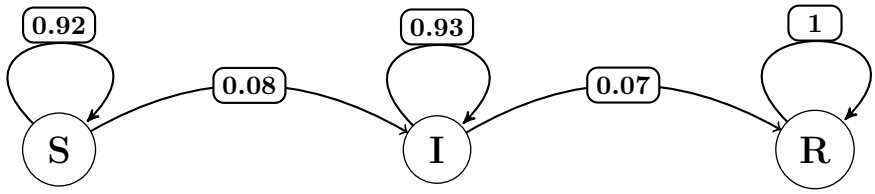

FIGURE 1 – Diagramme représentant les 3 états du modèles et les probabilités de transition

Dans le modèle $SIR$ , un individu est initialement sain $S$, peut devenir infecté $I$ puis être guéri $R$. La probabilité pour un individu être dans un de ces 3 états au temps $t$, ne dépend que l'état dans lequel il est au temps $t-1$.

Un individu dans l'état sain a une probabilité de 0.92 de rester sain et une probabilité de 0.08 de devenir infecté. Si l'individu est infecté, il peut le rester avec une probabilité de 0.93 et être guéri avec une probabilité de 0.07. S'il est dans l'état guéri, il reste dans cette état avec une probabilité de 1.

1. Créez la matrice de transition $A$, la matrice contenant les probabilités de transition entre les différents états. Vérifiez que cette matrice est stochastique.

   Au temps $t = 0$, un individu a une probabilité de 0.9 d'être sain et 0.1 d'être infecté.

2. Créez $\Pi_0$ la distribution de probabilité initiale.

Nous allons regarder l'évolution du nombre d'individu sains, infectés et guéris au cours du temps.

### Tirage aléatoire des états

Vous allez générer une séquence de taille $T$ en utilisant cette chaîne de Markov. Pour générer une séquence aléatoire, choisissiez un état initial au hasard (en utilisant $\Pi_0$) ; puis choisissez les états suivants en suivant les probabilités de transition (= la matrice de transition $A$).

Vous pouvez prendre $T$=50.

## Modélisation d'une population

Vous avez généré une séquence d'état pour un individu. Maintenant vous allez générer un ensemble de séquence pour une population de 20000 individus. -Si c'est trop long vous pouvez prendre moins d'individus-.

1.

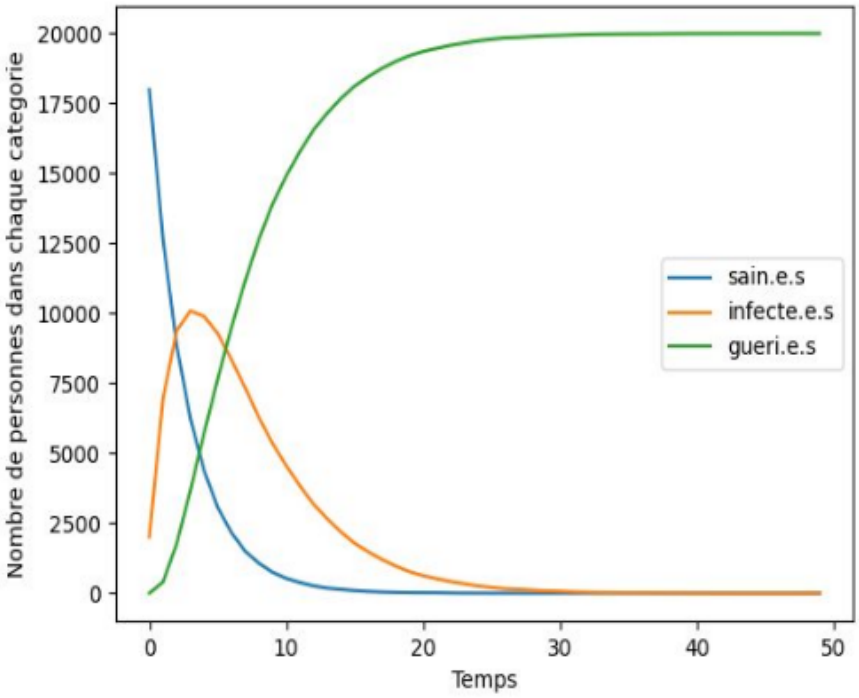

FIGURE 2 – Nombre d'individus dans chaque état en fonction du temps

A chaque temps $t$, comptez le nombre d'individus sains, infectés et guéris dans la population et affichez l'évolution du nombre d'individus dans les trois états en fonction du temps.
2. Quand $t$ est grand, quel est la proportion d'individus sains, infectés et guéris ?

## Pic de l'épidémie

1. Au pic de l'épidémie, combien d'individus sont infectés ? A quel temps se produit le pic ?

## Longueur de l'infection

1. À partir des simulations, estimer la longueur moyenne d'une séquence de $I$
2. Calculer théoriquement la longueur d'une séquence de $I$ en fonction de la probabilité de rester infecté, si on est infecté au temps précédent (vous pourrez utiliser l'espérance de la loi géométrique).

## 2 Modèle ergodique

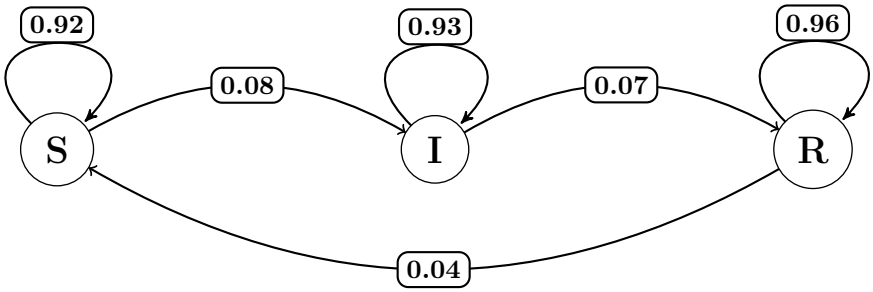

FIGURE 3 – Diagramme représentant les 3 états du modèles et les probabilités de transition

Nous allons maintenant considérer un second modèle, les individus guéris peuvent redevenir sains avec une probabilité de 0.04. Ils-elles peuvent perdre leur immunité face à la maladie.

1. Créez la nouvelle matrice de transition, et les nouvelles simulations, comment la population évolue-t-elle si un individu guérit peut redevenir infecté ?
2. Refaire les simulations avec une autre distribution de probabilité initiale, par exemple si au temps $t = 0$, nous avons 90% d'infectés et 10% de sains. Explorez d'autres initialisations et commentez vos observations.
3. Quels est la nature des états de cette chaine de Markov ? Est-elle périodique ? Est-elle irréductible ?
4. Calculer la distribution de probabilité stationnaire à partir de la matrice de transition et comparez ce résultat avec les simulations pour $t$ assez grand.

## 3 Modification du modèle : confinement

Cette question est indépendant de la question 2. On peut imaginer que si des mesures de distanciation sociale sont mises en place, la probabilité de devenir infecté est plus faible. Nous allons considérer qu'en période de distanciation la probabilité de devenir infecté quand on est un individu sain est de 0.02.

1. Comment l'épidémie évolue-t-elle si vous modifiez la probabilité pour un individu sain de devenir infecté ? Modifiez le premier modèle pour créer une nouvelle matrice des probabilités de transitions $A2$, et comparer les simulations au premier modèle.
2. Maintenant nous allons alterner entre les périodes de non distanciation et de distanciation.
   — Commencer les simulations avec la matrice $A$. On peut considérer qu'au temps initial tous les individus sont sains.
   — Quand il y a 30% d'individus infectés dans la population, nous passons en période de distanciation, continuer les simulations avec la seconde matrice de transition $A2$.
   — Le nombre d'individus infectés va décroître. Quand il y a moins de 15% d'infectés, le confinement est levé ; on continue les simulations avec la première matrice $A$.

## 4 Optionnel

Vous pouvez maintenant modifier le(s) modèle(s) pour étudier différents cas de figure :

1. Vous pouvez modifier
   — la taille de la population ;
   — la distribution de probabilité initiale ;
   — les probabilité de transition pour voir comment cela va affecter la propagation de l'épidémie.
2. Quelle remarque critique pouvez faire sur le modèle $SIR$ ? Proposez-vous des améliorations ?