a) Agregar el 30

Ejercicio 13

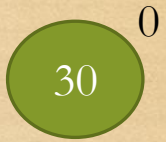

a) Agregar el 30
b) Agregar el 36

Ejercicio 13

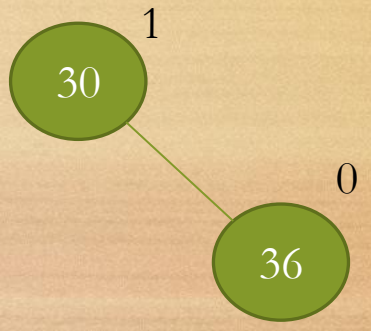

a) Agregar el 30
b) Agregar el 36
c) Agregar el 10

Ejercicio 13

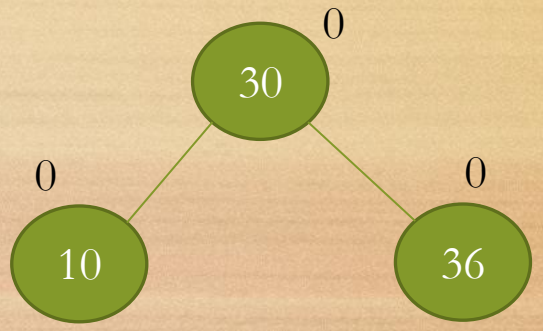

a) Agregar el 30
b) Agregar el 36
c) Agregar el 10
d) Agregar el 15

Ejercicio 13

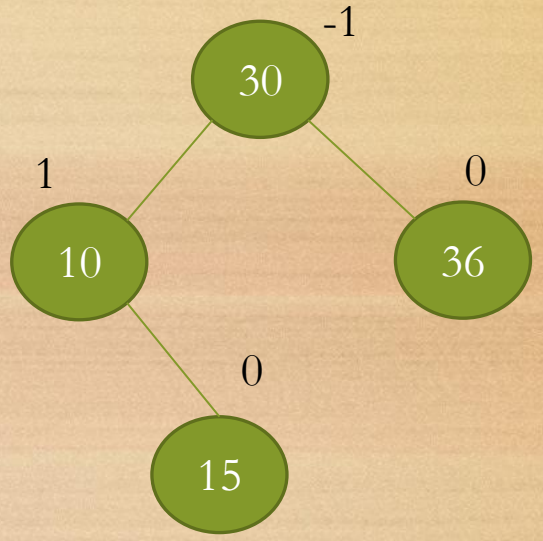

a) Agregar el 30
b) Agregar el 36
c) Agregar el 10
d) Agregar el 15
e) Agregar el 12

Ejercicio 13

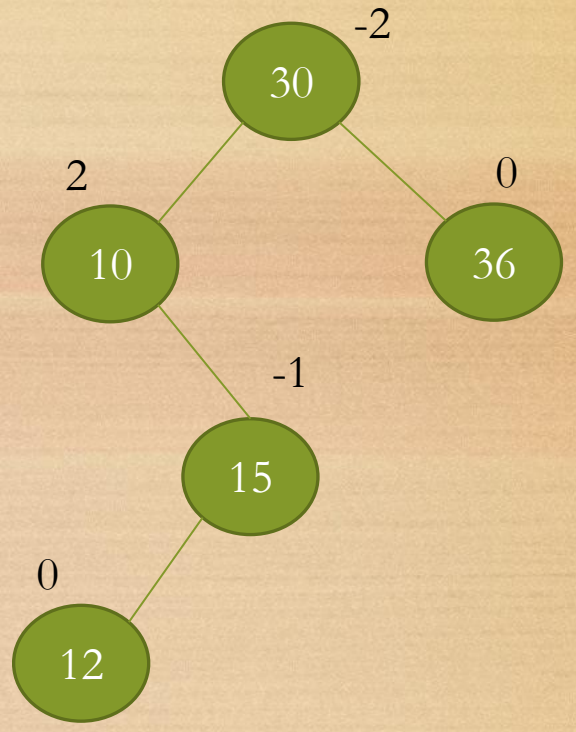

a) Agregar el 30
b) Agregar el 36
c) Agregar el 10
d) Agregar el 15
e) Agregar el 12 (Se realiza RDD)

Ejercicio 13

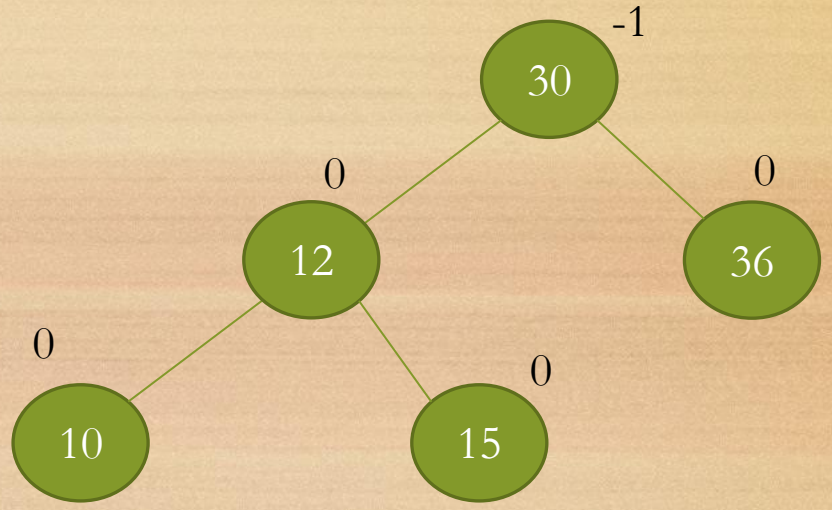

a) Agregar el 30
b) Agregar el 36
c) Agregar el 10
d) Agregar el 15
e) Agregar el 12 (Se realiza RDD)
f) Eliminar el 15

Ejercicio 13

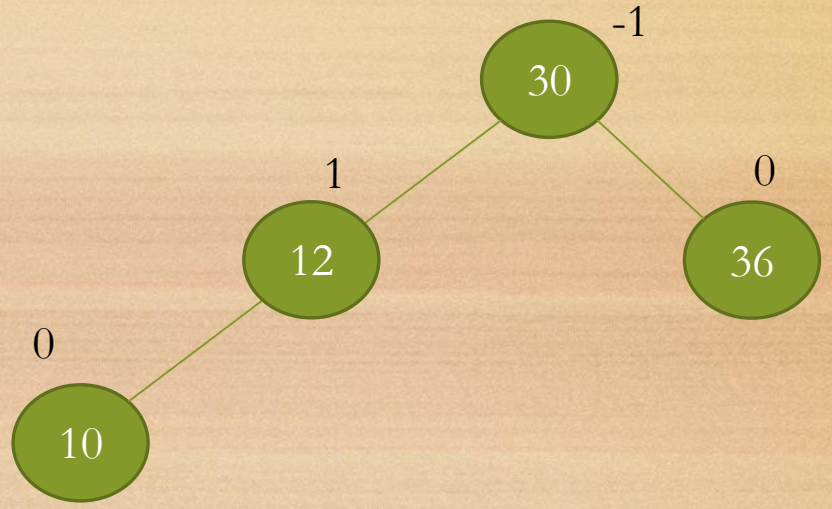