TESTE PSICOTÉCNICO

Faça este teste tão rápido quanto possa, sem no entanto desprezar a exatidão.

Se preferir, poderá fazer seus cálculos numa folha de papel separado. Procure não demorar muito tempo em qualquer das questões: Deixe de lado as mais difíceis; volte a elas mais tarde, se tiver tempo.

Cada uma das questões é por si só bastante clara. Eis aqui um exemplo de algumas perguntas, com as respostas apresentadas exatamente da forma como você deverá escrevê-las.

Exemplo 1:

HOMEM está para MENINO assim como MULHER está para:
(1) rapaz
(2) garoto
(3) dama
(4) menina (Resposta correta)
(5) multidão

Exemplo 2:

Que número vem a seguir nesta série?

2, 4, 6, 8, ____ (resposta correta: 10)

Exemplo 3:

Estas palavras podem ser ordenadas de maneira a formar uma sentença.
Se a frase for verdadeira, escreva V. Se for falsa escreva F.

ESTÃO NUNCA VERDE ÁRVORES

As palavras podem ser combinadas na seguinte sentença:
ÁRVORES NUNCA ESTÃO VERDES, cujo sentido é FALSO. (resposta correta: F)

Exemplo 4:

Qual o objeto não pertinente a este grupo?

(1) lápis
(2) caneta
(3) esferográfica
(4) pincel
(5) porrete (Resposta correta)

DICA: SE POSSÍVEL ANOTE EM UM LOCAL SEPARADO AS RESPOSTAS DAS QUESTÕES NUMERADAS. CASO TENHA ALGUM IMPREVISTO, JÁ TEM AS RESPOSTAS ANOTADAS.

felipecdm04@gmail.com Mudar de conta

Não compartilhado

Rascunho salvo.

* Indica uma pergunta obrigatória

Horário de Inicio: *

Horário

18 : 56

*

Nome e sobrenome

Luiz Felipe Miguel Custodio

Autorizo que os dados pessoais acima informados, sejam transferidos à suboperadora Google localizada em Questionário de candidatura a vaga - Formulários Google (https://docs.google.com/forms/d/1aGO9f8KzLCS0wbkDVNvRicqVJoG1IqKe6GiWuWPQNYo/edit) para fins de armazenamento de dados, sendo garantidos os direitos, princípios e salvaguardas estabelecidos pelo regime da LGPD. Confira a Política de Privacidade do Google através do link: https://policies.google.com/privacy/frameworks?hl=pt-BR * 1 ponto

- (●) Sim
- ( ) Não

1. TROMBETA está para TOCAR assim como LIVRO está para: 1 ponto

- ○ 1. Brincar
- ◉ 2. Ler
- ○ 3. Música
- ○ 4. Palavras
- ○ 5. Descanso
- ○ Outro:

Limpar seleção

2. AUTOMÓVEL está para RODA assim como CAVALO está para: 1 ponto

- ○ 1. Perna
- ○ 2. Cauda
- ◉ 3. Galope
- ○ 4. Carroça
- ○ 5. Dirigir

Limpar seleção

3. Que número vem a seguir nesta série? 3 , 9 , 15 , 21 , ____ 1 ponto

27

4. VACA está para ESTÁBULO assim como HOMEM está para: 1 ponto

- ○ 1. Celeiro
- ○ 2.Leite
- ◉ 3. Casa
- ○ 4. Fazenda
- ○ 5. Restaurante

Limpar seleção

5. 1 , 2 , 3 , 4 , 5 , 6 , 7 , 8 , 9 , 10 , 11 , 12 , 13 , 14 , 15 ,16 Qual número é o sétimo número depois do número exatamente anterior ao 6 ? _____ 1 ponto

11

6. Estas palavras podem ser ordenadas de maneira a formar uma sentença. Se a frase for verdadeira, escreva V. Se for falsa escreva F. QUEIMAR MADEIRA NÃO SE PODE SECA 1 ponto

- ◉ V
- ○ F
- ○ Outro:

Limpar seleção

7. Estas palavras podem ser ordenadas de maneira a formar uma sentença. Se a frase for verdadeira, escreva V. Se for falsa escreva F. EM FLUTUAM BARCOS NUNCA ÁGUA 1 ponto

- ○ V
- ◉ F

Limpar seleção

8. Que número vem a seguir nesta série? 1 , 3 , 5 , 7 1 ponto

9

9. Estas palavras podem ser ordenadas de maneira a formar uma sentença. Se a frase for verdadeira, escreva V. Se for falsa escreva F. UMA BOLA JOGADO COM FUTEBOL É 1 ponto

- ◉ V
- ○ F

Limpar seleção

10. NEGLIGENTE significa: 1 ponto

- ◉ 1. Descuidado
- ○ 2. Cauteloso
- ○ 3. insignificante
- ○ 4. cuidadoso
- ○ Outro:

Limpar seleção

11. João tem 10 reais. Se tivesse 3 reais menos, teria a metade da quantia total de Jorge. Quanto Jorge tem a mais que João? 1 ponto

- ○ A. 7 reais
- ◉ B. 4 reais
- ○ C. 2 reais
- ○ D. 13 reais

Limpar seleção

12. ELE está para ELE (lhe), assim como ELA está para: 1 ponto

- ○ 1. me
- ○ 2. lhes
- ○ 3. dela
- ◉ 4. ela (lhe)
- ○ 5. seu

Limpar seleção

13. Qual objeto não pertence a este grupo? 1 ponto

- ○ 1. Rádio
- ○ 2. Bateria
- ◉ 3. Caldeira
- ○ 4. Telefone

Limpar seleção

14. Qual objeto não pertence a este grupo? 1 ponto

- ○ 1. Sabre
- ○ 2. Espada
- ○ 3. Foice
- ○ 4. Lança
- ◉ 5. Alfange
- ○ Outro:

Limpar seleção

15. Somente as aves possuem penas, assim sendo qual é o certo? 1 ponto

- ○ 1. As aves mudam as penas na primavera
- ○ 2. Todas as penas são brilhantes
- ◉ 3. As cobras não possuem penas

Limpar seleção

16. Qual a palavra não pertence a este grupo? 1 ponto

- ○ 1. Arquiteto
- ○ 2. Construtor
- ○ 3. Encanador
- ◉ 4. Médico

Limpar seleção

17. Que número vem a seguir nesta série ? 90, 85, 75, 60, 40 1 ponto

15

18. Que número vem a seguir nesta série?22, 33, 44, 55, 66 1 ponto

77

19. BOTÂNICO está para SOCIÓLOGO assim como PLANTA está para: 1 ponto

- ○ 1. Mulher
- ○ 2. Problema
- ○ 3. Sociedade
- ◉ 4. Sociologia
- ○ Outro:

Limpar seleção

20. Se uma pessoa está PERTURBADA, está: 1 ponto

- ○ 1. Ignorante
- ○ 2. Maníaca
- ○ 3. Traumatizada
- ◉ 4. Confusa

Limpar seleção

21. FIO está para TECIDO assim como ARAME está para: 1 ponto

- ○ 1. Firme
- ○ 2. Rádio
- ○ 3. Corda
- ○ 4. Peneira
- ◉ 5. Metal
- ○ Outro:

Limpar seleção

22. HIGIENE tem por objetivo: 1 ponto

- ○ 1. Água
- ◉ 2. Saúde
- ○ 3. Porcelana
- ○ 4. Religiosidade

Limpar seleção

23. Que letra vem a seguir nesta série? A, C, E, G, I, ____ 1 ponto

k

24. Qual é o número errado nesta série?1, 19, 8, 5, 145, 127, _____ 1 ponto

Sua resposta

25. Na palavra INARMONIOSO, marque a letra mais distante da primeira letra do alfabeto na mesma distância em que o segundo I está do primeiro I 1 ponto

Sua resposta

26. Qual a letra não pertence a esta série? Z, Y, X, Q, W, V, _____ 1 ponto

Sua resposta

27. 1 ponto

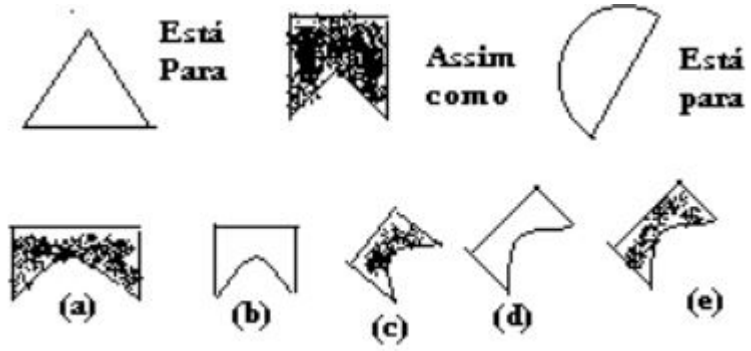

- A
- B
- C
- D
- E
- Outro:

28. Estas palavras podem ser ordenadas de maneira a formar uma sentença. Se a frase for verdadeira, escreva V. Se for falsa escreva F.
DESTRUIR BOMBARDEIO CIDADES NÃO PODEM COM HOMENS

1 ponto

- V
- F
- Outro:

29. Que número vem a seguir nesta série? 18, 12, 15, 10, 12, 8 _____

1 ponto

Sua resposta

30. Se A e B são letras, escreva C, a menos que 5 e 5 somados resultem 10, em cujo caso nada escreva mas apenas D: _____

1 ponto

Sua resposta

31. Estas palavras podem ser ordenadas de maneira a formar uma sentença. Se a frase for verdadeira, escreva V. Se for falsa escreva F.
DENTES NÃO SÃO FALSOS VERDADEIROS DENTES

1 ponto

- V
- F
- Outro:

32. 1 ponto

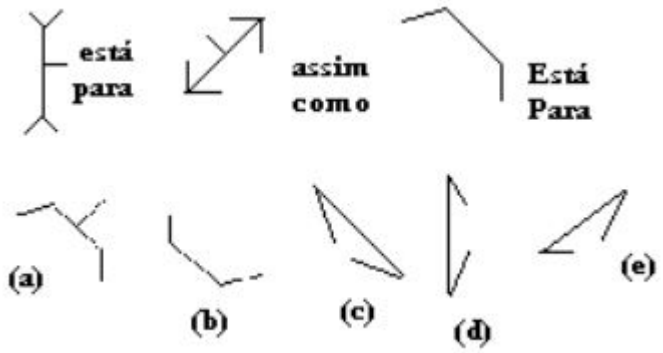

- A
- B
- C
- D
- E
- Outro:

33. 1 ponto

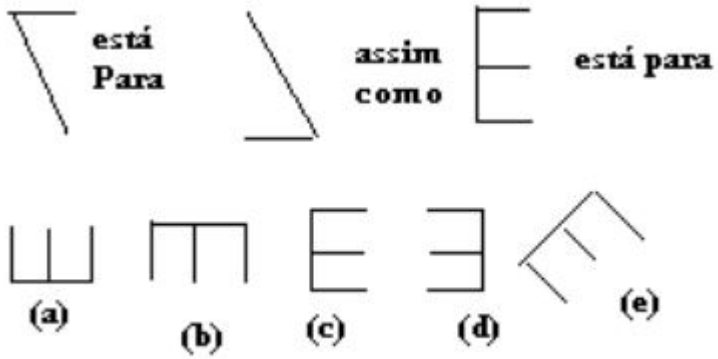

- A
- B
- C
- D
- E
- Outro:

34. Qual é o número errado nesta série? 2, 6, 17, 54, 162 1 ponto

Sua resposta

35. Que letra vem a seguir nesta série?A, C, F, J, _____ 1 ponto

Sua resposta

36. 1 ponto

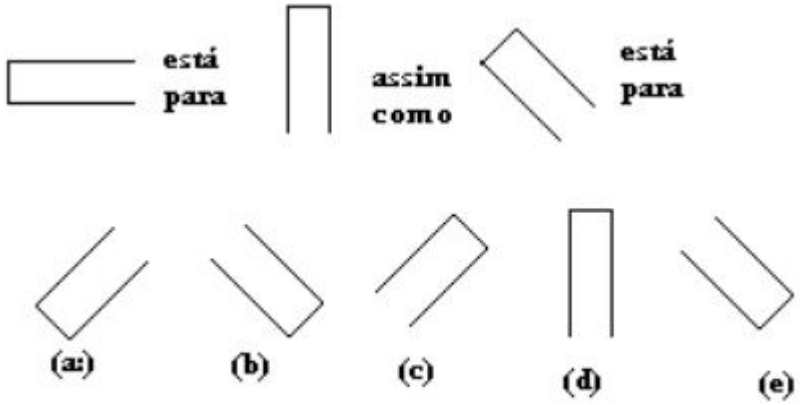

- A
- B
- C
- D
- E
- Outro:

37. Que número vem a seguir nesta série? 21, 20, 18, 15, 11 _____ 1 ponto

Sua resposta

38. SUL está para NOROESTE assim como OESTE está para: 1 ponto

- 1. Norte
- 2. Sudoeste
- 3. Nordeste
- 4. Sudeste
- Outro:

39. Qual o número não pertence a esta série? 2, 4, 100, 38, 20, 7 _____ 1 ponto

Sua resposta

40. Qual a palavra não pertence a este grupo: 1 ponto

- 1. Pesar
- 2. Tristeza
- 3. Melancolia
- 4. Exéquias
- Outro:

41. Que letra vem a seguir nesta série?A, C, B, D, F, E, G _____ 1 ponto

Sua resposta

42. 1, 2, 3, 4, 5, 6, 7, 8, 9, 10, 11, 12, 13, 14, 15, 16, 17, 18, 19 Marque qual o número mais distante, anterior a 14, na série acima, na mesma distância em que a letra K se situa depois de F, na ordem alfabética _____ 1 ponto

Sua resposta

43. Se todos os homens usam paletó, então homens grandes usam: 1 ponto

- 1. Paletós grandes
- 2. Paletós menores
- 3. Paletós
- 4. Poucos paletós

44. Que número vem a seguir nesta série?18, 24, 21, 27, 34, 30, _____ 1 ponto

Sua resposta

45. Os nazistas SAQUEARAM as cidades por meio de: 1 ponto

- 1. Canhões
- 2. Incêndio premeditado
- 3. destruição
- 4. roubo
- 5. luta generalizada

46. Que número vem a seguir nesta série: 66, 63, 57, 45, _____ 1 ponto

Sua resposta

47. 1 ponto

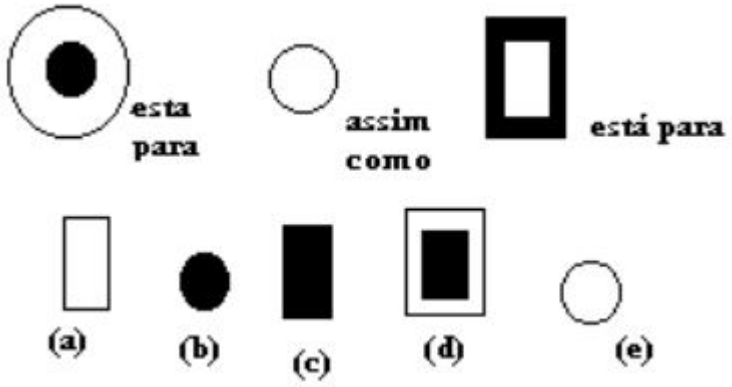

- A
- B
- C
- D
- E
- Outro:

48. Que número vem a seguir nesta série? 2, 9, 6, 7, 18, 5, _____ 1 ponto

Sua resposta

49. PLANO está para SÓLIDO assim como LINHA está para: 1 ponto

- 1. Quadrado
- 2. Círculo
- 3. Ângulo
- 4. Retângulo
- 5. Plano
- Outro:

50. Quantos quilômetros um cachorro pode correr em 3 minutos, se ele percorrer a metade da velocidade de um carro a 40 KM horários? 1 ponto

Sua resposta

51. Uma canoa sempre tem: 1 ponto

- 1. Remo
- 2. Vela
- 3. Água
- 4. Cabo de atração
- 5. Comprimento

52. Que número vem a seguir nesta série?65, 68, 72, 77, 83, ____ 1 ponto

Sua resposta

53. Quantas letras estão perto das vogais, mas depois de K ou R? P A U L E G K A T L O L R Q O Z _____ 1 ponto

Sua resposta

54. Que número vem a seguir nesta série? 2, A, 9, B, 6, C, 13, D _____ 1 ponto

Sua resposta

55. Na linha abaixo, quantas letras vem depois de K, mas ambas antes de R ou depois de T? A A B K M X J T T V C R R P L _____ 1 ponto

Sua resposta

56. 20 Homens podem cavar 40 buracos em 60 dias. Assim sendo , em quantos dias 10 homens podem cavar 20 buracos? 1 ponto

Sua resposta

57. Nesta série, quantas letras vem antes de um número ímpar e exatamente depois de um número maior que 6? Z, I, 9, A, 4, B, 3, 14, 19, C, 8, 9, B, 5, D, 12, E, 17 _____ 1 ponto

Sua resposta

58. Suponha que São Paulo lidere a confederação de futebol e Ribeirão Preto esteja em quinto lugar, enquanto Campinas se encontra entre as duas. Se Bauru está na frente de Ribeirão Preto e Jundiaí está logo após Campinas, qual destas cidades está em segundo lugar? 1 ponto

- 1. Jundiaí
- 2. Ribeirão Preto
- 3. Bauru
- 4. Campinas
- 5. São Paulo

59. Uma das séries abaixo está em ordem inversa à outra, com exceção de um número. Escreva-o abaixo: 1, 2, 3 - 1, 3, 2 1 ponto

Sua resposta

60. Um parecer INTELIGENTE é: 1 ponto

- 1. Mau parecer
- 2. Compreensivo
- 3. Inteligível
- 4. Bom parecer
- 5. Repreensível

61. Qual a palavra não pertence a este grupo? 1 ponto

- 1. o
- 2. este
- 3. uma
- 4. ele
- 5. um

62. Qual destas palavras está mais próxima ao significado de É ? 1 ponto

- 1. Ser
- 2. São
- 3. Vive
- 4. Existe
- 5. Advindo

63. UM ARTILHEIRO é um: 1 ponto

- 1. Soldado
- 2. Torso
- 3. Caçador
- 4. Vaso

64. TRINCO está para TRANCO, assim como BRINCO está para: 1 ponto

- 1. Negro
- 2. Banco
- 3. Tramo
- 4. Branco
- 5. Preso
- Outro:

65. INFLEXÍVEL é o inverso de: 1 ponto

- 1. Estúpido
- 2. Sem flecha
- 3. Dócil
- 4. Pertinaz

66. Metade dos vencimentos de um garçom e mais dez provêm de gorjetas. Se ele ganha oitenta reais, quanto recebeu de gorjetas? 1 ponto

Sua resposta

67. Qual destas palavras está mais próxima do significado de OPULENTO? 1 ponto

- 1. Exposto
- 2. Pedra Preciosa
- 3. Rico
- 4. Desorientado num determinado sentido
- 5. Lacrimoso

68. Se um trem está três minutos atrasado e perde três segundos por minuto de velocidade, quantos minutos faltarão para que o trem fique atrasado uma hora? 1 ponto

Sua resposta

69. Qual destas palavras está mais próxima do significado de DELIR? 1 ponto

- 1. Permitir
- 2. Apagar
- 3. Arrendar
- 4. Saboroso
- 5. Asseado

70. As moças sempre tem: 1 ponto

- 1. Namorados
- 2. Roupas
- 3. Risadinhas
- 4. Cabelos
- 5. Aparência

71. Um trem correndo 30 km por hora está diante de outro que percorre 50 Km horários. Qual é a diferença em quilômetros entre os dois trens, se 15 minutos é o tempo suficiente para que o trem mais rápido alcance o mais vagaroso? 1 ponto

Sua resposta

72. AMUO tem significado mais semelhante a: 1 ponto

- 1. Escolha
- 2. Decoração
- 3. Doente
- 4. Ressentimento
- 5. Nódoa

73. Um trem completa metade de uma viagem a 30 quilômetros horários e a outra metade a 60 quilômetros por hora. Se o total da viagem compreende 20 quilômetros, quantos minutos o trem levou para completá-la? 1 ponto

Sua resposta

74. Escreva se sua resposta A B D está para C B A, assim como Q R T está para : _____ 1 ponto

Sua resposta

75. Se 2 é A e 6 é C e 8 é D e 12 é F , de que forma você soletrará a palavra FACADA, usando números ao invés de letras? 1 ponto

Sua resposta

76. Quando Tia Clara faz sopa, ela põe um feijão para cada ervilha. Se sua sopa contém um total de 300 ervilhas e feijões, quantas ervilhas há na sopa? 1 ponto

Sua resposta

77. Nenhum cachorro pode cantar, mas alguns cachorros podem falar. Se assim for então: 1 ponto

- 1. Alguns cachorros podem cantar
- 2. Todos os cachorros não podem cantar
- 3. Todos os cachorros não podem falar

78. Nenhum homem é bom, mas alguns não são maus. Assim sendo: 1 ponto

- 1. Todos os homens não são maus
- 2. Nenhum homem não é mau
- 3. Todos os homens não são bons

79. O rio A e o rio B, tem juntos uma extensão de 850 quilômetros e o rio B é 250 quilômetros menor que o rio A. Qual é a extensão do rio A? 1 ponto

Sua resposta

80. João e José foram as corridas de cavalos, onde João perdeu 68 reais nos primeiros páreos, perdeu no segundo páreo 6 reais mais do que havia perdido no primeiro. Mas no segundo perdeu 4 reais menos que José. Quanto José perdeu no segundo páreo? 1 ponto

Sua resposta

81. As meias sempre tem: 1 ponto

- 1. Sensualidade
- 2. Costuras
- 3. Ligas
- 4. Peso
- 5. Transparência

82. Que número vem a seguir nesta série? 9, 7, 8, 6, 7, 5, ____ 1 ponto

Sua resposta

83. Um cacho de bananas tem um terço a mais do que tem um outro cacho. Se o segundo cacho tem 3 bananas menos que o primeiro, quantas bananas tem o primeiro cacho? 1 ponto

Sua resposta

84. 1 ponto

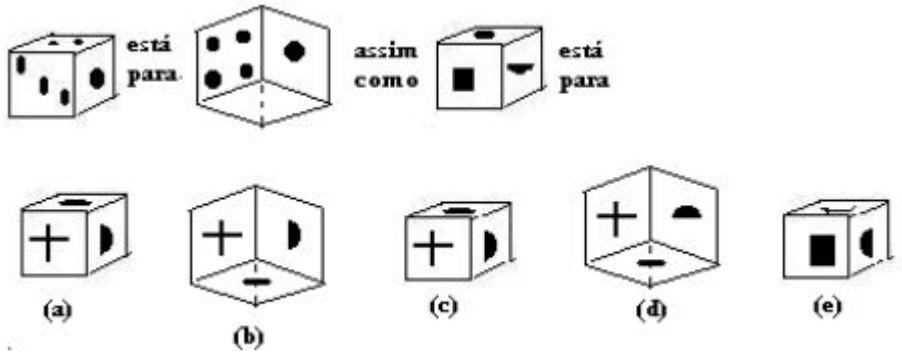

- A
- B
- C
- D
- E
- Outro:

85. Pássaros só podem voar e saltar, mas as minhocas rastejar. Assim sendo: 1 ponto

- 1. Pássaros comem minhocas
- 2. Pássaros não rastejam
- 3. Pássaros às vezes rastejam

86. As caixas sempre possuem: 1 ponto

- 1. Ângulo
- 2. Forma
- 3. Madeira
- 4. Barbante
- Outro:

87. Que número é tanto maior que 10, quanto menor que a metade de 30 mais 10? 1 ponto

Sua resposta

88. Sérgio recebe o dobro da cota de lucros recebida igualmente por seus três outros sócios. Qual é a fração de Sérgio referente ao lucro total? 1 ponto

Sua resposta

89. PÁSSARO está para PEIXE, assim como AEROPLANO está para: 1 ponto

- 1. Barco
- 2. Baleia
- 3. Dóri
- 4. Navio
- 5. Submarino
- Outro:

90. Estas palavras podem ser ordenadas de maneira a formar uma sentença. Se a frase for verdadeira, escreva V. Se for falsa escreva F. UM EM SÃO NÚMEROS QUE MAIS LIVROS LIVRO

1 ponto

- ○ V
- ○ F
- ○ Outro:

Horário de Término: *

Horário

:

Envie uma carta de apresentação ou seu currículo

Sua resposta

Enviar

Limpar formulário

Nunca envie senhas pelo Formulários Google.

Este formulário foi criado em AOKI Sistemas. Denunciar abuso

Google Formulários