2015年全国硕士研究生招生考试

计算机科学与技术学科联考

计算机学科专业基础综合试题

一、单项选择题：1～40小题，每小题2分，共80分。下列每题给出的四个选项中。只有一个选项符合题目要求。

1．已知程序如下：

```
int S(int n)
{       return(n<=0)?0：s(n-1)+n；        }
void main(       )
{       cout<<S(1)；        }
```

程序运行时使用栈来保存调用过程的信息，自栈底到栈顶保存的信息依次对应的是

A．main(　)→S(1)→S(0)　　B．S(0)→S(1)→main(　)

C．main(　)→S(0)→S(1)　　D．S(1)→S(0)→main(　)

2．先序序列为a，b，c，d的不同二叉树的个数是

A．13　　B．14　　C．15　　D．16

3．下列选项给出的是从根分别到达两个叶结点路径上的权值序列，能属于同一棵哈夫曼树的是

A．24，10，5和24，10，7　　B．24，10，5和24，12，7

C．24，10，10和24，14，11　　D．24，10，5和24，14，6

4．现有一棵无重复关键字的平衡二叉树(AVL树)，对其进行中序遍历可得到一个降序序列。下列关于该平衡二叉树的叙述中，正确的是

A．根结点的度一定为2　　B．树中最小元素一定是叶结点

C．最后插入的元素一定是叶结点D．树中最大元素一定无左子树

5．设有向图G=(V，E)，顶点集V={v_0，v_1，v_2，v_3}，边集E：{<v_0，v_1>，<v_0，v_2>，<v_0，v_3>，<v_1，v_3>}。若从顶点v_0。开始对图进行深度优先遍历，则可能得到的不同遍历序列个数是

A．2　　B．3

C．4　　D．5

6．

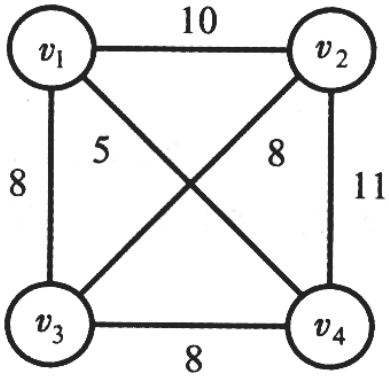

求下面带权图的最小(代价)生成树时，可能是克鲁斯卡尔(Kruskal)算法第2次选中但不是普里姆(Prim)算法(从v_4开始)第2次选中的边是

A．(v_1，v_3)　　B．(v_1，v_4)

C．(v_2，v_3)　　D．(v_3，v_4)

7．下列选项中，不能构成折半查找中关键字比较序列的是

A．500，200，450，180　　B．500，450，200，180

C．180，500，200，450　　D．180，200，500，450

R．已知字符串s为“abaabaabacacaabaabcc”，模式串t为“abaabc5’。采用KMP算法进行匹配，第一次出现“失配”(s[i]≠t[j])时，i=j=5，则下次开始匹配时，i和j的值分别是

A．i=1，j=0　　B．i=5，j=0

C．i=5，j=2　　D．i=6，j=2

9．下列排序算法中，元素的移动次数与关键字的初始排列次序无关的是

A．直接插入排序　　B．起泡排序

C．基数排序　　D．快速排序

10．已知小根堆为8，15，10，21，34，16，12，删除关键字8之后需重建堆，在此过程中，关键字之间的比较次数是

A．1　　B．2

C．3　　D．4

11．希尔排序的组内排序采用的是

A．直接插入排序　　B．折半插入排序

C．快速排序　　D．归并排序

12．计算机硬件能够直接执行的是

Ⅰ．机器语言程序　Ⅱ．汇编语言程序　Ⅲ．硬件描述语言程序

A．仅Ⅰ　　B．仅Ⅰ、Ⅱ

C．仅Ⅰ、Ⅲ　　D．Ⅰ、Ⅱ、Ⅲ

13．由3个“1”和5个“0”组成的8位二进制补码，能表示的最小整数是

A．-126　　B．-125

C．-32　　D．-3

14．下列有关浮点数加减运算的叙述中，正确的是

Ⅰ．对阶操作不会引起阶码上溢或下溢

Ⅱ．右规和尾数舍入都可能引起阶码上溢

Ⅲ．左规时可能引起阶码下溢

Ⅳ．尾数溢出时结果不一定溢出

A．仅Ⅱ、Ⅲ　　B．仅Ⅰ、Ⅱ、Ⅳ

C．仅Ⅰ、Ⅲ、Ⅳ　　D．Ⅰ、Ⅱ、Ⅲ、Ⅳ

15．假定主存地址为32位，按字节编址，主存和Cache之间采用直接映射方式，主存块大小为4个字，每字32位，采用回写(Write Back)方式，则能存放4K字数据的Cache的总容量的位数至少是

A．146K　　B．147K

C．148K　　D．158K

16．假定编译器将赋值语句“x=x+3；”转换为指令“add xaddr，3”，其中，xaddr是x对应的存储单元地址。若执行该指令的计算机采用页式虚拟存储管理方式，并配有相应的TLB，且Cache使用直写(Write Through)方式，则完成该指令功能需要访问主存的次数至少是

A．0　　B．1

C．2　　D．3

17．下列存储器中，在工作期间需要周期性刷新的是

A．SRAM　　B．SDRAM

C．ROM　　D．FLASH

18．某计算机使用4体交叉编址存储器，假定在存储器总线上出现的主存地址(十进制)序列为8005，8006，8007，8008，8001，8002，8003，8004，8000，则可能发生访存冲突的地址对是

A．8004和8008　　B．8002和8007

C．8001和8008　　D．8000和8004

19．下列有关总线定时的叙述中，错误的是

A．异步通信方式中，全互锁协议的速度最慢

B．异步通信方式中，非互锁协议的可靠性最差

C．同步通信方式中，同步时钟信号可由各设备提供

D．半同步通信方式中，握手信号的采样由同步时钟控制

20．若磁盘转速为7200转/分，平均寻道时间为8 ms，每个磁道包含1000个扇区，则访问一个扇区的平均存取时间大约是

A．8.1 ms　　B．12.2 ms

C．16.3 ms　　D．20.5 ms

21．在采用中断I/O方式控制打印输出的情况下，CPU和打印控制接口中的I/O端口之间交换的信息不可能是

A．打印字符　　B．主存地址

C．设备状态　　D．控制命令

22．内部异常(内中断)可分为故障(fault)、陷阱(trap)和终止(abort)三类。下列有关内部异常的叙述中，错误的是

A．内部异常的产生与当前执行指令相关

B．内部异常的检测由CPU内部逻辑实现

C．内部异常的响应发生在指令执行过程中

D．内部异常处理后返回到发生异常的指令继续执行

23．处理外部中断时，应该由操作系统保存的是

A．程序计数器(PC)的内容　　B．通用寄存器的内容

C．快表(TLB)中的内容　　D．Cache中的内容

24．假定下列指令已装入指令寄存器，则执行时不可能导致CPU从用户态变为内核态(系统态)的是

A．DIV R0，R1　　；(R0)/(R1)→R0

B．INT n　　；　产生软中断

C．NOT R0　　；寄存器R0的内容取非

D．MOV R0，addr；把地址addr处的内存数据放入寄存器R0中

25．下列选项中，会导致进程从执行态变为就绪态的事件是

A．执行P(wait)操作　　B．申请内存失败

C．启动I/O设备　　D．被高优先级进程抢占

26．若系统S1采用死锁避免方法，S2采用死锁检测方法。下列叙述中，正确的是

Ⅰ．S1会限制用户申请资源的顺序，而S2不会

Ⅱ．S1需要进程运行所需资源总量信息，而S2不需要

Ⅲ．S1不会给可能导致死锁的进程分配资源，而S2会

A．仅Ⅰ、Ⅱ　　B．仅Ⅱ、Ⅲ　　C．仅Ⅰ、Ⅲ　D．Ⅰ、Ⅱ、Ⅲ

27．系统为某进程分配了4个页框，该进程已访问的页号序列为2，0，2，9，3，4，2，8，2，4，8，4，5。若进程要访问的下一页的页号为7，依据LRU算法，应淘汰页的页号是

A．2　　B．3

C．4　　D．8

28．在系统内存中设置磁盘缓冲区的主要目的是

A．减少磁盘I/O次数　　B．减少平均寻道时间

C．提高磁盘数据可靠性　　D．实现设备无关性

29．在文件的索引节点中存放直接索引指针10个，一级和二级索引指针各1个。磁盘块大小为1 KB，每个索引指针占4个字节。若某文件的索引节点已在内存中，则把该文件偏移量(按字节编址)为1234和307400处所在的磁盘块读入内存，需访问的磁盘块个数分别是

A．1、2　　B．1、3　　C．2、3　D．2、4

30．在请求分页系统中，页面分配策略与页面置换策略不能组合使用的是

A．可变分配，全局置换　　B．可变分配，局部置换

C．固定分配，全局置换　　D．固定分配，局部置换

31．文件系统用位图法表示磁盘空间的分配情况，位图存于磁盘的32～127号块中，每个盘块占1024个字节，盘块和块内字节均从0开始编号。假设要释放的盘块号为409612，则位图中要修改的位所在的盘块号和块内字节序号分别是

A．81、1　　B．81、2

C．82、1　　D．82、2

32．某硬盘有200个磁道(最外侧磁道号为0)，磁道访问请求序列为：130，42，180，15，199，当前磁头位于第58号磁道并从外侧向内侧移动。按照SCAN调度方法处理完上述请求后，磁头移过的磁道数是

A．208　　B．287

C．325　　D．382

33．通过POP3协议接收邮件时，使用的传输层服务类型是

A．无连接不可靠的数据传输服务

B．无连接可靠的数据传输服务

C．有连接不可靠的数据传输服务

D．有连接可靠的数据传输服务

34．

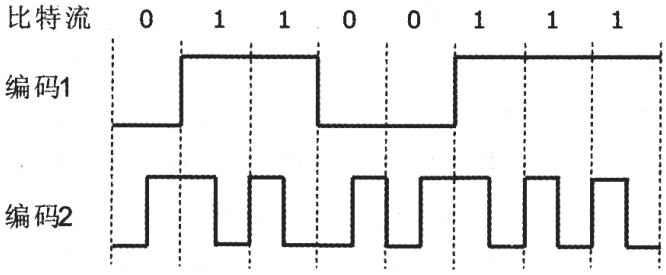

使用两种编码方案对比特流01100111进行编码的结果如下图所示，编码1和编码2分别是

A．NRZ和曼彻斯特编码　　B．NRZ和差分曼彻斯特编码

C．NRZI和曼彻斯特编码　　D．NRZI和差分曼彻斯特编码

35．主机甲通过128 kbps卫星链路，采用滑动窗口协议向主机乙发送数据，链路单向传播延迟为250 ms，帧长为1000字节。不考虑确认帧的开销，为使链路利用率不小于80%，帧序号的比特数至少是

A．3　　B．4　　C．7　　D．8

36．下列关于CSMA/CD协议的叙述中，错误的是

A．边发送数据帧，边检测是否发生冲突

B．适用于无线网络，以实现无线链路共享

C．需要根据网络跨距和数据传输速率限定最小帧长

D．当信号传播延迟趋近0时，信道利用率趋近100％

37．下列关于交换机的叙述中，正确的是

A．以太网交换机本质上是一种多端口网桥

B．通过交换机互连的一组工作站构成一个冲突域

C．交换机每个端口所连网络构成一个独立的广播域

D．以太网交换机可实现采用不同网络层协议的网络互联

38．某路由器的路由表如下表所示：

目的网络	下一跳	接口
169.96.40.0/23	176.1.1.1	S1
169.96.40.0/25	176.2.2.2	S2
169.96.40.0/27	176.3.3.3	S3
0.0.0.0/0	176.4.4.4	S4

若路由器收到一个目的地址为169.96.40.5的IP分组，则转发该IP分组的接口是

A．S1　　B．S2

C．S3　　D．S4

39．主机甲和主机乙新建一个TCP连接，甲的拥塞控制初始阈值为32 KB，甲向乙始终以MSS=1 KB大小的段发送数据，并一直有数据发送；乙为该连接分配16 KB接收缓存，并对每个数据段进行确认，忽略段传输延迟。若乙收到的数据全部存入缓存，不被取走，则甲从连接建立成功时刻起，未发生超时的情况下，经过4个RTT后，甲的发送窗口是

A．1 KB　　B．8KB　　C．16KB　D．32KB

40．某浏览器发出的HTTP请求报文如下：

```
GET/index.html HTTP/1.1
Host: www.test.edu.cn
Connection : Close
Cookie: 123456
```

下列叙述中，错误的是

A．该浏览器请求浏览index.html

B．index,html存放在www.test.edu.cn上

C．该浏览器请求使用持续连接

D．该浏览器曾经浏览过www.test.edu.cn

二、综合应用题：41～47小题，共70分。

41．

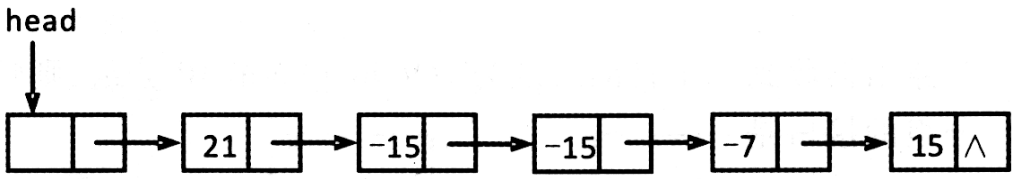

(15分)用单链表保存m个整数，结点的结构为：[data | link]，且|data|≤n(n为正整数)。现要求设计一个时间复杂度尽可能高效的算法，对于链表中data的绝对值相等的结点，仅保留第一次出现的结点而删除其余绝对值相等的结点。例如，若给定的单链表head如下：

则删除结点后的head为：

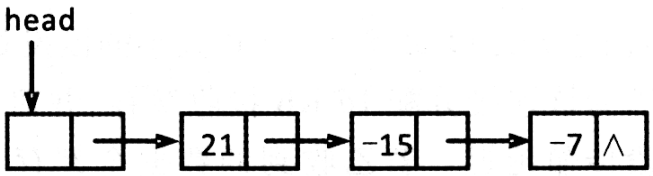

要习之：

(1)给出算法的基本设计思想。

(2)使用C或C++语言，给出单链表结点的数据类型定义。

(3)根据设计思想，采用C或C++语言描述算法，关键之处给出注释。

(4)说明你所设计算法的时间复杂度和空间复杂度。

42．

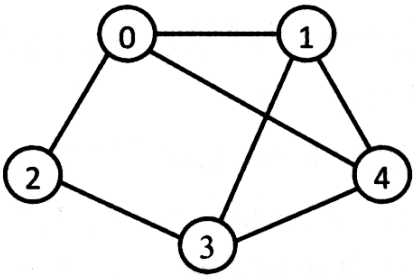

(8分)已知含有5个顶点的图G如下图所示。

请回答下列问题。

(1)写出图G的邻接矩阵A(行、列下标均从0开始)。

(2)求A^2，矩阵A^2中位于0行3列元素值的含义是什么?

(3)若已知具有n(n≥2)个顶点的图的邻接矩阵为B，则B^m(2≤m≤n)中非零元素的含义是什么?

43．

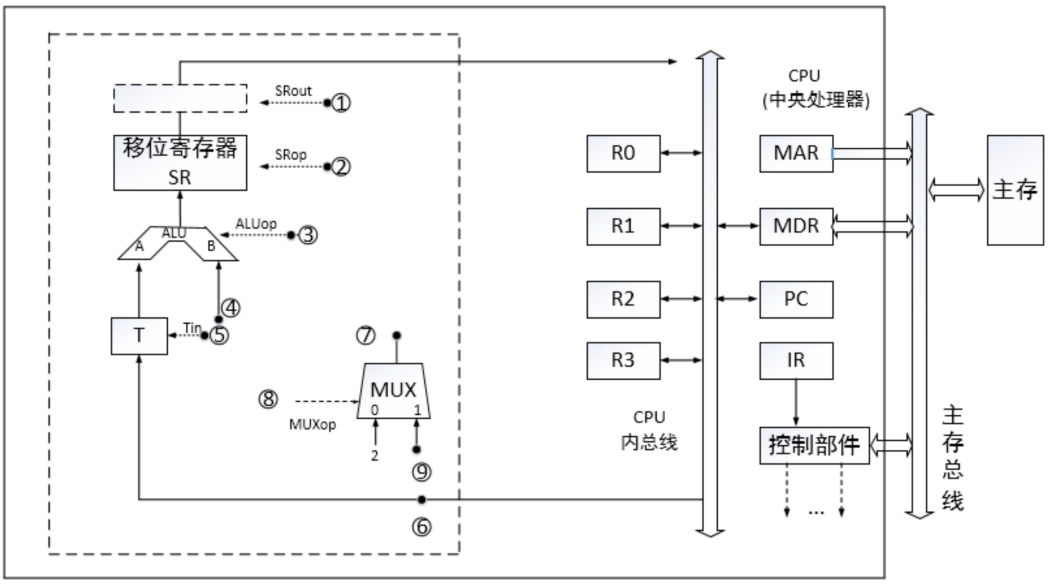

(13分)某16位计算机的主存按字节编址，存取单位为16位；采用16位定长指令字格式；CPU采用单总线结构，主要部分如下图所示。图中R0～R3为通用寄存器；T为暂存器；SR为移位寄存器，可实现直送(mov)、左移一位(left)和右移一位(right)3种操作，控制信号为SRop，SR的输出由信号SRout控制；ALU可实现直送A(mova)、A加B(add)、A减B(sub)、A与B(and)、A或B(or)、非A(not)、A加l(ine)7种操作，控制信号为ALUop。

请回答下列问题。

(1)图中哪些寄存器是程序员可见的?为何要设置暂存器T?

(2)控制信号ALUop和SRop的位数至少各是多少?

(3)控制信号SRout所控制部件的名称或作用是什么?

(4)端点①～⑨中，哪些端点须连接到控制部件的输出端?

(5)为完善单总线数据通路，需要在端点①～⑨中相应的端点之间

添加必要的连线。写出连线的起点和终点，以正确表示数据的流动方向。

(6)为什么二路选择器MUX的一个输入端是2?

44．

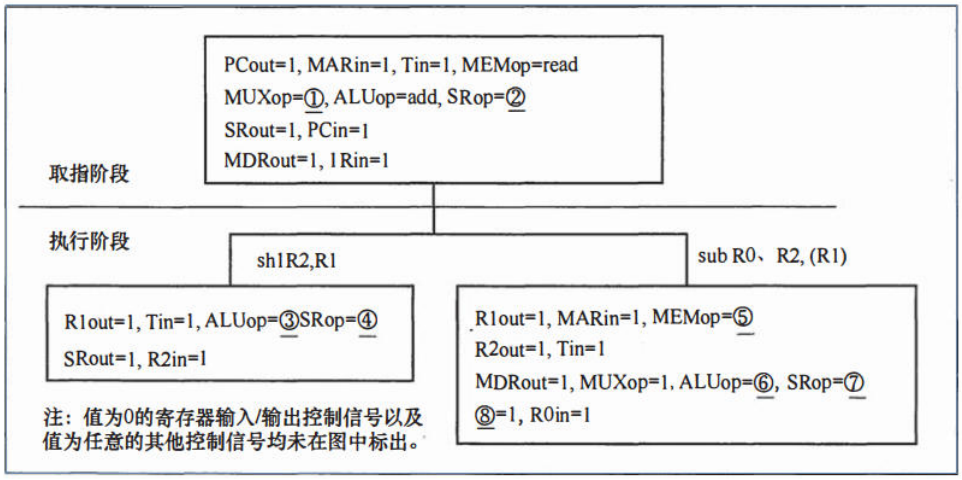

(10分)题43中描述的计算机，其部分指令执行过程的控制信号如题44图a所示。

题44图a部分指令的控制信号

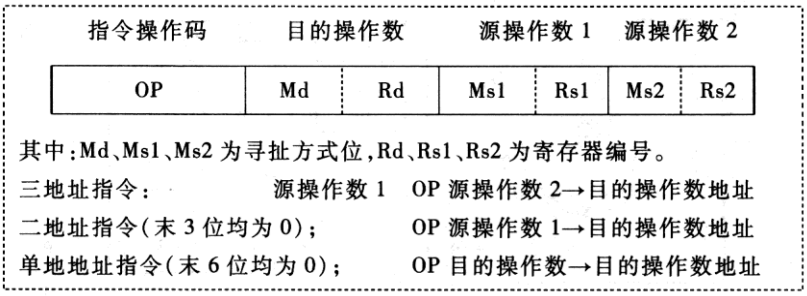

该机指令格式如题44图b所示，支持寄存器直接和寄存器间接两种寻址方式，寻址方式位分别为0和1，通用寄存器R0～R3的编号分别为0、1、2和3。

题44图b指令格式

请回答下列问题。

(1)该机的指令系统最多可定义多少条指令?

(2)假定inc、shl和sub指令的操作码分别为01H、02H和03H，则以下指令对应的机器代码各是什么?

①inc R1 ；(R1)+1→R1

②sh1 R2，R1 ；(R1)<<1→R2

③sub R3，(R1)，R2 ；((R1))-(R2)→R3

(3)假设寄存器x的输入和输出控制信号分别记为Xin和Xout，其值为1表示有效，为0表示无效(例如，PCout=1表示PC内容送总线)；存储器控制信号为MEMop，用于控制存储器的读(read)和写(write)操作。写出题44图a中标号①～⑧处的控制信号或控制信号取值。

(4)指令“sub R1，R3，(R2)”和“inc R1”的执行阶段至少各需要多少个时钟周期?

45．(9分)有A、B两人通过信箱进行辩论，每个人都从自己的信箱中取得对方的问题，将答案和向对方提出的新问题组成一个邮件放人对方的信箱中。假设A的信箱最多放M个邮件，B的信箱最多放Ⅳ个邮件。初始时A的信箱中有x个邮件(0<x<M)，B的信箱中有y个邮件(0<y<N)。辩论者每取出一个邮件，邮件数减1。A和B两人的操作过程描述如下：

CoBegin

A {	B {
while(TRUE){	while(TRUE){
从 A 的信箱中取出一个邮件；	从 B 的信箱中取出一个邮件；
回答问题并提出一个新问题；	回答问题并提出一个新问题；
将新邮件放人 B 的信箱；	将新邮件放人 A 的信箱；
}	}
}	}

CoEnd

当信箱不为空时，辩论者才能从信箱中取邮件，否则等待。当信箱不满时，辩论者才能将新邮件放入信箱，否则等待。请添加必要的信号量和P、V(或wait、signal)操作，以实现上述过程的同步。要求写出完整的过程，并说明信号量的含义和初值。

46．(6分)某计算机系统按字节编址，采用二级页表的分页存储管理方式，虚拟地址格式如下所示：

10位	10位	12位
页目录号	页表索引	页内偏移量

请回答下列问题。

(1)页和页框的大小各为多少字节?进程的虚拟地址空间大小为多少页?

(2)假定页目录项和页表项均占4个字节，则进程的页目录和页表共占多少页?要求写出计算过程。

(3)若某指令周期内访问的虚拟地址为0100 0000H和0111 2048H，则进行地址转换时共访问多少个二级页表?要求说明坪由。

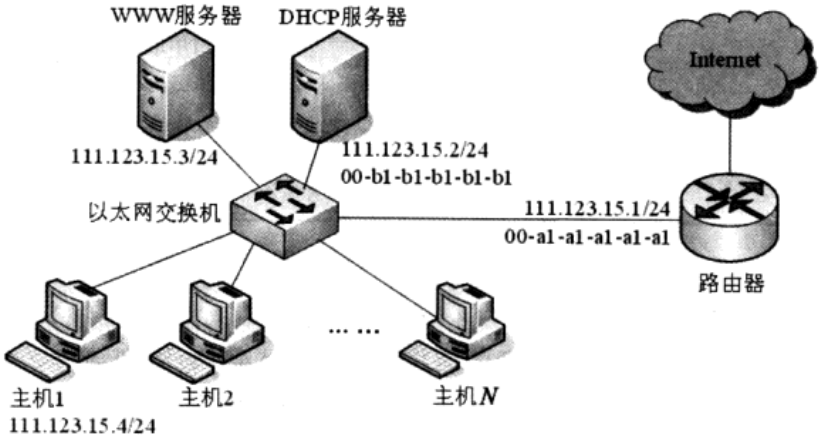

47(9分)某网络拓扑如题47图所示，其中路由器内网接口、DHCP服务器、WWW服务器与主机1均采用静态IP地址配置，相关地址信息见图中标注；主机2～主机N通过DHCP服务器动态获取IP地址等配置信息。

题47图

请回答下列问题。

(1)DHCP服务器可为主机2～主机N动态分配IP地址的最大范围是什么?主机2使用DHCP协议获取IP地址的过程中，发送的封装DHCP Discover报文的IP分组的源IP地址和目的IP地址分别是什么?

(2)若主机2的ARP表为空，则该主机访问Internet时，发出的第一个以太网帧的目的M&C地址是什么?封装主机2发往Internet的IP分组的以太网帧的目的MAC地址是什么?

(3)若主机1的子网掩码和默认网关分别配置为255.255.255.0和111.123.15.2，则该主机是否能访问WWW服务器?是否能访问Internet?请说明理由。