המכללה של תעשיית המוסיקה

מבחן סוף קורס- יסודות בנגינה והלחנה

רשום את האקורד בהתאם לצלילים הנתונים 10 נק'

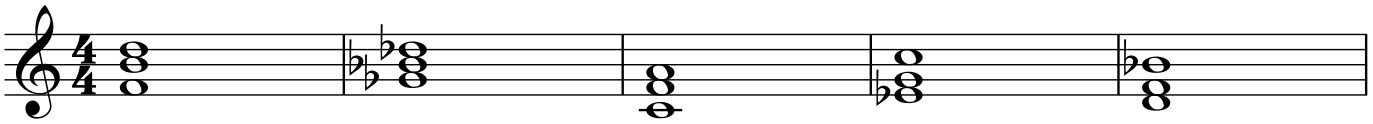

רשום את צלילי האקורד הנתון 10 נק'

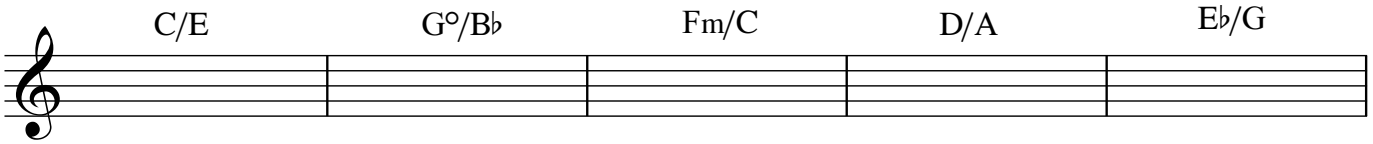

רשום את צלילי הספטאקורד הנתון 20 נק'

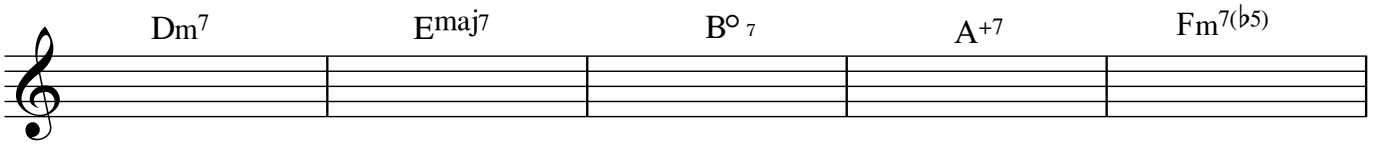

זהה את המודוסים הנתונים 10 נק'

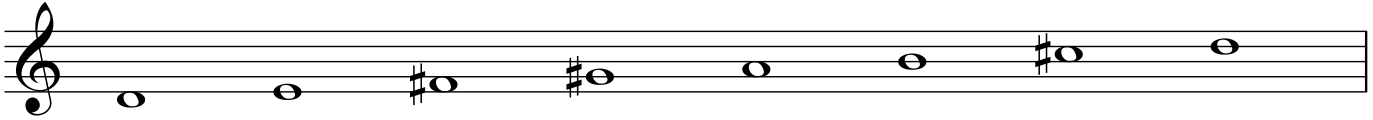

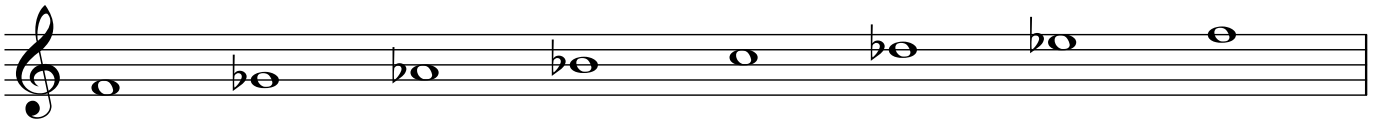

בנה מודוס לה מיקסולידי 5נק'

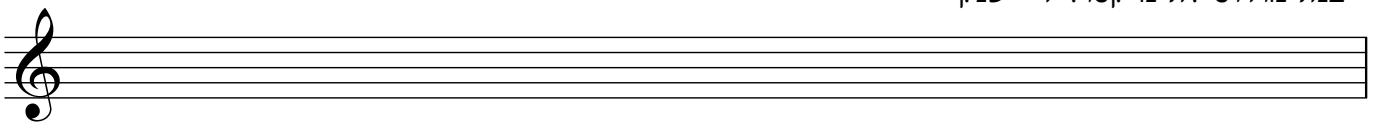

בנה מודוס מי דורי 5נק'

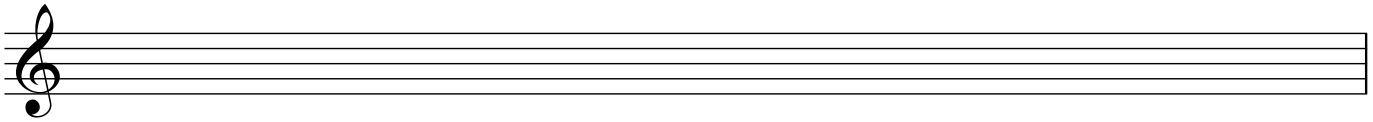

המכללה של תעשיית המוסיקה

רשום את האקורדים (בתווים ומעליהם הסימון באנגלית), בסולם סול מז'ור 10 נק'

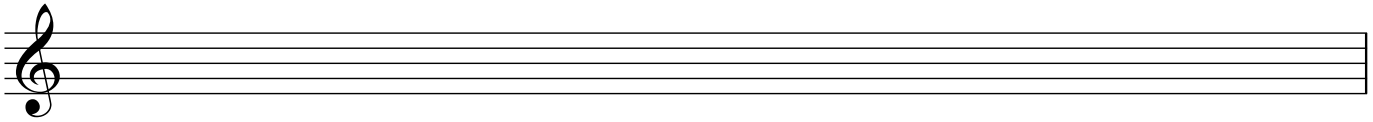

השלם את הצלילים על פי הדרגות הנתונות בסולם רה מינור 10 נק'

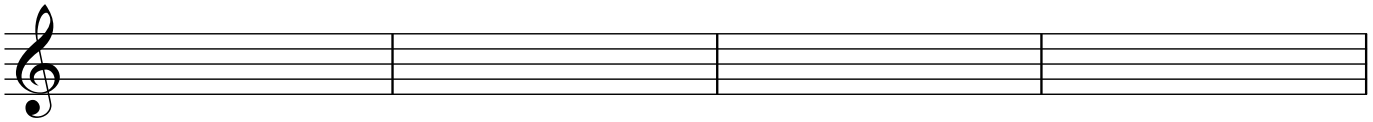

I VI II IV III V I

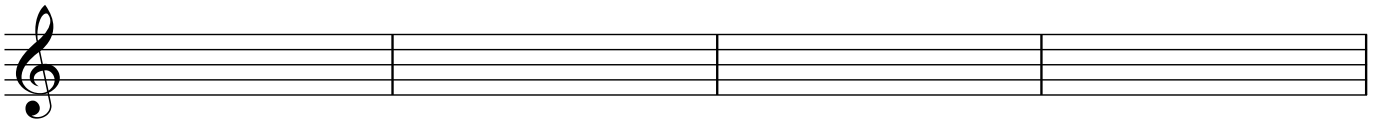

בנה מהלכים הרמוניים על פי הפונקציות הנתונות בסולם מי במול מז'ור 10 נק'

T SD D T

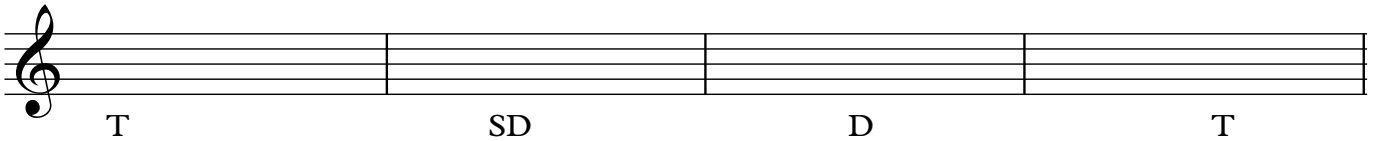

בנה מהלכים הרמוניים על פי הפונקציות הנתונות בסולם דו מינור 10 נק'

T SD D T