Prueba diagnóstica de teoría musical para alumnos de la cátedra de cellos de la orquesta sinfónica juvenil e infantil de yaritagua

Yaritagua - Yaracuy

A continuación se presentarán las siguientes preguntas para evaluar los conocimientos teórico musicales básicos del alumno:_____

Responder las siguientes preguntas marcando la respuesta que crea correcta

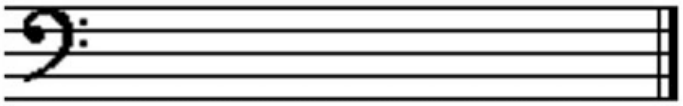

El conjunto de 5 líneas y 4 espacios donde se escribe la música se llama * P.1

- Negra
- Pentagrama
- Clave
- Compás

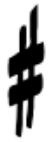

¿Cómo se llama este símbolo musical? * P.2

- Sostenido
- Becuadro
- Corchea
- Bemol

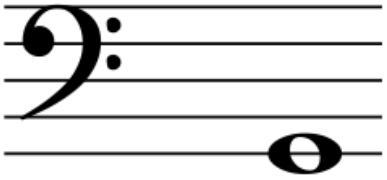

¿Qué nota es esta? * P.16

- fa
- mi
- la
- sol

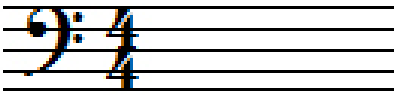

¿Qué figura vale 2 tiempos en un cifrado de 4 por 4? * P.19

- Blanca
- Redonda
- Negra
- Corchea

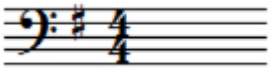

Indique en qué tonalidad **Mayor** son las siguientes armaduras de clave:

Respuesta:

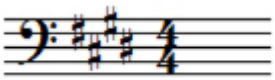

Respuesta:

Indique la **relativa menor** de las siguientes armaduras de clave

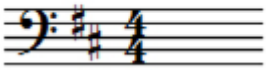

Armadura de Re

Respuesta:

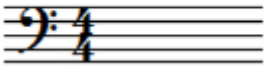

Armadura de Do

Respuesta