나의 수학 도장 수집판

열심히 공부하고 도장을 모아서 선물 쿠폰을 받아보세요!

1	2	3	4	5
6	7	8	9	10

10개 도장 달성!
작은 선물을 요청해보세요

11	12	13	14	15
16	17	18	19	20

20개 도장 달성!
귀여운 선물을 요청해보세요

21	22	23	24	25
26	27	28	29	30

30개 도장 달성!
예쁜 선물을 요청해보세요

31	32	33	34	35
36	37	38	39	40

40개 도장 달성!
특별한 선물을 요청해보세요

41	42	43	44	45
46	47	48	49	50

50개 도장 달성!
멋진 선물을 요청해보세요

51	52	53	54	55
56	57	58	59	60

축하해요! 60개 완성!
원하는 선물을 요청하세요

도장을 모두 모으면 아빠에게 멋진 선물을 요청할 수 있어요!

한자리 수 + 한자리 수 덧셈

1. 6 + 9 =

2. 8 + 3 =

3. 4 + 4 =

4. 4 + 5 =

5. 4 + 4 =

6. 4 + 6 =

7. 4 + 1 =

8. 9 + 3 =

9. 4 + 7 =

10. 3 + 9 =

✨ 스스로에게 '참 잘했어요!' 별점을 매겨보세요! ☆☆☆☆☆

✍ 문제를 다 풀었다면 도장 수집판에 도장을 찍어보세요! ✍

한자리 수 + 두자리 수 덧셈

1. 2 + 17 =

2. 6 + 18 =

3. 7 + 15 =

4. 9 + 13 =

5. 4 + 20 =

6. 8 + 17 =

7. 6 + 19 =

8. 3 + 14 =

9. 8 + 11 =

10. 6 + 11 =

어항에 금붕어가 7마리 있었는데 3마리를 다른 어항으로 옮겼어요. 몇 마리가 남았나요?

문제를 다 풀었다면 도장 수집판에 도장을 찍어보세요!

두자리 수 + 두자리 수 덧셈

1. 14 + 15 =

2. 10 + 13 =

3. 17 + 20 =

4. 12 + 15 =

5. 11 + 17 =

6. 18 + 11 =

7. 13 + 14 =

8. 19 + 16 =

9. 20 + 19 =

10. 13 + 20 =

🎨 1부터 10까지 숫자 중 가장 예쁘게 쓸 수 있는 숫자는 무엇인가요?

✨ 문제를 다 풀었다면 도장 수집판에 도장을 찍어보세요! ✨

한자리 수 - 한자리 수 뺄셈

1. 7 - 6 =

2. 7 - 3 =

3. 6 - 3 =

4. 6 - 1 =

5. 9 - 6 =

6. 8 - 1 =

7. 8 - 7 =

8. 5 - 3 =

9. 9 - 6 =

10. 8 - 2 =

🎨 크레파스를 9개 가지고 있는데 친구가 2개를 빌려갔어요. 몇 개가 남았나요?

✨ 문제를 다 풀었다면 도장 수집판에 도장을 찍어보세요! ✨

두자리 수 - 한자리 수 뺄셈

1. 71 - 8 =

2. 81 - 3 =

3. 37 - 9 =

4. 95 - 4 =

5. 50 - 6 =

6. 61 - 9 =

7. 56 - 8 =

8. 23 - 1 =

9. 59 - 1 =

10. 57 - 5 =

🎪 저글링을 할 때 공 6개 중 빨간 공이 2개에요. 나머지 공은 몇 개일까요?

✨ 문제를 다 풀었다면 도장 수집판에 도장을 찍어보세요! ✨

두자리 수 - 두자리 수 뺄셈

1. 98 - 40 =

2. 99 - 73 =

3. 93 - 34 =

4. 73 - 71 =

5. 65 - 23 =

6. 99 - 37 =

7. 92 - 76 =

8. 81 - 26 =

9. 39 - 17 =

10. 67 - 30 =

꽃잎이 5장인 꽃이 3송이 있어요. 꽃잎은 모두 몇 장일까요?

문제를 다 풀었다면 도장 수집판에 도장을 찍어보세요!

한자리 수 + 한자리 수 덧셈

1. 6 + 9 =

2. 8 + 3 =

3. 4 + 4 =

4. 4 + 5 =

5. 4 + 4 =

6. 4 + 6 =

7. 4 + 1 =

8. 9 + 3 =

9. 4 + 7 =

10. 3 + 9 =

🎨 크레파스 8개를 가진 민수와 크레파스 6개를 가진 영희, 누구의 크레파스가 더 많나요?

✨ 문제를 다 풀었다면 도장 수집판에 도장을 찍어보세요! ✨

한자리 수 + 두자리 수 덧셈

1. 2 + 17 =

2. 6 + 18 =

3. 7 + 15 =

4. 9 + 13 =

5. 4 + 20 =

6. 8 + 17 =

7. 6 + 19 =

8. 3 + 14 =

9. 8 + 11 =

10. 6 + 11 =

🎵 숫자로 박수를 쳐봐요! 선생님이 부르는 숫자만큼 박수를 쳐보세요~

✨ 문제를 다 풀었다면 도장 수집판에 도장을 찍어보세요! ✨

두자리 수 + 두자리 수 덧셈

1. 14 + 15 =

2. 10 + 13 =

3. 17 + 20 =

4. 12 + 15 =

5. 11 + 17 =

6. 18 + 11 =

7. 13 + 14 =

8. 19 + 16 =

9. 20 + 19 =

10. 13 + 20 =

나비가 꽃을 3송이 보고 날아갔다가 2송이를 더 보았어요. 총 몇 송이를 보았나요?

문제를 다 풀었다면 도장 수집판에 도장을 찍어보세요!

한자리 수 - 한자리 수 뺄셈

1. 7 - 6 =

2. 7 - 3 =

3. 6 - 3 =

4. 6 - 1 =

5. 9 - 6 =

6. 8 - 1 =

7. 8 - 7 =

8. 5 - 3 =

9. 9 - 6 =

10. 8 - 2 =

🎭 거울을 보며 가장 행복한 표정을 지어보세요! 기분이 좋아지나요?

✨ 문제를 다 풀었다면 도장 수집판에 도장을 찍어보세요! ✨

두자리 수 - 한자리 수 뺄셈

1. 71 - 8 =

2. 81 - 3 =

3. 37 - 9 =

4. 95 - 4 =

5. 50 - 6 =

6. 61 - 9 =

7. 56 - 8 =

8. 23 - 1 =

9. 59 - 1 =

10. 57 - 5 =

🎨 크레파스 8개를 가진 민수와 크레파스 6개를 가진 영희, 누구의 크레파스가 더 많나요?

✨ 문제를 다 풀었다면 도장 수집판에 도장을 찍어보세요! ✨

두자리 수 - 두자리 수 뺄셈

1. 98 - 40 =

2. 99 - 73 =

3. 93 - 34 =

4. 73 - 71 =

5. 65 - 23 =

6. 99 - 37 =

7. 92 - 76 =

8. 81 - 26 =

9. 39 - 17 =

10. 67 - 30 =

✲ 밤하늘에 별이 10개 있었는데 구름에 가려져서 4개가 안 보여요.
보이는 별은 몇 개인가요?

✎ 문제를 다 풀었다면 도장 수집판에 도장을 찍어보세요! ✎

한자리 수 + 한자리 수 덧셈

1. 6 + 9 =

2. 8 + 3 =

3. 4 + 4 =

4. 4 + 5 =

5. 4 + 4 =

6. 4 + 6 =

7. 4 + 1 =

8. 9 + 3 =

9. 4 + 7 =

10. 3 + 9 =

팬더가 대나무를 4개 가지고 있었는데 3개를 먹었어요. 몇 개가 남았나요?

문제를 다 풀었다면 도장 수집판에 도장을 찍어보세요!

한자리 수 + 두자리 수 덧셈

1. 2 + 17 =

2. 6 + 18 =

3. 7 + 15 =

4. 9 + 13 =

5. 4 + 20 =

6. 8 + 17 =

7. 6 + 19 =

8. 3 + 14 =

9. 8 + 11 =

10. 6 + 11 =

🎨 그림을 그리는데 빨간색 크레파스를 3번, 파란색을 2번 썼어요.
총 몇 번 썼나요?

✨ 문제를 다 풀었다면 도장 수집판에 도장을 찍어보세요! ✨

두자리 수 + 두자리 수 덧셈

1. 14 + 15 =

2. 10 + 13 =

3. 17 + 20 =

4. 12 + 15 =

5. 11 + 17 =

6. 18 + 11 =

7. 13 + 14 =

8. 19 + 16 =

9. 20 + 19 =

10. 13 + 20 =

동물원에 사자가 4마리 있어요. 2마리가 자고 있다면 깨어있는 사자는 몇 마리인가요?

문제를 다 풀었다면 도장 수집판에 도장을 찍어보세요!

한자리 수 - 한자리 수 뺄셈

1. 7 - 6 =

2. 7 - 3 =

3. 6 - 3 =

4. 6 - 1 =

5. 9 - 6 =

6. 8 - 1 =

7. 8 - 7 =

8. 5 - 3 =

9. 9 - 6 =

10. 8 - 2 =

오늘의 수학 미션: 주변에서 동그란 물건 3가지를 찾아보세요!

문제를 다 풀었다면 도장 수집판에 도장을 찍어보세요!

두자리 수 - 한자리 수 뺄셈

1. 71 - 8 =

2. 81 - 3 =

3. 37 - 9 =

4. 95 - 4 =

5. 50 - 6 =

6. 61 - 9 =

7. 56 - 8 =

8. 23 - 1 =

9. 59 - 1 =

10. 57 - 5 =

자동차가 5대 있는데 2대가 더 왔어요. 몇 대가 되었나요?

문제를 다 풀었다면 도장 수집판에 도장을 찍어보세요!

두자리 수 - 두자리 수 뺄셈

1. 98 - 40 =

2. 99 - 73 =

3. 93 - 34 =

4. 73 - 71 =

5. 65 - 23 =

6. 99 - 37 =

7. 92 - 76 =

8. 81 - 26 =

9. 39 - 17 =

10. 67 - 30 =

✲ 밤하늘에 별이 10개 있었는데 구름에 가려져서 4개가 안 보여요.
보이는 별은 몇 개인가요?

✎ 문제를 다 풀었다면 도장 수집판에 도장을 찍어보세요! ✎

한자리 수 + 한자리 수 덧셈

1. 6 + 9 =

2. 8 + 3 =

3. 4 + 4 =

4. 4 + 5 =

5. 4 + 4 =

6. 4 + 6 =

7. 4 + 1 =

8. 9 + 3 =

9. 4 + 7 =

10. 3 + 9 =

무지개의 색은 몇 가지인가요? 하나씩 세어보세요!

문제를 다 풀었다면 도장 수집판에 도장을 찍어보세요!

한자리 수 + 두자리 수 덧셈

1. 2 + 17 =

2. 6 + 18 =

3. 7 + 15 =

4. 9 + 13 =

5. 4 + 20 =

6. 8 + 17 =

7. 6 + 19 =

8. 3 + 14 =

9. 8 + 11 =

10. 6 + 11 =

🎪 서커스에 온 관람객이 50명이에요. 10명씩 묶으면 몇 그룹이 될까요?

✨ 문제를 다 풀었다면 도장 수집판에 도장을 찍어보세요! ✨

두자리 수 + 두자리 수 덧셈

1. 14 + 15 =

2. 10 + 13 =

3. 17 + 20 =

4. 12 + 15 =

5. 11 + 17 =

6. 18 + 11 =

7. 13 + 14 =

8. 19 + 16 =

9. 20 + 19 =

10. 13 + 20 =

🎭 연극 관람객이 20명 있었는데 5명이 떠났어요. 몇 명이 남았나요?

✨ 문제를 다 풀었다면 도장 수집판에 도장을 찍어보세요! ✨

한자리 수 - 한자리 수 뺄셈

1. 7 - 6 =

2. 7 - 3 =

3. 6 - 3 =

4. 6 - 1 =

5. 9 - 6 =

6. 8 - 1 =

7. 8 - 7 =

8. 5 - 3 =

9. 9 - 6 =

10. 8 - 2 =

🎪 저글링을 할 때 공 6개 중 빨간 공이 2개에요. 나머지 공은 몇 개일까요?

✨ 문제를 다 풀었다면 도장 수집판에 도장을 찍어보세요! ✨

두자리 수 - 한자리 수 뺄셈

1. 71 - 8 =

2. 81 - 3 =

3. 37 - 9 =

4. 95 - 4 =

5. 50 - 6 =

6. 61 - 9 =

7. 56 - 8 =

8. 23 - 1 =

9. 59 - 1 =

10. 57 - 5 =

✨ 스스로에게 '참 잘했어요!' 별점을 매겨보세요! ☆☆☆☆☆

✨ 문제를 다 풀었다면 도장 수집판에 도장을 찍어보세요! ✨

두자리 수 - 두자리 수 뺄셈

1. 98 - 40 =

2. 99 - 73 =

3. 93 - 34 =

4. 73 - 71 =

5. 65 - 23 =

6. 99 - 37 =

7. 92 - 76 =

8. 81 - 26 =

9. 39 - 17 =

10. 67 - 30 =

🎭 무대에 풍선이 9개 있었는데 3개가 떴어요. 몇 개가 남았나요?

✨ 문제를 다 풀었다면 도장 수집판에 도장을 찍어보세요! ✨

한자리 수 + 한자리 수 덧셈

1. 6 + 9 =

2. 8 + 3 =

3. 4 + 4 =

4. 4 + 5 =

5. 4 + 4 =

6. 4 + 6 =

7. 4 + 1 =

8. 9 + 3 =

9. 4 + 7 =

10. 3 + 9 =

꽃밭에 튤립이 5송이 피어있었는데 2송이가 시들었어요. 몇 송이가 남았나요?

문제를 다 풀었다면 도장 수집판에 도장을 찍어보세요!

한자리 수 + 두자리 수 덧셈

1. 2 + 17 =

2. 6 + 18 =

3. 7 + 15 =

4. 9 + 13 =

5. 4 + 20 =

6. 8 + 17 =

7. 6 + 19 =

8. 3 + 14 =

9. 8 + 11 =

10. 6 + 11 =

🎭 무대에 작은 공 5개, 큰 공 3개가 있어요. 공은 모두 몇 개인가요?

✨ 문제를 다 풀었다면 도장 수집판에 도장을 찍어보세요! ✨

두자리 수 + 두자리 수 덧셈

1. 14 + 15 =

2. 10 + 13 =

3. 17 + 20 =

4. 12 + 15 =

5. 11 + 17 =

6. 18 + 11 =

7. 13 + 14 =

8. 19 + 16 =

9. 20 + 19 =

10. 13 + 20 =

무지개의 색은 몇 가지인가요? 하나씩 세어보세요!

문제를 다 풀었다면 도장 수집판에 도장을 찍어보세요!

한자리 수 - 한자리 수 뺄셈

1. 7 - 6 =

2. 7 - 3 =

3. 6 - 3 =

4. 6 - 1 =

5. 9 - 6 =

6. 8 - 1 =

7. 8 - 7 =

8. 5 - 3 =

9. 9 - 6 =

10. 8 - 2 =

🎪 저글링을 하는데 공 7개 중에서 2개를 떨어뜨렸어요. 몇 개로 저글링을 하고 있나요?

✨ 문제를 다 풀었다면 도장 수집판에 도장을 찍어보세요! ✨

두자리 수 - 한자리 수 뺄셈

1. 71 - 8 =

2. 81 - 3 =

3. 37 - 9 =

4. 95 - 4 =

5. 50 - 6 =

6. 61 - 9 =

7. 56 - 8 =

8. 23 - 1 =

9. 59 - 1 =

10. 57 - 5 =

꽃잎이 5장인 꽃이 3송이 있어요. 꽃잎은 모두 몇 장일까요?

문제를 다 풀었다면 도장 수집판에 도장을 찍어보세요!

두자리 수 - 두자리 수 뺄셈

1. 98 - 40 =

2. 99 - 73 =

3. 93 - 34 =

4. 73 - 71 =

5. 65 - 23 =

6. 99 - 37 =

7. 92 - 76 =

8. 81 - 26 =

9. 39 - 17 =

10. 67 - 30 =

🎪 줄타기를 하는 곡예사가 10걸음 앞으로 가고 3걸음 뒤로 갔어요.
몇 걸음 갔을까요?

✨ 문제를 다 풀었다면 도장 수집판에 도장을 찍어보세요! ✨

한자리 수 + 한자리 수 덧셈

1. 6 + 9 =

2. 8 + 3 =

3. 4 + 4 =

4. 4 + 5 =

5. 4 + 4 =

6. 4 + 6 =

7. 4 + 1 =

8. 9 + 3 =

9. 4 + 7 =

10. 3 + 9 =

팬더가 대나무를 4개 가지고 있었는데 3개를 먹었어요. 몇 개가 남았나요?

문제를 다 풀었다면 도장 수집판에 도장을 찍어보세요!

한자리 수 + 두자리 수 덧셈

1. 2 + 17 =

2. 6 + 18 =

3. 7 + 15 =

4. 9 + 13 =

5. 4 + 20 =

6. 8 + 17 =

7. 6 + 19 =

8. 3 + 14 =

9. 8 + 11 =

10. 6 + 11 =

🎭 인형극에 토끼가 4마리 나왔어요. 늑대는 토끼보다 2마리 적대요. 늑대는 몇 마리일까요?

✨ 문제를 다 풀었다면 도장 수집판에 도장을 찍어보세요! ✨

두자리 수 + 두자리 수 덧셈

1. 14 + 15 =

2. 10 + 13 =

3. 17 + 20 =

4. 12 + 15 =

5. 11 + 17 =

6. 18 + 11 =

7. 13 + 14 =

8. 19 + 16 =

9. 20 + 19 =

10. 13 + 20 =

풍선이 하늘로 날아갔어요. 처음에 10개가 있었는데 3개가 날아갔어요. 몇 개가 남았나요?

문제를 다 풀었다면 도장 수집판에 도장을 찍어보세요!

한자리 수 - 한자리 수 뺄셈

1. 7 - 6 =

2. 7 - 3 =

3. 6 - 3 =

4. 6 - 1 =

5. 9 - 6 =

6. 8 - 1 =

7. 8 - 7 =

8. 5 - 3 =

9. 9 - 6 =

10. 8 - 2 =

🎨 그림을 그리는데 빨간색 크레파스를 3번, 파란색을 2번 썼어요.
총 몇 번 썼나요?

✨ 문제를 다 풀었다면 도장 수집판에 도장을 찍어보세요! ✨

두자리 수 - 한자리 수 뺄셈

1. 71 - 8 =

2. 81 - 3 =

3. 37 - 9 =

4. 95 - 4 =

5. 50 - 6 =

6. 61 - 9 =

7. 56 - 8 =

8. 23 - 1 =

9. 59 - 1 =

10. 57 - 5 =

🎭 무대에 작은 공 5개, 큰 공 3개가 있어요. 공은 모두 몇 개인가요?

✨ 문제를 다 풀었다면 도장 수집판에 도장을 찍어보세요! ✨

두자리 수 - 두자리 수 뺄셈

1. 98 - 40 =

2. 99 - 73 =

3. 93 - 34 =

4. 73 - 71 =

5. 65 - 23 =

6. 99 - 37 =

7. 92 - 76 =

8. 81 - 26 =

9. 39 - 17 =

10. 67 - 30 =

🎨 크레파스 5개를 친구 한 명에게 주었더니 2개가 남았어요.
처음에 몇 개가 있었나요?

✨ 문제를 다 풀었다면 도장 수집판에 도장을 찍어보세요! ✨

한자리 수 + 한자리 수 덧셈

1. 6 + 9 =

2. 8 + 3 =

3. 4 + 4 =

4. 4 + 5 =

5. 4 + 4 =

6. 4 + 6 =

7. 4 + 1 =

8. 9 + 3 =

9. 4 + 7 =

10. 3 + 9 =

꿀벌이 꽃을 5송이 찾았어요. 다음 날 3송이를 더 찾았대요. 총 몇 송이를 찾았나요?

문제를 다 풀었다면 도장 수집판에 도장을 찍어보세요!

한자리 수 + 두자리 수 덧셈

1. 2 + 17 =

2. 6 + 18 =

3. 7 + 15 =

4. 9 + 13 =

5. 4 + 20 =

6. 8 + 17 =

7. 6 + 19 =

8. 3 + 14 =

9. 8 + 11 =

10. 6 + 11 =

자동차가 5대 있는데 2대가 더 왔어요. 몇 대가 되었나요?

문제를 다 풀었다면 도장 수집판에 도장을 찍어보세요!

두자리 수 + 두자리 수 덧셈

1. 14 + 15 =

2. 10 + 13 =

3. 17 + 20 =

4. 12 + 15 =

5. 11 + 17 =

6. 18 + 11 =

7. 13 + 14 =

8. 19 + 16 =

9. 20 + 19 =

10. 13 + 20 =

무지개의 색은 몇 가지인가요? 하나씩 세어보세요!

문제를 다 풀었다면 도장 수집판에 도장을 찍어보세요!

한자리 수 - 한자리 수 뺄셈

1. 7 - 6 =

2. 7 - 3 =

3. 6 - 3 =

4. 6 - 1 =

5. 9 - 6 =

6. 8 - 1 =

7. 8 - 7 =

8. 5 - 3 =

9. 9 - 6 =

10. 8 - 2 =

풍선이 하늘로 날아갔어요. 처음에 10개가 있었는데 3개가 날아갔어요. 몇 개가 남았나요?

문제를 다 풀었다면 도장 수집판에 도장을 찍어보세요!

두자리 수 - 한자리 수 뺄셈

1. 71 - 8 =

2. 81 - 3 =

3. 37 - 9 =

4. 95 - 4 =

5. 50 - 6 =

6. 61 - 9 =

7. 56 - 8 =

8. 23 - 1 =

9. 59 - 1 =

10. 57 - 5 =

풍선이 있어요. 빨간색 3개, 파란색 4개면 몇 개일까요?

문제를 다 풀었다면 도장 수집판에 도장을 찍어보세요!

두자리 수 - 두자리 수 뺄셈

1. 98 - 40 =

2. 99 - 73 =

3. 93 - 34 =

4. 73 - 71 =

5. 65 - 23 =

6. 99 - 37 =

7. 92 - 76 =

8. 81 - 26 =

9. 39 - 17 =

10. 67 - 30 =

🎭 인형극에서 병아리가 3마리 나왔어요. 오리는 병아리의 2배가 나왔대요. 오리는 몇 마리일까요?

✨ 문제를 다 풀었다면 도장 수집판에 도장을 찍어보세요! ✨

한자리 수 + 한자리 수 덧셈

1. 6 + 9 =

2. 8 + 3 =

3. 4 + 4 =

4. 4 + 5 =

5. 4 + 4 =

6. 4 + 6 =

7. 4 + 1 =

8. 9 + 3 =

9. 4 + 7 =

10. 3 + 9 =

자동차가 5대 있는데 2대가 더 왔어요. 몇 대가 되었나요?

문제를 다 풀었다면 도장 수집판에 도장을 찍어보세요!

한자리 수 + 두자리 수 덧셈

1. 2 + 17 =

2. 6 + 18 =

3. 7 + 15 =

4. 9 + 13 =

5. 4 + 20 =

6. 8 + 17 =

7. 6 + 19 =

8. 3 + 14 =

9. 8 + 11 =

10. 6 + 11 =

🎨 스티커가 10장 있었는데 친구에게 4장을 주었어요. 몇 장이 남았나요?

✨ 문제를 다 풀었다면 도장 수집판에 도장을 찍어보세요! ✨

두자리 수 + 두자리 수 덧셈

1. 14 + 15 =

2. 10 + 13 =

3. 17 + 20 =

4. 12 + 15 =

5. 11 + 17 =

6. 18 + 11 =

7. 13 + 14 =

8. 19 + 16 =

9. 20 + 19 =

10. 13 + 20 =

🎪 서커스에 온 관람객이 50명이에요. 10명씩 묶으면 몇 그룹이 될까요?

✨ 문제를 다 풀었다면 도장 수집판에 도장을 찍어보세요! ✨

한자리 수 - 한자리 수 뺄셈

1. 7 - 6 =

2. 7 - 3 =

3. 6 - 3 =

4. 6 - 1 =

5. 9 - 6 =

6. 8 - 1 =

7. 8 - 7 =

8. 5 - 3 =

9. 9 - 6 =

10. 8 - 2 =

🎨 크레파스를 9개 가지고 있는데 친구가 2개를 빌려갔어요. 몇 개가 남았나요?

✨ 문제를 다 풀었다면 도장 수집판에 도장을 찍어보세요! ✨

두자리 수 - 한자리 수 뺄셈

1. 71 - 8 =

2. 81 - 3 =

3. 37 - 9 =

4. 95 - 4 =

5. 50 - 6 =

6. 61 - 9 =

7. 56 - 8 =

8. 23 - 1 =

9. 59 - 1 =

10. 57 - 5 =

팬더가 대나무를 4개 가지고 있었는데 3개를 먹었어요. 몇 개가 남았나요?

문제를 다 풀었다면 도장 수집판에 도장을 찍어보세요!

두자리 수 - 두자리 수 뺄셈

1. 98 - 40 =

2. 99 - 73 =

3. 93 - 34 =

4. 73 - 71 =

5. 65 - 23 =

6. 99 - 37 =

7. 92 - 76 =

8. 81 - 26 =

9. 39 - 17 =

10. 67 - 30 =

✲ 밤하늘에 별이 10개 있었는데 구름에 가려져서 4개가 안 보여요.
보이는 별은 몇 개인가요?

✎ 문제를 다 풀었다면 도장 수집판에 도장을 찍어보세요! ✎

한자리 수 + 한자리 수 덧셈

1. 6 + 9 =

2. 8 + 3 =

3. 4 + 4 =

4. 4 + 5 =

5. 4 + 4 =

6. 4 + 6 =

7. 4 + 1 =

8. 9 + 3 =

9. 4 + 7 =

10. 3 + 9 =

🎭 인형극에서 병아리가 3마리 나왔어요. 오리는 병아리의 2배가 나왔대요. 오리는 몇 마리일까요?

✨ 문제를 다 풀었다면 도장 수집판에 도장을 찍어보세요! ✨

한자리 수 + 두자리 수 덧셈

1. 2 + 17 =

2. 6 + 18 =

3. 7 + 15 =

4. 9 + 13 =

5. 4 + 20 =

6. 8 + 17 =

7. 6 + 19 =

8. 3 + 14 =

9. 8 + 11 =

10. 6 + 11 =

어항에 금붕어가 7마리 있었는데 3마리를 다른 어항으로 옮겼어요. 몇 마리가 남았나요?

문제를 다 풀었다면 도장 수집판에 도장을 찍어보세요!

두자리 수 + 두자리 수 덧셈

1. 14 + 15 =

2. 10 + 13 =

3. 17 + 20 =

4. 12 + 15 =

5. 11 + 17 =

6. 18 + 11 =

7. 13 + 14 =

8. 19 + 16 =

9. 20 + 19 =

10. 13 + 20 =

🎨 스티커가 10장 있었는데 친구에게 4장을 주었어요. 몇 장이 남았나요?

✨ 문제를 다 풀었다면 도장 수집판에 도장을 찍어보세요! ✨

한자리 수 - 한자리 수 뺄셈

1. 7 - 6 =

2. 7 - 3 =

3. 6 - 3 =

4. 6 - 1 =

5. 9 - 6 =

6. 8 - 1 =

7. 8 - 7 =

8. 5 - 3 =

9. 9 - 6 =

10. 8 - 2 =

기린이 나뭇잎을 한 입에 2장씩 먹어요. 10장을 먹으려면 몇 번 먹어야 할까요?

문제를 다 풀었다면 도장 수집판에 도장을 찍어보세요!

두자리 수 - 한자리 수 뺄셈

1. 71 - 8 =

2. 81 - 3 =

3. 37 - 9 =

4. 95 - 4 =

5. 50 - 6 =

6. 61 - 9 =

7. 56 - 8 =

8. 23 - 1 =

9. 59 - 1 =

10. 57 - 5 =

🎭 무대에 작은 공 5개, 큰 공 3개가 있어요. 공은 모두 몇 개인가요?

✨ 문제를 다 풀었다면 도장 수집판에 도장을 찍어보세요! ✨

두자리 수 - 두자리 수 뺄셈

1. 98 - 40 =

2. 99 - 73 =

3. 93 - 34 =

4. 73 - 71 =

5. 65 - 23 =

6. 99 - 37 =

7. 92 - 76 =

8. 81 - 26 =

9. 39 - 17 =

10. 67 - 30 =

코끼리가 땅콩을 한 번에 3개씩 먹어요. 9개를 먹으려면 몇 번 먹어야 할까요?

문제를 다 풀었다면 도장 수집판에 도장을 찍어보세요!

한자리 수 + 한자리 수 덧셈

1. 6 + 9 =

2. 8 + 3 =

3. 4 + 4 =

4. 4 + 5 =

5. 4 + 4 =

6. 4 + 6 =

7. 4 + 1 =

8. 9 + 3 =

9. 4 + 7 =

10. 3 + 9 =

꿀벌이 꽃을 5송이 찾았어요. 다음 날 3송이를 더 찾았대요. 총 몇 송이를 찾았나요?

문제를 다 풀었다면 도장 수집판에 도장을 찍어보세요!

한자리 수 + 두자리 수 덧셈

1. 2 + 17 =

2. 6 + 18 =

3. 7 + 15 =

4. 9 + 13 =

5. 4 + 20 =

6. 8 + 17 =

7. 6 + 19 =

8. 3 + 14 =

9. 8 + 11 =

10. 6 + 11 =

🎨 그림을 그리는데 빨간색을 5번, 노란색을 3번 썼어요. 총 몇 번 크레파스를 사용했나요?

✨ 문제를 다 풀었다면 도장 수집판에 도장을 찍어보세요! ✨

두자리 수 + 두자리 수 덧셈

1. 14 + 15 =

2. 10 + 13 =

3. 17 + 20 =

4. 12 + 15 =

5. 11 + 17 =

6. 18 + 11 =

7. 13 + 14 =

8. 19 + 16 =

9. 20 + 19 =

10. 13 + 20 =

🎨 그림을 그리는데 빨간색을 5번, 노란색을 3번 썼어요. 총 몇 번 크레파스를 사용했나요?

✨ 문제를 다 풀었다면 도장 수집판에 도장을 찍어보세요! ✨

한자리 수 - 한자리 수 뺄셈

1. 7 - 6 =

2. 7 - 3 =

3. 6 - 3 =

4. 6 - 1 =

5. 9 - 6 =

6. 8 - 1 =

7. 8 - 7 =

8. 5 - 3 =

9. 9 - 6 =

10. 8 - 2 =

꽃잎이 5장인 꽃이 3송이 있어요. 꽃잎은 모두 몇 장일까요?

문제를 다 풀었다면 도장 수집판에 도장을 찍어보세요!

두자리 수 - 한자리 수 뺄셈

1. 71 - 8 =

2. 81 - 3 =

3. 37 - 9 =

4. 95 - 4 =

5. 50 - 6 =

6. 61 - 9 =

7. 56 - 8 =

8. 23 - 1 =

9. 59 - 1 =

10. 57 - 5 =

아이스크림이 한 개에 2천원이에요. 5천원으로 몇 개를 살 수 있나요?

문제를 다 풀었다면 도장 수집판에 도장을 찍어보세요!

두자리 수 - 두자리 수 뺄셈

1. 98 - 40 =

2. 99 - 73 =

3. 93 - 34 =

4. 73 - 71 =

5. 65 - 23 =

6. 99 - 37 =

7. 92 - 76 =

8. 81 - 26 =

9. 39 - 17 =

10. 67 - 30 =

색종이가 8장 있었는데 3장으로 학종이를 접었어요. 몇 장이 남았나요?

문제를 다 풀었다면 도장 수집판에 도장을 찍어보세요!