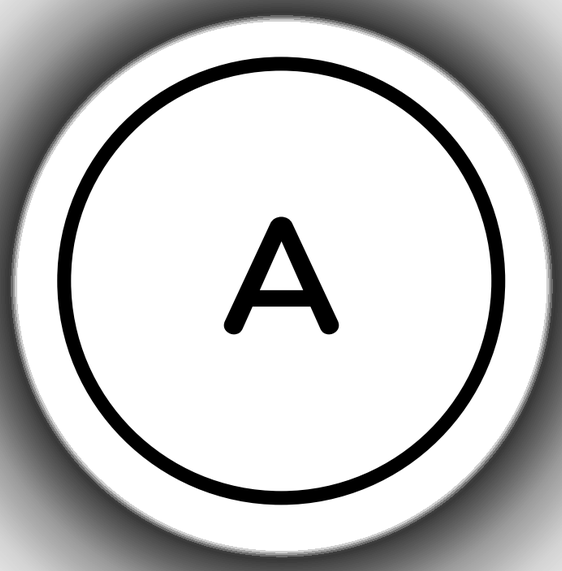


**Občas k pochopení pomůže dívat se na věci z druhého konce:**

Aharp ám ítsáč hcýkstsěm kilok?

**Odpověď zaznamenejte do aplikace.**

B

## Která firma mezi ostatní nepatří?

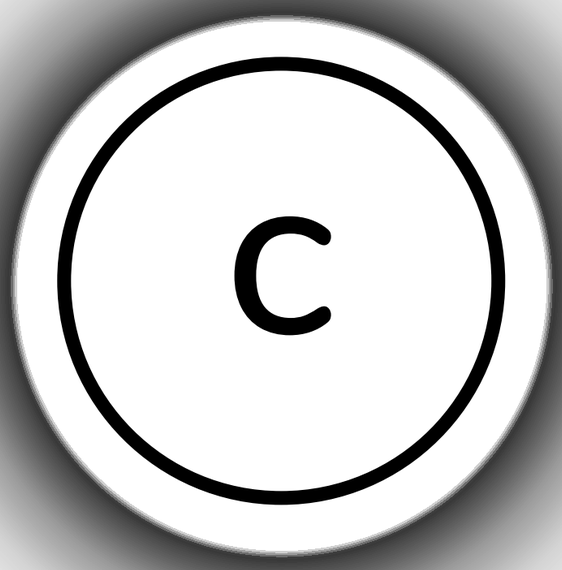

Foxconn, Bombay Express, Foodora, Avon, Lacl, Zásilkovna, Alza, Pepco, Dermacol, ZOOT, Bageterie Boulevard, Fruko-Schulz

**Odpověď zaznamenejte do aplikace.**

**Vyřešte hádanku:**

Jen půl roku pracuji,
do žeber si pumpuji.
Děvče svléknu během chvilky,
stačí pustit více žilky.
Plyn, proud i voda jsou mou krevní skupinou,
přijde-li však velká vada, škrtni sirkou jedinou.

**Odpověď zaznamenejte do aplikace.**

# D

## Vyřešte:

●-|●●-|-|---|●-●||

-|●|-●●-|-|●●-||

-●|●-|●-●|---|-●●|-●|●●||

●●●●|-●--|--|-●|-●--||●---|●|||

**Odpověď zaznamenejte do aplikace.**

# E

## Jaká kniha spojuje tyto citáty?

1. Řeč je pramenem rozhodnutí.
2. Je třeba žádat od každého jen to co může dát.
3. Když jde člověk stále rovně, daleko nedojde.
4. Člověk nikdy není spokojený tam, kde je!

Odpověď zaznamenejte do aplikace.

# F

## V jaké zemi se nachází tyto turistické destinace?

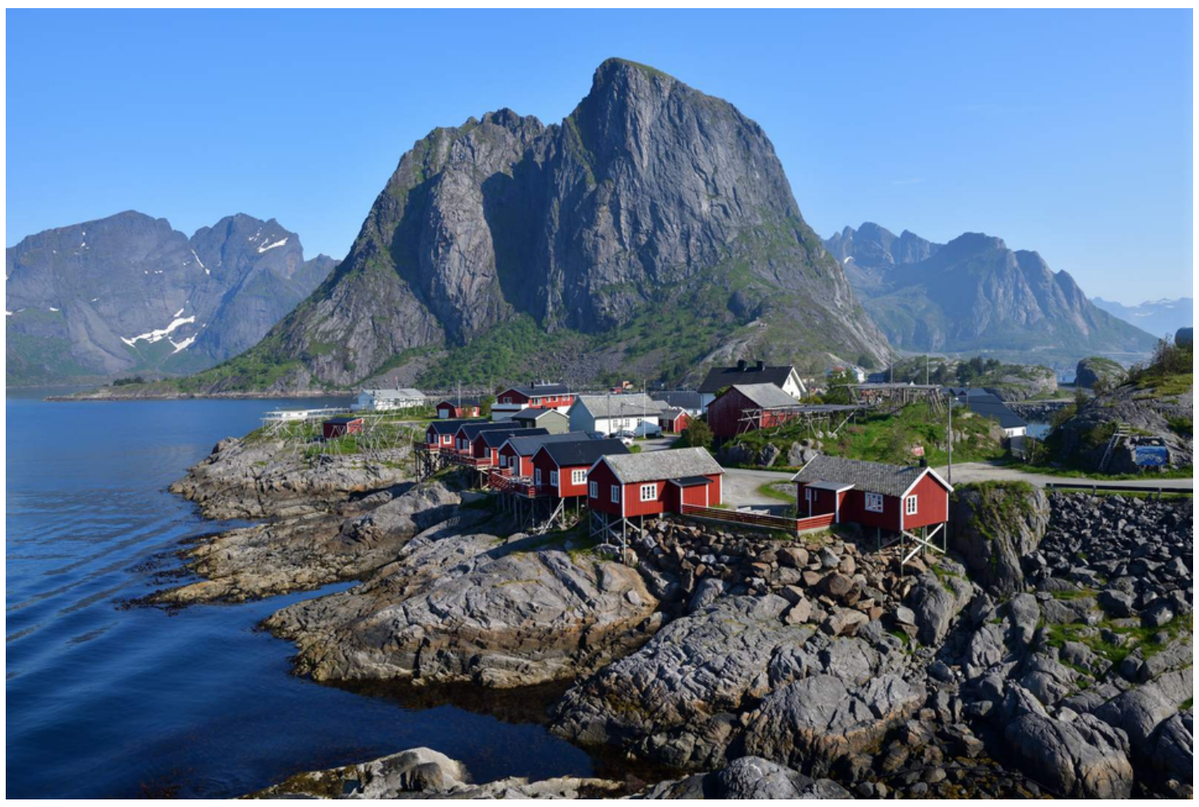

Lofoty, Cesta Trollů, Bergen, Nordkapp, Ålesund, Tromsø

**Odpověď zaznamenejte do aplikace.**

G

**Vyřešte:**

Součet čtyř po sobě jdoucích lichých čísel je 456. Určete tyto čísla.

**Odpověď zaznamenejte do aplikace.**
**(Čísla zapisujte ve formátu: X+X+X+X)**

H

## Kolik trojúhelníků je na obrázku?

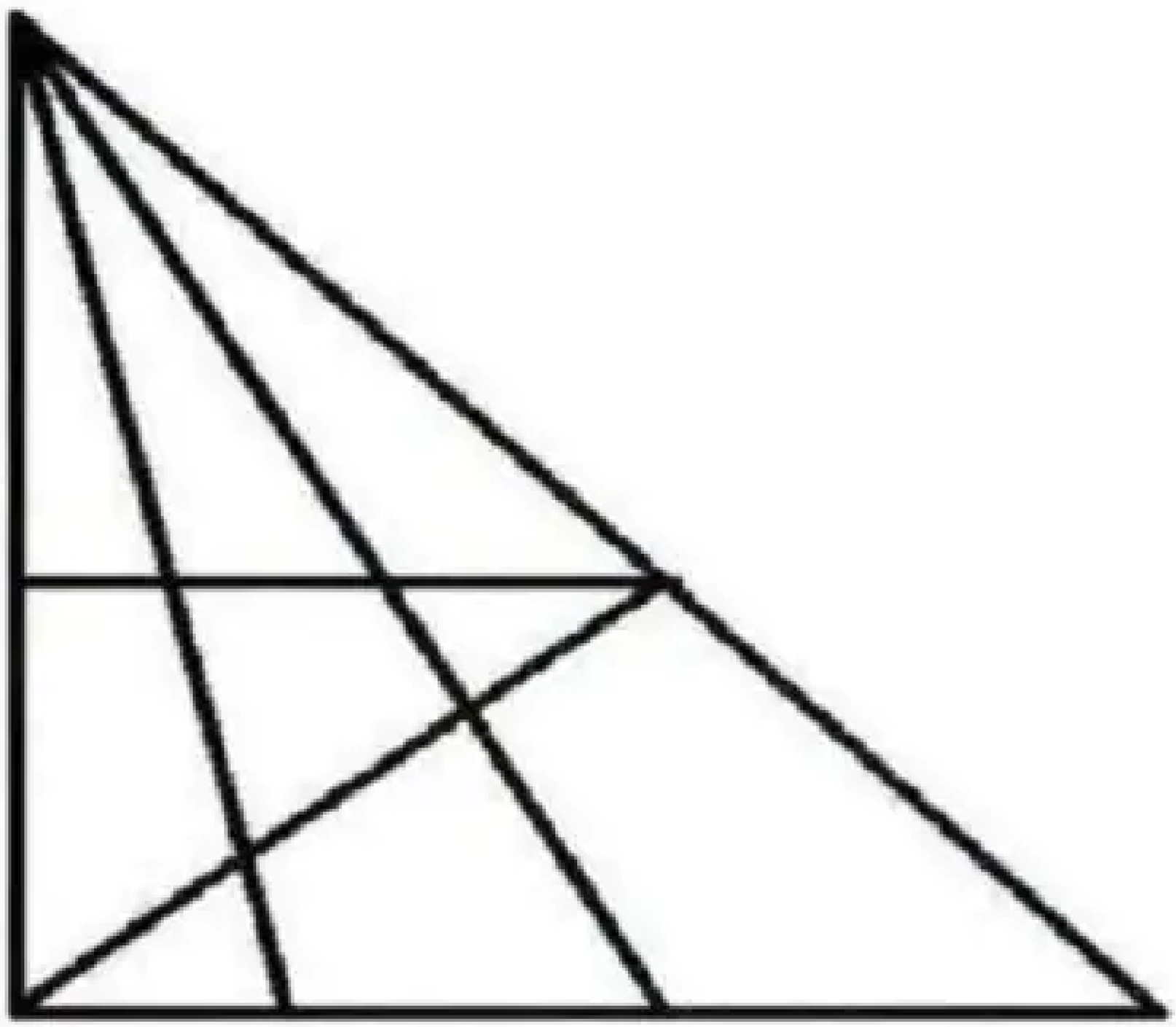

**Odpověď zaznamenejte do aplikace.**

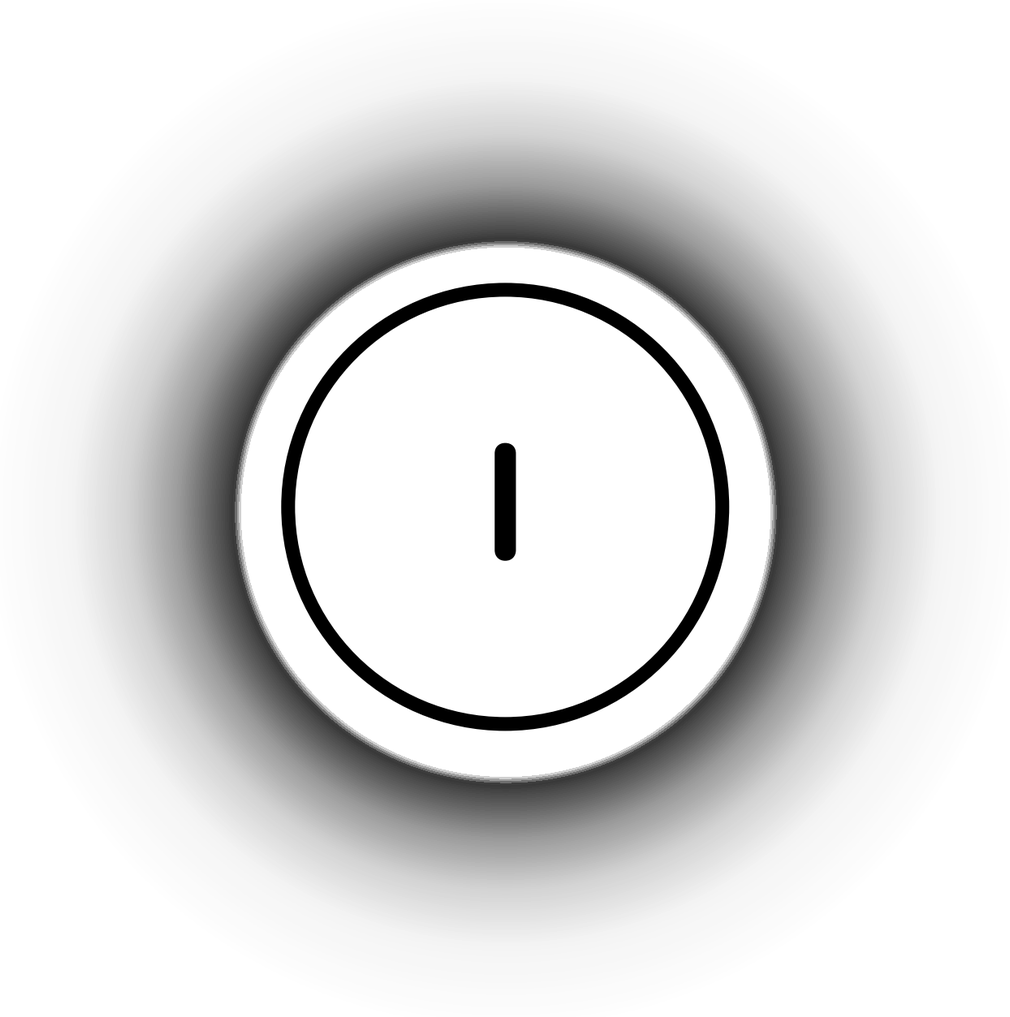

**Čím blíže jsi k teplu, tím jasnější se zdá odpověď.**

**Odpověď zaznamenejte do aplikace.**