二年级数学第二单元测试

一、填空。（34 分）

1. 圈一圈，填一填。

（1） 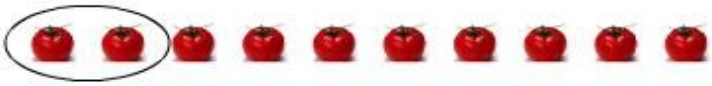

有（　　）个 ，每（　　）个一份，可以分成（　　）份。

算式是（　　）。

（2） △ △ △ △ △ △ △ △ △ △ △ △

有（　　）个 △，平均分成（　　）份，每份是有（　　）个。算式是（　　）。

2.把 20 平均分成 4 份，每份是（　），列式是（　　）。

3. 数学兴趣小组有 24 人，每组分 6 人，可以分成（　　）个小组，也就是求 24 里面有（　　）个（　　）。

4. 18÷6=（　　），想口诀：（　　）。表示把（　　）平均分成（　　）份，每份是（　　）；还表示 18 里面有（　　）个（　　）。

5. 在□里填上“＞”、“＜”、“＝”。

12÷6□8÷2　　5+6□5×6　　1×1□1+1

8÷2□2×2　　24÷4□24÷6　　16÷4□4×4

6. 在括号里填上适当的数。

6×（　　）=18　　16÷（　　）=4　　（　　）÷3=4

（　）×1=6　　（　）× 2= 2　　（　　）÷5=1

7、　算式 24÷3=8，读作（　　），除数是（　　），被除数是（　　），商是（　　）。

二、直接写得数。（12 分）

9÷3=　　30÷5=　　6×3=　　12÷3=

8÷2=　　4+4=　　3×3=　　24÷6=

3÷1=　　10÷2=　　24÷4=　　18÷3=

三、将正确答案的序号填在（　　）里。（8 分）

（1）计算 24÷8 和 24÷3 时都要用到口诀（　　）。

A. 四六二十四　　B. 三八二十四　　C. 3×8＝24

（2）12 颗糖果，平均分给 3 只小灰兔，应该这样分：（　　）。

A.
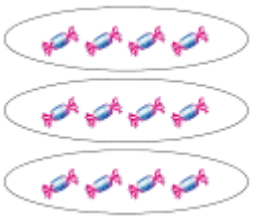

B.
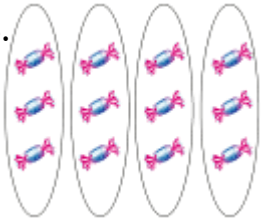

C.
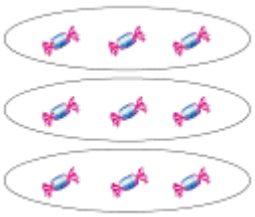

（3）15 根 ，平均分给 3 只小白兔，每只小白兔分到几根？

列式为：（　　）。

A. 15÷5＝3　　B. 15÷3＝5　　C. 3×5＝15

（4）12 个苹果，每 3 个放一盘，能放 4 盘，除法算式（　　）；12 个苹果，平均放到 4 个盘里，每个盘里 3 个苹果，除法算式（　）。　　A. 12÷4＝3　　B 12÷3＝4

四、列式计算。（12 分）

（1）被除数是 24，除数是 6，　商是多少？

（2）把 12 平均分成 3 份，　每份是多少？

（3）20 里面有几个 5？

五、看图分别写出两道乘法和两道除法算式。（10 分）

1.

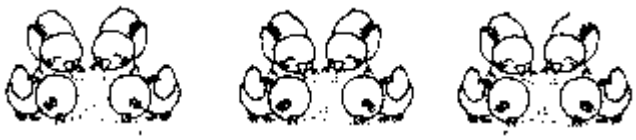

2.

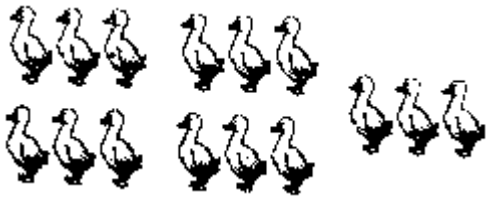

六、你能解决下列问题吗？

(1-3 每题 4 分，4-5 每题 6 分，共 24 分)

1.

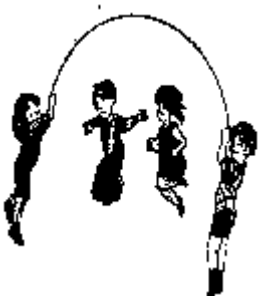

有 12 个小朋友参加跳绳比赛，可以分成几组？

2. 有 18 枝百合花。

（1）平均插在 6 个花瓶里，每个花瓶插几枝？

（2）每个花瓶里插 3 枝，要用几个花瓶？

3、二年级 1 班去郊游，带了 3 箱可乐，每箱有 8 瓶，每个同学分 4 瓶，能分给几个同学？

4、　　铅笔 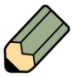 ：2 元　　帽子 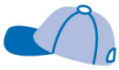 ：8 元

手套 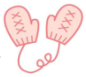 ：9 元　　剪刀 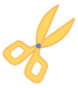 ：？元　　笔记本 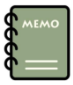 ：6 元

（1）小明用 8 元可以买几支铅笔 ？

（2）4 把剪刀 8 元，小明想买 6 把 剪刀，应付多少钱？

（3）买 3 顶帽子的钱，可以买几本笔记本？

5、（1）有 8 只兔子，平均装在 2 个笼里，每个笼装几只？

（2）有 8 只兔子，装在 2 个笼里，一个装 5 只，剩下另一个装几只？