Phase d'entraînement

Le but du test est d'indiquer quel côté de la ligne qui vous sera présentée est la plus courte ou la plus longue selon la consigne

Vous devrez répondre à la question à l'aide des flèches [←] et [→] du clavier

[→] pour continuer

Avant que chaque ligne apparaisse une croix vous sera présentée au centre de l'écran. Nous vous demandons de fixer cette croix en attendant l'apparition de la droite. La question posée ne variera pas pour chaque essai mais par groupe

[→] pour continuer

Nous allons commencer par vous demander d'estimer :

Quel côté de la droite est le plus long ?

Lorsque vous êtes prêts cliquer sur [→]

+

(Croix = 0,5 x 0,5 cm au centre exact de l'écran)

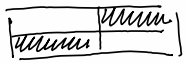

Ligne longue - Milieu Gauche

Ligne Courte - Milieu Droite

Quel côté était le plus long?

← ou →

La Réponse était

←

→ pour continuer

+

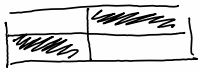

Ligne Courte - Milieu Gauche

Quel côté était le plus long ?

← ou →

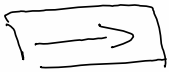

La réponse était

→ pour continuer

+

Ligne longue - Milieu droite

Nous allons désormais faire le même exercice mais vous devrez indiquer quel côté de la est le plus court jours avec les flèches ⇒ et ⇒ du clou

Suite à tous les essais quel était le côté le plus long ...

Choix de fixation au centre de l'écran

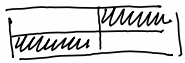

Côté Longue - Côté Gauche

Ligne Courte - Milieu Droite

Quel côté était le plus court ?

← ou →

La Réponse était

→

→ pour continuer

+

Quel côté était le plus ?

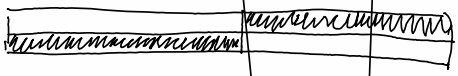

Ligne Courte - Milieu Gauche

Ligne longue - Milieu Droite

Quel côté était le plus ?

[←] ou [→]

La Réponse était

[→ pour continuer]

Répéter 3