Resolução de Problemas do Livro

Econometria Básica (Gujarati, D. N.; Porter, D. C.)

por

Igo da Costa Andrade

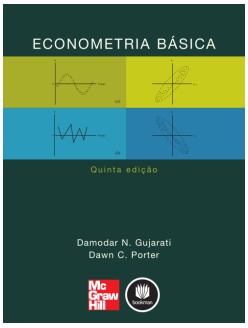

Referência
GUJARATI, D. N.; PORTER, D. C.. **Econometria Básica**. São Paulo, AMGH Editora, 2011.

Capítulo 1: A natureza da análise de regressão

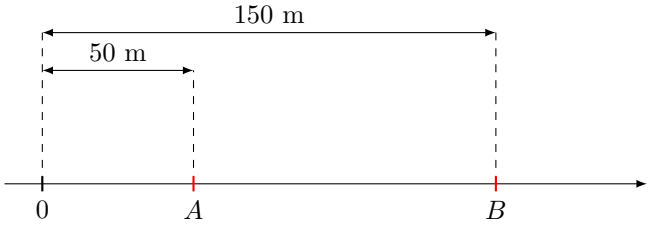

1 (FEI-SP) Dois móveis A e B, ambos com movimento uniforme, percorrem uma trajetória retilínea conforme mostra a figura. Em $t = 0$, estes se encontram, respectivamente, nos pontos A e B na trajetória. As velocidades dos móveis são $v_A = 50$ m/s e $v_B = 30$ m/s no mesmo sentido.

Em que instante a distância entre os dois móveis será 50 m?

(a) 200 m

(b) 225 m

(c) 250 m

(d) 300 m

(e) 350 m

Solução:

Escrevamos as equações horárias das trajétórias dos móveis A e B, sabendo que ambos descrevem movimento uniforme:

$$\begin{cases} s_A = s_{0A} + v_A t \\ s_B = s_{0B} + v_B t \end{cases}$$

Os móveis encontram-se no instante t^* tal que $s_A = s_B = s^*$, ou seja:

$$\begin{aligned} s_A = s_B &\Rightarrow s_{0A} + v_A t^* = s_{0B} + v_B t^* \\ &\Rightarrow v_A t^* - v_B t^* = s_{0B} - s_{0A} \\ &\Rightarrow (v_A - v_B) t^* = s_{0B} - s_{0A} \\ &\Rightarrow t^* = \frac{s_{0B} - s_{0A}}{v_A - v_B} \end{aligned}$$

Nesse instante, a posição s^* dos móveis será:

$$s^* = s_{0A} + v_A t^* \Rightarrow s^* = s_{0A} + v_A \left(\frac{s_{0B} - s_{0A}}{v_A - v_B} \right)$$

O script `R` abaixo mostra o resultano numérico correspondente ao desenvolvimento algébrico acima:

```r
# Dados do problema
s_0A <- 50
v_A <- 50
s_0B <- 150
v_B <- 30

# Instante do encontro
t_star <- (s_0B - s_0A) / (v_A - v_B)

# Posição do encontro
s_star <- s_0A + v_A * t_star
```

Os móveis encontram-se no instante $t^* = 5$ s e na posição $s^* = 300$ m.

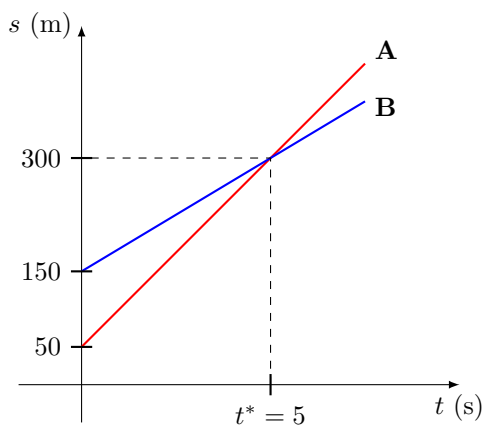

O gráfico abaixo mostra a posição de cada móvel em função do tempo, bem como o ponto de encontro.

Portanto, a resposta correta é letra **D**.

■