1-Escreva abaixo em cada alternativa, dois sinais sinalizados observando apenas os **movimento**:

A - 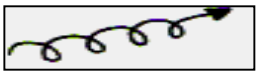 =

B - 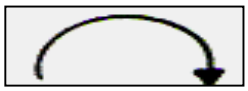 =

C- 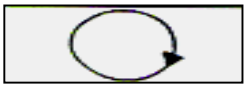 =

D- 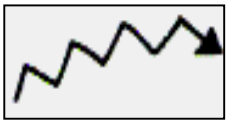 =

E- 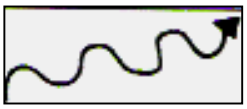 =

F- 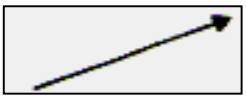 =

2-Escreva abaixo sinais sinalizados com **movimento** e **sem movimento**:

A - Movimento

1 –

2 –

3 –

B – Sem movimento

1 –

2 –

3 –

3 –

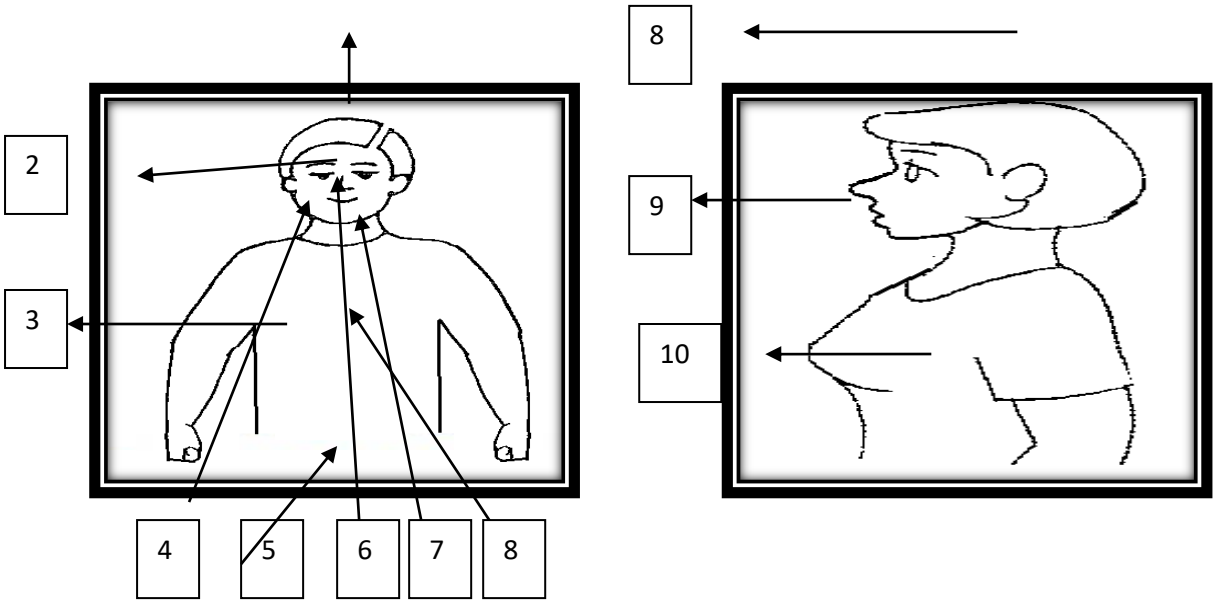

Segue abaixo uma lista de sinais onde vocês observaram onde esse sinal é realizado (localização) e colocaram o número referente ao **ponto de articulação**:

**Desculpe =**

**Aprender =**

**Brincar=**

**Moto =**

**Casa =**

**Palhaço=**

**Amor=**

**Boi=**

**Cachorro=**

**Fome =**

**Bom=**

**Conhecer=**

**Rosa=**

**Laranja=**

**Eu=**

**Porco=**

**Domingo=**

**Terça-Feira=**