제 2 교시

수학 영역

홀수형

5지선다형

1. $9^{\frac{1}{4}} \times 3^{-\frac{1}{2}}$ 의 값은? [2점]

① 1 ② $\sqrt{3}$ ③ 3 ④ $3\sqrt{3}$ ⑤ 9

2. 함수 $f(x) = 3x^3 + 4x + 1$ 에 대하여 $\lim_{h \to 0} \frac{f(1+h) - f(1)}{h}$ 의 값은? [2점]

① 7 ② 9 ③ 11 ④ 13 ⑤ 15

3. 수열 $\{a_n\}$ 에 대하여 $\sum_{k=1}^{4} (2a_k - k) = 0$ 일 때, $\sum_{k=1}^{4} a_k$ 의 값은? [3점]

① 1 ② 2 ③ 3 ④ 4 ⑤ 5

4. 함수

$$f(x) = \begin{cases} 3x - 2 & (x < 1) \\ x^2 - 3x + a & (x \geq 1) \end{cases}$$

이 실수 전체의 집합에서 연속일 때, 상수 a 의 값은? [3점]

① 1 ② 2 ③ 3 ④ 4 ⑤ 5

이 문제지에 관한 저작권은 한국교육과정평가원에 있습니다.

5. 함수 $f(x)=(x+2)(2x^2-x-2)$에 대하여 $f'(1)$의 값은? [3점]

① 6 ② 7 ③ 8 ④ 9 ⑤ 10

6. 1보다 큰 두 실수 a, b가

$$\log_a b=3,\quad \log_3 \frac{b}{a}=\frac{1}{2}$$

을 만족시킬 때, $\log_9 ab$의 값은? [3점]

① $\frac{3}{8}$ ② $\frac{1}{2}$ ③ $\frac{5}{8}$ ④ $\frac{3}{4}$ ⑤ $\frac{7}{8}$

7.

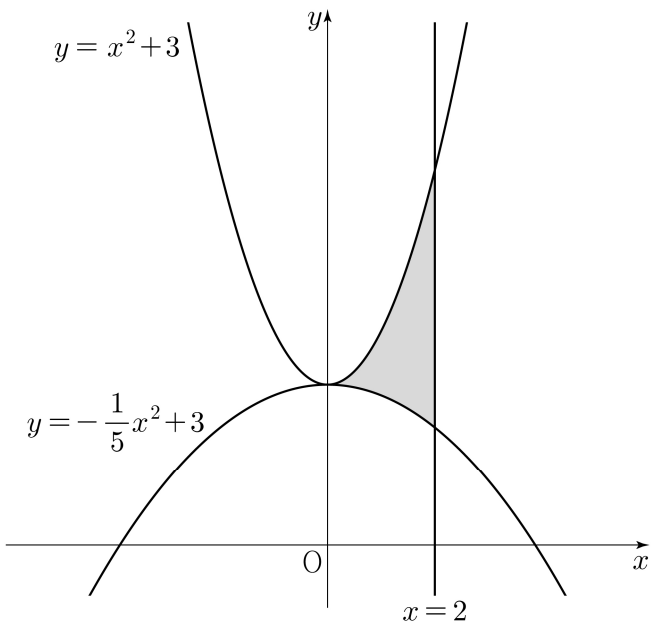

두 곡선 $y=x^2+3$, $y=-\frac{1}{5}x^2+3$과 직선 $x=2$로 둘러싸인 부분의 넓이는? [3점]

① $\frac{18}{5}$ ② $\frac{7}{2}$ ③ $\frac{17}{5}$ ④ $\frac{33}{10}$ ⑤ $\frac{16}{5}$

이 문제지에 관한 저작권은 한국교육과정평가원에 있습니다.

8. $\sin\theta + 3\cos\theta = 0$이고 $\cos(\pi - \theta) > 0$일 때, $\sin\theta$의 값은? [3점]

① $\frac{3\sqrt{10}}{10}$ ② $\frac{\sqrt{10}}{5}$ ③ 0 ④ $-\frac{\sqrt{10}}{5}$ ⑤ $-\frac{3\sqrt{10}}{10}$

9. 양수 a에 대하여 함수 $f(x)$를

$$f(x) = x^3 + 3ax^2 - 9a^2x + 4$$

라 하자. 직선 $y = 5$가 곡선 $y = f(x)$에 접할 때, $f(2)$의 값은? [4점]

① 11 ② 12 ③ 13 ④ 14 ⑤ 15

10. 상수 $a\,(a > 1)$에 대하여 곡선 $y = a^x - 2$ 위의 점 중 제1사분면에 있는 점 A를 지나고 y축에 평행한 직선이 x축과 만나는 점을 B, 곡선 $y = a^x - 2$의 점근선과 만나는 점을 C라 하자. $\overline{AB} = \overline{BC}$이고 삼각형 AOC의 넓이가 8일 때, $a \times \overline{OB}$의 값은? (단, O는 원점이다.) [4점]

① $2^{\frac{13}{6}}$ ② $2^{\frac{7}{3}}$ ③ $2^{\frac{5}{2}}$ ④ $2^{\frac{8}{3}}$ ⑤ $2^{\frac{17}{6}}$

이 문제지에 관한 저작권은 한국교육과정평가원에 있습니다.

11. 시각 $t=0$일 때 원점을 출발하여 수직선 위를 움직이는 점 P가 있다. 실수 k에 대하여 시각이 $t\,(t \geq 0)$일 때 점 P의 속도 $v(t)$가

$$v(t) = t^2 - kt + 4$$

이다. <보기>에서 옳은 것만을 있는 대로 고른 것은? [4점]

<보 기>

ㄱ. $k=0$이면, 시각 $t=1$일 때 점 P의 위치는 $\frac{13}{3}$이다.

ㄴ. $k=3$이면, 출발한 후 점 P의 운동 방향이 한 번 바뀐다.

ㄷ. $k=5$이면, 시각 $t=0$에서 $t=2$까지 점 P가 움직인 거리는 3이다.

① ㄱ ② ㄱ, ㄴ ③ ㄱ, ㄷ
④ ㄴ, ㄷ ⑤ ㄱ, ㄴ, ㄷ

12. 등비수열 $\{a_n\}$이

$$2(a_1 + a_4 + a_7) = a_4 + a_7 + a_{10} = 6$$

을 만족시킬 때, a_{10}의 값은? [4점]

① $\frac{22}{7}$ ② $\frac{24}{7}$ ③ $\frac{26}{7}$ ④ $\frac{30}{7}$ ⑤ $\frac{32}{7}$

이 문제지에 관한 저작권은 한국교육과정평가원에 있습니다.

13. 함수 $f(x)=x^2-4x-3$에 대하여
곡선 $y=f(x)$ 위의 점 $(1,\ -6)$에서의 접선을 l이라 하고,
함수 $g(x)=(x^3-2x)f(x)$에 대하여
곡선 $y=g(x)$ 위의 점 $(1,6)$에서의 접선을 m이라 하자.
두 직선 l, m과 y축으로 둘러싸인 도형의 넓이는? [4점]

① 21 ② 28 ③ 35 ④ 42 ⑤ 49

14.

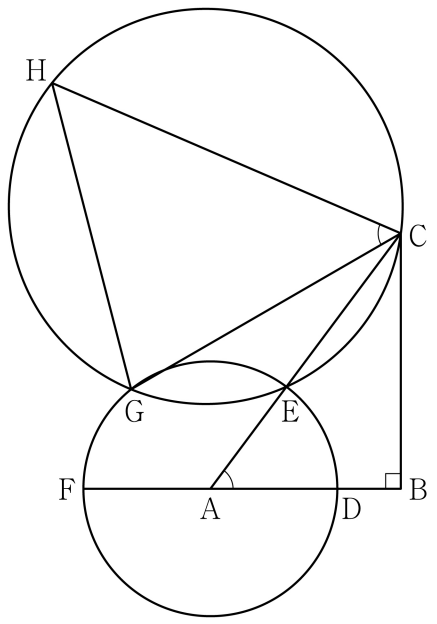

그림과 같이 $\overline{AB}=3$, $\overline{BC}=4$이고 $\angle B=\frac{\pi}{2}$인 직각삼각형 ABC가 있다. 선분 AB를 $2:1$로 내분하는 점을 D, 점 A를 중심으로 하고 반지름의 길이가 $\overline{AD}$인 원이 선분 AC와 만나는 점을 E, 직선 AB가 이 원과 만나는 점 중 D가 아닌 점을 F라 하고, 호 EF 위의 점 G를 $\overline{CG}=2\sqrt{6}$이 되도록 잡는다. 세 점 C, E, G를 지나는 원 위의 점 H가 $\angle HCG=\angle BAC$를 만족시킬 때, 선분 GH의 길이는? [4점]

① $\frac{6\sqrt{15}}{5}$ ② $\frac{38\sqrt{10}}{25}$ ③ $\frac{14\sqrt{3}}{5}$
④ $\frac{32\sqrt{15}}{25}$ ⑤ $\frac{8\sqrt{10}}{5}$

이 문제지에 관한 저작권은 한국교육과정평가원에 있습니다.

15. 함수 $f(x)$가

$$f(x)=\begin{cases} -x^2 & (x<0) \\ x^2-x & (x\geq 0) \end{cases}$$

이고, 양수 a에 대하여 함수 $g(x)$를

$$g(x)=\begin{cases} ax+a & (x<-1) \\ 0 & (-1\leq x<1) \\ ax-a & (x\geq 1) \end{cases}$$

이라 하자. 함수 $h(x)=\int_0^x \left(g(t)-f(t)\right)dt$가 오직 하나의 극값을 갖도록 하는 a의 최댓값을 k라 하자. $a=k$일 때, $k+h(3)$의 값은? [4점]

① $\frac{9}{2}$ ② $\frac{11}{2}$ ③ $\frac{13}{2}$ ④ $\frac{15}{2}$ ⑤ $\frac{17}{2}$

단답형

16. 수열 $\{a_n\}$은 $a_1=1$이고, 모든 자연수 n에 대하여

$$a_{n+1}=n^2a_n+1$$

을 만족시킨다. a_3의 값을 구하시오. [3점]

17. 함수 $f(x)=4x^3-2x$의 한 부정적분 $F(x)$에 대하여 $F(0)=4$일 때, $F(2)$의 값을 구하시오. [3점]

이 문제지에 관한 저작권은 한국교육과정평가원에 있습니다.

18. $\overline{AB}=5$, $\overline{AC}=6$이고 $\cos(\angle BAC)=-\frac{3}{5}$인 삼각형 ABC의 넓이를 구하시오. [3점]

19. $-2 \le x \le 2$인 모든 실수 x에 대하여 부등식

$$-k \le 2x^3+3x^2-12x-8 \le k$$

가 성립하도록 하는 양수 k의 최솟값을 구하시오. [3점]

20. 수열 $\{a_n\}$이 다음 조건을 만족시킨다.

- $a_1=7$
- 2 이상의 자연수 n에 대하여

$$\sum_{k=1}^{n} a_k = \frac{2}{3}a_n + \frac{1}{6}n^2 - \frac{1}{6}n + 10$$

이다.

다음은 $\sum_{k=1}^{12} a_k + \sum_{k=1}^{5} a_{2k+1}$의 값을 구하는 과정이다.

2 이상의 자연수 n에 대하여 $a_{n+1} = \sum_{k=1}^{n+1} a_k - \sum_{k=1}^{n} a_k$이므로

$$a_{n+1} = \frac{2}{3}(a_{n+1}-a_n) + \boxed{(가)}$$

이고, 이 식을 정리하면

$$2a_n + a_{n+1} = 3 \times \boxed{(가)} \qquad \cdots\cdots ㉠$$

이다.

$$\sum_{k=1}^{n} a_k = \frac{2}{3}a_n + \frac{1}{6}n^2 - \frac{1}{6}n + 10 \ (n \ge 2)$$

에서 양변에 $n=2$를 대입하면

$$a_2 = \boxed{(나)} \qquad \cdots\cdots ㉡$$

이다. ㉠과 ㉡에 의하여

$$\sum_{k=1}^{12} a_k + \sum_{k=1}^{5} a_{2k+1} = a_1 + a_2 + \sum_{k=1}^{5}(2a_{2k+1} + a_{2k+2})$$
$$= \boxed{(다)}$$

이다.

위의 (가)에 알맞은 식을 $f(n)$이라 하고, (나), (다)에 알맞은 수를 각각 p, q라 할 때, $\frac{p \times q}{f(12)}$의 값을 구하시오. [4점]

이 문제지에 관한 저작권은 한국교육과정평가원에 있습니다.

21. 최고차항의 계수가 양수인 삼차함수 $f(x)$와 실수 t에 대하여 함수

$$g(x)=\begin{cases} -f(x) & (x<t) \\ f(x) & (x \geq t) \end{cases}$$

는 실수 전체의 집합에서 연속이고 다음 조건을 만족시킨다.

> (가) 모든 실수 a에 대하여 $\lim_{x \to a+} \frac{g(x)}{x(x-2)}$의 값이 존재한다.
>
> (나) $\lim_{x \to m+} \frac{g(x)}{x(x-2)}$의 값이 음수가 되도록 하는 자연수 m의 집합은 $\left\{g(-1),\ -\frac{7}{2}g(1)\right\}$이다.

$g(-5)$의 값을 구하시오. (단, $g(-1) \neq -\frac{7}{2}g(1)$) [4점]

22. 곡선 $y=\log_{16}(8x+2)$ 위의 점 $\mathrm{A}(a,\ b)$와 곡선 $y=4^{x-1}-\frac{1}{2}$ 위의 점 B가 제1사분면에 있다. 점 A를 직선 $y=x$에 대하여 대칭이동한 점이 직선 OB 위에 있고 선분 AB의 중점의 좌표가 $\left(\frac{77}{8},\ \frac{133}{8}\right)$일 때, $a \times b=\frac{q}{p}$이다. $p+q$의 값을 구하시오.
(단, O는 원점이고, p와 q는 서로소인 자연수이다.) [4점]

> ＊ 확인 사항
>
> ○ 답안지의 해당란에 필요한 내용을 정확히 기입(표기)했는지 확인하시오.
>
> ○ 이어서, 「**선택과목(확률과 통계)**」 문제가 제시되오니, 자신이 선택한 과목인지 확인하시오.

이 문제지에 관한 저작권은 한국교육과정평가원에 있습니다.

제 2 교시

수학 영역(확률과 통계)

홀수형

5지선다형

23. 네 문자 a, b, c, d 중에서 중복을 허락하여 3개를 택해 일렬로 나열하는 경우의 수는? [2점]

① 56 ② 60 ③ 64 ④ 68 ⑤ 72

24. 두 사건 A, B에 대하여

$$\mathrm{P}(A)=\frac{2}{5},\quad \mathrm{P}(B\mid A)=\frac{1}{4},\quad \mathrm{P}(A\cup B)=1$$

일 때, $\mathrm{P}(B)$의 값은? [3점]

① $\frac{7}{10}$ ② $\frac{3}{4}$ ③ $\frac{4}{5}$ ④ $\frac{17}{20}$ ⑤ $\frac{9}{10}$

이 문제지에 관한 저작권은 한국교육과정평가원에 있습니다.

25.

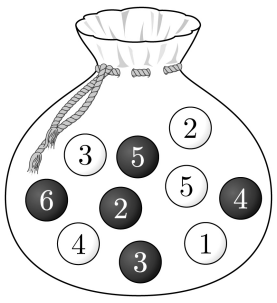

주머니에 숫자 1, 2, 3, 4, 5가 하나씩 적혀 있는 흰 공 5개와 숫자 2, 3, 4, 5, 6이 하나씩 적혀 있는 검은 공 5개가 들어 있다. 이 주머니에서 임의로 2개의 공을 동시에 꺼낼 때, 꺼낸 2개의 공이 서로 같은 색이거나 꺼낸 2개의 공에 적힌 수가 서로 같을 확률은? [3점]

① $\frac{7}{15}$ ② $\frac{8}{15}$ ③ $\frac{3}{5}$ ④ $\frac{2}{3}$ ⑤ $\frac{11}{15}$

26. 평균이 m이고 표준편차가 5인 정규분포를 따르는 모집단에서 크기가 36인 표본을 임의추출하여 얻은 표본평균을 이용하여 구한 모평균 m에 대한 신뢰도 99%의 신뢰구간이 $1.2 \le m \le a$이다. a의 값은? (단, Z가 표준정규분포를 따르는 확률변수일 때, $\mathrm{P}(|Z| \le 2.58) = 0.99$로 계산한다.) [3점]

① 5.1 ② 5.2 ③ 5.3 ④ 5.4 ⑤ 5.5

이 문제지에 관한 저작권은 한국교육과정평가원에 있습니다.

27. 이산확률변수 X가 가지는 값이 0부터 4까지의 정수이고

$$\mathrm{P}(X=x)=\begin{cases} \dfrac{|2x-1|}{12} & (x=0,\ 1,\ 2,\ 3) \\ a & (x=4) \end{cases}$$

일 때, $\mathrm{V}\left(\dfrac{1}{a}X\right)$의 값은? (단, a는 0이 아닌 상수이다.) [3점]

① 36 ② 39 ③ 42 ④ 45 ⑤ 48

28.

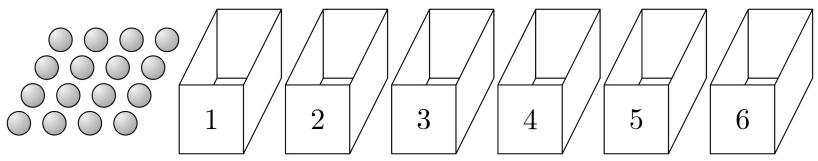

16개의 공과 1부터 6까지의 자연수가 하나씩 적혀 있는 여섯 개의 빈 상자가 있다. 한 개의 주사위를 사용하여 다음 시행을 한다.

> 주사위를 한 번 던져 나온 눈의 수가 k일 때,
> k가 홀수이면
> 1, 3, 5가 적힌 상자에 공을 각각 1개씩 넣고,
> k가 짝수이면
> k의 약수가 적힌 상자에 공을 각각 1개씩 넣는다.

이 시행을 4번 반복한 후 여섯 개의 상자에 들어 있는 모든 공의 개수의 합이 홀수일 때, 3이 적힌 상자에 들어 있는 공의 개수가 2가 적힌 상자에 들어 있는 공의 개수보다 1개 더 많을 확률은? [4점]

① $\dfrac{1}{8}$ ② $\dfrac{3}{16}$ ③ $\dfrac{1}{4}$ ④ $\dfrac{5}{16}$ ⑤ $\dfrac{3}{8}$

이 문제지에 관한 저작권은 한국교육과정평가원에 있습니다.

단답형

29. 6 이하의 자연수 a에 대하여 한 개의 주사위와 한 개의 동전을 사용하여 다음 시행을 한다.

> 주사위를 한 번 던져
> 나온 눈의 수가 a보다 작거나 같으면
> 동전을 5번 던져 앞면이 나온 횟수를 기록하고,
> 나온 눈의 수가 a보다 크면
> 동전을 3번 던져 앞면이 나온 횟수를 기록한다.

이 시행을 19200번 반복하여 기록한 수가 3인 횟수를 확률변수 X라 하자. $\mathrm{E}(X)=4800$일 때, $\mathrm{P}(X \le 4800+30a)$의 값을 오른쪽 표준정규분포표를 이용하여 구한 값이 k이다. $1000 \times k$의 값을 구하시오. [4점]

z	$\mathrm{P}(0 \le Z \le z)$
0.5	0.191
1.0	0.341
1.5	0.433
2.0	0.477
2.5	0.494
3.0	0.499

30. 비어 있는 주머니 10개가 일렬로 놓여 있고, 공 8개가 있다. 각 주머니에 들어 있는 공의 개수가 2 이하가 되도록 공을 주머니에 남김없이 나누어 넣을 때, 다음 조건을 만족시키는 경우의 수를 구하시오. (단, 공끼리는 서로 구별하지 않는다.) [4점]

> (가) 들어 있는 공의 개수가 1인 주머니는 4개 또는 6개이다.
> (나) 들어 있는 공의 개수가 2인 주머니와 이웃한 주머니에는 공이 들어 있지 않다.

> ＊ 확인 사항
> ○ 답안지의 해당란에 필요한 내용을 정확히 기입(표기)했는지 확인하시오.
> ○ 이어서, 「**선택과목(미적분)**」 문제가 제시되오니, 자신이 선택한 과목인지 확인하시오.

이 문제지에 관한 저작권은 한국교육과정평가원에 있습니다.

제 2 교시

수학 영역(미적분)

홀수형

5지선다형

23. $\lim_{x \to 0} \frac{\tan 6x}{2x}$ 의 값은? [2점]

① 1 ② 2 ③ 3 ④ 4 ⑤ 5

24. $\int_0^{\frac{\pi}{2}} \sqrt{\sin x - \sin^3 x}\, dx$ 의 값은? [3점]

① $\frac{1}{6}$ ② $\frac{1}{3}$ ③ $\frac{1}{2}$ ④ $\frac{2}{3}$ ⑤ $\frac{5}{6}$

이 문제지에 관한 저작권은 한국교육과정평가원에 있습니다.

25. 수열 $\{a_n\}$이 모든 자연수 n에 대하여

$$\sqrt{9n^2-5}+2n < a_n < 5n+1$$

을 만족시킬 때, $\lim_{n\to\infty}\frac{(a_n+2)^2}{na_n+5n^2-2}$의 값은? [3점]

① $\frac{1}{2}$ ② $\frac{3}{2}$ ③ $\frac{5}{2}$ ④ $\frac{7}{2}$ ⑤ $\frac{9}{2}$

26.

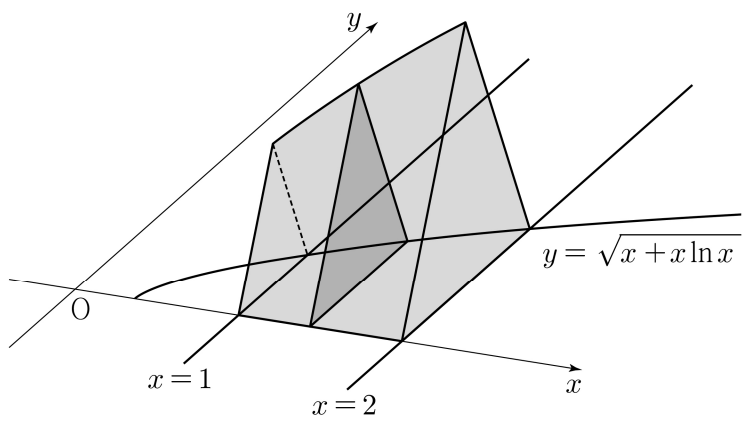

그림과 같이 곡선 $y=\sqrt{x+x\ln x}$와 x축 및 두 직선 $x=1$, $x=2$로 둘러싸인 부분을 밑면으로 하는 입체도형이 있다. 이 입체도형을 x축에 수직인 평면으로 자른 단면이 모두 정삼각형일 때, 이 입체도형의 부피는? [3점]

① $\frac{\sqrt{3}(3+8\ln 2)}{16}$ ② $\frac{\sqrt{3}(5+12\ln 2)}{24}$ ③ $\frac{\sqrt{3}(1+12\ln 2)}{16}$
④ $\frac{\sqrt{3}(1+2\ln 2)}{4}$ ⑤ $\frac{\sqrt{3}(1+9\ln 2)}{12}$

이 문제지에 관한 저작권은 한국교육과정평가원에 있습니다.

27. 매개변수 t로 나타내어진 곡선

$$x = e^{4t}(1+\sin^2 \pi t), \quad y = e^{4t}(1-3\cos^2 \pi t)$$

를 C라 하자. 곡선 C가 직선 $y = 3x - 5e$와 만나는 점을 P라 할 때, 곡선 C 위의 점 P에서의 접선의 기울기는? [3점]

① $\frac{3\pi-4}{\pi+4}$ ② $\frac{3\pi-2}{\pi+6}$ ③ $\frac{3\pi}{\pi+8}$ ④ $\frac{3\pi+2}{\pi+10}$ ⑤ $\frac{3\pi+4}{\pi+12}$

28. 함수

$$f(x) = \frac{1}{2}x^2 - x + \ln(1+x)$$

와 양수 t에 대하여 점 $(s,\ f(s))\ (s>0)$에서 y축에 내린 수선의 발과 곡선 $y=f(x)$ 위의 점 $(s,\ f(s))$에서의 접선이 y축과 만나는 점 사이의 거리가 t가 되도록 하는 s의 값을 $g(t)$라 하자. $\int_{\frac{1}{2}}^{\frac{27}{4}} g(t)\,dt$의 값은? [4점]

① $\frac{161}{12}+\ln 3$ ② $\frac{40}{3}+\ln 3$ ③ $\frac{53}{4}+\ln 2$ ④ $\frac{79}{6}+\ln 2$ ⑤ $\frac{157}{12}+\ln 2$

이 문제지에 관한 저작권은 한국교육과정평가원에 있습니다.

단답형

29. 첫째항과 공차가 같은 등차수열 $\{a_n\}$과 등비수열 $\{b_n\}$이 다음 조건을 만족시킨다.

> 어떤 자연수 k에 대하여
>
> $$b_{k+i}=\frac{1}{a_i}-1 \ (i=1,\ 2,\ 3)$$
>
> 이다.

부등식

$$0<\sum_{n=1}^{\infty}\left(b_n-\frac{1}{a_n a_{n+1}}\right)<30$$

이 성립할 때, $a_2\times\sum_{n=1}^{\infty}b_{2n}=\frac{q}{p}$이다. $p+q$의 값을 구하시오. (단, $a_1\neq 0$이고, p와 q는 서로소인 자연수이다.) [4점]

30. 실수 전체의 집합에서 증가하는 연속함수 $f(x)$의 역함수 $f^{-1}(x)$가 다음 조건을 만족시킨다.

> (가) $|x|\le 1$일 때, $4\times\left(f^{-1}(x)\right)^2=x^2\left(x^2-5\right)^2$이다.
>
> (나) $|x|>1$일 때, $\left|f^{-1}(x)\right|=e^{|x|-1}+1$이다.

실수 m에 대하여 기울기가 m이고 점 $(1,\ 0)$을 지나는 직선이 곡선 $y=f(x)$와 만나는 점의 개수를 $g(m)$이라 하자.
함수 $g(m)$이 $m=a$, $m=b\,(a<b)$에서 불연속일 때,

$g(a)\times\left(\lim_{m\to a+}g(m)\right)+g(b)\times\left(\frac{\ln b}{b}\right)^2$의 값을 구하시오.

(단, $\lim_{x\to\infty}\frac{\ln x}{x}=0$) [4점]

> ＊ 확인 사항
>
> ○ 답안지의 해당란에 필요한 내용을 정확히 기입(표기)했는지 확인하시오.
>
> ○ 이어서, 「**선택과목(기하)**」 문제가 제시되오니, 자신이 선택한 과목인지 확인하시오.

이 문제지에 관한 저작권은 한국교육과정평가원에 있습니다.

제 2 교시

수학 영역(기하)

홀수형

5지선다형

23. 두 벡터 $\vec{a}=(4,\ 1)$, $\vec{b}=(-1,\ -1)$에 대하여 $\vec{a}+\vec{b}$의 모든 성분의 합은? [2점]

① 1 ② 2 ③ 3 ④ 4 ⑤ 5

24. 포물선 $y^2=12(x-2)$의 초점과 준선 사이의 거리는? [3점]

① 6 ② 7 ③ 8 ④ 9 ⑤ 10

이 문제지에 관한 저작권은 한국교육과정평가원에 있습니다.

25. 좌표공간의 점 $\mathrm{A}\left(3,\ -\frac{3}{2},\ -2\right)$를 yz평면에 대하여 대칭이동한 점을 B, 점 A를 원점에 대하여 대칭이동한 점을 C라 할 때, 선분 BC의 길이는? [3점]

① $\sqrt{21}$ ② $\sqrt{22}$ ③ $\sqrt{23}$ ④ $2\sqrt{6}$ ⑤ 5

26. 양수 a에 대하여 두 초점이 F, F′인 쌍곡선 $\frac{x^2}{a^2}-\frac{y^2}{a^2}=-1$ 위의 점 $(a,\ \sqrt{2}a)$에서의 접선이 y축과 만나는 점을 P라 하자. $\overline{\mathrm{PF}}\times\overline{\mathrm{PF'}}=8$일 때, a의 값은? [3점]

① $\sqrt{3}$ ② $\frac{4\sqrt{3}}{3}$ ③ $\frac{5\sqrt{3}}{3}$ ④ $2\sqrt{3}$ ⑤ $\frac{7\sqrt{3}}{3}$

이 문제지에 관한 저작권은 한국교육과정평가원에 있습니다.

27.

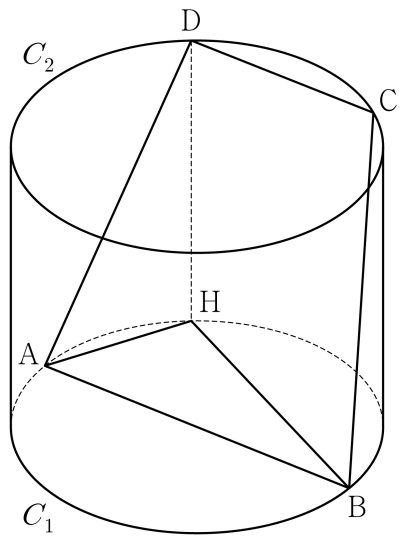

그림과 같이 지름의 길이가 5인 두 원 C_1, C_2를 두 밑면으로 하는 원기둥이 있고, 원 C_1 위의 $\overline{AB}=5$인 두 점 A, B와 원 C_2 위의 $\overline{CD}=3$인 두 점 C, D에 대하여 $\overline{AD}=\overline{BC}$이다. 점 D에서 원 C_1을 포함하는 평면에 내린 수선의 발을 H라 하자. 사각형 ABCD의 넓이가 삼각형 ABH의 넓이의 4배일 때, 이 원기둥의 높이는? [3점]

① $3\sqrt{2}$ ② $\sqrt{19}$ ③ $2\sqrt{5}$ ④ $\sqrt{21}$ ⑤ $\sqrt{22}$

28.

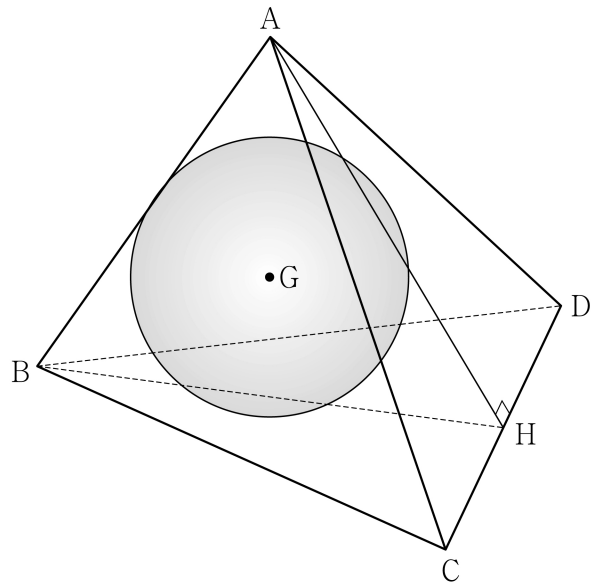

그림과 같이 $\overline{AB}=\overline{CD}=4$, $\overline{BC}=\overline{BD}=2\sqrt{5}$인 사면체 ABCD가 있고, 점 A에서 직선 CD에 내린 수선의 발 H에 대하여 두 평면 ABH와 BCD는 서로 수직이고 $\overline{AH}=4$이다. 삼각형 ABH의 무게중심을 G라 하고, 점 G를 중심으로 하고 평면 ACD에 접하는 구를 S라 하자. $\angle APG=\frac{\pi}{2}$인 구 S 위의 모든 점 P가 나타내는 도형을 T라 할 때, 도형 T의 평면 ABC 위로의 정사영의 넓이는? [4점]

① $\frac{\pi}{7}$ ② $\frac{\pi}{6}$ ③ $\frac{\pi}{5}$ ④ $\frac{\pi}{4}$ ⑤ $\frac{\pi}{3}$

이 문제지에 관한 저작권은 한국교육과정평가원에 있습니다.

단답형

29.

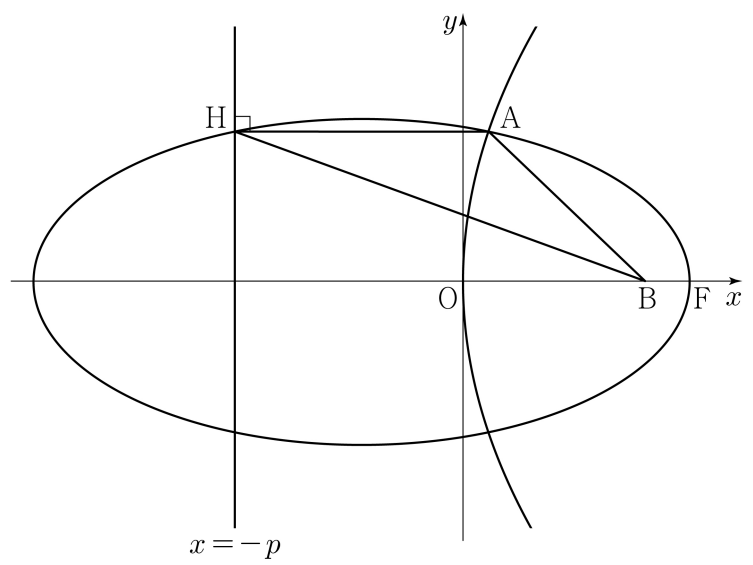

그림과 같이 초점이 $\mathrm{F}(p,\,0)\,(p>0)$이고 준선이 $x=-p$인 포물선 위의 점 중 제1사분면에 있는 점 A에서 포물선의 준선에 내린 수선의 발을 H라 하고, 두 초점이 x축 위에 있고 세 점 F, A, H를 지나는 타원의 x좌표가 양수인 초점을 B라 하자. 삼각형 AHB의 둘레의 길이가 $p+27$, 넓이가 $2p+12$일 때, 선분 HF의 길이를 k라 하자. k^2의 값을 구하시오. [4점]

30. 좌표평면에서 길이가 $10\sqrt{2}$인 선분 AB를 지름으로 하는 원 위의 두 점 P, Q가

$$(\overrightarrow{\mathrm{PA}}+\overrightarrow{\mathrm{PB}})\cdot(\overrightarrow{\mathrm{PQ}}+\overrightarrow{\mathrm{PB}})=2\,|\overrightarrow{\mathrm{PQ}}|^2$$

을 만족시킨다. $|\overrightarrow{\mathrm{PB}}|=14$일 때, $|\overrightarrow{\mathrm{PA}}\cdot\overrightarrow{\mathrm{QB}}|=\dfrac{q}{p}$이다. $p+q$의 값을 구하시오.
(단, $|\overrightarrow{\mathrm{QB}}|>0$이고, p와 q는 서로소인 자연수이다.) [4점]

* 확인 사항

○ 답안지의 해당란에 필요한 내용을 정확히 기입(표기)했는지 확인하시오.

이 문제지에 관한 저작권은 한국교육과정평가원에 있습니다.