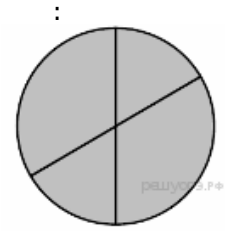

↑ **тапсырма 1**

Электрондық кестенің фрагменті берілген
:

	A	B	C	D
1	2	4	6	8
2	=B1/A1		=C1-B1	=D1/A1

Төменде келтірілген формулалардың қайсысын B2 ұяшығына жазуға болады, осылайша есептеулер аяқталғаннан кейін A2:D2 ұяшықтарының диапазонының мәндері суретке сәйкес диаграмма тұрғызылады?

1) =C1/A1+1
2) =A1-1
3) =C1+B1
4) =C1+1

↑ **тапсырма 2**

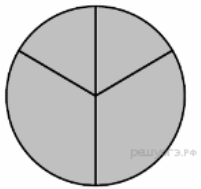

	A	B	C	D
1	2	4	6	8
2	=D1/B1	=D1-B1		=C1/3

Төмендегі формулалардың қайсысын C2 ұяшығына жазуға болады, осылайша есептеулер аяқталғаннан кейін A2:D2 ұяшықтарының диапазонының мәндері суретке сәйкес келетін диаграмма тұрғызылады?

1) =C1+B1
2) =D1−1
3) =C1+1
4) =A1+2

↑ **тапсырма 3**

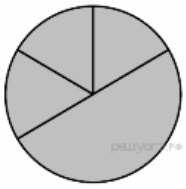

	A	B	C	D
1	3	4	2	5
2		=A1*3	=B1-1	=D1-2

Төменде келтірілген формулалардың қайсысын A2 ұяшығына жазуға болады, осылайша есептеулер аяқталғаннан кейін A2:D2 ұяшықтарының диапазонының мәндері суретке сәйкес келетін диаграмма тұрғызылады?

1) =D1*2
2) =D1-C1
3) =B1-A1
4) =B1/C1

↑ **тапсырма 4**

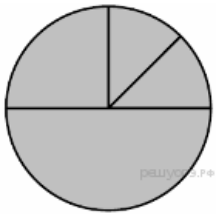

	A	B	C	D
1	3	4	2	5
2	=D1-C1+1		=B1*4	=D1+A1

Төмендегі формулалардың қайсысы A2:D2 ұяшықтары диапазонының мәндері бойынша есептеулер аяқталғаннан кейін диаграмма құру үшін суретке сәйкес келеді?

1) =D1−1
2) =B1+1
3) =C1*D1
4) =B1/C1

↑ **тапсырма 5**

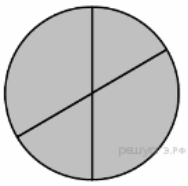

	A	B	C	D
1	2	4	6	8
2		=C1/A1+1	=C1-B1	=D1/A1

Төменде келтірілген формулалардың қайсысын A2 ұяшығына жазуға болады, осылайша есептеулер аяқталғаннан кейін A2:D2 ұяшықтарының диапазонының мәндері суретке сәйкес келетін диаграмма тұрғызылады?

1) =D1-1
2) =C1+B1
3) =B1/A1
4) =A1-1

↑ **тапсырма 6**

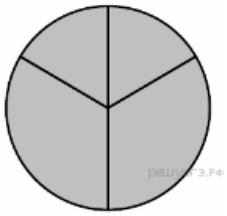

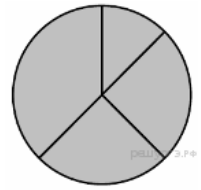

	A	B	C	D
1	2	4	6	8
2	=D1/B1	=D1-B1	=A1+2	

Төмендегі формулалардың қайсысы A2:D2 ұяшықтары диапазонының мәндері бойынша есептеулер аяқталғаннан кейін диаграмманы құру үшін D2 ұяшығына суретке сәйкес келеді?

1) =A1-1
2) =C1+B1
3) =C1+1
4) =C1/3

↑ тапсырма **7**

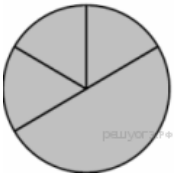

	A	B	C	D
1	2	4	6	8
2	=B1-A1	=A1*2		=D1-2

Төмендегі формулалардың қайсысын C2 ұяшығына жазуға болады, осылайша есептеулер аяқталғаннан кейін A2:D2 ұяшықтарының диапазонының мәндері суретке сәйкес келетін диаграмма тұрғызылады?

1) =C1+B1
2) =A1-1
3) =C1+1
4) =C1-A1

↑ **тапсырма 8**

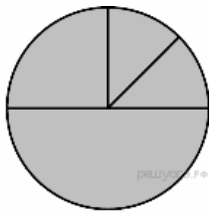

	A	B	C	D
1	3	4	2	5
2	=D1-C1	=A1*3		=D1-2

Төменде берілген формулалардың қайсысын C2 ұяшығына жазуға болады, осылайша есептеулер аяқталғаннан кейін A2:D2 ұяшықтарының диапазонының мәндері суретке сәйкес келетін диаграмма тұрғызылады?

1) =B1-A1
2) =B1-1
3) =C1+B1
4) =D1*2

Тапсырма 9

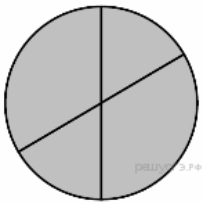

	A	B	C	D
1	3	4	2	5
2	=D1-C1+1	=D1-1		=B1*4

Төмендегі формулалардың қайсысын С2 ұяшығына жазуға болады, осылайша есептеулер аяқталғаннан кейін A2:D2 ұяшықтарының диапазонының мәндері суретке сәйкес келетін диаграмма тұрғызылады?

1) =D1-A1
2) =B1+1
3) =D1+A1
4) =C1*D1

Тапсырма 10

	A	B	C	D
1	2	4	6	8
2	=B1/A1	=C1/A1+1		=D1/A1

Төменде берілген формулалардың қайсысын С2 ұяшығына жазуға болады, осылайша есептеулер аяқталғаннан кейін A2:D2 ұяшықтарының диапазонының мәндері суретке сәйкес келетін диаграмма тұрғызылады?

1) =C1-B1
2) =A1-1
3) =D1-1
4) =C 1+1