B

TAREA DE RECUPERACIÓN

UNIDAD EDUCATIVA FISCOMISIONAL
"DANIEL ÁLVAREZ BURNEO"
MATEMÁTICA SUPERIOR

DATOS INFORMATIVOS			
Nombre del estudiante:	_____	**Tercero** "____"	Docente: Dr. Darwin Santórum. Mgs

RESOLVER:

1) En la figura, si AP=5 y PC=4, calcular BC 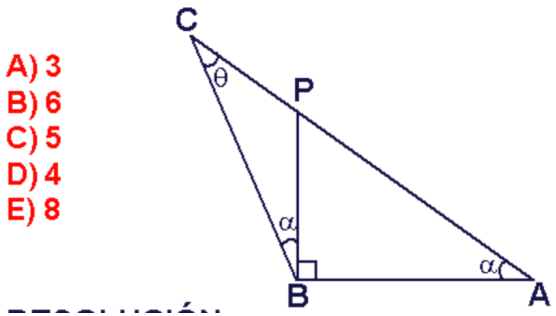 A) 3 B) 6 C) 5 D) 4 E) 8	2) H: E es recto Calcule x. 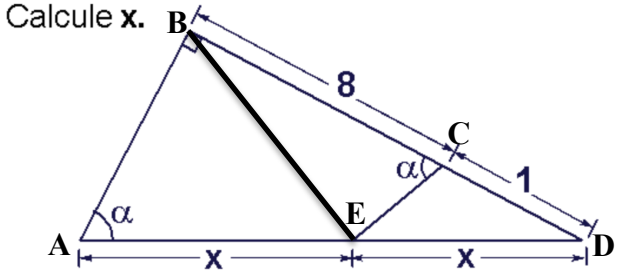 A) 4 B) 6 C) 8 D) 5 E) 9	3) Calcular "x" 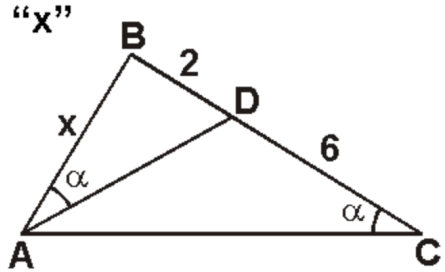 A) 3 B) 6 C) 5 D) 4 E) 8
Primero demuestre que $\Delta ABC \sim \Delta BPC$	Primero demuestre que $\Delta ABD \sim \Delta BEC$	Primero demuestre que $\Delta ABD \sim \Delta ABC$

TAREA DE RECUPERACIÓN

4) Calcular la altura (h) del trapecio ABCD 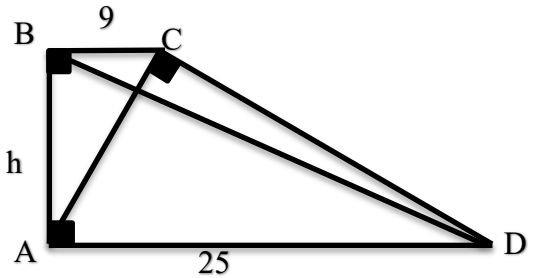 Sol: $a)\ 13,\ b)16,\ c)615,\ d)14, e)18$	5) Calcular "x" 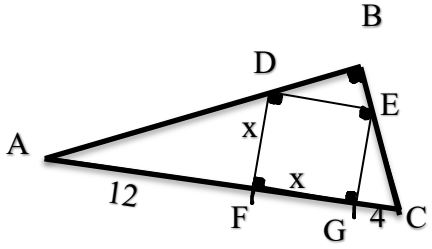 Sol: $a)\ 8,\ b)4\sqrt{3},\ c)6\sqrt{3},\ d)10, e)4\sqrt{2}$	6) Del gráfico calcular "x" 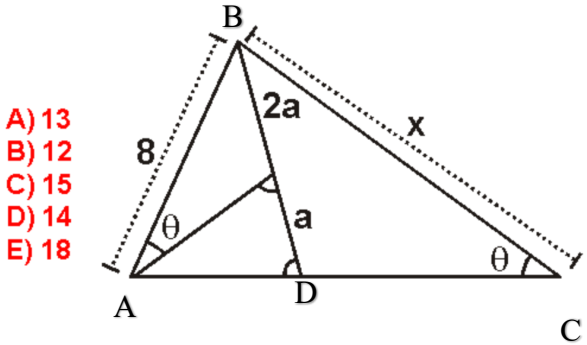
Demuestre primeramente que $\Delta BAD \sim \Delta ABC$	Demuestre primeramente que $\Delta ADF \sim \Delta CGE$	Demuestre primeramente que $\Delta ABP \sim \Delta BDC$. y que BD es bisectriz.

TAREA DE RECUPERACIÓN

7)

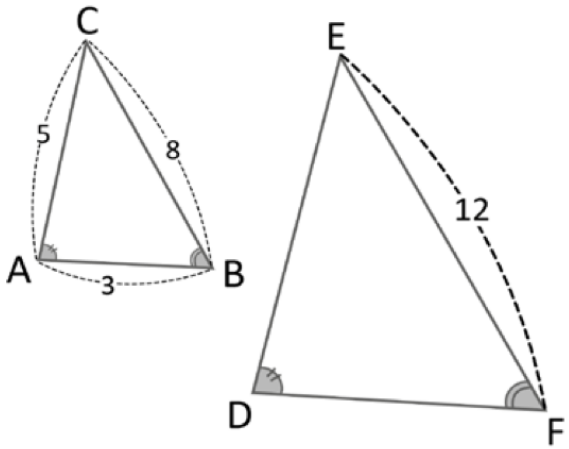

En la figura se cumple que $\measuredangle A = \measuredangle D$ y $\measuredangle B = \measuredangle F$. ¿Cuál es la longitud de DF?

8)

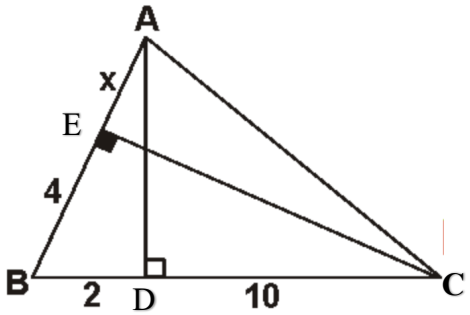

En el triángulo ABC, calcular "x"

A) 3
B) 6
C) 2
D) 4
E) 5

9)

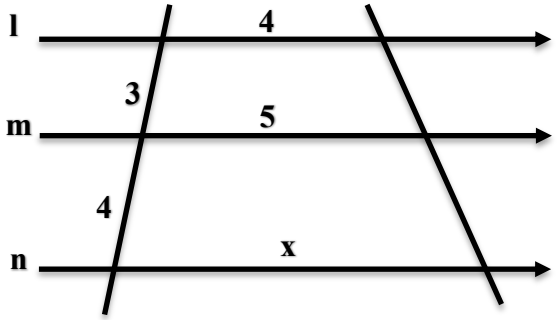

Encuentre el valor de "x". considerando que l||m, m||n

Demuestre primeramente que $\Delta AFD \sim \Delta CGE$

Demuestre primeramente que $\Delta ABD \sim \Delta BEC$

Proponga directamente las proporciones.

TAREA DE RECUPERACIÓN

10)

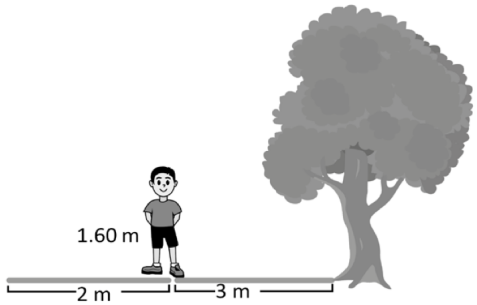

José se coloca justo en el extremo de la sombra que proyecta un árbol. Si el árbol proyecta una sombra de 3m y José proyecta una sombra de 2 metros y si adem'as la altura de José es de 1.60 m, ¿Cuál es la altura aproximada del árbol?

11) En cada literal e $\Delta ABC \sim \Delta DEF$ y los vérties A, B, C corresponden a lo vértices D, E, F respectivamente. Encuentra la medida que se pide en a), b) y c).

a) $\Delta ABC: AB = 6, BC = 8\,, CA = 4$
$\Delta DEF: DE = 3$
Encuentre: $FD =$

b) $\Delta ABC: \measuredangle A = 40°, \measuredangle B = 30°$
$\Delta DEF: \measuredangle D = 40°$
Encuentre: $\measuredangle F =$

c) $\Delta ABC: AB = 9, \measuredangle B = 60°\,, BC = 6$
$\Delta DEF: DE = 3$
Encuentre$EF =$

TAREA DE RECUPERACIÓN

(DEL 11 AL 20) TOMADOS DE: GEOMETRIA DE CALVACHE

11) T) DH . BC = AB . HG 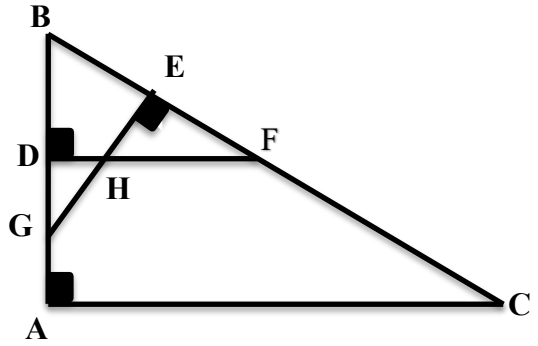	12) T: BC . DF = DE . AC 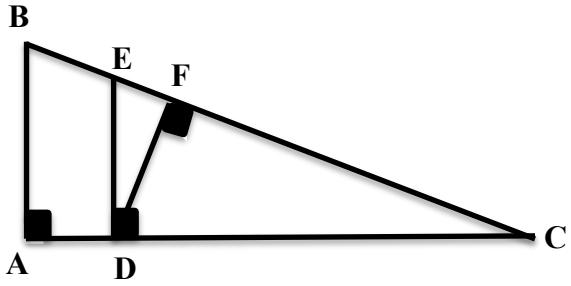	13) T) AF . HE = HC . FG 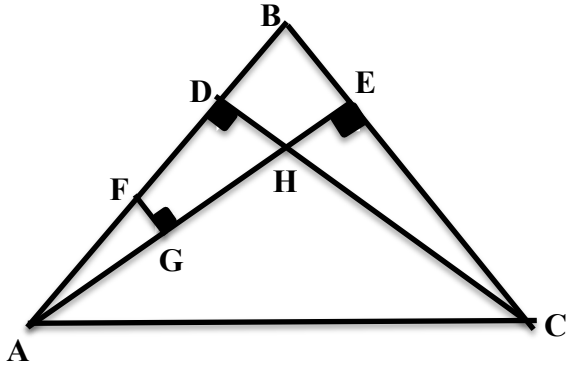
Primero demuestre que $\Delta ABC \sim \Delta EFH$ Ahora demuestre que $\Delta EFH \sim \Delta DGH$ Por transitividad: $\Delta ABC \sim \Delta DGH$ Entonces se pueden establecer la proporción:	Primero demuestre que $\Delta ABC \sim \Delta DEF$ Entonces se pueden establecer la proporción:	Primero demuestre que $\Delta ADH \sim \Delta HEC$ Ahora demuestre que $\Delta ADH \sim \Delta AFG$ Por transitividad: $\Delta HEC \sim \Delta AFG$ Entonces se pueden establecer la proporción:

TAREA DE RECUPERACIÓN

14) T) AB . EF = HE . BC 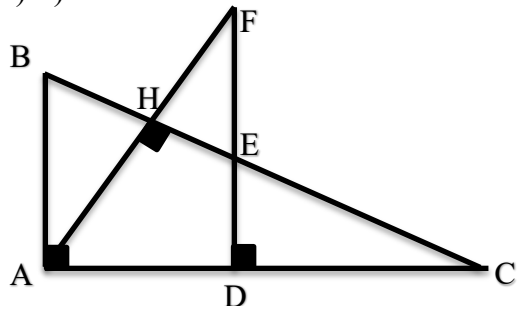	15) CD . AI = AC . BD 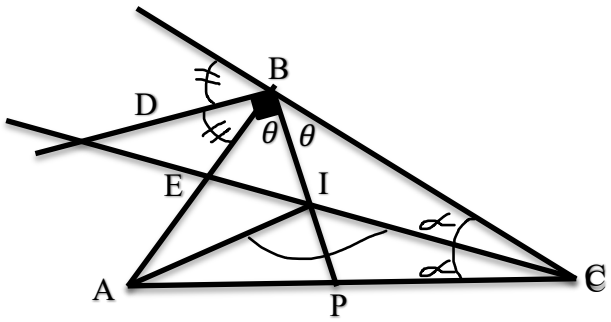	16) T) AE . AD = AC . AB 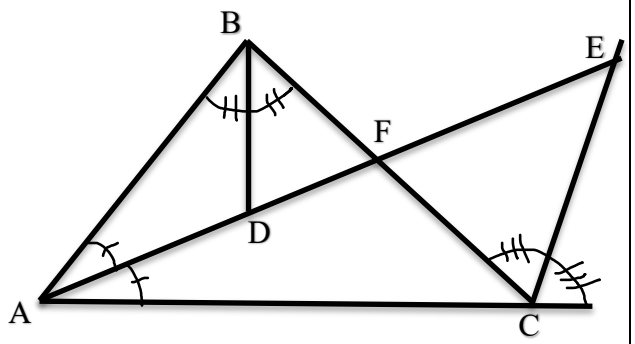
Demuestre primeramente que $\Delta ABC \sim \Delta EDC$ Ahora demuestre que $\Delta EDC \sim \Delta EHF$ Por transitividad: $\Delta ABC \sim \Delta EHF$ Entonces se pueden establecer la proporción:	Por el teorema 6 el ángulo I = Demuestre primeramente que $\Delta AIC \sim \Delta DBC$ Entonces podemos establecer la proporción:	Por teorema el ángulo E = Demuestre primeramente que $\Delta AEC \sim \Delta ABD$. y que BD es bisectriz. Entonces podemos establecer la proporción:

TAREA DE RECUPERACIÓN

17)

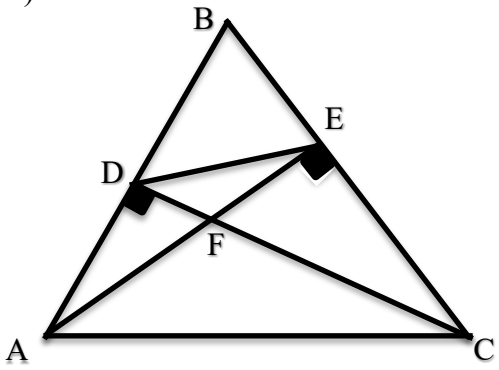

T) DE . CF = AC . EF

Considere que F es ortocentro y
DE es antiparalela de AC

Demuestre primeramente que $\Delta AFD \sim \Delta CEF$

18)

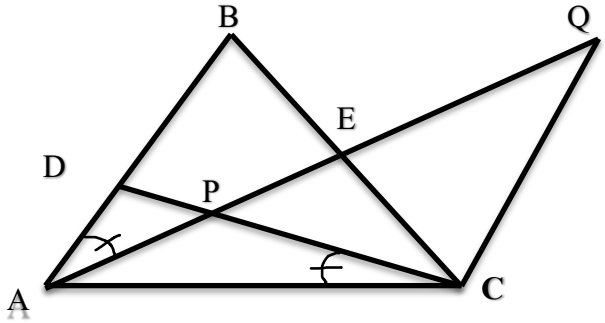

H) $\Delta ABC.\ es$ Equilátero y CP = CQ
T) EQ . DA = EC . DP

19)

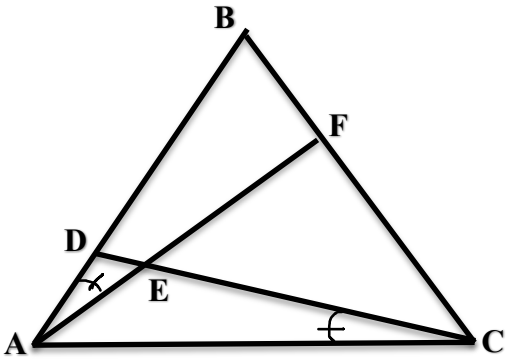

H) ΔABC Equilátero
T) FC^2 = AF . EF

Proponga directamente las proporciones.

20)

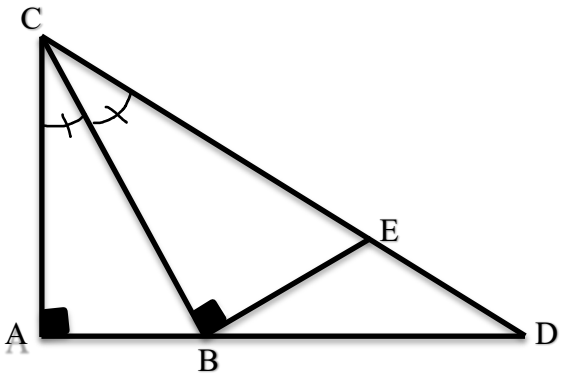

T) $DB^2 = DC \cdot DE$