Decimales, porcentajes y fracciones

Instrucciones: Resuelve los siguientes ejercicios anotando en cada columna la representación correcta, como se muestra en el ejemplo.

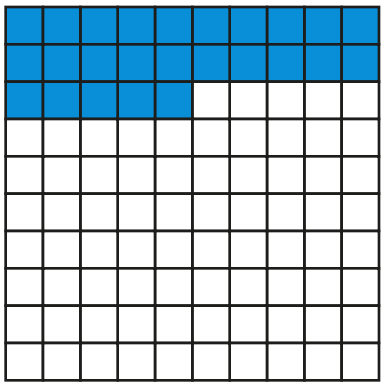

Decimal	Porcentaje	Fracción
0.25	25%	$\frac{25}{100}$

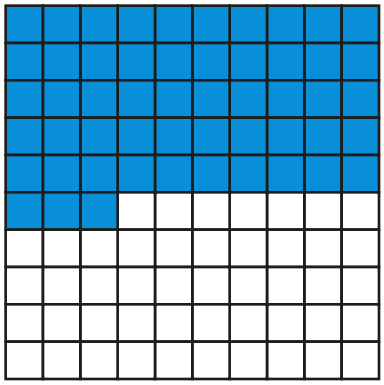

Decimal	Porcentaje	Fracción

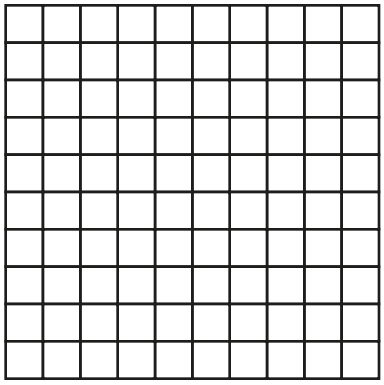

Decimal	Porcentaje	Fracción
	72%	

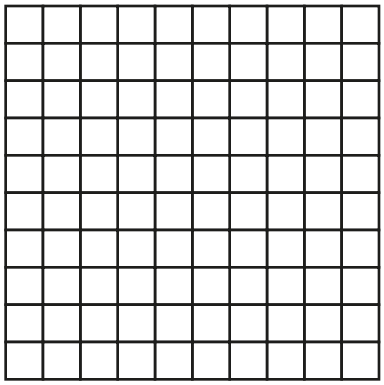

Decimal	Porcentaje	Fracción
0.47		

Imprime este archivo solo si es necesario. Si lo haces, procura utilizar papel reciclado.

Decimales, porcentajes y fracciones

Instrucciones: Resuelve los siguientes ejercicios anotando en cada columna la representación correcta, como se muestra en el ejemplo.

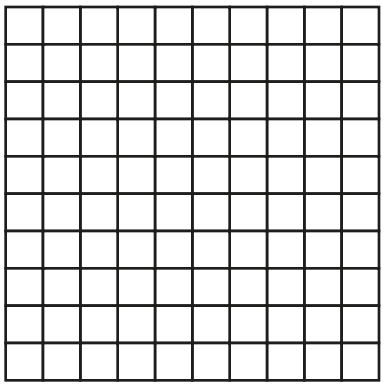

Decimal	Porcentaje	Fracción
		$\frac{65}{100}$

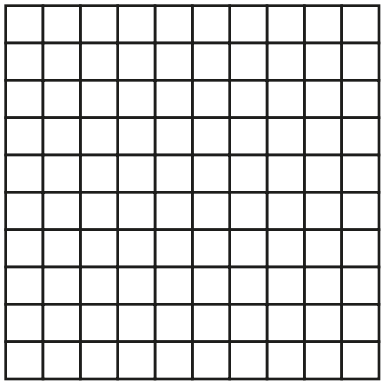

Decimal	Porcentaje	Fracción
	33%	

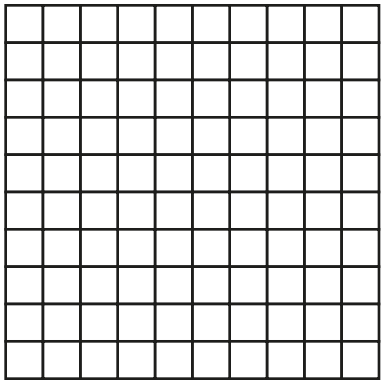

Decimal	Porcentaje	Fracción
0.28		

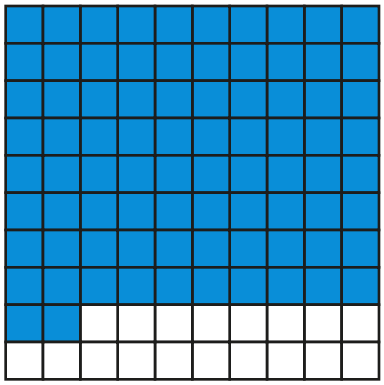

Decimal	Porcentaje	Fracción

Imprime este archivo solo si es necesario. Si lo haces, procura utilizar papel reciclado.

Decimales, porcentajes y fracciones

Instrucciones: Resuelve los siguientes ejercicios anotando en cada columna la representación correcta, como se muestra en el ejemplo.

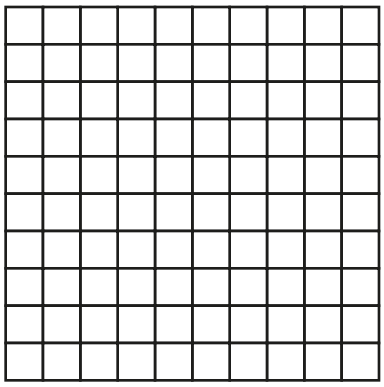

Decimal	Porcentaje	Fracción
0.91		

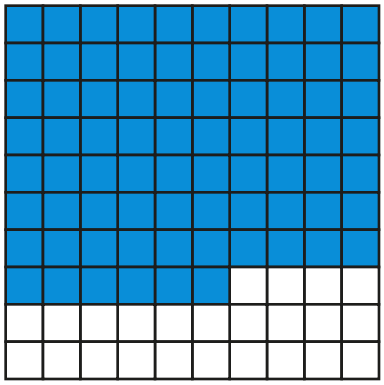

Decimal	Porcentaje	Fracción

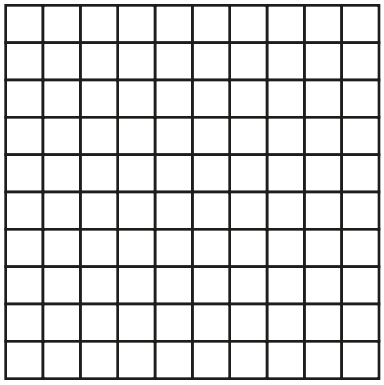

Decimal	Porcentaje	Fracción
		$\frac{14}{100}$

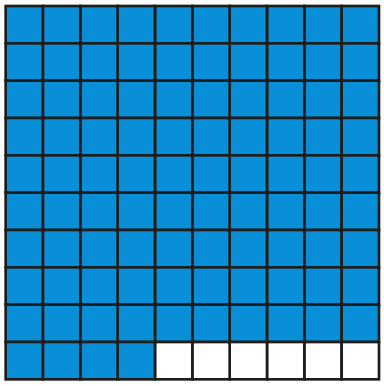

Decimal	Porcentaje	Fracción

Imprime este archivo solo si es necesario. Si lo haces, procura utilizar papel reciclado.

Decimales, porcentajes y fracciones (SOLUCIÓN)

Instrucciones: Resuelve los siguientes ejercicios anotando en cada columna la representación correcta, como se muestra en el ejemplo.

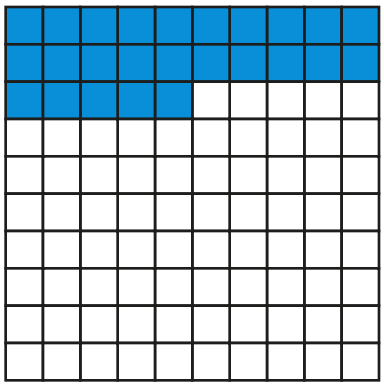

Decimal	Porcentaje	Fracción
0.25	25%	$\frac{25}{100}$

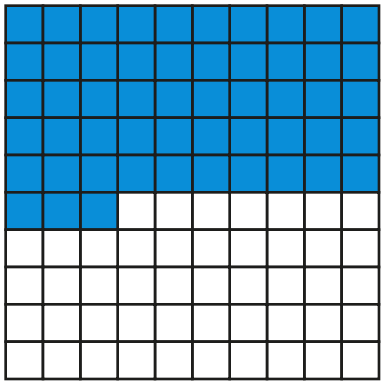

Decimal	Porcentaje	Fracción
0.53	53%	$\frac{53}{100}$

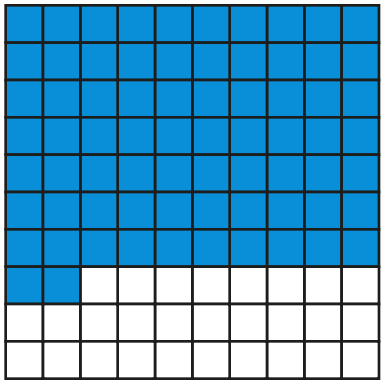

Decimal	Porcentaje	Fracción
0.72	72%	$\frac{72}{100}$

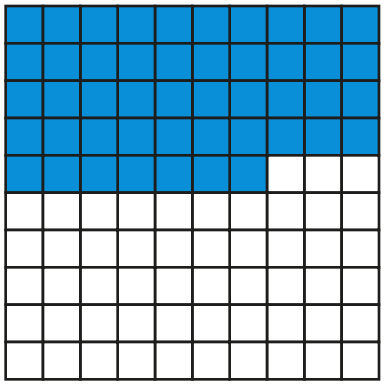

Decimal	Porcentaje	Fracción
0.47	47%	$\frac{47}{100}$

Imprime este archivo solo si es necesario. Si lo haces, procura utilizar papel reciclado.

Decimales, porcentajes y fracciones (SOLUCIÓN)

Instrucciones: Resuelve los siguientes ejercicios anotando en cada columna la representación correcta, como se muestra en el ejemplo.

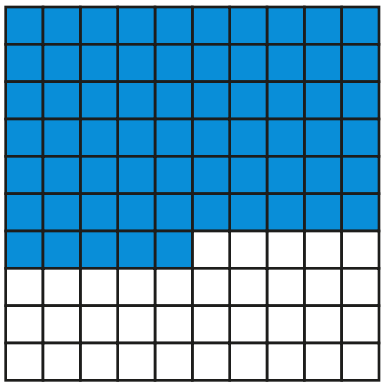

Decimal	Porcentaje	Fracción
0.65	65%	$\frac{65}{100}$

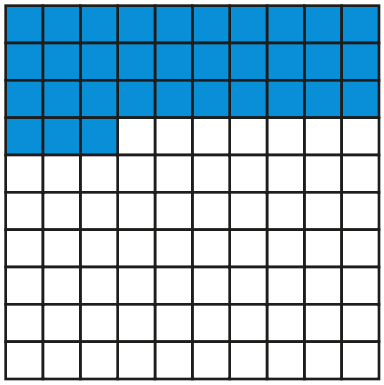

Decimal	Porcentaje	Fracción
0.33	33%	$\frac{33}{100}$

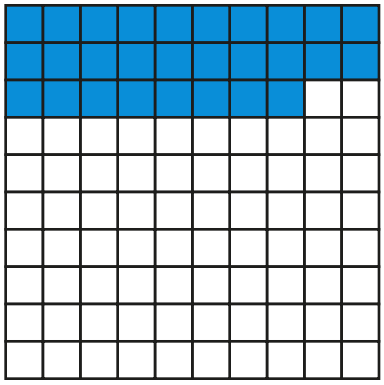

Decimal	Porcentaje	Fracción
0.28	28%	$\frac{28}{100}$

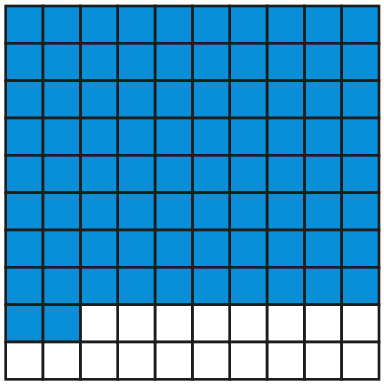

Decimal	Porcentaje	Fracción
0.82	82%	$\frac{82}{100}$

Imprime este archivo solo si es necesario. Si lo haces, procura utilizar papel reciclado.

Decimales, porcentajes y fracciones (SOLUCIÓN)

Instrucciones: Resuelve los siguientes ejercicios anotando en cada columna la representación correcta, como se muestra en el ejemplo.

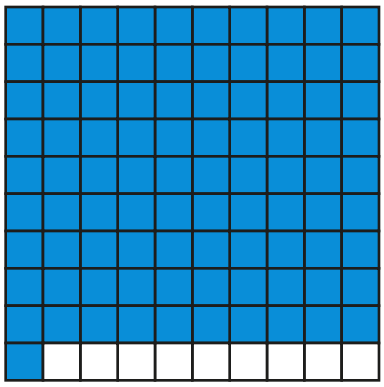

Decimal	Porcentaje	Fracción
0.91	91%	$\frac{91}{100}$

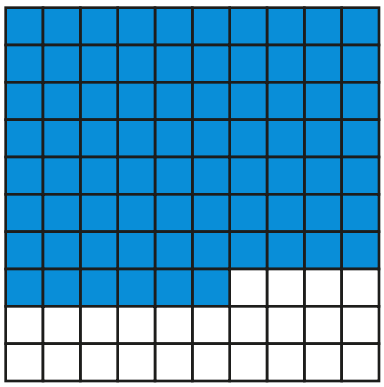

Decimal	Porcentaje	Fracción
0.76	76%	$\frac{76}{100}$

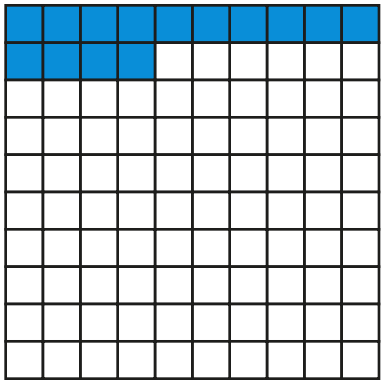

Decimal	Porcentaje	Fracción
0.14	14%	$\frac{14}{100}$

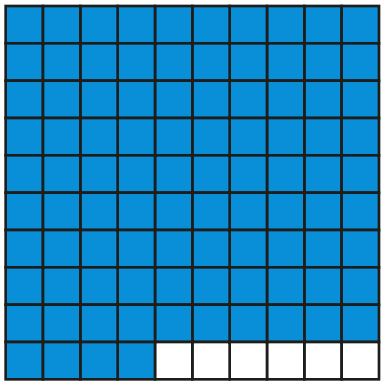

Decimal	Porcentaje	Fracción
0.94	94%	$\frac{94}{100}$

Imprime este archivo solo si es necesario. Si lo haces, procura utilizar papel reciclado.