1 Aufgabe D2

1.1 Berechnung der Radien

Im folgenden werden die in der Aufgabenstellung gegebenen Gleichungen verwendet, um die Kurvenradien der einzelnen Räder zu berechnen.

Mit (6) folgt: $\frac{R_{RR}}{R_{RL}} = \frac{V_{RR}}{V_{RL}}$
$R_{RL} = R_{RR} * \frac{V_{RR}}{V_{RL}}$
Mit (1) folgt: $R_{RL} = \frac{V_{RR}}{V_{RL}} * (W + R_{RL})$
$R_{RL} - \frac{V_{RR}}{V_{RL}} * R_{RL} = \frac{V_{RR}}{V_{RL}} * W$
$R_{RL} * (1 - \frac{V_{RR}}{V_{RL}}) = \frac{V_{RR}}{V_{RL}} * W$
$R_{RL} = \frac{\frac{V_{RR}}{V_{RL}} * W}{1 - \frac{V_{RR}}{V_{RL}}}$
$R_{RL} = \frac{W}{\frac{V_{RR}}{V_{RL}} - 1}$
Mit (1) folgt: $R_{RR} = W + R_{RL} = W + \frac{W}{\frac{V_{RR}}{V_{RL}} - 1}$
Mit (2) folgt: ${R_{FR}}^2 = B^2 + (W + \frac{W}{\frac{V_{RR}}{V_{RL}} - 1})^2$
$R_{FR} = \sqrt{B^2 + (W + \frac{W}{\frac{V_{RR}}{V_{RL}} - 1})^2}$
Mit (3) folgt: ${R_{FR}}^2 = B^2 + (\frac{W}{\frac{V_{RR}}{V_{RL}} - 1})^2$
$R_{FR} = \sqrt{B^2 + (\frac{W}{\frac{V_{RR}}{V_{RL}} - 1})^2}$

Die erstellten Gleichungen stellen die Grundlage für die folgenden Analysen dar.

1.2 Analyse der ausgewählten Situationen

Im Folgenden wird anhand einiger Graphiken das Verhalten bei Kurvenfahrten analysiert.

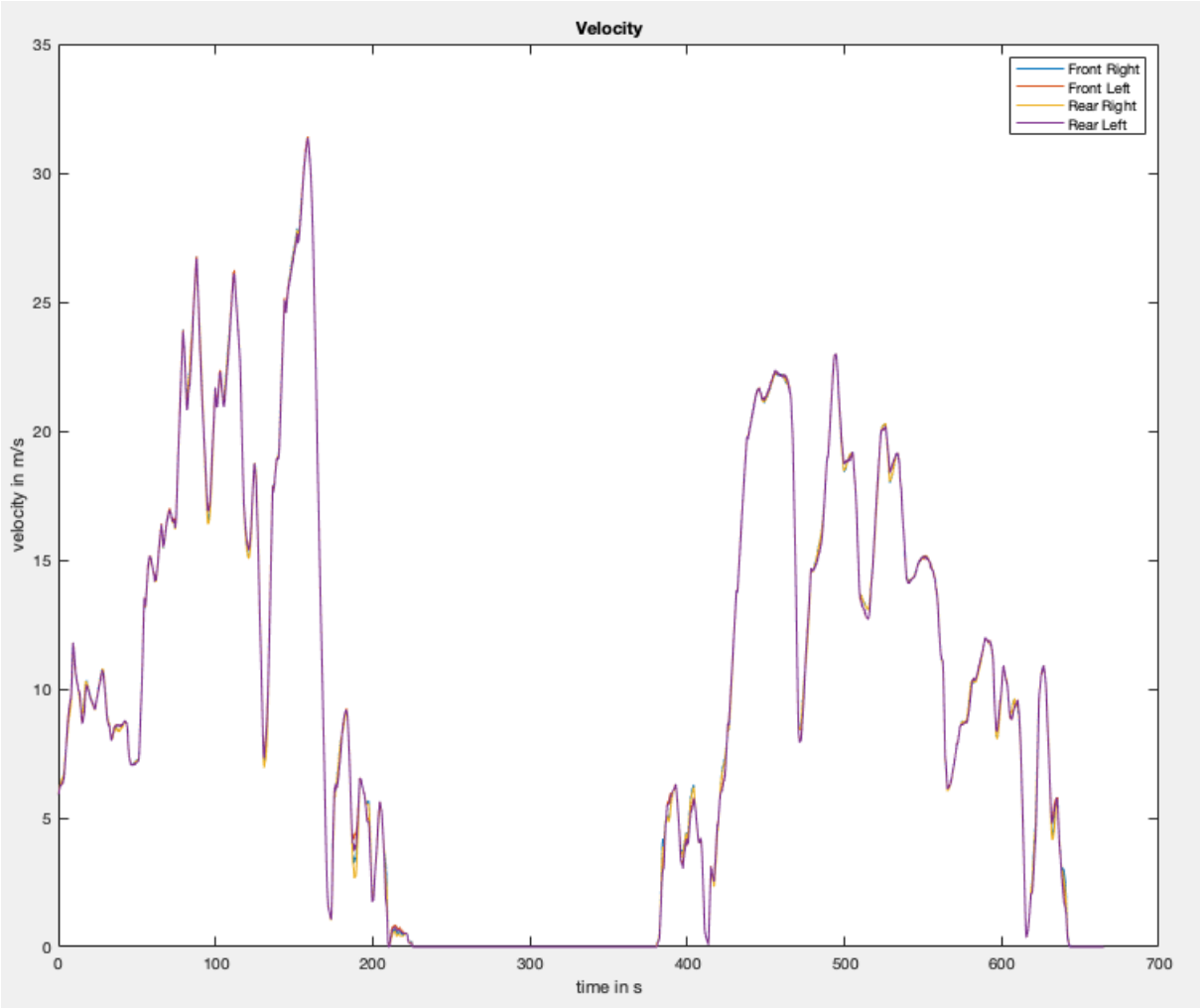

Abbildung 1.1: Übersicht der Geschwindigkeiten der vier Räder

In der nachfolgenden Abbildung 1.1 werden zuerst die Geschwindigkeiten der vier Räder des Fahrzeugs dargestellt. Es ist erkennbar, dass es Abweichungen zwischen den Geschwindigkeiten gibt. Diese werden nachfolgend genauer erläutern.

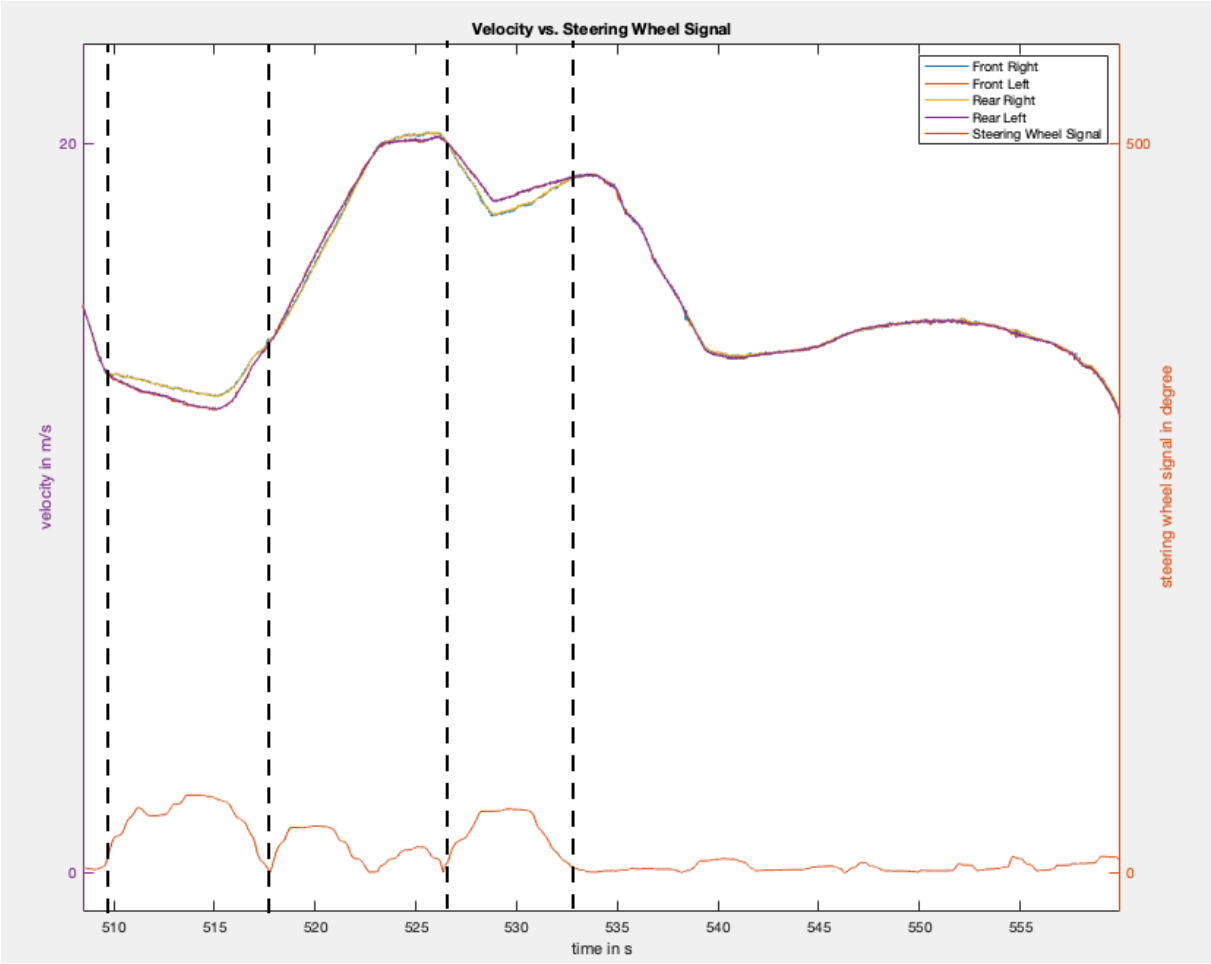

Abbildung 1.2: Übersicht der Geschwindigkeiten mit Drehwinkel des Lenkrads

Die Abbildung 1.2 zeigt einen Ausschnitt zwischen 495s und 550s. Die Abbildung wurde in einzelne Abschnitte zur Analyse unterteilt. Im ersten Abschnitt, vor 500ms, ist der Lenkradwinkel sehr klein. Man sieht dort kaum keinen Unterschied zwischen den Geschwindigkeiten der linken und rechten Rädern. Im zweiten Abschnitt ist der Lenkwinkel wesentlich höher. Das hat zur Folge, dass die Geschwindigkeit der rechten Räder über der Geschwindigkeit der linken Räder liegt. Beim Wechel vom zweiten in den dritten Abschnitt ist der Winkel kurz Null und steigt dann wieder. Dort liegt die Geschwindigkeit der linken Räder über der Geschwindigkeit der rechten Räder. Daraus lässt sich schließen, dass sich die Fahrt von einer Links- in eine Rechtskurve ändert. Im vorletzen Abschnitt ist wieder eine Linkskurve erkennbar. Im letzten Abschnitt wird kaum gelenkt, aus diesem Grund weichen die Geschwindigkeiten nur sehr gering voneinander ab.

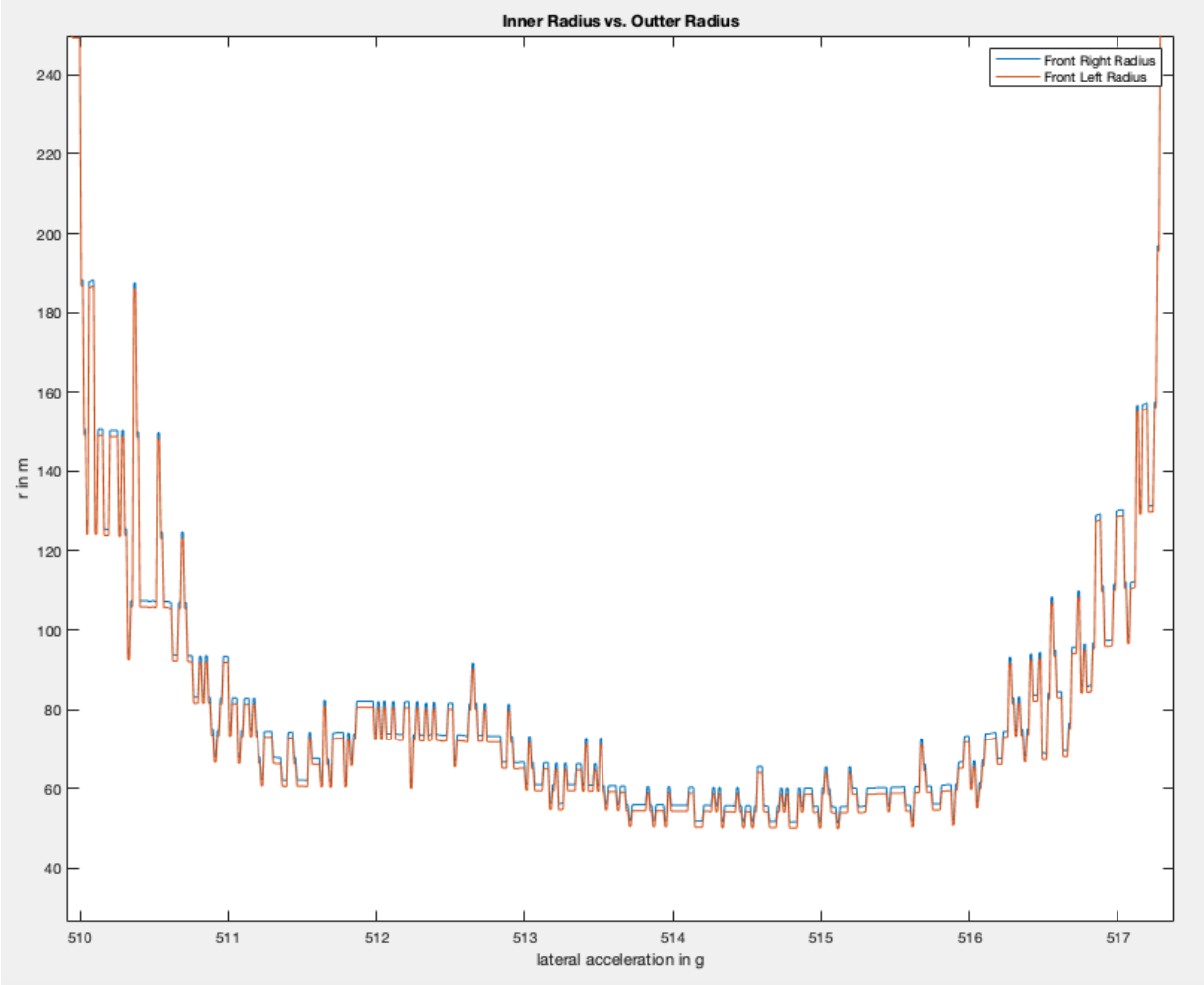

Abbildung 1.3: Vergleich des linken und rechten Radius bei Kurvenfahrt

Die Abbildung 1.3 zeigt den Ausschnitt von ca. 510ms bis 517ms. Dieser entspricht dem dem zweiten Abschnitt der Abbildung 1.2. Hier werden die Radien der beiden Vorderräder verglichen. Es ist erkennbar, dass der Radius des Rechten Vorderrads immer über dem Radius des Linken liegt. Dies zeigt nochmal, dass es sich hier um eine Linkskurve handelt.

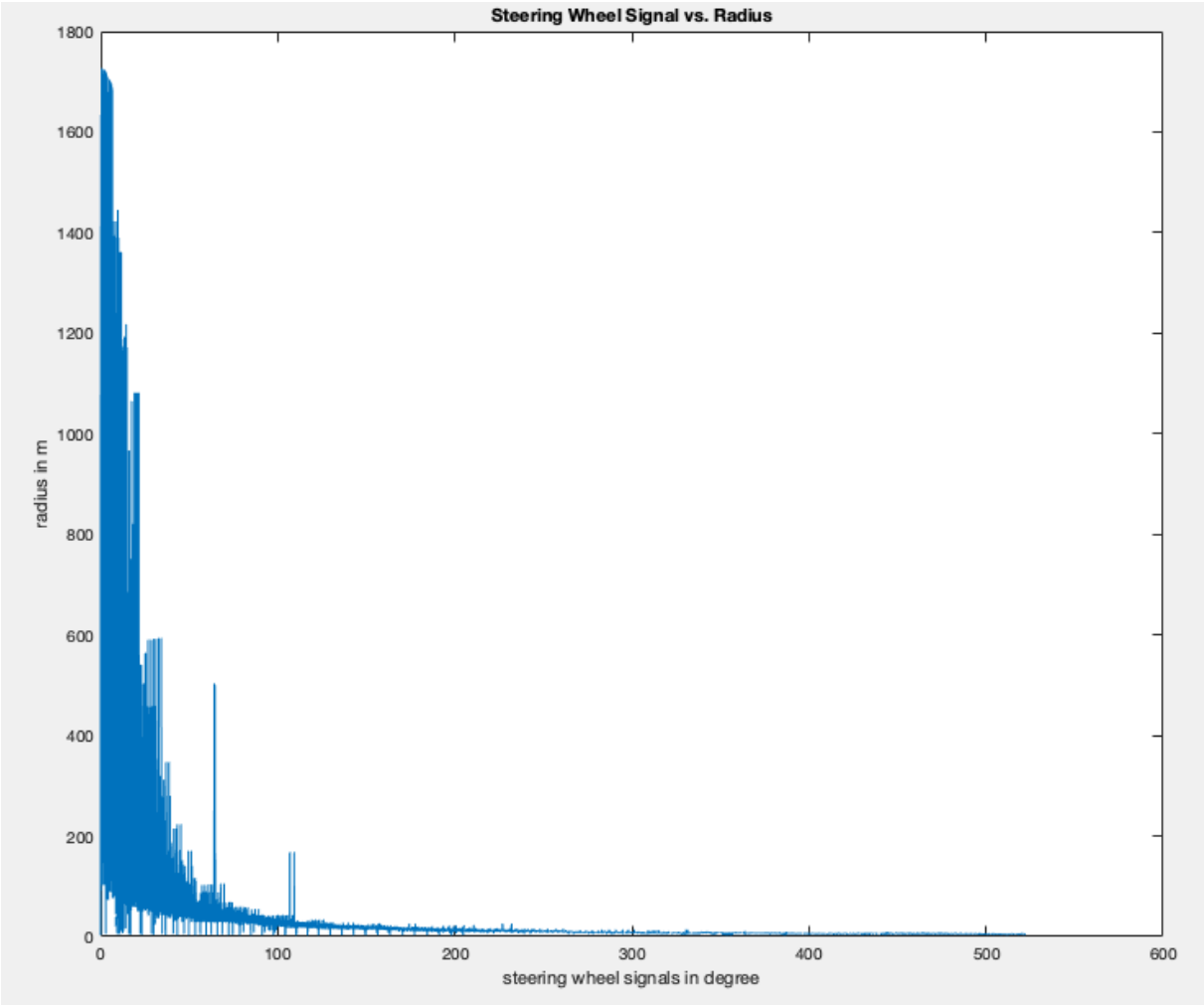

Abbildung 1.4: Lenkraddrehwinkel gegenüber Radius

In der nächsten Abbildung 1.4 wird der Radius in Abhängigkeit des Drehwinkels abgebildet. Es zeigt, dass mit steigendem Drehwinkel der Radius immer kleiner wird. Stellen, an denen das Fahrzeug nicht fährt, können hierbei vernachlässigt werden. Allgemein gilt, dass bei Kurvenfahrten der Radradius abnimmt.

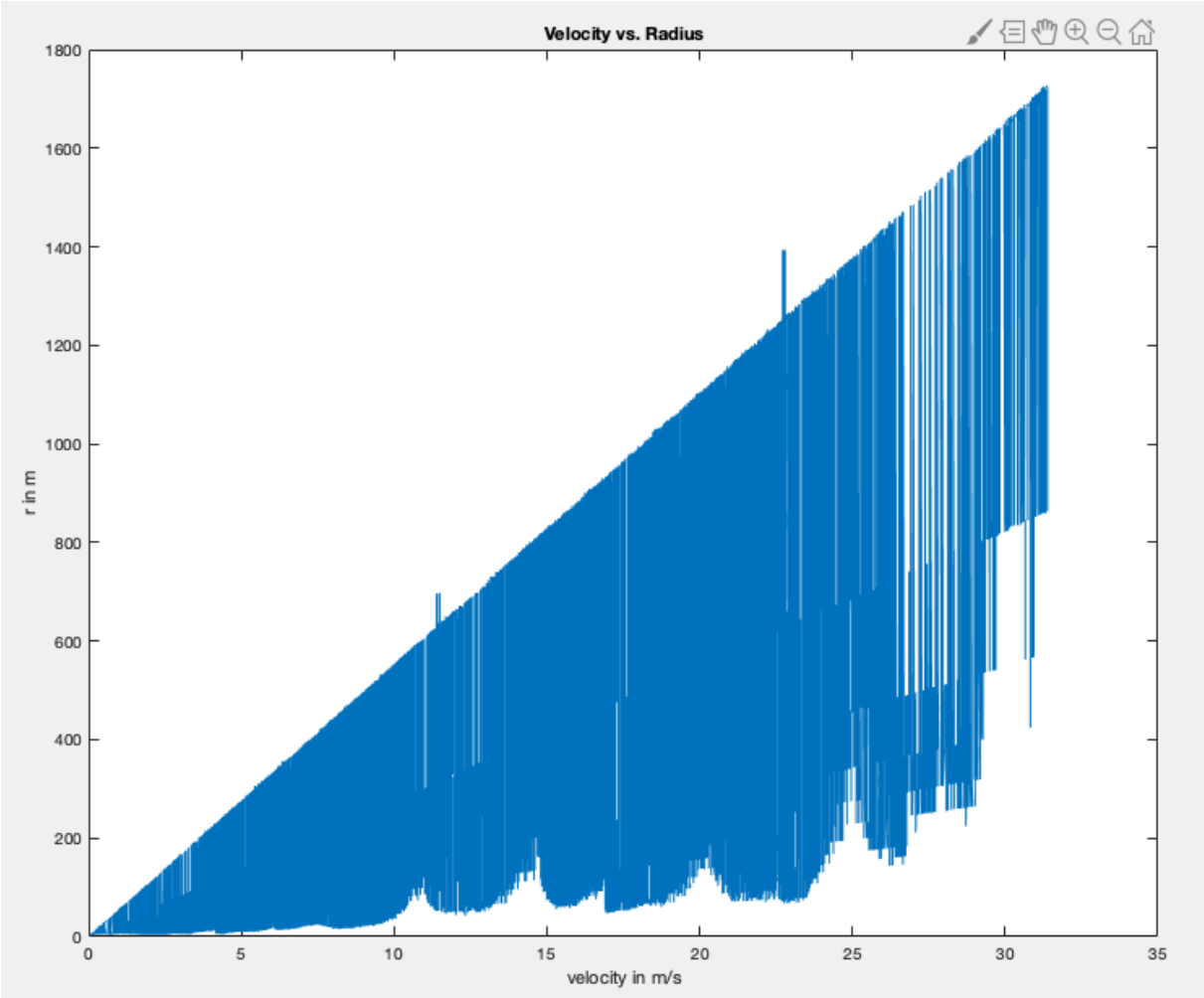

Abbildung 1.5: Geschwindigkeit gegenüber Radius

In der folgenden Abbildung 1.5 wird der Radius in Abhängigkeit der Geschwindigkeit dargestellt. Es zeigt, dass bei gleichem Drehwinkel des Lenkrads bei steigender Geschwindigkeit der Radius immer größer wird.

2 Aufgabe D2

2.1 Section

2.1.1 SubSection

SubSubSection