npi | Zkouška pro občanství

DATABANKA TESTOVÝCH ÚLOH Z ČESKÝCH REÁLIÍ

MINISTERSTVO VNITRA ČESKÉ REPUBLIKY
MINISTERSTVO ŠKOLSTVÍ, MLÁDEŽE A TĚLOVÝCHOVY
ÚSTAV JAZYKOVÉ A ODBORNÉ PŘÍPRAVY Univerzita Karlova

Národní pedagogický institut České republiky

Vydání osmé (elektronické), Praha, 2021

Aktualizováno 13. 12. 2021

© NPI ČR, 2021

DATABANKA

TESTOVÝCH ÚLOH

Z

ČESKÝCH REÁLIÍ

NPI ČR, 2021

OBSAH

ZÁKLADNÍ INFORMACE 5
TESTOVÉ ÚLOHY 7
OBČANSKÝ ZÁKLAD 7
1. ZVYKY A TRADICE 7
2. DOPRAVA 9
3. ZDRAVOTNÍ A ZÁCHRANNÝ SYSTÉM 10
4. VZDĚLÁVÁNÍ 12
5. POLITICKÝ SYSTÉM 14
6. ZÁKONODÁRNÁ A VÝKONNÁ MOC 16
7. SOUDNÍ MOC A OCHRANA OBČANŮ 18
8. VOLBY 20
9. ZÁKLADNÍ PRÁVNÍ POJMY, SPRÁVNÍ A TRESTNÍ PRÁVO 21
10. OBČANSKÉ PRÁVO 23
11. RODINNÉ PRÁVO 25
12. MĚNA A BANKOVNÍ SOUSTAVA 27
13. DAŇOVÁ SOUSTAVA 29
14. SOCIÁLNÍ ZABEZPEČENÍ 31
15. ZAMĚSTNÁNÍ 33
16. PODNIKÁNÍ 35
ZÁKLADNÍ GEOGRAFICKÉ INFORMACE 37
17. POLOHA, ROZLOHA A PŘÍRODNÍ POMĚRY 37
18. PŘÍRODA A KRAJINA 39
19. REGIONY A MÍSTA 42
20. OCHRANA ŽIVOTNÍHO PROSTŘEDÍ 44
21. SOCIOKULTURNÍ SOUVISLOSTI 47
22. SOCIOEKONOMICKÉ SOUVISLOSTI 50
23. MEZINÁRODNÍ SOUVISLOSTI 51
ZÁKLADNÍ HISTORICKÉ A KULTURNÍ INFORMACE 54
24. STŘEDOVĚK 54
25. NOVOVĚK 55
26. DĚJINY ČESKOSLOVENSKA DO ROKU 1948 57
27. DĚJINY ČESKOSLOVENSKA OD ROKU 1948 DO ROKU 1989 59
28. DĚJINY ČESKA OD ROKU 1989 60
29. VÝZNAMNÉ OSOBNOSTI OD 19. STOLETÍ DO SOUČASNOSTI 62
30. UMĚNÍ OD STŘEDOVĚKU DO SOUČASNOSTI 64
CITACE OBRAZOVÉHO MATERIÁLU 74

ZÁKLADNÍ INFORMACE

Dle zákona o státním občanství České republiky č. 186/2013 Sb.[1] je od 1. ledna 2014 podmínkou pro udělení státního občanství České republiky prokázání znalosti českého jazyka a znalosti českých reálií. Zkouška z českých reálií se koná písemně, formou testu, který se skládá z 30 testových úloh. Použity jsou pouze testové úlohy, které jsou součástí Databanky testových úloh.

Databanka testových úloh

Databanka testových úloh je soubor testových úloh z českých reálií, které jsou veřejně dostupné na adrese www.obcanstvi.cestina-pro-cizince.cz/. Testové úlohy jsou publikovány včetně správného řešení. Zveřejněný materiál tak umožňuje se na zkoušku z českých reálií připravit. Databanka testových úloh je rozčleněna do 30 témat, z každého tématu bude do testu zařazena 1 testová úloha. S ohledem na měnící se skutečnosti bude Databanka testových úloh průběžně aktualizována a doplňována. Výhradním vlastníkem autorských práv je Národní pedagogický institut České republiky.

Specifika testových úloh

Testové úlohy jsou určeny pro žadatele o státní občanství České republiky. Ověřují základní znalosti českých reálií ve 3 okruzích: Občanský základ, Základní geografické informace a Základní historické a kulturní informace. Testové úlohy předpokládají dosažení jazykové úrovně B1 podle Společného referenčního rámce pro jazyky[2]. Testové úlohy jsou určeny pro samostudium žadatelů o občanství České republiky a pro vytváření testů pro zkoušku z českých reálií.

Použité pojmy

V testových úlohách je v souladu se Sdělením MŠMT[3] používán vedle oficiálního dvojslovného názvu *Česká republika* také jednoslovný geografický název *Česko.* Pokud je použit v testových úlohách pojem *občan*, rozumí se jím označení *občana České republiky* i *občanky České republiky*. Pojem *občan* je používán v testových úlohách ve významu *občan České republiky* nebo *obyvatel České republiky*. Obsah testových úloh je v souladu s novým občanským zákoníkem (zákon č. 89/2012 Sb.)[4]. Pokud jsou v testových úlohách použita česká jména a/nebo příjmení (např. pan Novák, Karel Novák, paní Svobodová, manželé Svobodovi, slečna Novotná), neoznačují tato jména a příjmení konkrétní osoby. Jedná se o modelové situace, kdy jméno a/nebo příjmení označuje *občana České republiky* nebo *občanku České republiky*.

[1]Viz zákon o státním občanství České republiky č. 186/2013 Sb.
[2]Viz http://www.msmt.cz/mezinarodni-vztahy/spolecny-evropsky-referencni-ramec-pro-jazyky.
[3]Viz Sdělení a školství, mládeže a tělovýchovy k jednoslovnému geografickému názvu pro Českou republiku č. j. 27686/99-20.
[4]Více informací na adrese http://obcanskyzakonik.justice.cz/.

Struktura testových úloh

Každá testová úloha se skládá ze zadání a 4 alternativ odpovědí. Zadání má nejčastěji formu otázky a jeho součástí může být tvrzení, text, tabulka, obrázek. Základem některých testových úloh jsou modelové situace. Použití záporu v zadání testové úlohy je vždy vyznačeno podtržením. Každá testová úloha má 4 alternativy odpovědí: 1 alternativa je vždy správné řešení, zbylé 3 alternativy jsou vždy nesprávným řešením. Alternativy jsou v testové úloze většinou řazeny podle délky. Alternativa může mít podobu textu nebo obrázku. Obrázky, které jsou součástí zadání nebo alternativ, jsou vždy černobílé.

TESTOVÉ ÚLOHY

OBČANSKÝ ZÁKLAD

1. ZVYKY A TRADICE

1. Který svátek slaví Češi i lidé po celém světě 8. března?
A) Den matek.
B) Den učitelů.
C) Mezinárodní den žen.
D) Mezinárodní den dětí.

Datum aktualizace testové úlohy: 13. 12. 2021

2. Jak se jmenuje sváteční období před Vánoci?
A) Advent.
B) Dovolená.
C) Prázdniny.
D) Velikonoce.

Datum aktualizace testové úlohy: 7. 12. 2015

3. Kraslice je vejce, které se barví a zdobí. Kdy ženy a dívky dávají mužům kraslice?
A) Na Dušičky.
B) Na Nový rok.
C) Na Štědrý den.
D) Na Velikonoce.

Datum aktualizace testové úlohy: 8. 12. 2014

4. Který státní svátek se slaví v České republice na podzim?
A) Den obnovy samostatného českého státu.
B) Den boje za svobodu a demokracii.
C) Den upálení mistra Jana Husa.
D) Den vítězství.

Datum aktualizace testové úlohy: 11. 12. 2017

5. Velký pátek je svátek, který připomíná smrt Ježíše Krista. Ke kterému svátečnímu období patří Velký pátek?
A) K Velikonocům.
B) K Dušičkám.
C) K Vánocům.
D) K adventu.

Datum aktualizace testové úlohy: 12. 12. 2016

6. Památce zesnulých se v Česku lidově říká Dušičky. Je to den, kdy se podle české tradice zdobí hroby květinami, rozsvěcují se svíčky a vzpomíná se na zemřelé. Ve kterém období se slaví tento svátek?

A) Na jaře.
B) V létě.
C) Na podzim.
D) V zimě.

Datum aktualizace testové úlohy: 9. 12. 2019

7. Den české státnosti je také svátkem svatého Václava. Kníže Václav z rodu Přemyslovců je patronem Čech a Moravy. Kdy se slaví Den české státnosti?

A) V září.
B) V říjnu.
C) V listopadu.
D) V prosinci.

Datum aktualizace testové úlohy: 14. 12. 2020

8. Který den si Češi obyčejně dávají vánoční dárky?

A) 6. ledna.
B) 24. prosince.
C) 25. prosince.
D) 26. prosince.

Datum aktualizace testové úlohy: 8. 12. 2014

9. Kdo podle tradice nosí v Česku na Vánoce dárky?

A) Mrazík.
B) Ježíšek.
C) Mikuláš.
D) Santa Klaus.

Datum aktualizace testové úlohy: 20. 11. 2013

10. Který svátek ukončuje období Vánoc?

A) Dušičky.
B) Jízda králů.
C) Tři králové.
D) Svátek sv. Valentýna.

Datum aktualizace testové úlohy: 10. 12. 2018

SPRÁVNÉ ŘEŠENÍ: 1C, 2A, 3D, 4B, 5A, 6C, 7A, 8B, 9B, 10C

2. DOPRAVA

1. Při jízdě osobním autem mají řidič a spolujezdci podle zákona určité povinnosti. Co musí řidič a spolujezdec dodržovat?

A) Musí mít zapnuté pásy.
B) Musí mít zavřená přední okna.
D) Musí mít zamčené přední dveře.
C) Musí mít na sobě reflexní vesty.

Datum aktualizace testové úlohy: 14. 12. 2020

2. Paní Svobodová jezdí na kole do práce. Ve které situaci porušuje pravidla silničního provozu?

A) Jede na kole po chodníku.
B) Jede na kole po pravé straně silnice.
C) Jede na kole v řadě za svou kolegyní.
D) Jede na kole a dává rukou znamení o změně směru jízdy.

Datum aktualizace testové úlohy: 8. 12. 2014

3. Pan Svoboda chce řídit osobní automobil. Který typ řidičského průkazu potřebuje?

A) Řidičský průkaz skupiny A.
B) Řidičský průkaz skupiny B.
C) Řidičský průkaz skupiny C.
D) Řidičský průkaz skupiny D.

Datum aktualizace testové úlohy: 7. 12. 2015

4. Kolik piv s obsahem alkoholu může vypít řidič podle zákona při řízení auta v Česku?

A) Tři.
B) Dvě.
C) Jedno.
D) Žádné.

Datum aktualizace testové úlohy: 8. 12. 2014

5. Který dopravní prostředek má přednost před chodcem na přechodu?

A) Auto.
B) Tramvaj.
C) Autobus.
D) Motocykl.

Datum aktualizace testové úlohy: 11. 12. 2017

6. Jak se nazývá povinné pojištění automobilu?

A) Povinné ručení.
B) Životní pojištění.
C) Úrazové pojištění.
D) Cestovní pojištění.

Datum aktualizace testové úlohy: 8. 12. 2014

7. Kdo má povinnost nosit podle zákona oblečení s reflexními prvky?
A) Osoba, která jde v noci v obci po chodníku.
B) Osoba, která jde ve dne v obci po chodníku.
C) Osoba, která jde v noci mimo obec po silnici.
D) Osoba, která jde ve dne mimo obec po silnici.

Datum aktualizace testové úlohy: 12. 12. 2016

8. Jak musí cestovat v autě dítě menší než 150 cm?
A) Dítě musí sedět na klíně dospělé osoby.
B) Dítě musí sedět volně na zadním sedadle.
C) Dítě musí sedět volně na předním sedadle.
D) Dítě musí sedět připoutané v dětské autosedačce.

Datum aktualizace testové úlohy: 8. 12. 2014

9. Od kolika let mohou jezdit děti po silnici na kole bez dohledu další osoby?
A) Od 3 let.
B) Od 6 let.
C) Od 10 let.
D) Od 18 let.

Datum aktualizace testové úlohy: 9. 12. 2019

10. Která z uvedených věcí patří k povinné výbavě osobního automobilu?
A) Rádio.
B) Lékárnička.
C) Destilovaná voda.
D) Nádoba na benzin.

Datum aktualizace testové úlohy: 8. 12. 2014

SPRÁVNÉ ŘEŠENÍ: 1A, 2A, 3B, 4D, 5B, 6A, 7C, 8D, 9C, 10B

3. ZDRAVOTNÍ A ZÁCHRANNÝ SYSTÉM

1. Paní Novotná vidí požár. Chce zavolat hasiče. Na které z těchto telefonních čísel zavolá?
A) 150.
B) 155.
C) 156.
D) 158.

Datum aktualizace testové úlohy: 7. 12. 2015

2. Které telefonní číslo má zdravotnická záchranná služba?
A) 150.
B) 155.
C) 156.
D) 158.

Datum aktualizace testové úlohy: 20. 11. 2013

3. Paní Svobodová <u>není</u> spokojená se svou zdravotní pojišťovnou. Jak často může změnit zdravotní pojišťovnu?
A) Jednou za měsíc.
B) Jednou za 3 měsíce.
C) Jednou za 6 měsíců.
D) Jednou za 12 měsíců.

Datum aktualizace testové úlohy: 9. 12. 2019

4. Zdravotní pojištění je v České republice povinné. U které z těchto institucí si jej občan zařídí?
A) Na úřadu práce.
B) Ve zdravotní pojišťovně.
C) Na ministerstvu zdravotnictví.
D) Na ministerstvu práce a sociálních věcí.

Datum aktualizace testové úlohy: 14. 12. 2020

5. Která instituce <u>nepatří</u> do integrovaného záchranného systému?
A) Vláda České republiky.
B) Policie České republiky.
C) Hasičský záchranný sbor.
D) Zdravotnická záchranná služba.

Datum aktualizace testové úlohy: 8. 12. 2014

6. Které telefonní číslo má jednotný záchranný systém (hasiči, policie, zdravotnická záchranná služba) ve všech státech Evropské unie?
A) 112.
B) 150.
C) 911.
D) 999.

Datum aktualizace testové úlohy: 14. 12. 2020

7. Která součást záchranného systému má telefonní číslo 150?
A) Městská policie.
B) Policie České republiky.
C) Hasičský záchranný sbor.
D) Zdravotnická záchranná služba.

Datum aktualizace testové úlohy: 8. 12. 2014

8. Pan Novák viděl dopravní nehodu. Chce volat Policii České republiky. Které telefonní číslo použije?
A) 150.
B) 155.
C) 156.
D) 158.

Datum aktualizace testové úlohy: 20. 11. 2013

9. Pan Novotný je občanem České republiky, je nezaměstnaný a je registrovaný na úřadu práce jako uchazeč o zaměstnání. Kdo platí jeho povinné zdravotní pojištění?
A) Stát.
B) Finanční úřad.
C) Platí si ho sám.
D) Jeho poslední zaměstnavatel.

Datum aktualizace testové úlohy: 10. 12. 2018

10. Pan Svoboda ztratil průkaz pojištěnce zdravotní pojišťovny. Do kolika dnů musí nahlásit ztrátu zdravotní pojišťovně?
A) Do jednoho dne.
B) Do osmi dnů.
C) Do třiceti dnů.
D) Do šedesáti dnů.

Datum aktualizace testové úlohy: 11. 12. 2017

SPRÁVNÉ ŘEŠENÍ: 1A, 2B, 3D, 4B, 5A, 6A, 7C, 8D, 9A, 10B

4. VZDĚLÁVÁNÍ

1. Ve kterém z těchto měsíců začíná na základních školách v Česku školní rok?
A) V září.
B) V lednu.
C) V březnu.
D) V červenci.

Datum aktualizace testové úlohy: 28. 4. 2014

2. Která z těchto institucí poskytuje předškolní vzdělávání pro děti?
A) Gymnázium.
B) Mateřská škola.
C) Střední odborná škola.
D) Základní umělecká škola.

Datum aktualizace testové úlohy: 14. 12. 2020

3. Kolik let trvá v České republice povinná školní docházka?
A) 5 let.
B) 9 let.
C) 12 let.
D) 15 let.

Datum aktualizace testové úlohy: 20. 11. 2013

4. Kdy mají žáci základních a středních škol v České republice hlavní prázdniny?
A) V září a v říjnu.
B) V únoru a v březnu.
C) V dubnu a v květnu.
D) V červenci a v srpnu.

Datum aktualizace testové úlohy: 8. 12. 2014

5. Dcera paní Svobodové ukončila studium státní závěrečnou zkouškou a obhájila diplomovou práci. Kterou školu právě ukončila?

A) Gymnázium.

B) Vysokou školu.

C) Obchodní akademii.

D) Střední průmyslovou školu.

Datum aktualizace testové úlohy: 10. 12. 2018

6. Manželé Svobodovi mají čtyři děti. Aleně jsou 4 roky, Janovi 10 let, Ivanovi 19 let a Tereze je 21 let. Které z jejich dětí má povinnou školní docházku?

A) Jan.

B) Ivan.

C) Alena.

D) Tereza.

Datum aktualizace testové úlohy: 14. 12. 2020

7. Jana Svobodová vystudovala na lékařské fakultě tříletý obor Všeobecná sestra. Který vysokoškolský titul získala?

A) Bc.

B) Mgr.

C) MgA.

D) MUDr.

Datum aktualizace testové úlohy: 13. 12. 2021

8. Na které škole získala Ing. Petra Novotná své nejvyšší vzdělání?

A) Na střední ekonomické škole.

B) Na střední průmyslové škole.

C) Na vyšší odborné škole.

D) Na vysoké škole.

Datum aktualizace testové úlohy: 7. 12. 2015

9. Jak se jmenují střední školy, které poskytují všeobecné vzdělání?

A) Gymnázia.

B) Obchodní akademie.

C) Střední odborná učiliště.

D) Střední průmyslové školy.

Datum aktualizace testové úlohy: 20. 11. 2013

10. Na které z těchto škol se skládá maturitní zkouška?

A) Na střední škole.

B) Na vysoké škole.

C) Na základní škole.

D) Na vyšší odborné škole.

Datum aktualizace testové úlohy: 8. 12. 2014

SPRÁVNÉ ŘEŠENÍ: 1A, 2B, 3B, 4D, 5B, 6A, 7A, 8D, 9A, 10A

5. POLITICKÝ SYSTÉM

1. Na kterém obrázku je česká státní vlajka?

A)

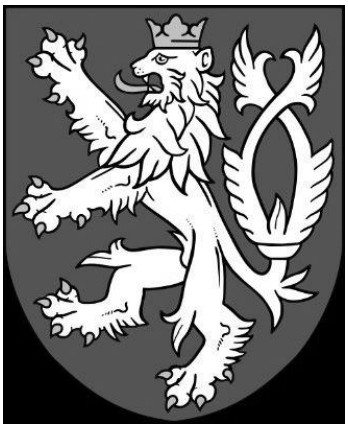

B)

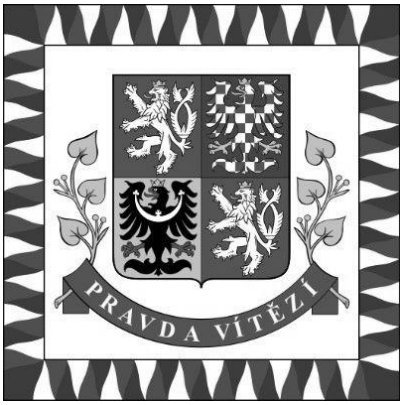

C)

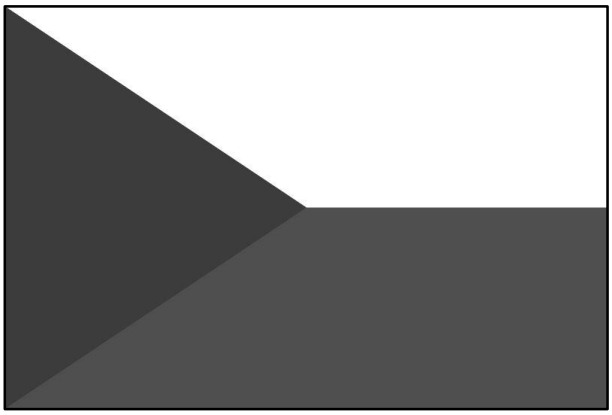

D)

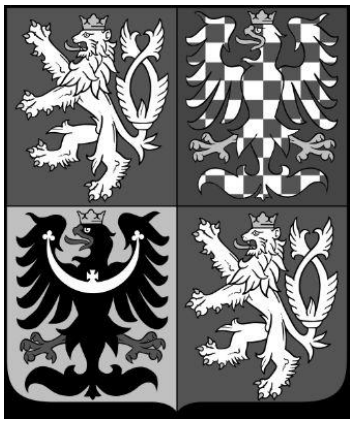

Datum aktualizace testové úlohy: 7. 12. 2015

2. Který dokument České republiky popisuje základní pravidla pro rozdělení státní moci na zákonodárnou, výkonnou a soudní?

A) Ústava.
B) Vládní nařízení.
C) Vyhláška ministerstva vnitra.
D) Listina základních práv a svobod.

Datum aktualizace testové úlohy: 9. 12. 2019

3. Která věta o politickém systému České republiky je pravdivá?
A) Česká republika je monarchie.
B) Česká republika je totalitní stát.
C) Česká republika je federativní stát.
D) Česká republika je demokratický stát.

Datum aktualizace testové úlohy: 11. 12. 2017

4. Která instituce hlasuje o důvěře vlády?
A) Senát.
B) Ústavní soud.
C) Poslanecká sněmovna.
D) Nejvyšší kontrolní úřad.

Datum aktualizace testové úlohy: 13. 12. 2021

5. Kdo může rozhodnout o změně Ústavy České republiky?
A) Vláda.
B) Prezident.
C) Parlament.
D) Předseda vlády.

Datum aktualizace testové úlohy: 12. 12. 2016

6. Kterou z těchto vět začíná česká státní hymna?
A) Nad Tatrou se blýská.
B) Kde domov můj, kde domov můj?
C) Ať mír dál zůstává s touto krajinou.
D) Svatý Václave, vévodo české země.

Datum aktualizace testové úlohy: 14. 12. 2020

7. Pan Novák svolal na náměstí demonstraci. Který právní předpis mu umožňuje svolat demonstraci?
A) Trestní zákon.
B) Zákon o policii.
C) Občanský zákoník.
D) Listina základních práv a svobod.

Datum aktualizace testové úlohy: 12. 12. 2016

8. Které barvy jsou na české státní vlajce?
A) Bílá, zelená, modrá.
B) Bílá, červená, modrá.
C) Bílá, zelená, červená.
D) Červená, modrá, zelená.

Datum aktualizace testové úlohy: 8. 12. 2014

9. Co <u>nepatří</u> mezi státní symboly České republiky?
A) Státní pečeť.
B) Státní hymna.
C) České korunovační klenoty.
D) Vlajka prezidenta republiky.

Datum aktualizace testové úlohy: 13. 12. 2021

***10.**

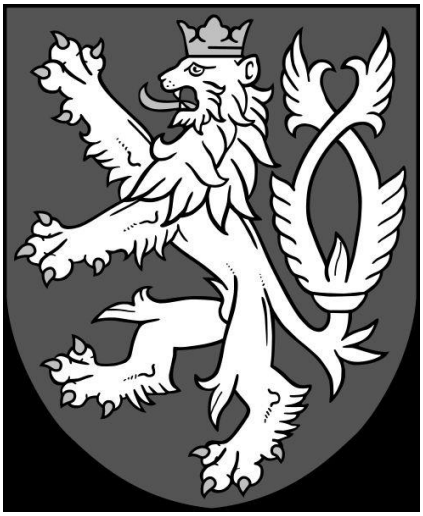

Který státní symbol České republiky je na obrázku?*

A) Státní vlajka.
B) Malý státní znak.
C) Velký státní znak.
D) Vlajka prezidenta republiky.

Datum aktualizace testové úlohy: 11. 12. 2017

SPRÁVNÉ ŘEŠENÍ: 1C, 2A, 3D, 4C, 5C, 6B, 7D, 8B, 9C, 10B

6. ZÁKONODÁRNÁ A VÝKONNÁ MOC

1. Která z těchto osob může navrhnout v České republice zákon?
A) Prezident republiky.
B) Každý poslanec.
C) Ústavní soudce.
D) Každý občan.

Datum aktualizace testové úlohy: 14. 12. 2020

2. Pan Svoboda se chce stát poslancem Poslanecké sněmovny ČR. Kolik let nejdéle může být poslancem v jednom volebním období?
A) 2 roky.
B) 4 roky.
C) 6 let.
D) 8 let.

Datum aktualizace testové úlohy: 7. 12. 2015

3. Kdo se může stát prezidentem České republiky?
A) Občan České republiky, který má právo volit a který dosáhl věku 18 let.
B) Občan České republiky, který má právo volit a který dosáhl věku 21 let.
C) Občan České republiky, který má právo volit a který dosáhl věku 26 let.
D) Občan České republiky, který má právo volit a který dosáhl věku 40 let.

Datum aktualizace testové úlohy: 12. 12. 2016

4. Právo veta znamená možnost vrátit zákon znovu k projednání Poslanecké sněmovně a nepodepsat jej. Kdo má při schvalování zákonů právo veta?
A) Prezident.
B) Předseda vlády.
C) Předseda Senátu.
D) Předseda Ústavního soudu.

Datum aktualizace testové úlohy: 14. 12. 2020

5. Které komory tvoří Parlament České republiky?
A) Senát a vláda.
B) Senát a ministerstva.
C) Poslanecká sněmovna a vláda.
D) Poslanecká sněmovna a Senát.

Datum aktualizace testové úlohy: 20. 11. 2013

6. Senát Parlamentu České republiky dal souhlas ke jmenování ústavního soudce. Kdo následně jmenuje ústavního soudce?
A) Prezident.
B) Předseda vlády.
C) Ministr spravedlnosti.
D) Předseda Poslanecké sněmovny.

Datum aktualizace testové úlohy: 13. 12. 2021

7. Kolik volených zástupců má Senát České republiky?
A) 27.
B) 81.
C) 200.
D) 281.

Datum aktualizace testové úlohy: 10. 12. 2018

8. Která z těchto činností je úkolem Poslanecké sněmovny Parlamentu České republiky?
A) Poslanecká sněmovna volí prezidenta.
B) Poslanecká sněmovna jmenuje soudce.
C) Poslanecká sněmovna uděluje státní vyznamenání.
D) Poslanecká sněmovna projednává a schvaluje zákony.

Datum aktualizace testové úlohy: 11. 12. 2017

9. Kdo schvaluje zákony v České republice?
A) Vláda ČR.
B) Ústavní soud.
C) Parlament ČR.
D) Všichni občané.

Datum aktualizace testové úlohy: 8. 12. 2014

10. Kdo řídí vládu v České republice?
A) Starosta obce.
B) Předseda vlády.
C) Předseda Senátu.
D) Prezident republiky.

Datum aktualizace testové úlohy: 20. 11. 2013

SPRÁVNÉ ŘEŠENÍ: 1B, 2B, 3D, 4A, 5D, 6A, 7B, 8D, 9C, 10B

7. SOUDNÍ MOC A OCHRANA OBČANŮ

1. Pan Novotný určuje výši trestu za trestné činy. Kterou funkci vykonává?
A) Funkci soudce.
B) Funkci starosty.
C) Funkci ministra.
D) Funkci prezidenta.

Datum aktualizace testové úlohy: 8. 12. 2014

2. Paní Svobodová způsobila dopravní nehodu. Kdo ji může obhajovat u soudu?
A) Notář.
B) Soudce.
C) Advokát.
D) Exekutor.

Datum aktualizace testové úlohy: 8. 12. 2014

3. Který z těchto soudů rozhoduje o zrušení zákonů, které <u>neodpovídají</u> Ústavě České republiky?
A) Vrchní soud.
B) Ústavní soud.
C) Krajský soud.
D) Nejvyšší soud.

Datum aktualizace testové úlohy: 8. 12. 2014

4. Která instituce má za úkol chránit bezpečnost osob a majetku a veřejný pořádek?
A) Policie České republiky.
B) Armáda České republiky.
C) Parlament České republiky.
D) Ústavní soud České republiky.

Datum aktualizace testové úlohy: 9. 12. 2019

5. Pan Novotný pracuje jako advokát. Kterou z těchto činností může dělat?
A) Určovat výši trestu za trestné činy.
B) Poskytovat placené právní služby.
C) Vydávat příkaz k zatčení.
D) Zahajovat trestní stíhání.

Datum aktualizace testové úlohy: 28. 4. 2014

6. Na které z těchto institucí se podává trestní oznámení?
A) Na policii.
B) Na okresním soudě.
C) Na ministerstvu spravedlnosti.
D) Na obecním nebo městském úřadě.

Datum aktualizace testové úlohy: 7. 12. 2015

7. Co je úkolem státního zástupce?
A) Vymáhat peníze.
B) Vyhlašovat rozsudky.
C) Zabavovat majetek dlužníkům.
D) Podávat obžalobu proti obviněnému.

Datum aktualizace testové úlohy: 8. 12. 2014

8. Co je úkolem ombudsmana?
A) Poskytovat placené právní služby.
B) Rozhodovat o vině a trestu za trestné činy.
C) Řešit stížnosti občanů na úřady státní správy.
D) Zastupovat obžalovanou osobu v soudním řízení.

Datum aktualizace testové úlohy: 11. 12. 2017

9. Paní Svobodová se chce rozvést. Která instituce rozhodne o jejím rozvodu?
A) Soud.
B) Městský úřad.
C) Notářský úřad.
D) Státní zastupitelství.

Datum aktualizace testové úlohy: 13. 12. 2021

10. Soud odsoudil pana Nováka k 10 letům vězení. Kterým dokumentem vyhlásil soudce vinu a trest?
A) Žalobou.
B) Zprávou.
C) Rozsudkem.
D) Oznámením.

Datum aktualizace testové úlohy: 14. 12. 2020

SPRÁVNÉ ŘEŠENÍ: 1A, 2C, 3B, 4A, 5B, 6A, 7D, 8C, 9A, 10C

8. VOLBY

1. Do které instituce Evropské unie volí čeští občané své zástupce?

A) Do Rady Evropy.
B) Do Evropské komise.
C) Do Evropského parlamentu.
D) Do Evropského soudu pro lidská práva.

Datum aktualizace testové úlohy: 20. 11. 2013

2. Jak často se konají řádné volby do obecního zastupitelstva?

A) Jednou za dva roky.
B) Jednou za tři roky.
C) Jednou za čtyři roky.
D) Jednou za pět let.

Datum aktualizace testové úlohy: 8. 12. 2014

3. Od kolika let se může občan České republiky stát starostou?

A) Od 18 let.
B) Od 21 let.
C) Od 30 let.
D) Od 40 let.

Datum aktualizace testové úlohy: 9. 12. 2019

4. Kdo je nejvyšším představitelem kraje?

A) Senátor.
B) Starosta.
C) Hejtman.
D) Poslanec.

Datum aktualizace testové úlohy: 20. 11. 2013

5. Kdo je nejvyšším představitelem hlavního města Prahy?

A) Ministr.
B) Primátor.
C) Hejtman.
D) Prezident.

Datum aktualizace testové úlohy: 20. 11. 2013

6. Koho mohou volit občané do jeho funkce?

A) Ministra financí.
B) Soudce okresního soudu.
C) Senátora Parlamentu České republiky.
D) Člena bankovní rady České národní banky.

Datum aktualizace testové úlohy: 13. 12. 2021

7. Občané hlasovali o tom, jestli jejich obecní úřad postaví v obci novou radnici. Jak se jmenuje toto hlasování občanů?
A) Obecní volby.
B) Místní referendum.
C) Dotazování občanů.
D) Předvolební průzkum.

Datum aktualizace testové úlohy: 8. 12. 2014

8. Pan Novák je občanem České republiky a přišel k volbám. Kterým dokladem prokáže volební komisi svou totožnost a státní občanství ČR?
A) Průkazem MHD.
B) Průkazem pojištěnce.
C) Řidičským průkazem.
D) Občanským průkazem.

Datum aktualizace testové úlohy: 7. 12. 2015

9. V lednu 2018 volili Češi přímou volbou prezidenta České republiky. Za jak dlouho od poslední volby prezidenta bude další řádný termín prezidentských voleb?

A) Za pět let.
B) Za šest let.
C) Za sedm let.
D) Za osm let.

Datum aktualizace testové úlohy: 10. 12. 2018

10. Od kolika let se může občan České republiky účastnit voleb jako volič?
A) Od 15 let.
B) Od 16 let.
C) Od 18 let.
D) Od 21 let.

Datum aktualizace testové úlohy: 20. 11. 2013

SPRÁVNÉ ŘEŠENÍ: 1C, 2C, 3A, 4C, 5B, 6C, 7B, 8D, 9A, 10C

9. ZÁKLADNÍ PRÁVNÍ POJMY, SPRÁVNÍ A TRESTNÍ PRÁVO

1. Která z těchto vět o státním občanství České republiky je pravdivá?
A) Státní občanství uděluje ministerstvo zahraničních věcí.
B) Státní občanství získá každý, kdo se v České republice narodí.
C) Žádost o udělení státního občanství České republiky se musí podat osobně.
D) O udělení státního občanství se musí rozhodnout do 30 dnů od podání žádosti.

Datum aktualizace testové úlohy: 8. 12. 2014

2. Který úřad vydává občanům České republiky nový občanský průkaz?
A) Policie ČR.
B) Okresní soud.
C) Ministerstvo spravedlnosti.
D) Obecní úřad nebo úřad městské části.

Datum aktualizace testové úlohy: 9. 12. 2019

3. Paní Nováková si pořídila psa, a proto musí splnit určité povinnosti. Co paní Nováková ale <u>nemusí</u> udělat?
A) Zajistit výcvik psa.
B) Zajistit čip pro psa.
C) Přihlásit psa na obecním úřadě.
D) Uhradit škodu, kterou pes způsobil.

Datum aktualizace testové úlohy: 9. 12. 2019

4. Ve kterém případě paní Nováková <u>nemusí</u> požádat o nový občanský průkaz?
A) Po změně příjmení.
B) Po změně zaměstnání.
C) Po změně místa trvalého pobytu.
D) Po ukončení platnosti občanského průkazu.

Datum aktualizace testové úlohy: 7. 12. 2015

5. Které chování je trestným činem?
A) Pan Novák způsobil dopravní nehodu, nepomohl zraněnému řidiči a od nehody ujel.
B) Slečna Svobodová nezaplatila parkovné na placeném parkovišti.
C) Paní Novotná neměla při cestě tramvají platnou jízdenku.
D) Pan Svoboda u sebe neměl občanský průkaz.

Datum aktualizace testové úlohy: 8. 12. 2014

6. Pan Novotný je občanem České republiky a ztratil cestovní pas. Kde může požádat o nový pas?
A) Na obecním úřadu.
B) U okresního soudu.
C) Na cizinecké policii.
D) Na ministerstvu zahraničních věcí.

Datum aktualizace testové úlohy: 8. 12. 2014

7. Který z těchto úřadů může vydat potvrzení, že občan <u>nemá</u> záznam o trestu?
A) Ministerstvo vnitra.
B) Rejstřík trestů.
C) Finanční úřad.
D) Krajský soud.

Datum aktualizace testové úlohy: 8. 12. 2014

8. Který z těchto úřadů může ověřit podpis v písemném dokumentu?
A) Ministerstvo vnitra.
B) Finanční úřad.
C) Okresní soud.
D) Obecní úřad.

Datum aktualizace testové úlohy: 8. 12. 2014

9. Kolky slouží k zaplacení správních poplatků na státních úřadech. Která z těchto institucí prodává kolky?
A) Česká pošta.
B) Finanční úřad.
C) Správa sociálního zabezpečení.
D) Ministerstvo práce a sociálních věcí.

Datum aktualizace testové úlohy: 8. 12. 2014

10. Trestní odpovědnost mají podle zákona také mladistvé osoby. Která z těchto osob patří mezi mladistvé?
A) Jana, které je 10 let.
B) Martina, které je 14 let.
C) David, kterému je 17 let.
D) Zdeněk, kterému je 23 let.

Datum aktualizace testové úlohy: 11. 12. 2017

SPRÁVNÉ ŘEŠENÍ: 1C, 2D, 3A, 4B, 5A, 6A, 7B, 8D, 9A, 10C

10. OBČANSKÉ PRÁVO

1. Paní Svobodové se rozbil nový počítač. Šla jej proto reklamovat. Do kolika dnů musí prodejce vyřídit její reklamaci?
A) Do 7 dnů.
B) Do 14 dnů.
C) Do 30 dnů.
D) Do 60 dnů.

Datum aktualizace testové úlohy: 20. 11. 2013

2. Paní Novotná si pronajala byt na dobu neurčitou. Pronajímatel chce, aby zaplatila kauci (peněžní jistotu). Jak vysoká může být kauce podle zákona?
A) Maximálně ve výši 1 měsíčního nájmu.
B) Maximálně ve výši 3 měsíčních nájmů.
C) Maximálně ve výši 6 měsíčních nájmů.
D) Maximálně ve výši 12 měsíčních nájmů.

Datum aktualizace testové úlohy: 11. 12. 2017

3. Pan Novotný chce koupit dům, který je na prodej. Na kterém úřadě získá informaci, kdo je majitelem domu?
A) Na finančním úřadě.
B) Na stavebním úřadě.
C) Na katastrálním úřadě.
D) Na živnostenském úřadě.

Datum aktualizace testové úlohy: 10. 12. 2018

4. Který majetek se zapisuje do katastru nemovitostí?
A) Pračka.
B) Zahrada.
C) Nábytek.
D) Motocykl.

Datum aktualizace testové úlohy: 14. 12. 2020

5. Paní Nováková udělila panu Pokornému plnou moc, aby ji mohl zastupovat při jednání na úřadě. Jak se označuje pan Pokorný v plné moci?
A) Příkazce.
B) Poplatník.
C) Zmocněnec.
D) Opatrovník.

Datum aktualizace testové úlohy: 13. 12. 2021

6. Která z těchto osob může vést řízení o dědictví?
A) Notář.
B) Bankéř.
C) Starosta.
D) Policista.

Datum aktualizace testové úlohy: 28. 4. 2014

7. Paní Nováková má velké dluhy. Soud rozhodl, že musí dluhy zaplatit. Kdo smí dluhy vymáhat?
A) Notář.
B) Starosta.
C) Policista.
D) Exekutor.

Datum aktualizace testové úlohy: 8. 12. 2014

8. Paní Nováková koupila pozemek a chce postavit rodinný dům. Potřebuje získat stavební povolení. Který z těchto úřadů jí vydá stavební povolení?
A) Finanční úřad.
B) Stavební úřad.
C) Katastrální úřad.
D) Živnostenský úřad.

Datum aktualizace testové úlohy: 8. 12. 2014

9. Pan Novák si půjčil lyže z půjčovny lyží. Kterou smlouvu uzavřel pan Novák s půjčovnou?
A) Kupní smlouvu.
B) Nájemní smlouvu.
C) Smlouvu o úschově.
D) Smlouvu o přepravě.

Datum aktualizace testové úlohy: 8. 12. 2014

10. Pan Novák <u>nemůže</u> splácet úvěry bankám. Chce požádat o vyhlášení osobního bankrotu. Která instituce bude rozhodovat o vyhlášení osobního bankrotu?
A) Soud.
B) Banka.
C) Úřad práce.
D) Finanční úřad.

Datum aktualizace testové úlohy: 8. 12. 2014

SPRÁVNÉ ŘEŠENÍ: 1C, 2B, 3C, 4B, 5C, 6A, 7D, 8B, 9B, 10A

11. RODINNÉ PRÁVO

1. Kdo může v České republice uzavřít manželství?
A) Svobodná žena a ženatý muž.
B) Vdaná žena a rozvedený muž.
C) Svobodná žena a svobodná žena.
D) Svobodná žena a rozvedený muž.

Datum aktualizace testové úlohy: 11. 12. 2017

2. Který z těchto úřadů může ukončit manželství rozvodem?
A) Obecní úřad.
B) Okresní soud.
C) Městská policie.
D) Ministerstvo vnitra.

Datum aktualizace testové úlohy: 20. 11. 2013

3. Manželé Svobodovi jsou občané České republiky. Chtějí adoptovat dítě z dětského domova. Která instituce rozhoduje o adopci?
A) Soud.
B) Policie.
C) Obecní úřad.
D) Ministerstvo vnitra.

Datum aktualizace testové úlohy: 20. 11. 2013

4. Manželé Soukupovi se rozvedli. Soud určil panu Soukupovi finanční částku, kterou musí platit každý měsíc na nezletilou dceru. Jak se tato částka nazývá?
A) Výživné.
B) Přídavek na dítě.
C) Sociální příplatek.
D) Rodičovský příspěvek.

Datum aktualizace testové úlohy: 13. 12. 2021

5. Panu Novákovi zemřela manželka. Kterou listinu mu vydá matriční úřad?
A) Rodný list.
B) Úmrtní list.
C) Oddací list.
D) Pamětní list.

Datum aktualizace testové úlohy: 20. 11. 2013

6. Paní Horáková ztratila rodný list. Kde musí požádat o vydání nového rodného listu?
A) Na policii.
B) Na matričním úřadě.
C) Na ministerstvu vnitra.
D) Na Správě sociálního zabezpečení.

Datum aktualizace testové úlohy: 14. 12. 2020

7. Paní Nováková změnila po rozvodu příjmení. U které z těchto institucí změnu příjmení oznámila?
A) U soudu.
B) Na policii.
C) Na matričním úřadě.
D) Na Českém statistickém úřadě.

Datum aktualizace testové úlohy: 8. 12. 2014

8. Jak se jmenuje dokument, který manželům vydá matriční úřad po uzavření manželství?
A) Rodný list.
B) Oddací list.
C) Prohlášení o uzavření manželství.
D) Doklad o registrovaném partnerství.

Datum aktualizace testové úlohy: 11. 12. 2017

9. Který matriční doklad získá český občan po narození?
A) Rodný list.
B) Oddací list.
C) Cestovní pas.
D) Občanský průkaz.

Datum aktualizace testové úlohy: 9. 12. 2019

10. Manželé Novákovi se rozvedli. Jak se jmenuje dokument, který dostanou po rozvodu?
A) Žaloba.
B) Rodný list.
C) Rozhodnutí.
D) Rozsudek soudu.

Datum aktualizace testové úlohy: 20. 11. 2013

SPRÁVNÉ ŘEŠENÍ: 1D, 2B, 3A, 4A, 5B, 6B, 7C, 8B, 9A, 10D

12. MĚNA A BANKOVNÍ SOUSTAVA

1. Která instituce vydává v České republice bankovky a mince?
A) Česká hospodářská komora.
B) Český statistický úřad.
C) Česká národní banka.
D) Ministerstvo financí.

Datum aktualizace testové úlohy: 8. 12. 2014

***2.**

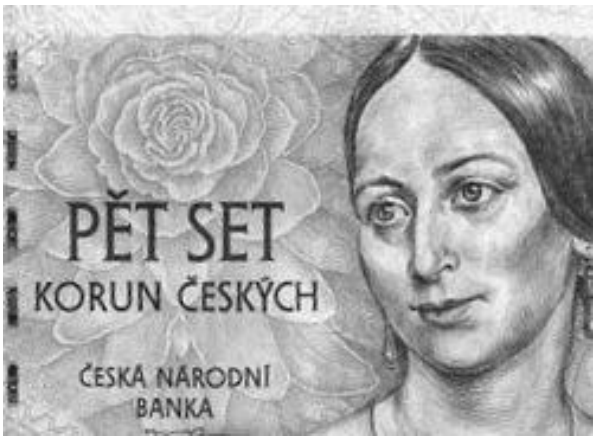

Na bankovce je známá česká spisovatelka – autorka knihy Babička. Jak se tato žena jmenuje?*

A) Svatá Ludmila.
B) Ema Destinnová.
C) Božena Němcová.
D) Anežka Přemyslovna.

Datum aktualizace testové úlohy: 10. 12. 2018

3. Jak se nazývá měna České republiky?
A) Euro.
B) Haléř.
C) Koruna česká.
D) Československá koruna.

Datum aktualizace testové úlohy: 20. 11. 2013

4. Pan Svoboda si chce vyměnit české koruny za eura. Kolik korun zaplatí za 1 euro při aktuálním kurzu?
A) Přibližně 1 Kč.
B) Přibližně 25 Kč.
C) Přibližně 50 Kč.
D) Přibližně 100 Kč.

Datum aktualizace testové úlohy: 13. 12. 2021

5. Jakou nejvyšší hodnotu má platná česká bankovka?
A) 500 korun českých.
B) 1 000 korun českých.
C) 2 000 korun českých.
D) 5 000 korun českých.

Datum aktualizace testové úlohy: 20. 11. 2013

6. Jakou nejnižší hodnotu má platná česká bankovka?
A) 50 korun českých.
B) 100 korun českých.
C) 200 korun českých.
D) 500 korun českých.

Datum aktualizace testové úlohy: 20. 11. 2013

7. Paní Svobodová si kupuje nové auto za 650 000 korun. Chce zaplatit v hotovosti, ale prodejce nemůže podle zákona tak velkou peněžní částku přijmout. Jakou maximální částku v hotovosti může prodejce přijmout?
A) 100 000 Kč.
B) 270 000 Kč.
C) 400 000 Kč.
D) 470 000 Kč.

Datum aktualizace testové úlohy: 9. 12. 2019

8. Která banka v České republice uděluje jiným bankám licenci k provozování bankovních služeb?
A) Komerční banka.
B) Česká národní banka.
C) Československá obchodní banka.
D) Českomoravská záruční a rozvojová banka.

Datum aktualizace testové úlohy: 13. 12. 2021

9. Pan Svoboda si chce vyměnit české koruny za eura. Ve směnárně je tato tabule:

měna	počet	nákup	střed	prodej
EUR	1	25 Kč	25,50 Kč	26 Kč
BEZ POPLATKŮ				

Kolik korun zaplatí pan Svoboda za 100 eur?
A) 2 500 Kč.
B) 2 550 Kč.
C) 2 600 Kč.
D) 2 550 Kč + 15 % DPH.

Datum aktualizace testové úlohy: 11. 12. 2017

10. Jakou nejvyšší hodnotu má platná česká mince?
A) 10 korun českých.
B) 20 korun českých.
C) 50 korun českých.
D) 100 korun českých.

Datum aktualizace testové úlohy: 13. 12. 2021

SPRÁVNÉ ŘEŠENÍ: 1C, 2C, 3C, 4B, 5D, 6B, 7B, 8B, 9C, 10C

13. DAŇOVÁ SOUSTAVA

1. Pan Novotný je podnikatel a má ze zákona povinnost platit daně. Který úřad kontroluje, jak platí daně?
A) Obecní úřad.
B) Finanční úřad.
C) Katastrální úřad.
D) Živnostenský úřad.

Datum aktualizace testové úlohy: 8. 12. 2014

2. Pan Svoboda vlastnil byt 15 let a na začátku roku ho prodal. Kterou daň musí pan Svoboda zaplatit?
A) Žádnou.
B) Daň z nemovitosti.
C) Daň z přidané hodnoty.
D) Daň z příjmu fyzických osob.

Datum aktualizace testové úlohy: 14. 12. 2020

3. Nepřímé daně jsou součástí ceny výrobků a služeb. Která z těchto daní je nepřímá?
A) Silniční daň.
B) Spotřební daň.
C) Daň z příjmu fyzických osob.
D) Daň z příjmu právnických osob.

Datum aktualizace testové úlohy: 14. 12. 2020

4. Paní Svobodová si koupila domů novou televizi. Kterou daň musí zaplatit v ceně televize?

A) Daň z nemovitých věcí.

B) Daň z přidané hodnoty.

C) Spotřební daň.

D) Daň z příjmů.

Datum aktualizace testové úlohy: 10. 12. 2018

5. Na kterém úřadu podává podnikatel daňové přiznání?

A) Na obecním úřadu.
B) Na finančním úřadu.
C) Na ministerstvu financí.
D) Na finančním ředitelství.

Datum aktualizace testové úlohy: 20. 11. 2013

6. Ze kterého z těchto druhů příjmů zaplatí paní Svobodová daň?

A) Z nemocenské.
B) Z pronájmu bytu.
C) Ze sociálních dávek.
D) Z podpory v nezaměstnanosti.

Datum aktualizace testové úlohy: 14. 12. 2020

7. Na účtence za zboží je uvedeno:

Prodejní cena bez daně	10 000 Kč
DPH	2 100 Kč
Prodejní cena s daní	12 100 Kč

Která daň je na účtence uvedena?

A) Daň z příjmů.
B) Daň spotřební.
C) Daň ekologická.
D) Daň z přidané hodnoty.

Datum aktualizace testové úlohy: 8. 12. 2014

8. Co označuje zkratka DPH?

A) Daň z příjmu.
B) Hrubý domácí produkt.
C) Daň z přidané hodnoty.
D) Dohodu o provedení práce.

Datum aktualizace testové úlohy: 14. 12. 2020

9. Který druh zboží má v ceně spotřební daň?
A) Tvrdý alkohol.
B) Elektrická energie.
C) Sportovní oblečení.
D) Elektronická zařízení.

Datum aktualizace testové úlohy: 12. 12. 2016

10. Pan Svoboda má zaplatit dluh 2 500 Kč na dani z příjmů. Kterému úřadu dluh zaplatí?
A) Úřadu práce.
B) Celnímu úřadu.
C) Finančnímu úřadu.
D) Českému statistickému úřadu.

Datum aktualizace testové úlohy: 7. 12. 2015

SPRÁVNÉ ŘEŠENÍ: 1B, 2A, 3B, 4B, 5B, 6B, 7D, 8C, 9A, 10C

14. SOCIÁLNÍ ZABEZPEČENÍ

1. Který úřad poskytuje podporu v nezaměstnanosti?
A) Živnostenský úřad.
B) Finanční úřad.
C) Krajský úřad.
D) Úřad práce.

Datum aktualizace testové úlohy: 20. 11. 2013

2. Paní Svobodová má nárok na starobní důchod. Která instituce v České republice vydá rozhodnutí o výši jejího důchodu?
A) Úřad práce.
B) Ministerstvo vnitra.
C) Ministerstvo zdravotnictví.
D) Česká správa sociálního zabezpečení.

Datum aktualizace testové úlohy: 13. 12. 2021

3. Pan Novotný žije sám a má nedostatečný příjem. Na kterém úřadu bude pan Novotný žádat o příspěvek na živobytí a doplatek na bydlení?
A) Na úřadu práce.
B) Na správě sociálního zabezpečení.
C) Na sociálním odboru obecního úřadu.
D) Na ministerstvu práce a sociálních věcí.

Datum aktualizace testové úlohy: 9. 12. 2019

4. Pan Novák pracuje ve stavební firmě a v současné době je nemocný. <u>Nedostává</u> mzdu, ale peněžitou dávku. Jak se tato dávka jmenuje?
A) Ošetřovné.
B) Nemocenská.
C) Příspěvek na živobytí.
D) Podpora v nezaměstnanosti.

Datum aktualizace testové úlohy: 8. 12. 2014

5. Do kolika let věku dítěte je možné čerpat rodičovský příspěvek?
A) Do druhých narozenin dítěte.
B) Do třetích narozenin dítěte.
C) Do čtvrtých narozenin dítěte.
D) Do pátých narozenin dítěte.

Datum aktualizace testové úlohy: 14. 12. 2020

6. Hmotná nouze je situace, kdy si člověk nemůže z různých důvodů zajistit základní životní podmínky. Která sociální dávka <u>nepatří</u> mezi pomoc v hmotné nouzi?
A) Přídavek na dítě.
B) Doplatek na bydlení.
C) Příspěvek na živobytí.
D) Mimořádná okamžitá pomoc.

Datum aktualizace testové úlohy: 9. 12. 2019

7. Panu Novákovi je 56 let a je nezaměstnaný. Jaká je nejdelší doba, po kterou může dostávat podporu v nezaměstnanosti?
A) 6 měsíců.
B) 11 měsíců.
C) 18 měsíců.
D) 24 měsíců.

Datum aktualizace testové úlohy: 7. 12. 2015

8. Paní Nováková pracuje jako učitelka na základní škole a čeká své první dítě. Má 3 týdny před porodem. Kterou z těchto peněžitých dávek může dostat před narozením dítěte?
A) Porodné.
B) Ošetřovné.
C) Mateřskou.
D) Rodičovskou.

Datum aktualizace testové úlohy: 8. 12. 2014

9. Manželé Svobodovi pracují na úřadu a paní Svobodová čeká dítě. Kdo může dostat rodičovskou dovolenou?
A) Pouze otec.
B) Pouze matka.
C) Matka s prarodiči.
D) Matka a/nebo otec.

Datum aktualizace testové úlohy: 11. 12. 2017

10. Paní Nováková byla v evidenci nezaměstnaných na úřadu práce. Včera začala pracovat. Kterým z těchto způsobů ukončí své zařazení v evidenci nezaměstnaných?
A) Nemusí dělat nic.
B) Informuje o nové práci úřad práce.
C) Informuje o nové práci finanční úřad.
D) Oznámí vyřazení z evidence novému zaměstnavateli.

Datum aktualizace testové úlohy: 8. 12. 2014

SPRÁVNÉ ŘEŠENÍ: 1D, 2D, 3A, 4B, 5C, 6A, 7B, 8C, 9D, 10B

15. ZAMĚSTNÁNÍ

1. Paní Novotná dává výpověď ze svého pracovního poměru. Jaká je délka výpovědní doby podle zákona?
A) Nejvíce 3 dny.
B) Nejvíce 15 dnů.
C) Nejméně 1 měsíc.
D) Nejméně 2 měsíce.

Datum aktualizace testové úlohy: 14. 12. 2020

2. Výpovědní doba se počítá ode dne doručení výpovědi. Jak dlouhá je výpovědní doba u dohody o pracovní činnosti (DPČ)?
A) 15 dní.
B) 30 dní.
C) 60 dní.
D) 90 dní.

Datum aktualizace testové úlohy: 14. 12. 2020

3. Který z těchto údajů musí být podle zákona v každém případě v pracovní smlouvě?
A) Pracovní doba.
B) Počet dnů dovolené.
C) Místo výkonu práce.
D) Termín výplaty mzdy.

Datum aktualizace testové úlohy: 8. 12. 2014

4. Minimální mzda je podle zákona nejnižší možná mzda zaměstnance. Jaká je aktuální minimální měsíční mzda v České republice?
A) 12 000 Kč.
B) 16 200 Kč.
C) 18 500 Kč.
D) 25 000 Kč.

Datum aktualizace testové úlohy: 13. 12. 2021

5. Pan Novák má zaměstnání na plný pracovní úvazek. Kolik hodin týdně musí podle zákona pracovat?
A) 35 hodin.
B) 40 hodin.
C) 45 hodin.
D) 50 hodin.

Datum aktualizace testové úlohy: 20. 11. 2013

6. Který zákon nebo zákoník upravuje vztah mezi zaměstnavatelem a zaměstnancem?
A) Živnostenský zákon.
B) Trestní zákoník.
C) Zákon o rodině.
D) Zákoník práce.

Datum aktualizace testové úlohy: 8. 12. 2014

7. Pan Novák uzavřel s firmou Stavby, s. r. o., pracovní poměr na dobu určitou. Jakou nejdelší dobu může trvat tento nový pracovní poměr bez prodloužení?
A) Jeden rok.
B) Dva roky.
C) Tři roky.
D) Čtyři roky.

Datum aktualizace testové úlohy: 9. 12. 2019

8. Paní Nováková má nové zaměstnání. Bude pracovat jako prodavačka. Získala pracovní smlouvu na dobu neurčitou s maximální zkušební dobou. Jaká bude podle zákona délka zkušební doby paní Novákové?
A) 3 měsíce.
B) 6 měsíců.
C) 9 měsíců.
D) 12 měsíců.

Datum aktualizace testové úlohy: 8. 12. 2014

9. Jaká je podle zákona délka týdenní pracovní doby v České republice?
A) 24 hodin.
B) 32 hodin.
C) 40 hodin.
D) 56 hodin.

Datum aktualizace testové úlohy: 20. 11. 2013

10. Jaká je výměra dovolené pro zaměstnance podle zákona?
A) Nejméně 2 týdny za kalendářní rok.
B) Nejméně 4 týdny za kalendářní rok.
C) Nejméně 6 týdnů za kalendářní rok.
D) Nejméně 8 týdnů za kalendářní rok.

Datum aktualizace testové úlohy: 14. 12. 2020

SPRÁVNÉ ŘEŠENÍ: 1D, 2A, 3C, 4B, 5B, 6D, 7C, 8A, 9C, 10B

16. PODNIKÁNÍ

1. Pan Novák je osoba samostatně výdělečně činná (OSVČ). Jak se nazývají jeho příjmy?

A) Příjmy z důchodového připojištění.
B) Příjmy ze samostatné činnosti.
C) Příjmy ze závislé činnosti.
D) Příjmy z pronájmu bytu.

Datum aktualizace testové úlohy: 3. 2. 2015

2. Která práce <u>není</u> živnost?

A) Policejní služba.
B) Kadeřnické služby.
C) Průvodcovské služby.
D) Služby soukromého detektiva.

Datum aktualizace testové úlohy: 28. 4. 2014

3. Podnikatel založil firmu. Ke které z uvedených daní se musel zaregistrovat na finančním úřadě?

A) K dani z příjmů.
B) K dani spotřební.
C) K dani z nemovitosti.
D) K dani z přidané hodnoty.

Datum aktualizace testové úlohy: 8. 12. 2014

4. Které pojištění musí zaměstnavatel v České republice platit za své zaměstnance?

A) Životní pojištění.
B) Havarijní pojištění.
C) Zdravotní pojištění.
D) Důchodové připojištění.

Datum aktualizace testové úlohy: 13. 12. 2021

5. Pan Novák je majitelem obchodu s oděvy. Který úřad vydal panu Novákovi povolení k podnikání?

A) Okresní soud.
B) Finanční úřad.
C) Živnostenský úřad.
D) Ministerstvo práce a sociálních věcí.

Datum aktualizace testové úlohy: 8. 12. 2014

6. Pan Malý se rozhodl podnikat jako malíř pokojů. Na úřadě požádal, aby mu vydali živnostenské oprávnění. Kolik zaplatí za ohlášení živnosti?
A) 1 000 korun.
B) 5 000 korun.
C) 10 000 korun.
D) 15 000 korun.

Datum aktualizace testové úlohy: 9. 12. 2019

7. V obchodním rejstříku jsou informace o podnikatelích na území České republiky a je přístupný veřejnosti v online podobě. Která instituce zveřejňuje obchodní rejstřík v České republice?
A) Ministerstvo vnitra ČR.
B) Ministerstvo financí ČR.
C) Ministerstvo spravedlnosti ČR.
D) Ministerstvo průmyslu a obchodu ČR.

Datum aktualizace testové úlohy: 13. 12. 2021

8. Co <u>nepatří</u> mezi činnosti živnostenského úřadu?
A) Přijímat ohlášení živností.
B) Přijímat žádosti o koncesi.
C) Přijímat daňová přiznání podnikatelů.
D) Vydávat výpisy z živnostenského rejstříku.

Datum aktualizace testové úlohy: 13. 12. 2021

9. Podnikatel podal žádost o vydání koncese, aby mohl provozovat cestovní kancelář. Který úřad zapíše podnikatele do rejstříku a vydá mu výpis?
A) Obecní úřad.
B) Okresní soud.
C) Živnostenský úřad.
D) Ministerstvo průmyslu a obchodu.

Datum aktualizace testové úlohy: 7. 12. 2015

10. Který z těchto dokumentů potřebuje občan k vykonávání volné živnosti?
A) Rodný list.
B) Výuční list.
C) Daňové přiznání.
D) Výpis ze živnostenského rejstříku.

Datum aktualizace testové úlohy: 28. 4. 2014

SPRÁVNÉ ŘEŠENÍ: 1B, 2A, 3A, 4C, 5C, 6A, 7C, 8C, 9C, 10D

ZÁKLADNÍ GEOGRAFICKÉ INFORMACE

17. POLOHA, ROZLOHA A PŘÍRODNÍ POMĚRY

1. Jaké je mezinárodní postavení České republiky?

A) Je závislým územím Evropské unie.
B) Je součástí státu Rakousko-Uhersko.
C) Je jednou z částí federace Evropská unie.
D) Je nezávislou republikou a je členem Evropské unie.

Datum aktualizace testové úlohy: 8. 12. 2014

2. Česko se nachází v hlavním evropském rozvodí. Odtéká z něj voda řekami do tří moří. Do kterého moře se vlévá řeka Labe?

A) Do Černého moře.
B) Do Severního moře.
C) Do Baltského moře.
D) Do Jaderského moře.

Datum aktualizace testové úlohy: 13. 12. 2021

3. Kde pramení řeka Labe?

A) V Orlických horách.
B) V Krušných horách.
C) V Krkonoších.
D) Na Šumavě.

Datum aktualizace testové úlohy: 20. 11. 2013

***4.**

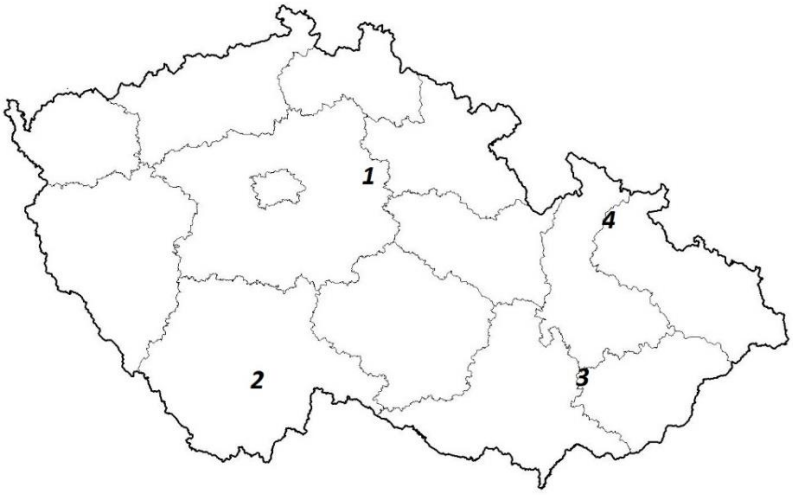

Polabská nížina je největší nížina v Česku. Které číslo na mapě označuje Polabskou nížinu?*

A) 1.
B) 2.
C) 3.
D) 4.

Datum aktualizace testové úlohy: 10. 12. 2018

5. Jaká je přibližně rozloha Česka?
A) 39 000 km^2.
B) 79 000 km^2.
C) 119 000 km^2.
D) 159 000 km^2.

Datum aktualizace testové úlohy: 20. 11. 2013

6. Která řeka teče Prahou?
A) Labe.
B) Odra.
C) Vltava.
D) Morava.

Datum aktualizace testové úlohy: 20. 11. 2013

7. Ve kterém klimatickém pásu se nachází Česká republika?
A) V mírném.
B) V polárním.
C) V tropickém.
D) V subtropickém.

Datum aktualizace testové úlohy: 14. 12. 2020

8. Nejvyšší hora Moravy se nachází v pohoří Hrubý Jeseník. Jak se tato hora jmenuje?
A) Plechý.
B) Praděd.
C) Sněžka.
D) Klínovec.

Datum aktualizace testové úlohy: 12. 12. 2016

9. Které státy sousedí s Českem?
A) Maďarsko, Německo, Rakousko, Ukrajina.
B) Maďarsko, Polsko, Rakousko, Slovensko.
C) Německo, Polsko, Rakousko, Slovensko.
D) Německo, Polsko, Rusko, Slovensko.

Datum aktualizace testové úlohy: 7. 12. 2015

10. Nejvyšší hora v České republice je Sněžka. Jakou má přibližně nadmořskou výšku?
A) 800 metrů nad mořem.
B) 1 600 metrů nad mořem.
C) 2 400 metrů nad mořem.
D) 3 200 metrů nad mořem.

Datum aktualizace testové úlohy: 7. 12. 2015

SPRÁVNÉ ŘEŠENÍ: 1D, 2B, 3C, 4A, 5B, 6C, 7A, 8B, 9C, 10B

18. PŘÍRODA A KRAJINA

1. Které z těchto míst <u>není</u> na seznamu světového kulturního dědictví UNESCO?

A) Hrad Karlštejn.
B) Historické centrum Prahy.
C) Zámek a zahrady Kroměříž.
D) Historické centrum Kutné Hory.

Datum aktualizace testové úlohy: 8. 12. 2014

2. Který národní park leží na Moravě?

A) Národní park Podyjí.
B) Národní park Šumava.
C) Krkonošský národní park.
D) Národní park České Švýcarsko.

Datum aktualizace testové úlohy: 20. 11. 2013

3. V Česku se nachází několik významných center zimních sportů. Které z těchto míst je známé jako centrum zimních sportů?

A) Most.
B) Třeboň.
C) Poděbrady.
D) Špindlerův Mlýn.

Datum aktualizace testové úlohy: 10. 12. 2018

4. Paní Svobodová chce jet na dovolenou na Moravu a chce tam navštívit hory. Kam pojede?

A) Do Beskyd.
B) Do Krkonoš.
C) Do Krušných hor.
D) Do Jizerských hor.

Datum aktualizace testové úlohy: 8. 12. 2014

5. Orlík je přehrada, která zadržuje v Česku nejvíce vody. Jak se jmenuje řeka, na které se přehrada Orlík nachází?

A) Labe.
B) Vltava.
C) Sázava.
D) Morava.

Datum aktualizace testové úlohy: 14. 12. 2020

***6.**

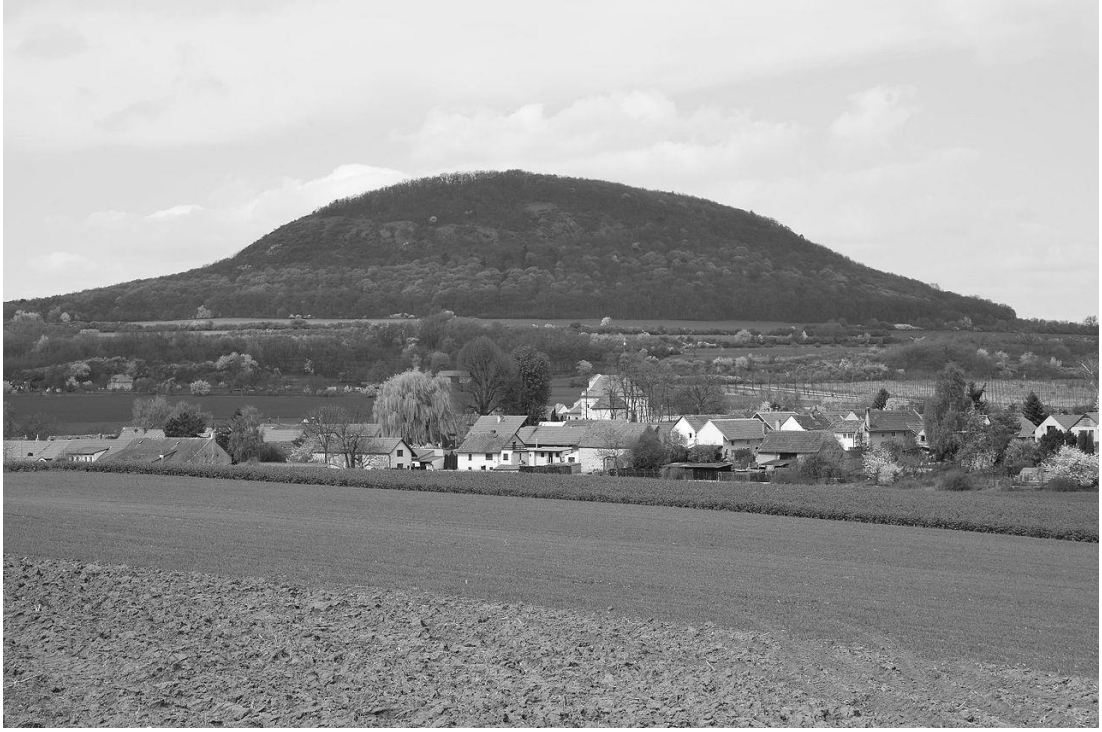

Památná hora Čechů se nachází v Ústeckém kraji blízko Roudnice nad Labem. Jak se tato hora jmenuje?*

A) Medvědín.
B) Klínovec.
C) Praděd.
D) Říp.

Datum aktualizace testové úlohy: 9. 12. 2019

***7.**

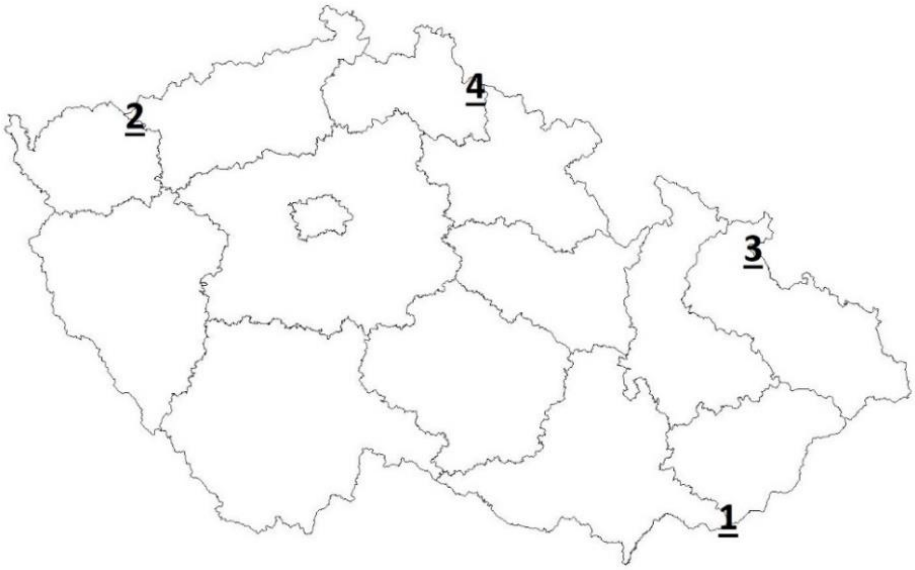

V roce 2019 byla na seznam památek UNESCO zapsána hornická kulturní krajina Krušnohoří. Které číslo na mapě označuje tento region?*

A) 1.
B) 2.
C) 3.
D) 4.

Datum aktualizace testové úlohy: 13. 12. 2021

8. Které město zapsané na seznamu UNESCO leží v jižních Čechách?
A) Třebíč.
B) Kroměříž.
C) Kutná Hora.
D) Český Krumlov.

Datum aktualizace testové úlohy: 20. 11. 2013

9. Jak se jmenuje nejvyšší pohoří na Moravě?
A) Krušné hory.
B) Krkonoše.
C) Jeseníky.
D) Šumava.

Datum aktualizace testové úlohy: 20. 11. 2013

10. Které lázeňské město se nachází ve středních Čechách?
A) Poděbrady.
B) Luhačovice.
C) Karlovy Vary.
D) Mariánské Lázně.

Datum aktualizace testové úlohy: 8. 12. 2014

SPRÁVNÉ ŘEŠENÍ: 1A, 2A, 3D, 4A, 5B, 6D, 7B, 8D, 9C, 10A

19. REGIONY A MÍSTA

1. Ve kterém městě sídlí Západočeská univerzita (ZČU)?

A) V Plzni.
B) V Ústí nad Labem.
C) V Karlových Varech.
D) V Českých Budějovicích.

Datum aktualizace testové úlohy: 14. 12. 2020

2. Jak se jmenuje největší letiště v České republice?

A) Praha-Kbely.
B) Brno-Tuřany.
C) Letiště Karlovy Vary.
D) Letiště Václava Havla Praha.

Datum aktualizace testové úlohy: 20. 11. 2013

3. Kateřinu přijali ke studiu na Univerzitě Palackého, která je nejstarší univerzitou na Moravě. Ve městě, kde bude studovat, je také památka UNESCO – sloup Nejsvětější Trojice. Ve kterém městě bude Kateřina studovat?

A) Ve Zlíně.
B) V Jihlavě.
C) V Olomouci.
D) V Pardubicích.

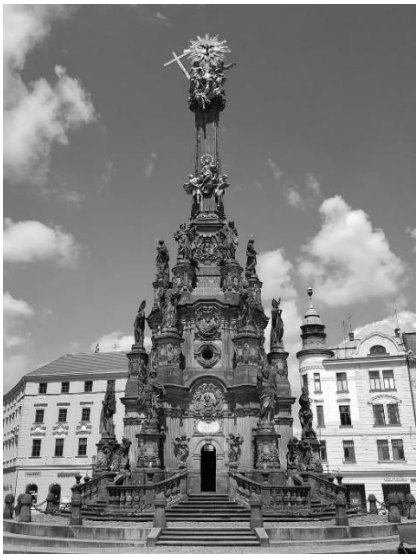

Datum aktualizace testové úlohy: 9. 12. 2019

4. Ve kterém městě sídlí Krajský úřad Středočeského kraje?

A) V Praze.
B) V Kolíně.
C) V Benešově.
D) V Mladé Boleslavi.

Datum aktualizace testové úlohy: 20. 11. 2013

5. Které město je centrem Moravskoslezského kraje?
A) Třebíč.
B) Jihlava.
C) Ostrava.
D) Pardubice.

Datum aktualizace testové úlohy: 20. 11. 2013

***6.**

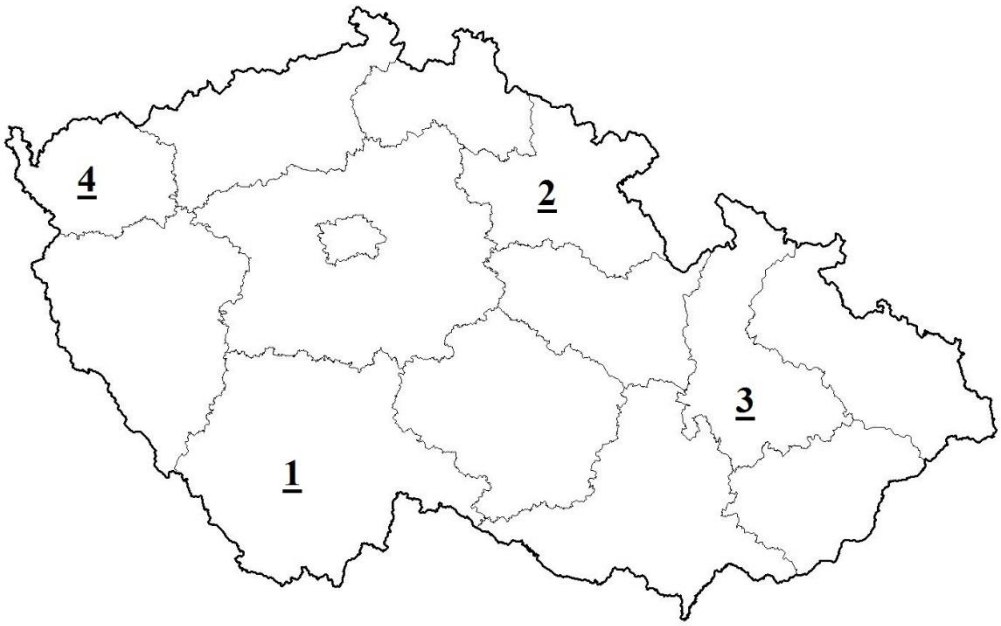

Které číslo na mapě označuje Olomoucký kraj?*

A) 1.
B) 2.
C) 3.
D) 4.

Datum aktualizace testové úlohy: 8. 12. 2014

7. Perník je tradiční české pečivo s medem a kořením. Které město je slavné díky výrobě perníku?
A) Hořice.
B) Pardubice.
C) Karlovy Vary.
D) Mariánské Lázně.

Datum aktualizace testové úlohy: 14. 12. 2020

8. Česko se skládá ze tří historických zemí: Čech, Moravy a Slezska. Které z těchto měst leží na Moravě?
A) Pardubice.
B) Liberec.
C) Plzeň.
D) Zlín.

Datum aktualizace testové úlohy: 12. 12. 2016

9. Jihlava je krajské město a leží blízko dálnice D1. Ve kterém kraji je město Jihlava?
A) V Kraji Vysočina.
B) V Pardubickém kraji.
C) Ve Středočeském kraji.
D) V Moravskoslezském kraji.

Datum aktualizace testové úlohy: 13. 12. 2021

10. Pan Novák jede autem na služební cestu z Prahy do Děčína. Použije dálnici D8. Kolem kterého krajského města musí do Děčína projet?
A) Kolem Brna.
B) Kolem Pardubic.
C) Kolem Ústí nad Labem.
D) Kolem Českých Budějovic.

Datum aktualizace testové úlohy: 13. 12. 2021

SPRÁVNÉ ŘEŠENÍ: 1A, 2D, 3C, 4A, 5C, 6C, 7B, 8D, 9A, 10C

20. OCHRANA ŽIVOTNÍHO PROSTŘEDÍ

***1.**

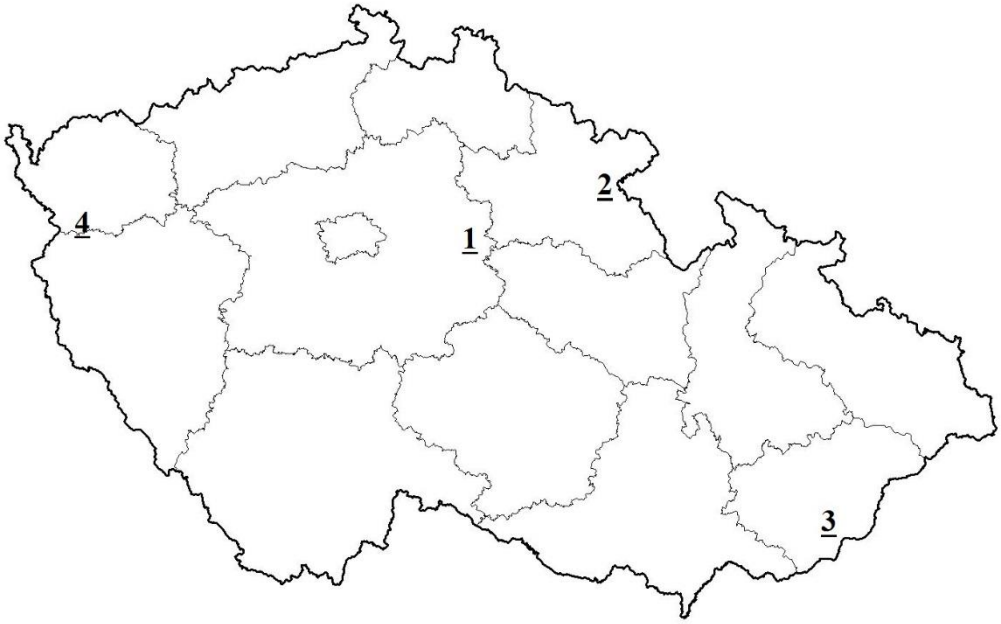

Česko má bohaté zásoby podzemních minerálních vod. Pramen minerální vody Vincentka se nachází v lázních Luhačovice. Které číslo na mapě označuje město Luhačovice?*

A) 1.
B) 2.
C) 3.
D) 4.

Datum aktualizace testové úlohy: 7. 12. 2015

2. Který národní park leží u hranice Česka s Polskem?
A) Národní park Podyjí.
B) Šumavský národní park.
C) Krkonošský národní park.
D) Národní park České Švýcarsko.

Datum aktualizace testové úlohy: 20. 11. 2013

3. Třídění odpadu pomáhá chránit životní prostředí. Kterou barvu má kontejner na papír?
A) Bílou.
B) Žlutou.
C) Modrou.
D) Zelenou.

Datum aktualizace testové úlohy: 20. 11. 2013

***4.**

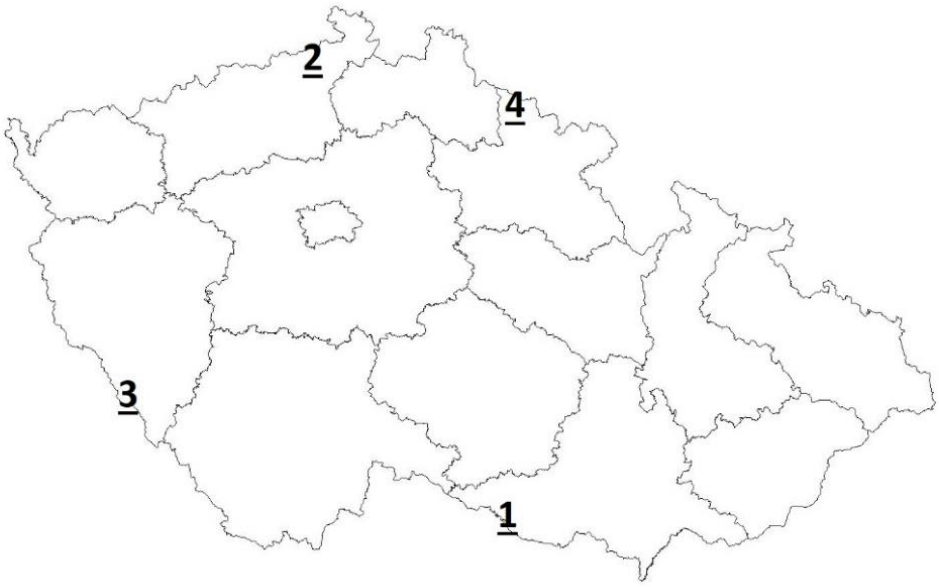

Černé a Čertovo jezero jsou největšími přírodními jezery v České republice. Nacházejí se na Šumavě. Které číslo na mapě označuje tuto oblast?*

A) 1.
B) 2.
C) 3.
D) 4.

Datum aktualizace testové úlohy: 13. 12. 2021

5. Tříděný odpad se ukládá do barevných kontejnerů. Co <u>nepatří</u> do žlutého kontejneru?
A) Igelitové tašky.
B) Plastové nádobí.
C) PET láhve od nápojů.
D) Skleněné láhve od nápojů.

Datum aktualizace testové úlohy: 9. 6. 2014

6. Pan Svoboda třídí odpad. Co dává do modrého kontejneru?
A) Sklo.
B) Papír.
C) Plasty.
D) Bioodpad.

Datum aktualizace testové úlohy: 10. 12. 2018

***7.**

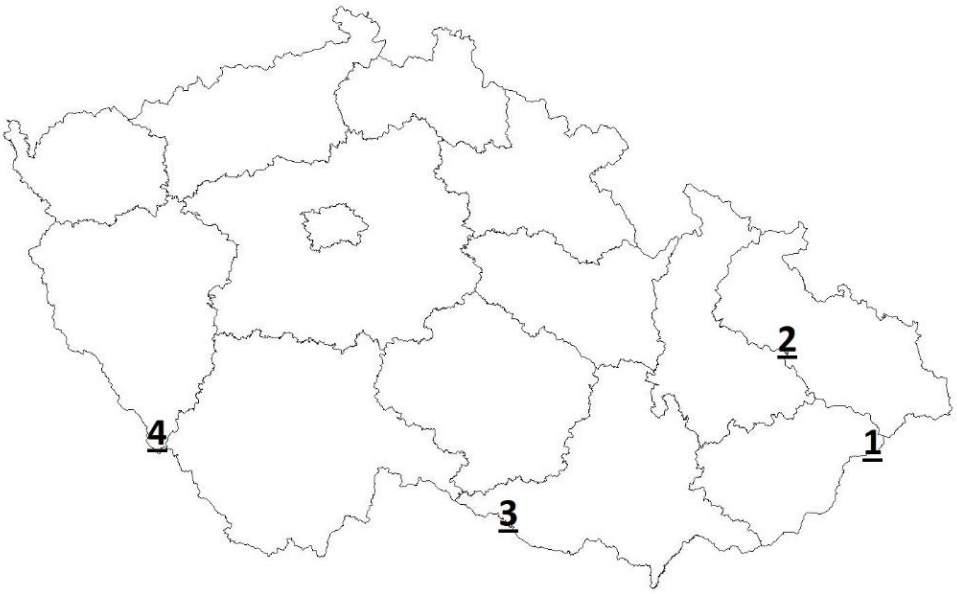

Nejmenší národní park České republiky je Národní park Podyjí. Nachází se v povodí moravské řeky Dyje. Které číslo na mapě označuje tento národní park?*

A) 1.
B) 2.
C) 3.
D) 4.

Datum aktualizace testové úlohy: 13. 12. 2021

8. Paní Svobodová se rozhodla jet s rodinou na výlet do národního parku. Co tam můžou dělat bez povolení?
A) Postavit stan.
B) Trhat květiny.
C) Rozdělávat oheň.
D) Chodit po značených cestách.

Datum aktualizace testové úlohy: 8. 12. 2014

9. Tříděný odpad se ukládá do barevných kontejnerů. Co patří do zeleného kontejneru?
A) Skleněné láhve.
B) Noviny a časopisy.
C) PET láhve od nápojů.
D) Použité elektrické přístroje.

Datum aktualizace testové úlohy: 8. 12. 2014

10. V Česku se nacházejí čtyři území s nejvyšším stupněm ochrany přírody. Jak se tato území nazývají?
A) Národní parky.
B) Přírodní rezervace.
C) Chráněné krajinné oblasti.
D) Ochranná pásma vodního zdroje.

Datum aktualizace testové úlohy: 14. 12. 2020

SPRÁVNÉ ŘEŠENÍ: 1C, 2C, 3C, 4C, 5D, 6B, 7C, 8D, 9A, 10A

21. SOCIOKULTURNÍ SOUVISLOSTI

1. Kolik obyvatel má přibližně Česká republika?
A) 5,7 milionu.
B)10,7 milionu.
C) 15,7 milionu.
D) 20,7 milionu.

Datum aktualizace testové úlohy: 14. 12. 2020

2. Národnostní menšinou je skupina občanů České republiky, kteří se hlásí k jiné než české národnosti. Kdo tvoří největší národnostní menšinu v Česku?
A) Poláci.
B) Němci.
C) Slováci.
D) Vietnamci.

Datum aktualizace testové úlohy: 8. 12. 2014

3. Kulturní region Haná je významnou zemědělskou oblastí a je známý lidovými zvyky. Které krajské město je centrem kulturního regionu Haná?
A) Ostrava.
B) Olomouc.
C) Hradec Králové.
D) České Budějovice.

Datum aktualizace testové úlohy: 9. 12. 2019

4. Která televize má podle zákona za úkol produkovat a vysílat vzdělávací programy a programy pro děti?
A) Česká televize.
B) Televize Nova.
C) Televize Prima.
D) Televize Barrandov.

Datum aktualizace testové úlohy: 13. 12. 2021

5. Kolik obyvatel má hlavní město Praha?
A) Přibližně 500 000.
B) Přibližně 1 300 000.
C) Přibližně 6 500 000.
D) Přibližně 10 700 000.

Datum aktualizace testové úlohy: 14. 12. 2020

6. Toto město bylo a je historickým centrem českého Slezska. Nachází se zde Slezská univerzita, Slezské zemské muzeum i Slezské divadlo. Jak se město jmenuje?
A) Brno.
B) Opava.
C) Jihlava.
D) Kroměříž.

Datum aktualizace testové úlohy: 14. 12. 2020

7. Které náboženství je v Česku nejrozšířenější?
A) Islám.
B) Judaismus.
C) Křesťanství.
D) Buddhismus.

Datum aktualizace testové úlohy: 20. 11. 2013

***8.**

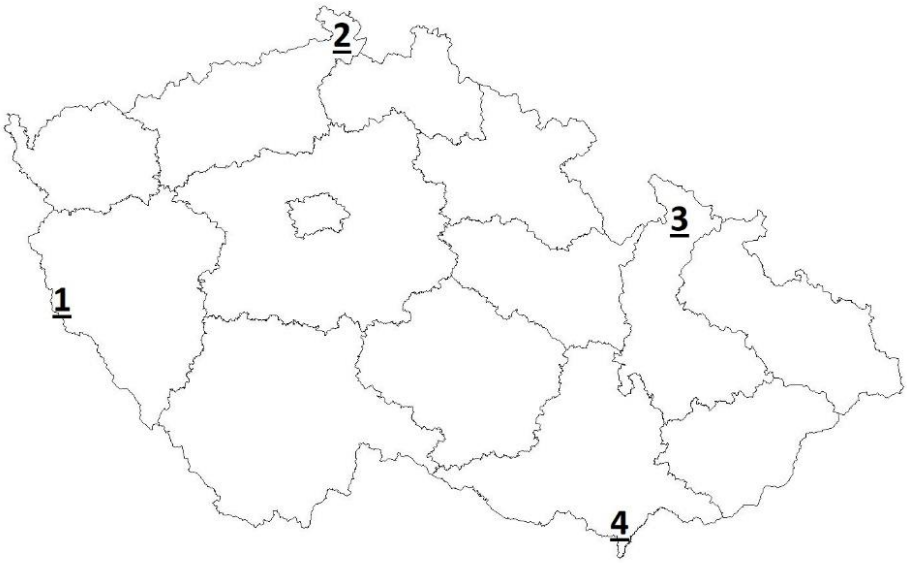

Chodsko je jedním z českých regionů s bohatými lidovými tradicemi a kroji. Chodsko se také proslavilo koláči a keramikou. Které číslo na mapě označuje chodský region?*

A) 1.
B) 2.
C) 3.
D) 4.

Datum aktualizace testové úlohy: 13. 12. 2021

9. Které tvrzení odpovídá postavení žen v české společnosti?
A) Ženy nepracují v justici.
B) Ženy nepracují v armádě.
C) Ženy mají stejná práva jako muži.
D) Ženy mají omezené volební právo.

Datum aktualizace testové úlohy: 20. 11. 2013

10. Jak se jmenuje největší město na Moravě?
A) Zlín.
B) Brno.
C) Jihlava.
D) Olomouc.

Datum aktualizace testové úlohy: 20. 11. 2013

SPRÁVNÉ ŘEŠENÍ: 1B, 2C, 3B, 4A, 5B, 6B, 7C, 8A, 9C, 10B

22. SOCIOEKONOMICKÉ SOUVISLOSTI

1. Ve kterém kraji je atomová elektrárna Temelín?

A) V Ústeckém kraji.
B) V Jihočeském kraji.
C) V Jihomoravském kraji.
D) V Moravskoslezském kraji.

Datum aktualizace testové úlohy: 20. 11. 2013

2. Která z těchto měst spojuje dálnice D1?

A) Prahu a Pardubice.
B) Prahu a Liberec.
C) Prahu a Plzeň.
D) Prahu a Brno.

Datum aktualizace testové úlohy: 20. 11. 2013

3. Jak se jmenuje slavný český podnik, který vyrábí klavíry?

A) Amati.
B) Petrof.
C) Moser.
D) Koh-i-noor.

Datum aktualizace testové úlohy: 10. 12. 2018

4. V Kopřivnici se vyrábí nákladní automobily tradiční značky. Jak se tato značka jmenuje?

A) Tatra.
B) Zetor.
C) Škoda.
D) Karosa.

Datum aktualizace testové úlohy: 8. 12. 2014

5. Který pivovar vyrábí pivo značky Pilsner Urquell?

A) Starobrno.
B) Staropramen.
C) Plzeňský Prazdroj.
D) Budějovický Budvar.

Datum aktualizace testové úlohy: 20. 11. 2013

6. Značka Kofola patří od 60. let 20. století mezi tradiční české značky. Které výrobky mají označení Kofola?

A) Mléčné výrobky.
B) Sportovní oblečení.
C) Alkoholické nápoje.
D) Nealkoholické nápoje.

Datum aktualizace testové úlohy: 13. 12. 2021

7. Z Prahy do Ostravy vede nejdůležitější železniční trať v Česku. Kterým z těchto měst tato železniční trať prochází?
A) Brno.
B) Jihlava.
C) Liberec.
D) Olomouc.

Datum aktualizace testové úlohy: 14. 12. 2020

8. Které elektrárny vyrábí nejvíce elektrické energie v České republice?
A) Vodní.
B) Větrné.
C) Uhelné.
D) Solární.

Datum aktualizace testové úlohy: 9. 12. 2019

9. Která značka osobních automobilů se vyrábí ve městě Mladá Boleslav?
A) Hyundai.
B) Peugeot.
C) Škoda.
D) Tatra.

Datum aktualizace testové úlohy: 20. 11. 2013

10. Tradiční českou značkou je Becherovka. Ve kterém městě se tento alkoholický nápoj vyrábí?
A) V Plzni.
B) V Praze.
C) V Karlových Varech.
D) V Českých Budějovicích.

Datum aktualizace testové úlohy: 7. 12. 2015

SPRÁVNÉ ŘEŠENÍ: 1B, 2D, 3B, 4A, 5C, 6D, 7D, 8C, 9C, 10C

23. MEZINÁRODNÍ SOUVISLOSTI

1. Jak se jmenuje mezinárodní vojenská organizace, která zajišťuje bezpečnost České republiky?
A) NATO.
B) CEFTA.
C) Evropská unie.
D) Varšavská smlouva.

Datum aktualizace testové úlohy: 11. 12. 2017

2. Česká republika je členem Evropské unie. Které z těchto měst je sídlem hlavních orgánů Evropské unie?
A) Řím.
B) Paříž.
C) Brusel.
D) Londýn.

Datum aktualizace testové úlohy: 8. 12. 2014

3. V roce 2004 vstoupily do Evropské unie státy tzv. Visegrádské skupiny. Které čtyři státy tuto skupinu tvoří?
A) Česko, Polsko, Rakousko, Slovinsko.
B) Česko, Slovensko, Polsko, Německo.
C) Česko, Slovensko, Maďarsko, Polsko.
D) Česko, Slovensko, Maďarsko, Rakousko.

Datum aktualizace testové úlohy: 7. 12. 2015

4. Které město je sídlem Evropského soudu pro lidská práva?
A) Haag.
B) Brusel.
C) Štrasburk.
D) Lucemburk.

Datum aktualizace testové úlohy: 20. 11. 2013

5. V roce 2007 Česko vstoupilo do schengenského prostoru. Do které z těchto zemí může český občan cestovat bez kontroly na hranicích?
A) Do Ruska.
B) Do Německa.
C) Do Velké Británie.
D) Do Spojených států amerických.

Datum aktualizace testové úlohy: 12. 12. 2016

6. Evropskou unii nyní tvoří 27 států. Který stát vystoupil v roce 2020 z Evropské unie?
A) Česko.
B) Řecko.
C) Dánsko.
D) Velká Británie.

Datum aktualizace testové úlohy: 14. 12. 2020

7. V roce 2004 Česká republika vstoupila do Evropské unie. Co může od té doby dělat český občan?
A) Cestovat do celého světa bez víz.
B) Pracovat a podnikat v zemích Evropské unie.
C) Platit českou korunou v zemích Evropské unie.
D) Používat češtinu jako úřední jazyk v sousedních zemích.

Datum aktualizace testové úlohy: 8. 12. 2014

8. Evropská komise je výkonný orgán Evropské unie a řídí její politiku. Kolik zástupců má Česko v Evropské komisi?

A) 1.
B) 21.
C) 81.
D) 200.

Datum aktualizace testové úlohy: 9. 12. 2019

9. Česká republika je členem NATO. Které město je sídlem této organizace?

A) Paříž.
B) Brusel.
C) Ženeva.
D) Štrasburk.

Datum aktualizace testové úlohy: 8. 12. 2014

10. Vlajku Evropské unie tvoří skupina hvězd na modrém poli. Kolik hvězd je na vlajce EU?

A) 6.
B) 12.
C) 27.
D) 44.

Datum aktualizace testové úlohy: 13. 12. 2021

SPRÁVNÉ ŘEŠENÍ: 1A, 2C, 3C, 4C, 5B, 6D, 7B, 8A, 9B, 10B

ZÁKLADNÍ HISTORICKÉ A KULTURNÍ INFORMACE

24. STŘEDOVĚK

1. Kdo podle pověsti vystoupil na horu Říp?
A) Praotec Čech.
B) Přemysl Oráč.
C) Kněžna Libuše.
D) Vladyka Horymír.

Datum aktualizace testové úlohy: 20. 11. 2013

2. Které z těchto českých měst založili husité na začátku 15. století?
A) Brno.
B) Tábor.
C) Ostravu.
D) Ústí nad Labem.

Datum aktualizace testové úlohy: 14. 12. 2020

3. Jan Žižka má jezdeckou sochu na vrchu Vítkově v Praze. Kdo byl Jan Žižka?
A) Český král.
B) Katolický kněz.
C) Husitský bojovník.
D) Renesanční umělec.

Datum aktualizace testové úlohy: 10. 12. 2018

4. Jak se podle pověstí jmenuje kněžna, která předpověděla slávu Prahy?
A) Šárka.
B) Vlasta.
C) Libuše.
D) Ludmila.

Datum aktualizace testové úlohy: 20. 11. 2013

5. Jak se jmenovali bratři, kteří šířili křesťanství na Velké Moravě?
A) Cyril a Metoděj.
B) Jaromír a Oldřich.
C) Václav a Boleslav.
D) Spytihněv a Vratislav.

Datum aktualizace testové úlohy: 20. 11. 2013

6. Jak se jmenoval první český rod knížat a králů, ke kterému patřil i svatý Václav?
A) Jagellonci.
B) Přemyslovci.
C) Habsburkové.
D) Lucemburkové.

Datum aktualizace testové úlohy: 13. 12. 2021

7. Kdo byl mistr Jan Hus?
A) Český král.
B) Český lékař.
C) Český cestovatel.
D) Český reformátor církve.

Datum aktualizace testové úlohy: 20. 11. 2013

8. Ze kterého rodu byl slavný český král a římský císař Karel IV.?
A) Z rodu Jagellonců.
B) Z rodu Habsburků.
C) Z rodu Lucemburků.
D) Z rodu Přemyslovců.

Datum aktualizace testové úlohy: 7. 12. 2015

9. Kdo založil první českou univerzitu?
A) Karel IV.
B) Jiří z Poděbrad.
C) Přemysl Otakar II.
D) Vladislav Jagellonský.

Datum aktualizace testové úlohy: 12. 12. 2016

10. Co bylo cílem husitů?
A) Založit republiku.
B) Reformovat církev.
C) Pomoct Habsburkům.
D) Odstranit Lucemburky.

Datum aktualizace testové úlohy: 7. 12. 2015

SPRÁVNÉ ŘEŠENÍ: 1A, 2B, 3C, 4C, 5A, 6B, 7D, 8C, 9A, 10B

25. NOVOVĚK

1. Na přelomu 16. a 17. století se Praha stala kulturním centrem Evropy. Jak se jmenoval panovník, který tehdy v Čechách vládl?
A) Rudolf II.
B) Václav II.
C) František II.
D) Ferdinand II.

Datum aktualizace testové úlohy: 12. 12. 2016

2. Který rod začal vládnout Českému království v roce 1526 a vládl až do roku 1918?
A) Jagellonci.
B) Přemyslovci.
C) Habsburkové.
D) Lucemburkové.

Datum aktualizace testové úlohy: 8. 12. 2014

3. V roce 1618 se čeští nekatoličtí šlechtici postavili proti císaři. Tato událost začala válku, která se rozšířila téměř po celé Evropě. Jak se tato válka jmenuje?
A) Zimní válka.
B) Třicetiletá válka.
C) Prusko-rakouská válka.
D) Válka o rakouské dědictví.

Datum aktualizace testové úlohy: 9. 12. 2019

4. Ve kterém městě se odehrává pověst o Golemovi, kterého stvořil rabi Löw?
A) V Plzni.
B) V Praze.
C) V Jihlavě.
D) V Ostravě.

Datum aktualizace testové úlohy: 20. 11. 2013

5. V České republice se 28. března slaví Den učitelů a připomíná se narození „učitele národů". Koho Češi považují za „učitele národů"?
A) Jana Amose Komenského.
B) Karla Havlíčka Borovského.
C) Tomáše Garrigua Masaryka.
D) Františka Ladislava Čelakovského.

Datum aktualizace testové úlohy: 13. 12. 2021

6. Jak se jmenovala slavná císařovna, která vládla v českých zemích v 18. století?
A) Marie Terezie.
B) Marie Antoinetta.
C) Kunhuta Uherská.
D) Eliška Přemyslovna.

Datum aktualizace testové úlohy: 8. 12. 2014

7. České země byly od roku 1867 součástí Rakouska-Uherska. Kdy přestalo existovat Rakousko-Uhersko?
A) V roce 1914.
B) V roce 1918.
C) V roce 1938.
D) V roce 1948.

Datum aktualizace testové úlohy: 8. 12. 2014

8. Jak se říká rozvoji české kultury v 19. století?
A) Jaro národů.
B) Normalizace.
C) Národní obrození.
D) Sametová revoluce.

Datum aktualizace testové úlohy: 20. 11. 2013

9. Jak se jmenuje město, u kterého se odehrála v roce 1620 bitva na Bílé hoře?
A) Brno.
B) Praha.
C) Olomouc.
D) Karlovy Vary.

Datum aktualizace testové úlohy: 7. 12. 2015

10. Který panovník zavedl v českých zemích povinnou školní docházku pro děti?
A) Josef II.
B) Rudolf II.
C) Marie Terezie.
D) František Josef I.

Datum aktualizace testové úlohy: 7. 12. 2015

SPRÁVNÉ ŘEŠENÍ: 1A, 2C, 3B, 4B, 5A, 6A, 7B, 8C, 9B, 10C

26. DĚJINY ČESKOSLOVENSKA DO ROKU 1948

1. Co pro Československo znamenala mnichovská dohoda, kterou podepsalo Německo a další tři státy v září 1938?
A) Začátek války.
B) Obsazení Prahy.
C) Ztrátu pohraničí.
D) Ztrátu Slovenska.

Datum aktualizace testové úlohy: 20. 11. 2013

2. Jak se jmenovala jedna z českých obcí, kterou Němci po atentátu na Reinharda Heydricha v roce 1942 zcela zničili?
A) Lidice.
B) Stadice.
C) Hrusice.
D) Věstonice.

Datum aktualizace testové úlohy: 7. 12. 2015

3. Jak se jmenoval československý prezident, který žil za 2. světové války ve Velké Británii?
A) Edvard Beneš.
B) Klement Gottwald.
C) Antonín Zápotocký.
D) Tomáš Garrigue Masaryk.

Datum aktualizace testové úlohy: 20. 11. 2013

4. Které velké armády osvobodily území Československa v roce 1945?
A) Americká a anglická.
B) Americká a sovětská.
C) Americká a kanadská.
D) Americká a francouzská.

Datum aktualizace testové úlohy: 20. 11. 2013

5. Co se stalo 17. listopadu 1939 na českém území?
A) Nacisté zavřeli vysoké školy.
B) Nacisté zcela zničili obec Lidice.
C) Armády zemí Varšavské smlouvy obsadily Československo.
D) Americká a sovětská armáda osvobodily území Československa.

Datum aktualizace testové úlohy: 9. 12. 2019

6. Kdo se stal prvním československým prezidentem v roce 1918?
A) T. G. Masaryk.
B) Edvard Beneš.
C) Karel Kramář.
D) Alois Rašín.

Datum aktualizace testové úlohy: 20. 11. 2013

7. Jak se jmenoval zastupující říšský protektor, na kterého spáchali Gabčík a Kubiš v roce 1942 v Praze atentát?
A) K. H. Frank.
B) Joseph Goebbels.
C) Hermann Göring.
D) Reinhard Heydrich.

Datum aktualizace testové úlohy: 8. 12. 2014

8. Který den si Česká republika připomíná konec druhé světové války – Den vítězství?
A) 6. července.
B) 8. května.
C) 28. října.
D) 28. září.

Datum aktualizace testové úlohy: 8. 12. 2014

9. Která historická událost předcházela vzniku Československa v roce 1918?
A) Sametová revoluce.
B) První světová válka.
C) Druhá světová válka.
D) Světová hospodářská krize.

Datum aktualizace testové úlohy: 9. 12. 2019

10. Kdy vznikl samostatný československý stát?
A) 29. září 1938.
B) 1. ledna 1993.
C) 28. října 1918.
D) 8. května 1945.

Datum aktualizace testové úlohy: 20. 11. 2013

SPRÁVNÉ ŘEŠENÍ: 1C, 2A, 3A, 4B, 5A, 6A, 7D, 8B, 9B, 10C

27. DĚJINY ČESKOSLOVENSKA OD ROKU 1948 DO ROKU 1989

1. Kdo získal v únoru 1948 vládu nad Československem?

A) Fašisté.
B) Nacisté.
C) Socialisté.
D) Komunisté.

Datum aktualizace testové úlohy: 20. 11. 2013

2. Jak se jmenoval student, který se upálil v lednu 1969 v Praze na Václavském náměstí?

A) Jan Palach.
B) Jan Opletal.
C) Martin Šmíd.
D) Václav Sedláček.

Datum aktualizace testové úlohy: 12. 12. 2016

3. Jak dlouho trvala totalitní vláda Komunistické strany Československa?

A) Přibližně 10 let.
B) Přibližně 20 let.
C) Přibližně 30 let.
D) Přibližně 40 let.

Datum aktualizace testové úlohy: 12. 12. 2016

4. Jak se jmenoval dokument, kterým někteří občané v 70. letech protestovali proti komunistickému režimu?

A) Poučení z krizového vývoje.
B) Několik vět.
C) 2 000 slov.
D) Charta 77.

Datum aktualizace testové úlohy: 20. 11. 2013

5. Která významná událost české historie se stala 21. srpna 1968?

A) Začala okupace Československa vojsky Varšavské smlouvy.
B) Z Československa se stala federativní republika.
C) Na protest proti okupaci se upálil Jan Palach.
D) Vznikl samostatný český a slovenský stát.

Datum aktualizace testové úlohy: 14. 12. 2020

6. Kdy začala v Československu sametová revoluce?

A) 8. května 1945.
B) 25. února 1948.
C) 17. listopadu 1939.
D) 17. listopadu 1989.

Datum aktualizace testové úlohy: 20. 11. 2013

7. Rok 1989 byl rokem velkých společenských změn. Václav Havel byl ještě v prvních měsících roku 1989 z politických důvodů ve vězení, ale na konci roku 1989 byl zvolen do významné politické funkce. Která funkce to byla?
A) Předseda vlády.
B) Prezident republiky.
C) Ministr zahraničních věcí.
D) Předseda Národního shromáždění.

Datum aktualizace testové úlohy: 13. 12. 2021

8. Jaký program měla protikomunistická občanská iniciativa Charta 77?
A) Ozbrojený boj.
B) Uměleckou tvorbu.
C) Ochranu lidských práv.
D) Vydávání české literatury v zahraničí.

Datum aktualizace testové úlohy: 8. 12. 2014

9. Pražské jaro je období politického a kulturního uvolnění během vlády Komunistické strany Československa. Ve kterém roce proběhlo?
A) 1938.
B) 1948.
C) 1958.
D) 1968.

Datum aktualizace testové úlohy: 10. 12. 2018

10. Jak se jmenovala česká politička odsouzená v roce 1950 v politickém procesu k trestu smrti?
A) Marie Majerová.
B) Zdena Mašínová.
C) Milada Horáková.
D) Marta Gottwaldová.

Datum aktualizace testové úlohy: 11. 12. 2017

SPRÁVNÉ ŘEŠENÍ: 1D, 2A, 3D, 4D, 5A, 6D, 7B, 8C, 9D, 10C

28. DĚJINY ČESKA OD ROKU 1989

1. Kdy vznikla samostatná Česká republika?
A) 1. ledna 1993.
B) 28. října 1918.
C) 8. května 1945.
D) 17. listopadu 1989.

Datum aktualizace testové úlohy: 11. 12. 2017

2. Česká republika je od roku 1999 členem NATO. K čemu tato organizace slouží?
A) K vědecké spolupráci.
B) K vojenské spolupráci.
C) K rozvojové spolupráci.
D) K ekonomické spolupráci.

Datum aktualizace testové úlohy: 9. 12. 2019

3. Kdy Česká republika vstoupila do Evropské unie?
A) V roce 1989.
B) V roce 1993.
C) V roce 1999.
D) V roce 2004.

Datum aktualizace testové úlohy: 7. 12. 2015

4. Které dva státy vznikly po rozpadu Československa v roce 1993?
A) Čechy a Morava.
B) Česká republika a Slovenská republika.
C) Protektorát Čechy a Morava a Slovenská republika.
D) Česká socialistická republika a Slovenská socialistická republika.

Datum aktualizace testové úlohy: 10. 12. 2018

5. Kdy se v České republice slaví Den boje za svobodu a demokracii?
A) 28. října.
B) 8. května.
C) 6. července.
D) 17. listopadu.

Datum aktualizace testové úlohy: 20. 11. 2013

6. Kterou z těchto funkcí vykonával Václav Havel?
A) Funkci předsedy vlády.
B) Funkci předsedy Senátu.
C) Funkci prezidenta republiky.
D) Funkci předsedy Poslanecké sněmovny.

Datum aktualizace testové úlohy: 8. 12. 2014

7. Který den se slaví státní svátek Den obnovy samostatného českého státu?
A) 28. září.
B) 1. ledna.
C) 28. října.
D) 17. listopadu.

Datum aktualizace testové úlohy: 7. 12. 2015

8. Kdo se stal českým prezidentem po Václavu Havlovi v roce 2003?
A) Jan Švejnar.
B) Václav Klaus.
C) Miloš Zeman.
D) Vladimír Špidla.

Datum aktualizace testové úlohy: 20. 11. 2013

9. Kdo se stal českým prezidentem po Václavu Klausovi v roce 2013?
A) Jan Fischer.
B) Miloš Zeman.
C) Přemysl Sobotka.
D) Karel Schwarzenberg.

Datum aktualizace testové úlohy: 20. 11. 2013

10. Kdy odešli z území Československa poslední sovětští vojáci, jejichž armáda obsadila Československo v roce 1968?
A) V roce 1989.
B) V roce 1991.
C) V roce 1993.
D) V roce 2004.

Datum aktualizace testové úlohy: 13. 12. 2021

SPRÁVNÉ ŘEŠENÍ: 1A, 2B, 3D, 4B, 5D, 6C, 7B, 8B, 9B, 10B

29. VÝZNAMNÉ OSOBNOSTI OD 19. STOLETÍ DO SOUČASNOSTI

1. Které z těchto hudebních děl složil Antonín Dvořák?
A) Má vlast.
B) Z Nového světa.
C) Prodaná nevěsta.
D) Česká mše vánoční.

Datum aktualizace testové úlohy: 10. 12. 2018

2. Jak se jmenuje hlavní postava nejznámějšího románu Jaroslava Haška?
A) Markéta Lazarová.
B) Josef Švejk.
C) Babička.
D) Josef K.

Datum aktualizace testové úlohy: 20. 11. 2013

3. Který český spisovatel získal Nobelovu cenu za literaturu?
A) Franz Kafka.
B) Jaroslav Hašek.
C) Jaroslav Seifert.
D) Bohumil Hrabal.

Datum aktualizace testové úlohy: 20. 11. 2013

4. Který slavný český režisér žil v USA a dostal dvě filmové ceny Oscar?
A) Jan Svěrák.
B) Jiří Menzel.
C) Jan Hřebejk.
D) Miloš Forman.

Datum aktualizace testové úlohy: 14. 12. 2020

5. V roce 1959 dostal Jaroslav Heyrovský jako první Čech Nobelovu cenu. Ve kterém oboru ji získal?
A) V chemii.
B) V literatuře.
C) V medicíně.
D) V ekonomii.

Datum aktualizace testové úlohy: 20. 11. 2013

6. Které slovo jako první na světě použil český spisovatel Karel Čapek ve svém dramatu R.U.R.?
A) Supernova.
B) Astronaut.
C) Skafandr.
D) Robot.

Datum aktualizace testové úlohy: 13. 12. 2021

7. Jak se jmenoval český podnikatel a zakladatel významné strojírenské firmy v Plzni?
A) Emil Škoda.
B) Tomáš Baťa.
C) Emil Kolben.
D) Václav Laurin.

Datum aktualizace testové úlohy: 20. 11. 2013

8. Co vynalezl český chemik Otto Wichterle?
A) Benzin.
B) Lék penicilin.
C) Plastickou trhavinu.
D) Měkké kontaktní čočky.

Datum aktualizace testové úlohy: 7. 12. 2015

9. Jak se jmenuje literární dílo, které napsal Karel Hynek Mácha?
A) Máj.
B) Babička.
C) F. L. Věk.
D) Povídky malostranské.

Datum aktualizace testové úlohy: 20. 11. 2013

10. Ve kterém sportu se proslavil Jaromír Jágr?
A) V tenisu.
B) Ve fotbalu.
C) V cyklistice.
D) V ledním hokeji.

Datum aktualizace testové úlohy: 7. 12. 2015

SPRÁVNÉ ŘEŠENÍ: 1B, 2B, 3C, 4D, 5A, 6D, 7A, 8D, 9A, 10D

30. UMĚNÍ OD STŘEDOVĚKU DO SOUČASNOSTI

***1.**

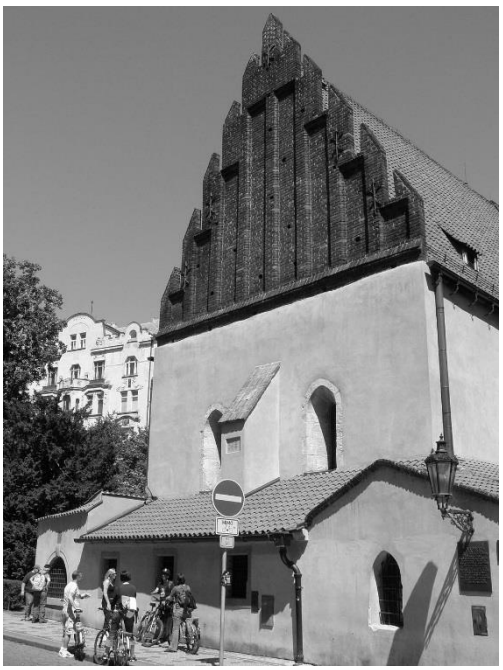

Která významná pražská židovská památka je na obrázku?*

A) Anežský klášter.
B) Staronová synagoga.
C) Staroměstská radnice.
D) Kostel svatého Tomáše.

Datum aktualizace testové úlohy: 20. 11. 2013

2. Na kterém obrázku jsou Pražský hrad s gotickým Chrámem svatého Víta – symboly české státnosti?

A)

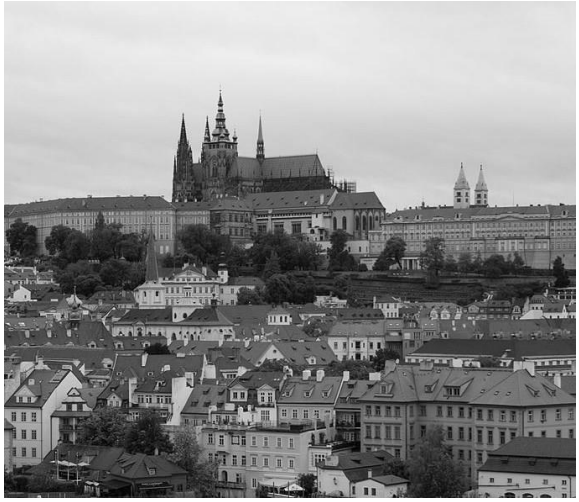

B)

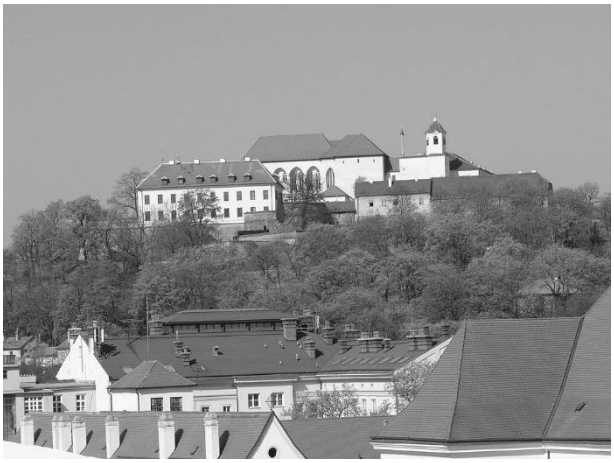

C)

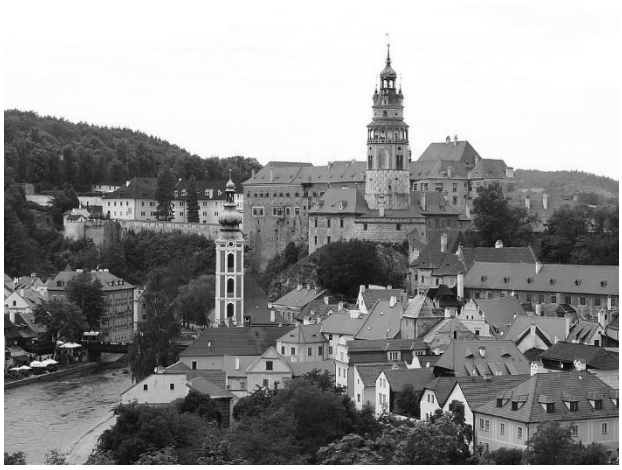

D)

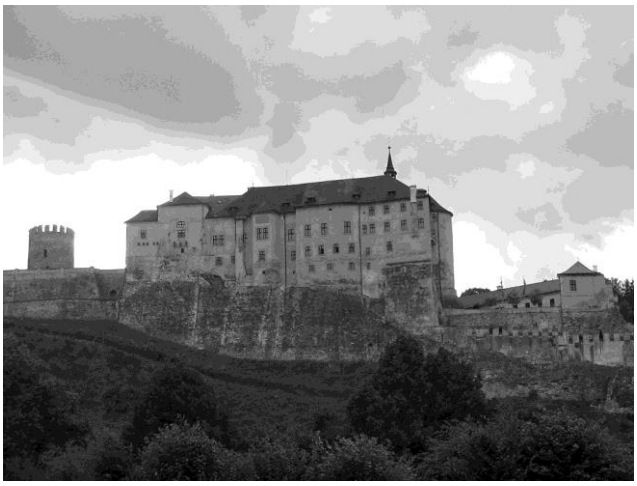

Datum aktualizace testové úlohy: 20. 11. 2013

3. Na kterém obrázku je Národní divadlo v Praze?

A)

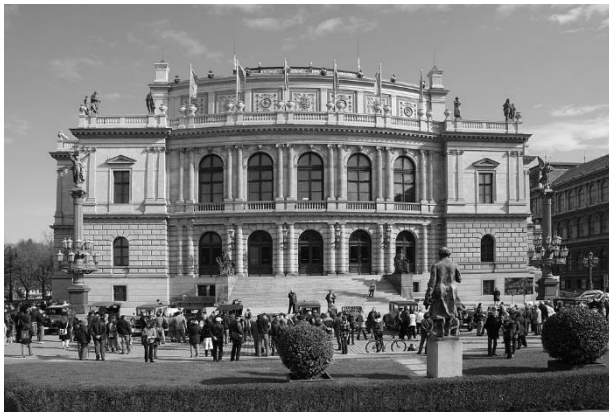

B)

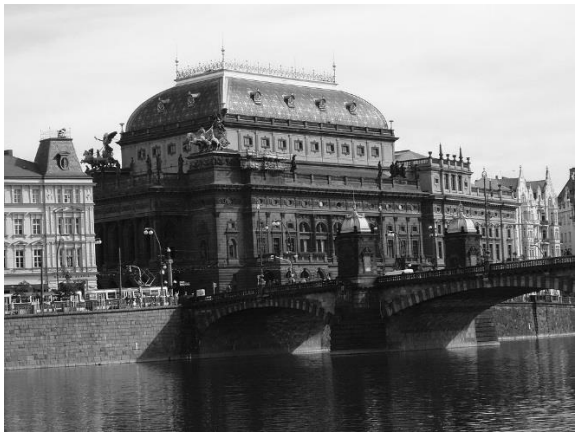

C)

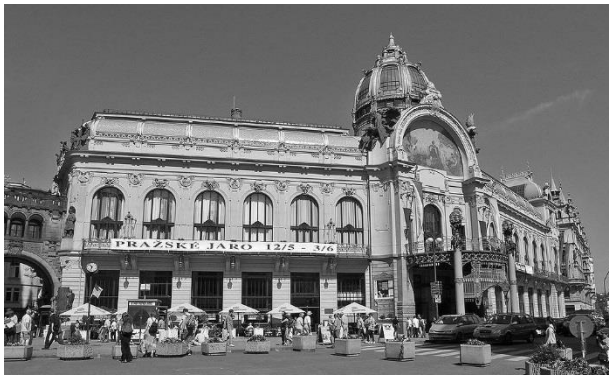

D)

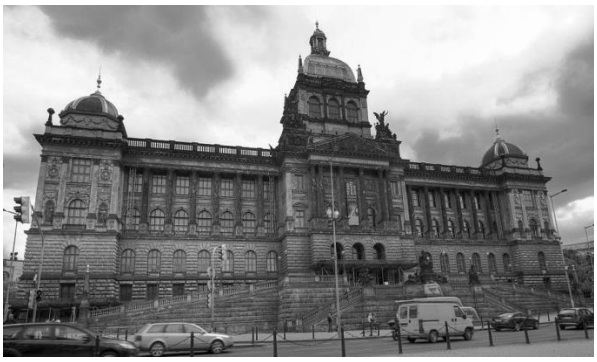

Datum aktualizace testové úlohy: 20. 11. 2013

4. Na kterém obrázku je hrad Karlštejn, který založil Karel IV.?

A)

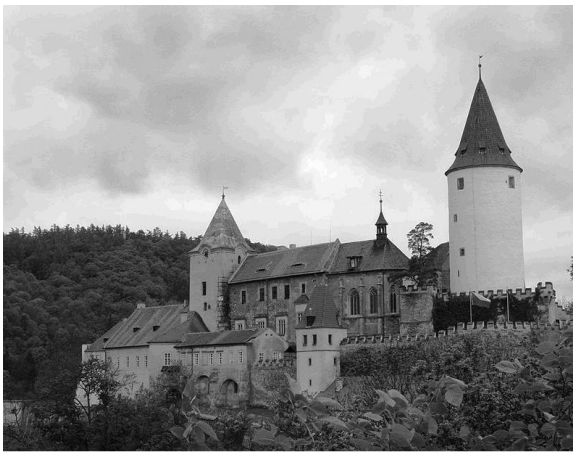

B)

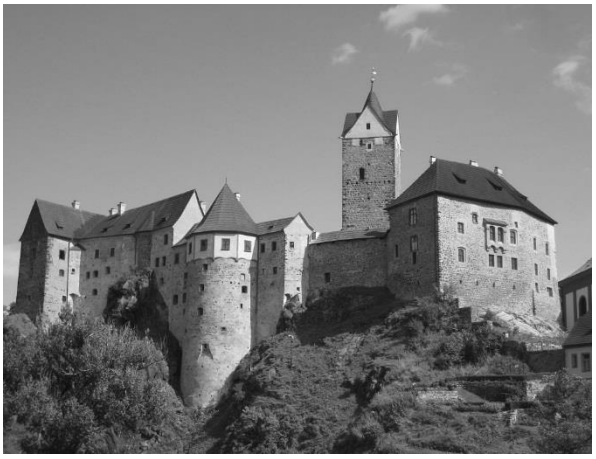

C)

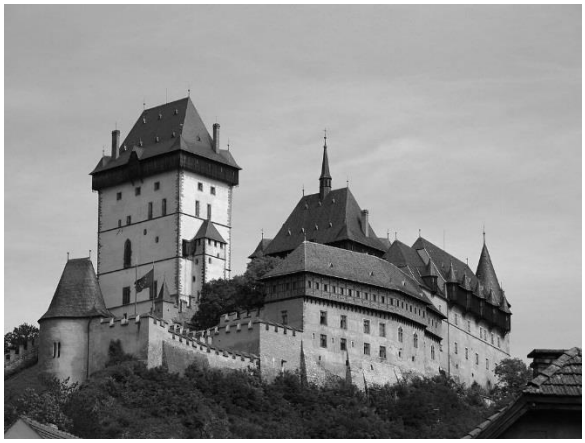

D)

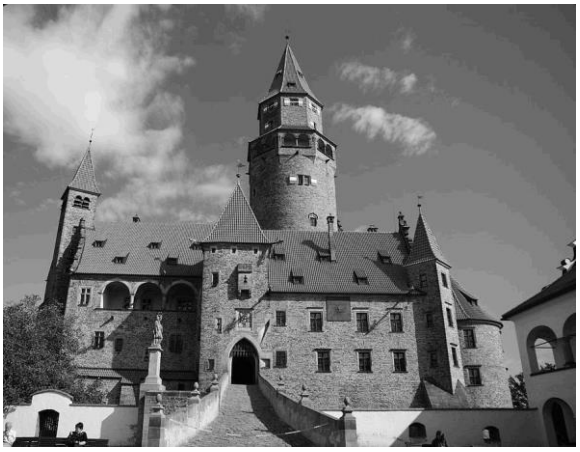

Datum aktualizace testové úlohy: 20. 11. 2013

5. Na kterém obrázku je Petřínská rozhledna v Praze?

A)

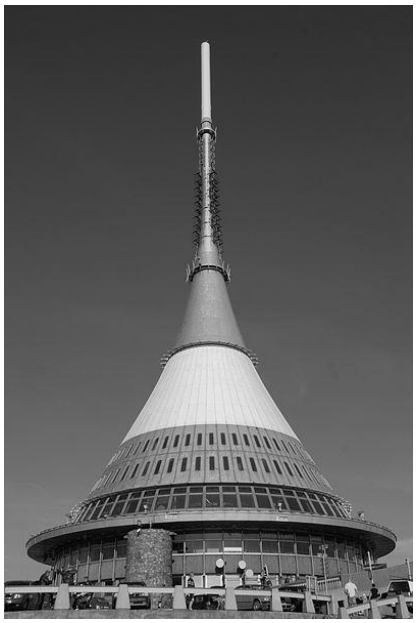

B)

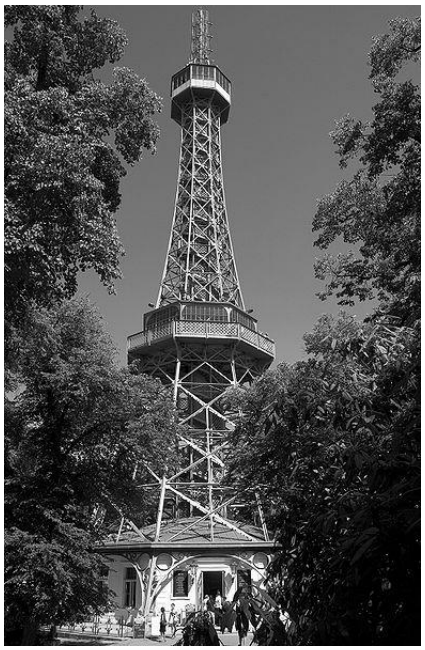

C)

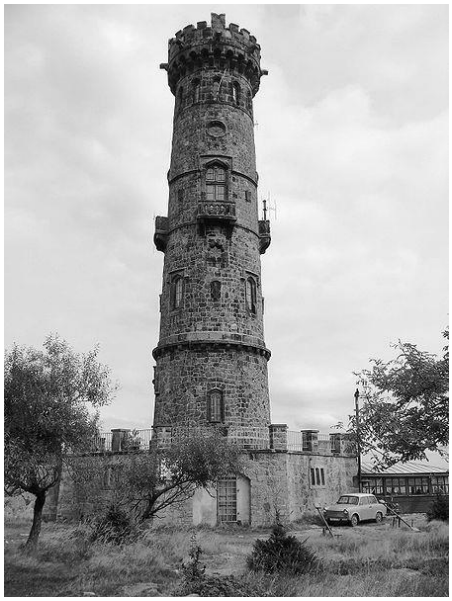

D)

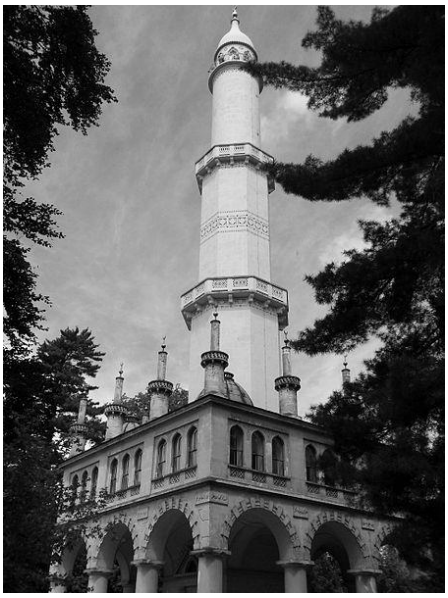

Datum aktualizace testové úlohy: 7. 12. 2015

***6.**

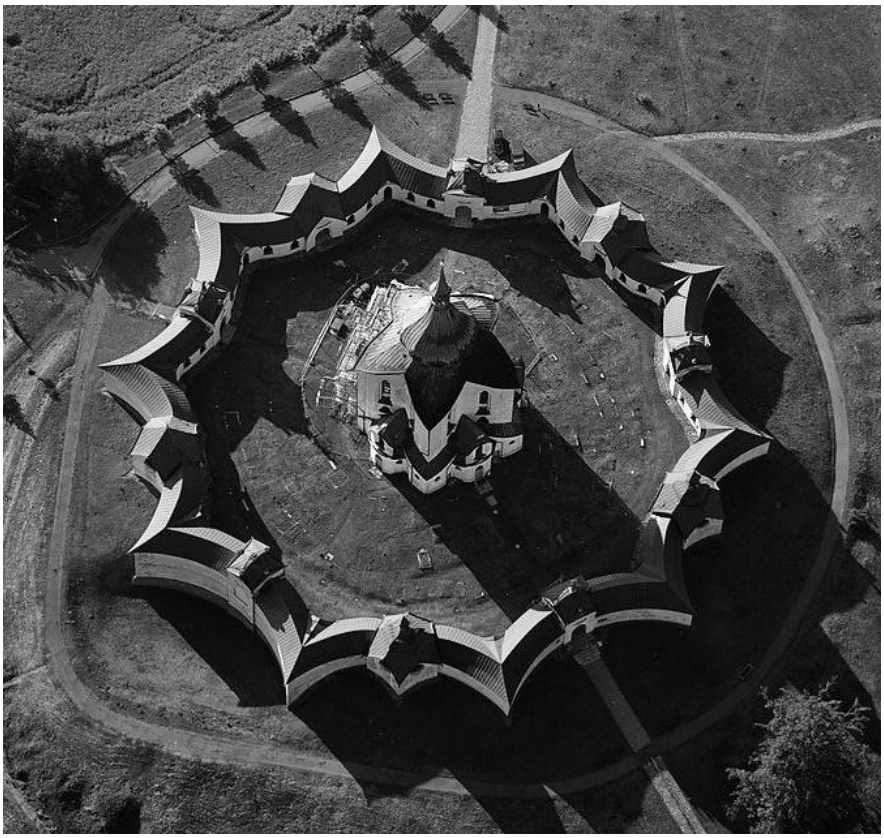

Na obrázku je česká památka zapsaná v UNESCO. Jak se tato památka jmenuje?*

A) Zámek Litomyšl.
B) Zámek Český Krumlov.
C) Chrám sv. Barbory v Kutné Hoře.
D) Kostel sv. Jana Nepomuckého na Zelené hoře.

Datum aktualizace testové úlohy: 13. 12. 2021

***7.**

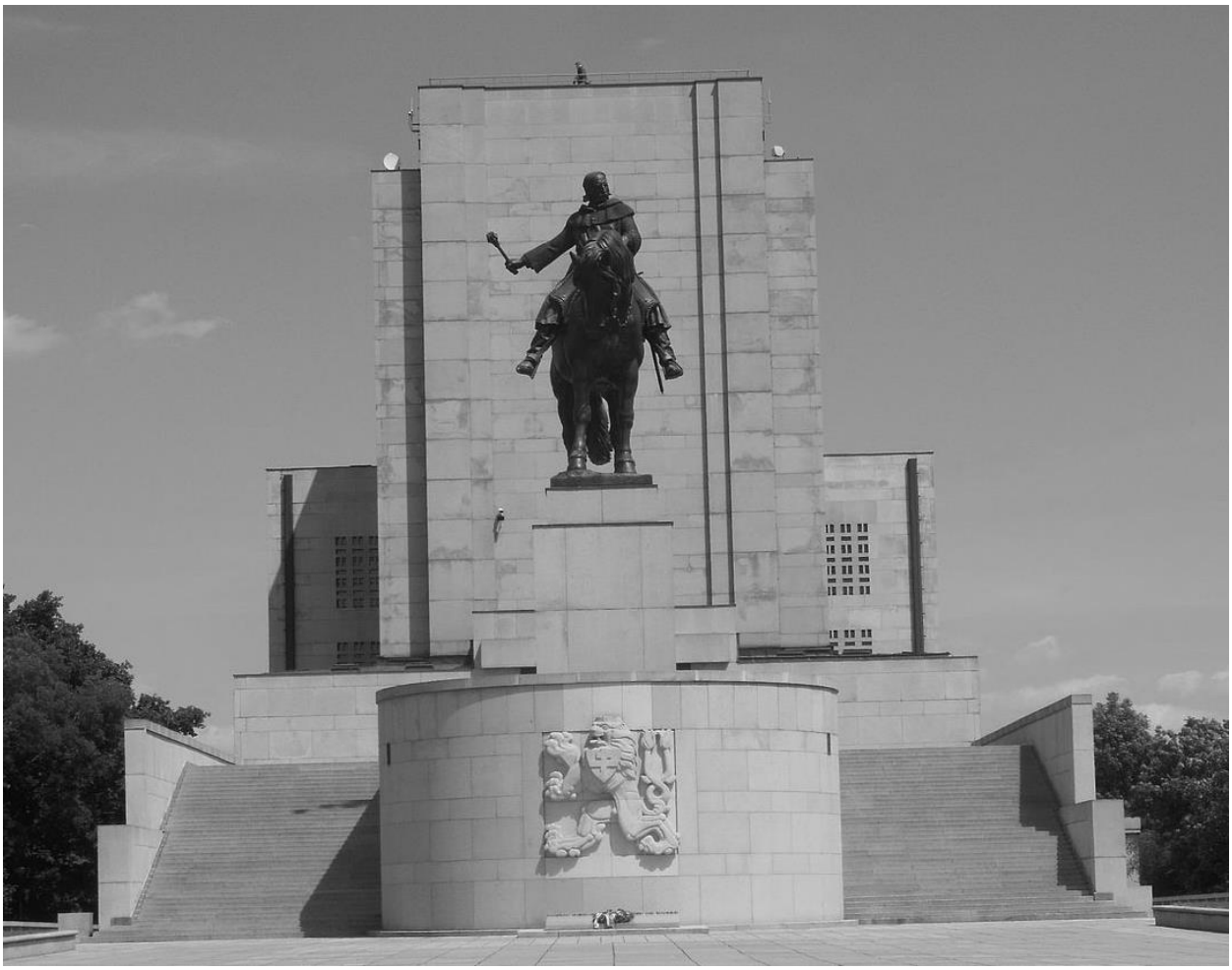

Koho představuje tato socha na pražském Vítkově?*

A) Jana Žižku.
B) Miroslava Tyrše.
C) Jiřího z Poděbrad.
D) Tomáše Garrigua Masaryka.

Datum aktualizace testové úlohy: 12. 12. 2016

***8.**

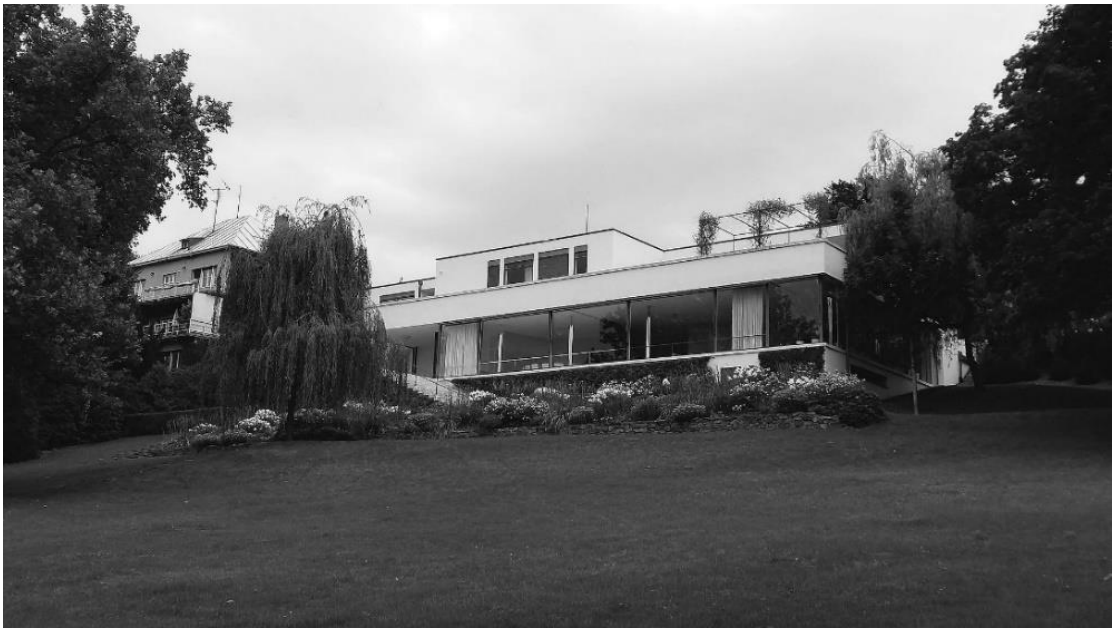

Vila Tugendhat (na obrázku) je na seznamu světového a kulturního dědictví UNESCO. Kde se nachází?*

A) V Olomouci.
B) V Liberci.
C) V Praze.
D) V Brně.

Datum aktualizace testové úlohy: 14. 12. 2020

9. Orloj jsou středověké hodiny na věži. Na kterém obrázku je Pražský orloj?

A)

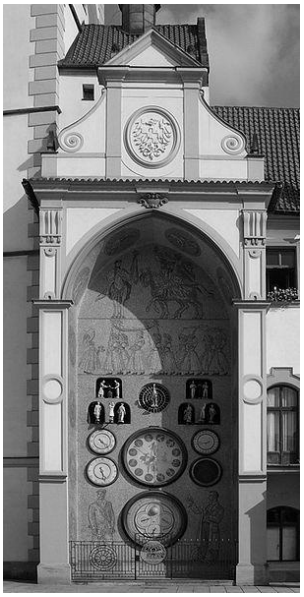

B)

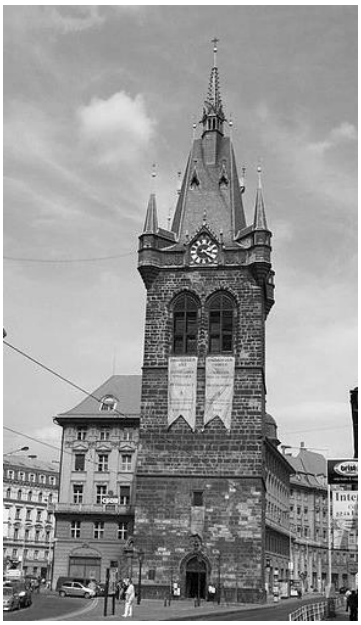

C)

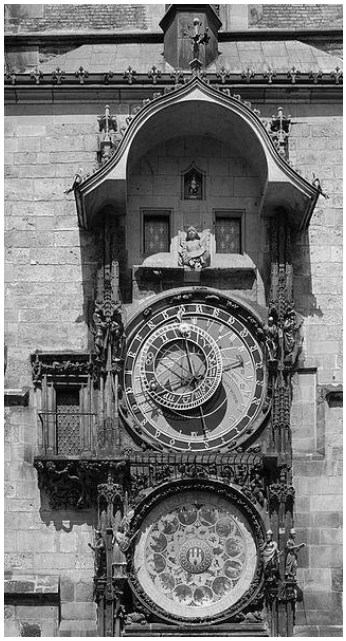

D)

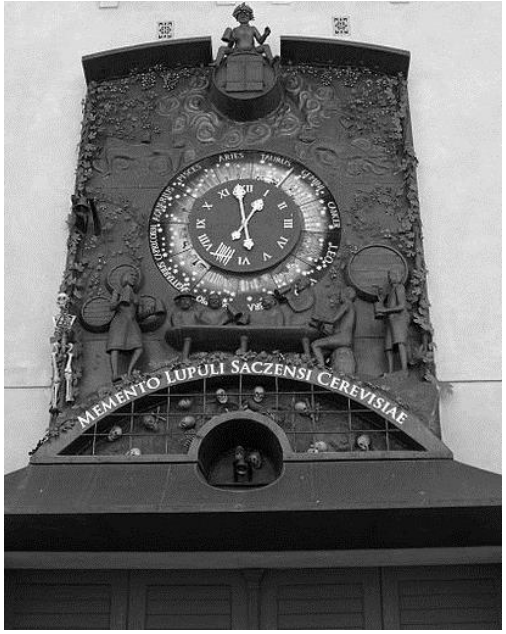

Datum aktualizace testové úlohy: 7. 12. 2015

***10.**

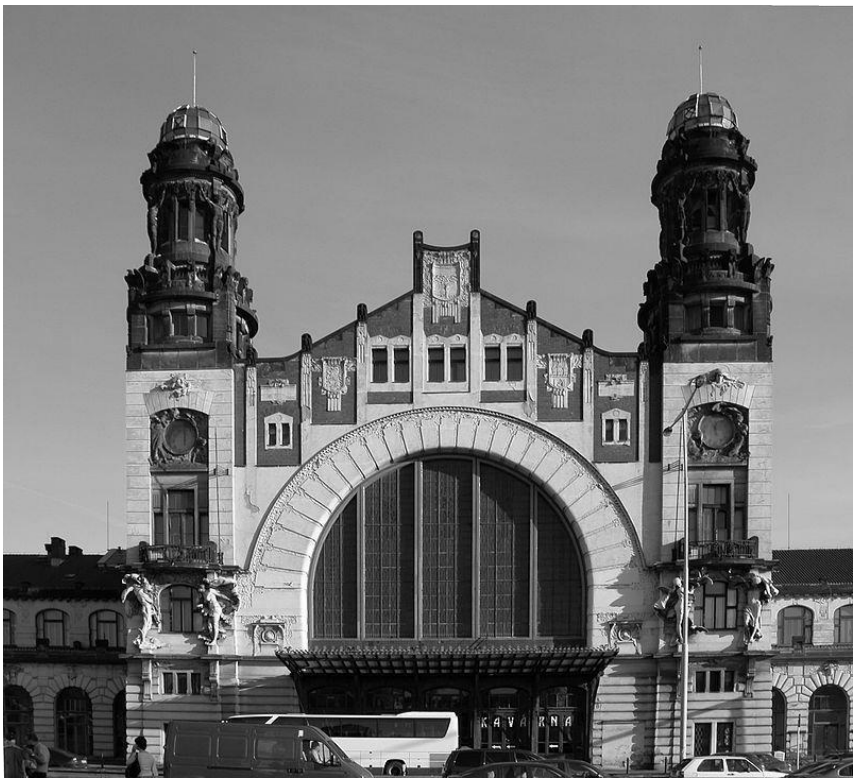

Na obrázku je známá pražská budova ve stylu secese. K čemu slouží tato budova?*

A) Je to banka.
B) Je to letiště.
C) Je to nádraží.
D) Je to parlament.

Datum aktualizace testové úlohy: 10. 12. 2018

SPRÁVNÉ ŘEŠENÍ: 1B, 2A, 3B, 4C, 5B, 6D, 7A, 8D, 9C, 10C

CITACE OBRAZOVÉHO MATERIÁLU

5. POLITICKÝ SYSTÉM

Testová úloha 1, alternativa A
[online]. [cit. 2015-10-14]. Dostupný pod licencí Public domain na WWW: <http://commons.wikimedia.org/wiki/File:Small_coat_of_arms_of_the_Czech_Republic.svg>

Testová úloha 1, alternativa B
[online]. [cit. 2015-10-14]. Dostupný pod licencí Public domain na WWW: <https://commons.wikimedia.org/wiki/File:Flag_of_the_president_of_the_Czech_Republic.svg?uselang=cs>

Testová úloha 1, alternativa C
[online]. [cit. 2015-10-14]. Dostupný pod licencí Public domain na WWW: <https://commons.wikimedia.org/wiki/File:Flag_of_the_Czech_Republic.svg?uselang=cs>

Testová úloha 1, alternativa D
[online]. [cit. 2015-10-14]. Dostupný pod licencí Public domain na WWW: <http://commons.wikimedia.org/wiki/File:Coat_of_arms_of_the_Czech_Republic.svg>

Testová úloha 10
[online]. [cit. 2013-09-27]. Dostupný pod licencí Public domain na WWW: <http://commons.wikimedia.org/wiki/File:Small_coat_of_arms_of_the_Czech_Republic.svg>

12. MĚNA A BANKOVNÍ SOUSTAVA

Testová úloha 2
Peníze, koruna, mince [online]. [cit. 2018-12-10]. Dostupný pod licencí Creative Commons na WWW: <https://pixabay.com/cs/pen%C3%ADze-koruna-mince-bankovky-%C4%8Desky-215006/>

18. PŘÍRODA A KRAJINA

Testová úloha 6
SKÁLA, B. [online]. [cit. 2019-12-09]. Dostupný pod licencí Creative Commons na WWW: <https://commons.wikimedia.org/wiki/File:Ctin%C4%9Bves-a-%C5%98%C3%ADp2017.jpg>

19. REGIONY A MÍSTA

Testová úloha 3
ONDRANESS [online]. [cit. 2019-12-09]. Dostupný pod licencí Creative Commons na WWW: <https://commons.wikimedia.org/wiki/File:Sloup_Nejsv%C4%9Bt%C4%9Bj%C5%A1%C3%AD_Trojice,_Olomouc.jpg>

30. UMĚNÍ OD STŘEDOVĚKU DO SOUČASNOSTI

Testová úloha 1
BARÁNEK, D. [online]. [cit. 2013-08-16]. Dostupný pod licencí Creative Commons na WWW: <http://commons.wikimedia.org/wiki/File:Praha,_Josefov,_Staronov%C3%A1_synagoga_01.jpg>

Testová úloha 2, alternativa A
GROH, J. [online]. [cit. 2013-09-06]. Dostupný pod licencí Creative Commons na WWW: <http://commons.wikimedia.org/wiki/File:Povodn%C4%9B_v_Praze,_33.jpg>

Testová úloha 2, alternativa B
ADÁMEK, P. [online]. [cit. 2013-09-06]. Dostupný pod licencí Public domain na WWW: <http://commons.wikimedia.org/wiki/File:Brno-%C5%A0pilberk_2.jpg>

Testová úloha 2, alternativa C
H2K4. [online]. [cit. 2013-08-23]. Dostupný pod licencí Creative Commons na WWW: <http://commons.wikimedia.org/wiki/File:%C4%8Cesk%C3%BD_Krumlov,_z%C3%A1mek_%C4%8Cesk%C3%BD_Krumlov.JPG>

Testová úloha 2, alternativa D
DUDÍK, J. [online]. [cit. 2013-09-06]. Dostupný pod licencí Creative Commons na WWW: <http://commons.wikimedia.org/wiki/File:%C4%8Cesk%C3%BD_%C5%A0ternberk,_z%C3%A1mek_01.jpg>

Testová úloha 3, alternativa A
ACONCAGUA. [online]. [cit. 2013-08-16]. Dostupný pod licencí Creative Commons na WWW: <http://commons.wikimedia.org/wiki/File:Rudolfinum_Prague.jpg>

Testová úloha 3, alternativa B
ZÖRNER, P. E. [online]. [cit. 2013-08-23]. Dostupný pod licencí Creative Commons na WWW: <http://commons.wikimedia.org/wiki/File:Praha_2005-09-20_n%C3%A1rodn%C3%AD_divadlo.jpg>

Testová úloha 3, alternativa C
SCHAEFER, H. P. [online]. [cit. 2013-08-23]. Dostupný pod licencí Creative Commons na WWW: <http://commons.wikimedia.org/wiki/File:Prag_obecni_d%C3%BBm_gemeindehaus.jpg>

Testová úloha 3, alternativa D
BAYARCAL, C. [online]. [cit. 2013-08-16]. Dostupný pod licencí Creative Commons na WWW: <http://commons.wikimedia.org/wiki/File:Czech_National_Museum.jpg>

Testová úloha 4, alternativa A
LEHOTSKY. [online]. [cit. 2013-08-16]. Dostupný pod licencí Creative Commons na WWW: <http://commons.wikimedia.org/wiki/File:Hrad_K%C5%99ivokl%C3%A1t_(K%C5%99ivokl%C3%A1t).JPG>

Testová úloha 4, alternativa B
PAKOS. [online]. [cit. 2013-08-16]. Dostupný pod licencí Creative Commons na WWW: <http://commons.wikimedia.org/wiki/File:Loket0809.JPG>

Testová úloha 4, alternativa C
RITTER, M. [online]. [cit. 2013-08-16]. Dostupný pod licencí Creative Commons na WWW: <http://commons.wikimedia.org/wiki/File:Hrad_Karl%C5%A1tejn_06.jpg>

Testová úloha 4, alternativa D
BJALEK, M. [online]. [cit. 2013-08-16]. Dostupný pod licencí Creative Commons na WWW: <http://commons.wikimedia.org/wiki/File:Hrad_Bouzov_(Bouzov),_Bouzov.JPG>

Testová úloha 5, alternativa A
MEJSNAR, O. [online]. [cit. 2015-04-22]. Dostupný pod licencí Creative Commons na WWW: <http://commons.wikimedia.org/wiki/File:Jested_002.JPG>

Testová úloha 5, alternativa B
RODGE500. [online]. [cit. 2015-04-22]. Dostupný pod licencí Creative Commons na WWW: <http://commons.wikimedia.org/wiki/File:PetrinObservationTower.jpg>

Testová úloha 5, alternativa C
EULENJAEGER. [online]. [cit. 2015-04-22]. Dostupný pod licencí Public Domain na WWW: <http://commons.wikimedia.org/wiki/File:Hoher_Schneeberg_CZ_Turm.jpg>

Testová úloha 5, alternativa D
HAROLD. [online]. [cit. 2015-04-22]. Dostupný pod licencí Creative Commons na WWW: <http://commons.wikimedia.org/wiki/File:Lednice,_minaret_(02).jpg?uselang=cs>

Testová úloha 6
WOLKENKRATZER [online]. [cit. 2021-12-13]. Dostupný pod licencí Creative Commons na WWW: <https://commons.wikimedia.org/wiki/File:KLG_4953_CZ_-_%C5%BD%C4%8F%C3%A1r_nad_S%C3%A1zavou,_Wallfahrtskirche_Zelen%C3%A1_Hora.jpg>

Testová úloha 7
PatrikPaprika. [online]. [cit. 2016-04-12]. Dostupný pod licencí Creative Commons na WWW: <https://commons.wikimedia.org/wiki/File:N%C3%A1rodn%C3%AD_pam%C3%A1tn%C3%ADk_na_V%C3%ADtkov%C4%9B_(05).jpg>

Testová úloha 8
Justraveling.com [online]. [cit. 2020-12-14]. Dostupný pod licencí Creative Commons na WWW:
<https://commons.wikimedia.org/wiki/Category:Villa_Tugendhat#/media/File:Tugendhat_Villa_in_Brno.jpg>

Testová úloha 9, alternativa A
DILIGENT. [online]. [cit. 2015-04-22]. Dostupný pod licencí Creative Commons na WWW:
<http://commons.wikimedia.org/wiki/File:Olomoucky_Orloj.jpg?uselang=cs>

Testová úloha 9, alternativa B
AKTRON. [online]. [cit. 2015-04-22]. Dostupný pod licencí Creative Commons na WWW:
<http://commons.wikimedia.org/wiki/File:Praha,_Jind%C5%99i%C5%A1sk%C3%A1,_v%C4%9B%C5%BE.jpg>

Testová úloha 9, alternativa C
GROUTAS, G. [online]. [cit. 2015-04-22]. Dostupný pod licencí Creative Commons na WWW:
<http://commons.wikimedia.org/wiki/File:Prazsky_orloj_celkovy_pohled.jpg?uselang=cs>

Testová úloha 9, alternativa D
ŠJů. [online]. [cit. 2015-04-22]. Dostupný pod licencí Creative Commons na WWW:
<http://commons.wikimedia.org/wiki/File:%C5%BDatec,_Chmelov%C3%BD_orloj.jpg?uselang=cs>

Testová úloha 10
PADDY [online]. [cit. 2018-12-10]. Dostupný pod licencí Creative Commons na WWW:
<https://commons.wikimedia.org/wiki/File:Praha_2005-09-19_Main_Station-00.jpg>