Constable GD in CAPFs SSF Rifleman GD in Assam Rifles and Sepoy in NCB Examination 2022

Roll Number	3011060544
Candidate Name	PRINCE KUMAR
Venue Name	iON Digital Zone Ganga Nagar Meerut
Exam Date	01/02/2023
Exam Time	2:30 PM - 3:30 PM
Subject	Constable GD Examination 2022

Section : **Part-A-General Intelligence and Reasoning**

Q.1 एक निश्चित कूट भाषा में, FATHER को 'IFWMHW' लिखा जाता है, और SISTER को 'VNVYHW' लिखा जाता है। उसी कूट भाषा में 'UNCLE' को किस प्रकार लिखा जाएगा?

Ans
✗ 1. XSHQI
✗ 2. XTGRH
✗ 3. XSGQH
✓ 4. XSFQH

Question ID : **26433067989**
Status : **Not Answered**
Chosen Option : **--**

Q.2 एक ही परिवार के छः सदस्य विराज, दीपू, नूर, प्रिंस, सुमन और तारन एक वृत्ताकार मेज के परित: मेज के केंद्र की ओर मुख करके बैठे हैं। विराज, नूर के दाईं ओर ठीक बगल में बैठा है। प्रिंस, विराज और दीपू दोनों के ठीक बगल में बैठा है। सुमन, विराज के दाईं ओर तीसरे स्थान पर बैठी है। नूर, प्रिंस के बाईं ओर दूसरे स्थान पर बैठी है। इनमें से कौन दीपू और विराज के ठीक बगल में बैठा/बैठी है?

Ans
✗ 1. नूर
✓ 2. प्रिंस
✗ 3. सुमन
✗ 4. तारन

Question ID : **26433068866**
Status : **Answered**
Chosen Option : **4**

Q.3 एक निश्चित कूट भाषा में,
'A + B' का अर्थ है कि 'A, B की बहन है',
'A – B' का अर्थ है कि 'A, B का पिता है' और
'A x B' का अर्थ है कि 'A, B का भाई है'.
यदि Q + R – P x N – S है, तो R का S से क्या संबंध है?

Ans
✗ 1. ताऊ/चाचा
✓ 2. दादा
✗ 3. पिता
✗ 4. भाई

Question ID : **26433070370**
Status : **Answered**
Chosen Option : **3**

Q.4

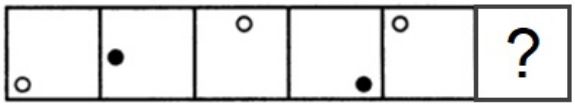

दिए गए विकल्पों में से उस आकृति का चयन करें जो निम्नलिखित श्रृंखला में प्रश्नवाचक चिह्न (?) का स्थान ले सकती है।

Ans

✔ 1. 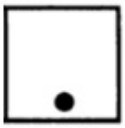

✘ 2. 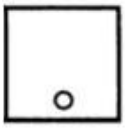

✘ 3. 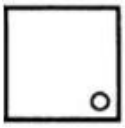

✘ 4. 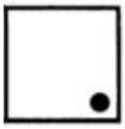

Question ID : **26433080503**
Status : **Answered**
Chosen Option : **4**

Q.5 छः विद्यार्थी एक वृत्ताकार मेज के परितः मेज के केंद्र की ओर मुख करके बैठे हैं। ब्रियाना, मार्क के दाईं ओर दूसरे स्थान पर बैठी है। फेलिक्स, मार्क के बाईं ओर दूसरे स्थान पर बैठा है। ऐन, ब्रियाना और फेलिक्स के ठीक बगल में है। जेम्स, ब्रियाना के बाईं ओर तीसरे स्थान पर बैठा है। आफरीन, जेम्स के दाईं ओर दूसरे स्थान पर बैठी है। आफरीन और ऐन के बीच में कौन बैठा है?

Ans

✔ 1. ब्रियाना

✘ 2. जेम्स

✘ 3. मार्क

✘ 4. फेलिक्स

Question ID : **26433081782**
Status : **Not Answered**
Chosen Option : **--**

Q.6

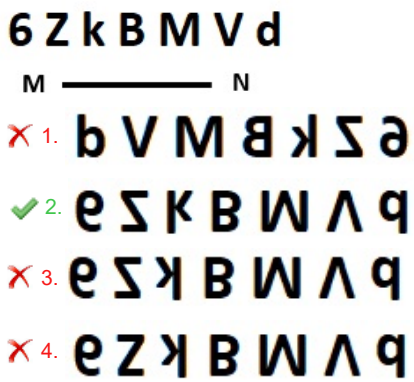

दर्पण को नीचे दिए गए चित्र के अनुसार MN पर रखे जाने पर दी गई आकृति का दर्पण में निर्मित सही प्रतिबिंब चयनित कीजिए।

Ans

✗ 1.

✓ 2.

✗ 3.

✗ 4.

Question ID : **26433080798**
Status : **Answered**
Chosen Option : **1**

Q.7 इस प्रश्न में तीन कथन दिए गए हैं, जिसके बाद दो निष्कर्ष I और II दिए गए हैं। कथनों को सत्य मानते हुए, भले ही वे सर्वज्ञात तथ्यों से भिन्न प्रतीत होते हों, निर्णय कीजिए कि कौन-सा/से निष्कर्ष कथनों का तार्किक रूप से अनुसरण करता है/अनुसरण करते हैं।

कथन:
सभी मोबाइल कंप्यूटर हैं।
कुछ कंप्यूटर फर्नीचर हैं।
कुछ फर्नीचर टेबल हैं।

निष्कर्ष:
I. कुछ टेबल कंप्यूटर हैं।
II. कुछ मोबाइल फर्नीचर हैं।

Ans

✗ 1. निष्कर्ष I और II दोनों अनुसरण करते हैं।

✗ 2. केवल निष्कर्ष I अनुसरण करता है।

✗ 3. केवल निष्कर्ष II अनुसरण करता है।

✓ 4. न तो निष्कर्ष I और न ही II अनुसरण करता है।

Question ID : **26433070387**
Status : **Answered**
Chosen Option : **2**

Q.8 निम्नलिखित में से कौन-सी संख्या दी गई श्रंखला में प्रश्न-चिह्न (?) के स्थान पर आकर उसे पूर्ण करेगी?
125, 88, 63, 46, ?

Ans

✗ 1. 37

✗ 2. 35

✓ 3. 33

✗ 4. 38

Question ID : **26433069595**
Status : **Answered**
Chosen Option : **3**

Q.9 उस समुच्चय का चयन करें, जिसमें संख्याएँ उसी प्रकार संबंधित हैं, जिस प्रकार निम्नलिखित समुच्चयों की संख्याएँ हैं।
(नोट: संख्याओं को उसके घटक अंकों में विभाजित किए बिना, पूर्ण संख्याओं पर ही गणितीय संक्रियाएँ की जानी चाहिए। जैसे 13 - मान लीजिए 13 पर गणितीय संक्रियाएँ जैसे कि 13 में जोड़ना/घटाना/गुणा करना आदि किया जा सकता है। 13 को 1 और 3 में तोड़कर और फिर 1 और 3 पर गणितीय संक्रियाएँ करने की अनुमति नहीं है।)
(25, 280, 45)
(18, 192, 30)

Ans
✗ 1. (12, 156, 24)
✗ 2. (14, 192, 24)
✗ 3. (13, 168, 54)
✓ 4. (12, 148, 25)

Question ID : **26433076481**
Status : **Answered**
Chosen Option : **2**

Q.10 एक निश्चित कूट भाषा में, 'EXAM' को '625214' और 'TEST' को '2162021' के रूप में लिखा जाता है। इसी कूट भाषा में 'ASSESSMENT' को किस प्रकार से लिखा जाएगा?

Ans
✗ 1. 22020620201461512
✓ 2. 22020620201461521
✗ 3. 22020602201461521
✗ 4. 22020620201465121

Question ID : **26433087254**
Status : **Answered**
Chosen Option : **3**

Q.11 उस विकल्प का चयन कीजिए जो पांचवें अक्षर-समूह से उसी प्रकार संबंधित है जिस प्रकार दूसरा अक्षर-समूह पहले अक्षर-समूह से संबंधित है और चौथा अक्षर-समूह तीसरे अक्षर-समूह से संबंधित है।
TIDE: RRAU :: REST : PVPF :: GAME : ?

Ans
✓ 1. EZJU
✗ 2. TZNN
✗ 3. ICOG
✗ 4. HBNF

Question ID : **26433057485**
Status : **Not Answered**
Chosen Option : **--**

Q.12

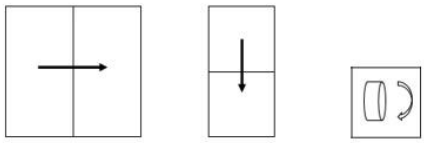

एक कागज को नीचे दिखाये गए रूप में मोड़ा और काटा जाता है। खोलने पर यह कैसे दिखाई देगा?

Ans

✗ 1.
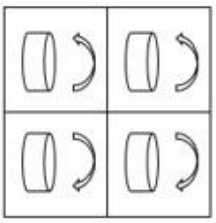

✓ 2.
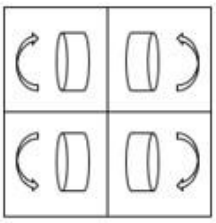

✗ 3.
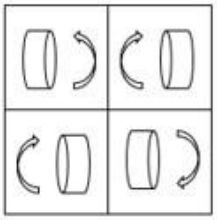

✗ 4.
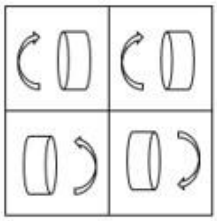

Question ID : **26433089787**
Status : **Answered**
Chosen Option : **2**

Q.13 निम्नलिखित में से कौन-सी संख्या दी गई शृंखला में प्रश्न-चिह्न (?) के स्थान पर आएगी?
5, 31, 161, 811, ?

Ans
✓ 1. 4061
✗ 2. 4825
✗ 3. 4444
✗ 4. 4500

Question ID : **26433082010**
Status : **Answered**
Chosen Option : **1**

Q.14 निम्नलिखित में से कौन-सा पद दी गई शृंखला में प्रश्न-चिह्न (?) के स्थान पर आएगा?
?, LSEO, NRDN, PQCM, RPBL

Ans
✗ 1. FPJI
✗ 2. PFJO
✓ 3. JTFP
✗ 4. TFPJ

Question ID : **26433068983**
Status : **Answered**
Chosen Option : **3**

Q.15 दिए गए विकल्पों में से उस अक्षर-समूह का चयन कीजिए जो निम्न शृंखला में प्रश्न-चिह्न (?) के स्थान पर आ सकता है।
GSLC, AMOF, UGRI, ? , IUXO

Ans
✗ 1. OULC
✗ 2. DPGE
✓ 3. OAUL
✗ 4. DSTN

Question ID : **26433074751**
Status : **Not Answered**
Chosen Option : **--**

Q.16 उस विकल्प का चयन करें, जो तीसरे शब्द से उसी प्रकार संबंधित है, जिस प्रकार दूसरा शब्द पहले शब्द से संबंधित है।
(शब्दों को अर्थपूर्ण शब्दों के रूप में माना जाना चाहिए और इन्हें शब्द में अक्षरों की संख्या / व्यंजनों की संख्या / स्वरों की संख्या के आधार पर एक दूसरे से संबद्ध नहीं किया जाना चाहिए।)
शिक्षा : अध्यापक :: उपचार : ?

Ans
✗ 1. अस्पताल
✓ 2. चिकित्सक
✗ 3. दवाई
✗ 4. मजदूर

Question ID : **26433079472**
Status : **Answered**
Chosen Option : **1**

Q.17 नीचे दिए गए समीकरण को सही बनाने के लिए किन दो चिन्हों को गणितीय रूप से परस्पर बदलना चाहिए?
24 – 36 × 5 + 108 ÷ 18 = 18

Ans
✓ 1. + और ×
✗ 2. – और +
✗ 3. ÷ और –
✗ 4. + और ÷

Question ID : **264330117523**
Status : **Answered**
Chosen Option : **3**

Q.18

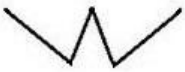

निम्नलिखित विकल्पों में से उस आकृति का चयन करें जिसमें नीचे दी गई आकृति निहित है (आकृति को घुमाने की अनुमति नहीं है)।

Ans

✗ 1.

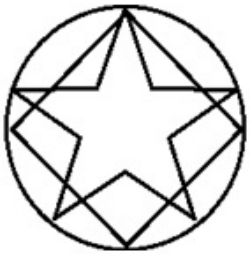

✗ 2.

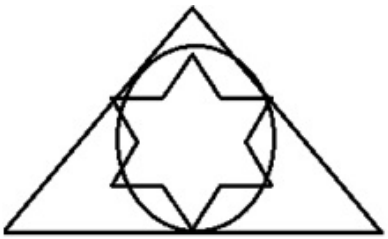

✓ 3.

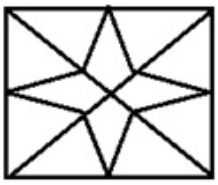

✗ 4.

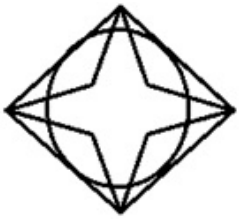

Question ID : **26433069535**
Status : **Answered**
Chosen Option : **4**

Q.19 दिए गए समीकरण को संतुलित करने के लिए विकल्पों में दी गई किन दो संख्याओं(अंको को नही) को परस्पर बदलना होगा?
56 ÷ 16 × 8 + 45 × 13 = 697

Ans

✗ 1. 8 और 45

✓ 2. 16 और 8

✗ 3. 16 और 45

✗ 4. 8 और 13

Question ID : **26433090136**
Status : **Answered**
Chosen Option : **3**

Q.20 किस विकल्प में निम्नलिखित शब्दों का वह क्रम दिया गया है, जिस क्रम में वे अंग्रेजी शब्दकोश में आते हैं?
1 riddle
2 river
3 rightful
4 ring
5 risk

Ans
✔ 1. 1,3,4,5,2
✘ 2. 1,2,4,5,3
✘ 3. 1,2,3,4,5
✘ 4. 1,3,2,4,5

Question ID : **26433069325**
Status : **Answered**
Chosen Option : **1**

Section : **Part-B-General Knowledge and General awareness**

Q.1 सागा दावा मुख्य रूप से सिक्किम में भारत के निम्नलिखित में से किस समुदाय द्वारा मनाया जाता है?

Ans
✘ 1. हिंदू
✘ 2. सिख
✘ 3. जैन
✔ 4. बौद्ध

Question ID : **264330105968**
Status : **Answered**
Chosen Option : **4**

Q.2 भारत में जनगणना के संबंध में, NPR का पूर्ण रूप क्या है?

Ans
✘ 1. National People Register (नेशनल पीपल रजिस्टर)
✔ 2. National Population Register (नेशनल पोप्युलेशन रजिस्टर)
✘ 3. National Population Record (नेशनल पोप्युलेशन रिकॉर्ड)
✘ 4. National People Record (नेशनल पीपल रिकॉर्ड)

Question ID : **264330116030**
Status : **Answered**
Chosen Option : **3**

Q.3 निम्नलिखित में से किसने अक्टूबर 2022 में भारत के 2 दिवसीय पीएम किसान सम्मान सम्मेलन का उद्घाटन किया?

Ans
✔ 1. नरेन्द्र मोदी
✘ 2. निर्मला सीतारमण
✘ 3. अमित शाह
✘ 4. राजनाथ सिंह

Question ID : **264330114956**
Status : **Answered**
Chosen Option : **3**

Q.4 8 अगस्त, 2022 से प्रभावी, राष्ट्रीय अवसंरचना वित्तपोषण एवं विकास बैंक (NaBFID) के नए प्रबंध निदेशक कौन हैं?

Ans
✗ 1. सुमिता डावरा
✗ 2. अरुण कुमार सिंह
✓ 3. राजकिरण राय
✗ 4. पंकज जैन

Question ID : **264330115013**
Status : **Answered**
Chosen Option : **1**

Q.5 शॉट पुट में, शॉट जो एक धातु की गेंद है, पुरुषों और महिलाओं के लिए उसका वजन कितना kg होता है?

Ans
✗ 1. पुरुष - 7 kg महिला - 4 kg
✗ 2. पुरुष- 7.3 kg महिला- 4.5 kg
✓ 3. पुरुष- 7.26 kg महिला- 4 kg
✗ 4. पुरुष- 7.5 kg महिला- 4.5 kg

Question ID : **264330115942**
Status : **Answered**
Chosen Option : **1**

Q.6 पौधों में स्वतंत्र रूप से संगठित संवाहक नलियों के रूप में कितने पथ निर्मित होते हैं?

Ans
✗ 1. पांच
✓ 2. दो
✗ 3. एक
✗ 4. चार

Question ID : **264330115204**
Status : **Answered**
Chosen Option : **1**

Q.7 हर्षवर्धन और पुलकेशिन द्वितीय का युद्ध किस नदी के तट पर हुआ था?

Ans
✗ 1. गंगा
✓ 2. नर्मदा
✗ 3. गोदावरी
✗ 4. कृष्णा

Question ID : **26433089128**
Status : **Answered**
Chosen Option : **3**

Q.8 कौन सा क्षेत्र भारत में लगभग 60 प्रतिशत औषधालय (dispensaries) चलाता है?

Ans
✗ 1. सहकारी क्षेत्र
✓ 2. निजी क्षेत्र
✗ 3. संयुक्त क्षेत्र
✗ 4. सार्वजनिक क्षेत्र

Question ID : **264330115557**
Status : **Answered**
Chosen Option : **1**

Q.9 2018 में, मणिपुरी में संगीत नाटक अकादमी पुरस्कार किसने जीता?

Ans
✗ 1. मादम्बी सुब्रमण्यम नंबूदरी
✗ 2. राधा श्रीधर
✓ 3. अखम लक्ष्मी देवी
✗ 4. पसुमूर्ति रामलिंग शास्त्री

Question ID : **264330115821**
Status : **Answered**
Chosen Option : **1**

Q.10 UPSC के सदस्यों का कार्यकाल _____ होता है।

Ans
✗ 1. 6 वर्ष या 62 वर्ष की आयु
✓ 2. 6 वर्ष या 65 वर्ष की आयु जो भी पहले हो
✗ 3. 4 वर्ष या 62 वर्ष की आयु
✗ 4. 5 वर्ष या 65 वर्ष की आयु

Question ID : **26433089963**
Status : **Answered**
Chosen Option : **1**

Q.11 10वीं पंचवर्षीय योजना की अवधि क्या थी?

Ans
✗ 1. 2005-2010
✗ 2. 2007-2012
✗ 3. 2004-2009
✓ 4. 2002-2007

Question ID : **264330116120**
Status : **Answered**
Chosen Option : **1**

Q.12 बिहू निम्नलिखित में से किस राज्य का लोकप्रिय नृत्य है?

Ans
✓ 1. असम
✗ 2. तेलंगाना
✗ 3. तमिलनाडु
✗ 4. केरल

Question ID : **26433071420**
Status : **Answered**
Chosen Option : **1**

Q.13 मिशन इन्द्रधनुष का अंतिम लक्ष्य _____ वर्ष की आयु तक के बच्चों के लिए सभी उपलब्ध टीकों के साथ पूर्ण टीकाकरण सुनिश्चित करना है।

Ans
✓ 1. दो
✗ 2. आठ
✗ 3. तीन
✗ 4. पांच

Question ID : **264330116167**
Status : **Answered**
Chosen Option : **1**

Q.14 'देश की रक्षा करने और आह्वान किए जाने पर राष्ट्र की सेवा के लिए तत्पर रहने' का उल्लेख _____ के तहत किया गया है।

Ans
- ✗ 1. मूल अधिकारों
- ✗ 2. संविधान की प्रस्तावना
- ✗ 3. निर्देशक सिद्धांतों
- ✓ 4. मूल कर्तव्यों

Question ID : **264330115628**
Status : **Answered**
Chosen Option : **1**

Q.15 भूकंप की तीव्रता मापने के लिए किसका प्रयोग किया जाता है?

Ans
- ✗ 1. एनीमोमीटर
- ✗ 2. ग्रेविमीटर
- ✓ 3. रिक्टर स्केल
- ✗ 4. दाब सेंसर

Question ID : **264330115993**
Status : **Answered**
Chosen Option : **1**

Q.16 निम्नलिखित में से कौन सा तत्व अपने गुणों में क्षार धातुओं के साथ-साथ हैलोजन की तरह व्यवहार करता है?

Ans
- ✓ 1. हाइड्रोजन
- ✗ 2. हीलियम
- ✗ 3. लिथियम
- ✗ 4. नियॉन

Question ID : **264330115175**
Status : **Answered**
Chosen Option : **2**

Q.17 माइक्रोफाइनेंस एक _____ सेवा है।

Ans
- ✓ 1. वित्तीय
- ✗ 2. सॉफ्टवेयर उत्पादन
- ✗ 3. अपशिष्ट प्रबंधन
- ✗ 4. उत्पादन

Question ID : **264330115310**
Status : **Answered**
Chosen Option : **1**

Q.18 हिंदुस्तान सोशलिस्ट रिपब्लिकन एसोसिएशन (HSRA) की स्थापना दिल्ली के _____ में हुई थी।

Ans
- ✗ 1. सफदरजंग का मकबरा
- ✗ 2. मुगल गार्डन
- ✓ 3. फिरोजशाह कोटला
- ✗ 4. लाल किला

Question ID : **26433089888**
Status : **Answered**
Chosen Option : **2**

Q.19 भारत में दूसरी बार एशियाई खेलों का आयोजन किस वर्ष किया गया था?

Ans
✗ 1. 1978
✓ 2. 1982
✗ 3. 1941
✗ 4. 2015

Question ID : **264330116249**
Status : **Answered**
Chosen Option : **1**

Q.20 भारत में हरित क्रांति ने निम्नलिखित में से किसके उत्पादन में वृद्धि की?

Ans
✗ 1. अंडे
✗ 2. कपास
✓ 3. गेहूँ
✗ 4. कोयले

Question ID : **264330115418**
Status : **Answered**
Chosen Option : **3**

Section : **Part-C-Elementary Mathematics**

Q.1 ₹x की धनराशि 3 वर्ष पहले 5% वार्षिक की चक्रवृद्धि ब्याज दर पर उधार ली गई थी, जहां ब्याज वार्षिक रूप से चक्रवृद्धि था। यदि उधार ली गई धनराशि का वर्तमान मान ₹18,522 है, तो x का मान क्या है?

Ans
✗ 1. ₹16,500
✗ 2. ₹15,500
✓ 3. ₹16,000
✗ 4. ₹15,000

Question ID : **26433075562**
Status : **Not Answered**
Chosen Option : **--**

Q.2 14 cm के व्यास वाले अर्धगोले का संपूर्ण पृष्ठीय क्षेत्रफल ज्ञात कीजिए। $\left(\pi = \frac{22}{7}\right)$

Ans
✗ 1. $1232\ cm^2$
✗ 2. $2156\ cm^2$
✓ 3. $462\ cm^2$
✗ 4. $308\ cm^2$

Question ID : **26433075747**
Status : **Answered**
Chosen Option : **4**

Q.3 सुमाति ने बिंदु A से बिंदु B तक 475 मीटर/मिनट की चाल से यात्रा की। जिस क्षण सुमाति बिंदु B पर पहुँची, रचना बिंदु B से उस चाल की 1.6 गुना चाल से रवाना हुई, जिस चाल से सुमाति ने यात्रा की थी और बिंदु C पर पहुँची। यदि B से होते हुए A से C से तक तय की गई कुल दूरी 45.6 km थी और जबसे सुमाति ने बिंदु A से चलना आरंभ किया और जब रचना बिंदु C पर पहुंची तब तक लिया गया समय 75 मिनट था, तो A और B के बीच की दूरी कितनी है?

Ans
- ✗ 1. 18 km
- ✗ 2. 20 km
- ✗ 3. 17 km
- ✓ 4. 19 km

Question ID : **26433075295**
Status : **Not Answered**
Chosen Option : **--**

Q.4 वह सबसे बड़ी संख्या ज्ञात करें, जिससे 1780 और 2452 को विभाजित करने पर प्रत्येक स्थिति में 4 शेष बचता है।

Ans
- ✓ 1. 48
- ✗ 2. 24
- ✗ 3. 16
- ✗ 4. 52

Question ID : **26433081468**
Status : **Answered**
Chosen Option : **4**

Q.5 A एक कार्य को 18 दिनों में कर सकता है। B इस कार्य को 24 दिनों में कर सकता है। A अकेले काम शुरू करता है। कितने दिनों के बाद B को उसके साथ जुड़ना चाहिए, ताकि कार्य 15 दिनों में समाप्त हो जाए?

Ans
- ✗ 1. 14 दिन
- ✗ 2. 13 दिन
- ✓ 3. 11 दिन
- ✗ 4. 19 दिन

Question ID : **264330116851**
Status : **Not Answered**
Chosen Option : **--**

Q.6 48 km/h की चाल से चलने वाली कार द्वारा 3 घंटे 15 मिनट में तय की गई दूरी ज्ञात कीजिए।

Ans
- ✗ 1. 154 km
- ✗ 2. 145 km
- ✓ 3. 156 km
- ✗ 4. 165 km

Question ID : **26433076199**
Status : **Not Answered**
Chosen Option : **--**

Q.7 यदि पेट्रोल की कीमत में 40% की वृद्धि हो जाती है, तो इसकी खपत को कितने प्रतिशत (1 दशमलव स्थान तक पूर्णांकित) कम किया जाना चाहिए, ताकि पेट्रोल पर खर्च समान रहे?

Ans
✗ 1. 35.5%
✓ 2. 28.6%
✗ 3. 40.5%
✗ 4. 25.7%

Question ID : **26433082780**
Status : **Not Answered**
Chosen Option : **--**

Q.8 $4+2\sqrt{3}$ और $6-3\sqrt{3}$ का मध्यानुपाती कितना है?

Ans
✗ 1. $\sqrt{18}$
✓ 2. $\sqrt{6}$
✗ 3. $\sqrt{12}$
✗ 4. $\sqrt{8}$

Question ID : **26433081026**
Status : **Answered**
Chosen Option : **1**

Q.9 एक गोल्फ क्लब में 90% सदस्य पुरुष हैं और शेष महिलाएं हैं। पुरुषों की औसत ऊंचाई 170 cm और महिलाओं की औसत ऊंचाई 165 cm है। क्लब के सदस्यों की औसत ऊंचाई ज्ञात कीजिये।

Ans
✓ 1. 169.5
✗ 2. 170.5
✗ 3. 167.5
✗ 4. 168.5

Question ID : **26433075905**
Status : **Not Answered**
Chosen Option : **--**

Q.10 टीना अपने वेतन का 30% भोजन पर, शेष का 30% ईंधन पर खर्च करती है और शेष Rs.4,900 बचाती है। टीना का वेतन क्या है?

Ans
✗ 1. Rs.6,000
✓ 2. Rs.10,000
✗ 3. Rs.8,000
✗ 4. Rs.12,000

Question ID : **26433076033**
Status : **Not Answered**
Chosen Option : **--**

Q.11 यदि Rs.12,000 की राशि 2 वर्ष की अवधि के लिए 10% वार्षिक दर से वार्षिक और छमाही रूप से चक्रवृद्धि होती है, तो चक्रवृद्धि ब्याज में क्या अंतर होगा?
नोट: दशमलव को निकटतम पूर्णांक में लिखें।

Ans
✔ 1. Rs.66
✘ 2. Rs.196
✘ 3. Rs.166
✘ 4. Rs.46

Question ID : **26433075075**
Status : **Not Answered**
Chosen Option : **--**

Q.12 25 छात्रों की एक कक्षा के भूगोल की परीक्षा में औसत अंक 64 हैं। यदि तीन छात्रों के अंकों को वास्तविक प्राप्तांक क्रमशः 54, 64 और 67 के स्थान पर गलती से 44, 46 और 61 पढ़ लिया गया है, तो सही औसत की गणना करें।

Ans
✔ 1. 65.36
✘ 2. 65.45
✘ 3. 64.54
✘ 4. 64.55

Question ID : **26433076220**
Status : **Not Answered**
Chosen Option : **--**

Q.13 दो संख्याएं P और Q इस प्रकार हैं कि P के 8% और Q के 4% का योग P के 5% और Q के 7% के योग का दो-तिहाई है। अनुपात P : Q ज्ञात करें।

Ans
✘ 1. 2 : 5
✘ 2. 7 : 1
✘ 3. 4 : 9
✔ 4. 1 : 7

Question ID : **26433081573**
Status : **Answered**
Chosen Option : **2**

Q.14 25 प्रतिशत की छूट देने के बाद एक वस्तु का विकर्य मूल्य 9510 रुपए हो जाता हैं। वस्तु का अंकित मूल्य क्या है?

Ans
✘ 1. 10850 रुपए
✔ 2. 12680 रुपए
✘ 3. 11640 रुपए
✘ 4. 10200 रुपए

Question ID : **264330116736**
Status : **Not Answered**
Chosen Option : **--**

Q.15 ₹12,500 पर 10%, 15% और 4% की क्रमिक छूट किसके बराबर है?

Ans
✗ 1. ₹4,150
✓ 2. ₹3,320
✗ 3. ₹4,520
✗ 4. ₹5,240

Question ID : **26433080221**
Status : **Not Answered**
Chosen Option : **--**

Q.16 एक घनाभ का कुल पृष्ठीय क्षेत्रफल 4200 cm^2 है। यदि घनाभ की लंबाई और चौड़ाई 15 cm और 16 cm है, तो घनाभ की ऊँचाई ज्ञात कीजिए।

Ans
✗ 1. 62 cm
✗ 2. 70 cm
✗ 3. 3720 cm
✓ 4. 60 cm

Question ID : **26433085494**
Status : **Not Answered**
Chosen Option : **--**

Q.17 दो संख्याओं का अनुपात 4 : 5 है और उनका महत्तम समापवर्तक 6 है। उनका लघुत्तम समापवर्त्य क्या है?

Ans
✗ 1. 88
✓ 2. 120
✗ 3. 72
✗ 4. 168

Question ID : **26433091517**
Status : **Answered**
Chosen Option : **2**

Q.18 रीता एक कार्य को 14 दिनों में कर सकती है और गीता उसी कार्य को 21 दिनों में कर सकती है। रीता और गीता उसी कार्य को एक साथ पूरा करने में कितने दिन लेंगी?

Ans
✓ 1. 8.4
✗ 2. 6.8
✗ 3. 6.4
✗ 4. 8.8

Question ID : **26433075700**
Status : **Not Answered**
Chosen Option : **--**

Q.19 एक वस्तु को Rs.15,000 में बेचने पर, सुबीर को Rs.2,000 की हानि होती है। उसकी प्रतिशत हानि क्या है?

Ans
✗ 1. $10\frac{13}{17}\%$
✗ 2. 11%
✓ 3. $11\frac{13}{17}\%$
✗ 4. 10%

Question ID : **26433080305**
Status : **Not Answered**
Chosen Option : **--**

Q.20 एक खिलौना Rs.950 में खरीदा जाता है और Rs.1140 में बेचा जाता है। लाभ प्रतिशत ज्ञात कीजिए।

Ans
✗ 1. 16%
✗ 2. 19%
✗ 3. 21%
✓ 4. 20%

Question ID : **26433075144**
Status : **Answered**
Chosen Option : **2**

Section : **Part-D-English**

Q.1 **Select the most appropriate option to fill in the blank.**

Scientists are able to quickly _____ the outbreak through a new immunisation.

Ans
✗ 1. quench
✓ 2. quash
✗ 3. quest
✗ 4. scatter

Question ID : **26433060336**
Status : **Not Answered**
Chosen Option : **--**

Q.2 **Select the most appropriate option to substitute the underlined segment in the given sentence to make it a meaningful sentence. If no substitution is required, select 'No substitution'.**

One must <u>not only have the ability to read voraciously but have</u> the necessary training in comprehending and remembering all the relevant details.

Ans
✓ 1. not only have the ability to read voraciously but also have
✗ 2. not only have the ability for read voraciously but also have
✗ 3. No substitution
✗ 4. not only have the ability to read voraciously but also had

Question ID : **26433092045**
Status : **Not Answered**
Chosen Option : **--**

Q.3 Select the most appropriate meaning of the given idiom.

Silver tongue

Ans
- ✗ 1. Speaking to annoy people
- ✗ 2. Speaking to discourage people
- ✓ 3. Speaking with an eloquent expression to convince people
- ✗ 4. Speaking to bore people

Question ID : **26433074442**
Status : **Not Answered**
Chosen Option : **--**

Q.4 Select the most appropriate synonym of the given word.

Fascinating

Ans
- ✗ 1. Intimidating
- ✗ 2. Revolting
- ✓ 3. Interesting
- ✗ 4. Dominating

Question ID : **26433073982**
Status : **Not Answered**
Chosen Option : **--**

Q.5 Select the INCORRECTLY spelt word.

Ans
- ✓ 1. Frekquent
- ✗ 2. Collide
- ✗ 3. Coherent
- ✗ 4. Ferocious

Question ID : **26433073731**
Status : **Not Answered**
Chosen Option : **--**

Q.6 Select the most appropriate homophone to substitute the underlined word in the given sentence.

These ornaments are <u>coated with gold</u>.

Ans
- ✗ 1. guild
- ✗ 2. gel
- ✗ 3. gilled
- ✓ 4. gild

Question ID : **26433074013**
Status : **Not Answered**
Chosen Option : **--**

Q.7 Select the most appropriate ANTONYM of the given word.
Symbolise

Ans
- ✗ 1. Align
- ✗ 2. Slide
- ✗ 3. Link
- ✓ 4. Hide

Question ID : **26433066088**
Status : **Not Answered**
Chosen Option : **--**

Q.8 Select the INCORRECTLY spelt word.

Ans
✔ 1. Maticulous
✘ 2. Erroneous
✘ 3. Enterprising
✘ 4. Potable

Question ID : **26433073507**
Status : **Not Answered**
Chosen Option : **--**

Q.9 Select the word segment that substitutes (replaces) the bracketed word segment correctly and completes the sentence meaningfully:
Shakespeare was both a dramatist (better than) a poet.

Ans
✘ 1. when not
✔ 2. and
✘ 3. as well as
✘ 4. or

Question ID : **26433088798**
Status : **Not Answered**
Chosen Option : **--**

Q.10 Select the most appropriate ANTONYM of the given word.

Dignify

Ans
✘ 1. Oblige
✘ 2. Adorn
✔ 3. Condemn
✘ 4. Cure

Question ID : **26433090781**
Status : **Not Answered**
Chosen Option : **--**

Q.11 Select the most appropriate option that can substitute the underlined segment in the given sentence.
I <u>am been working here</u> for the past ten years.

Ans
✘ 1. was been working here
✔ 2. have been working here
✘ 3. is been working here
✘ 4. having been working here

Question ID : **26433091372**
Status : **Not Answered**
Chosen Option : **--**

Q.12 Select the most appropriate meaning of the given idiom.

Public enemy number one

Ans
✘ 1. The opposition party leader
✔ 2. Someone who is the greatest threat to a group or community
✘ 3. A person who always smiles
✘ 4. One who helps the poor

Question ID : **26433072573**
Status : **Not Answered**
Chosen Option : **--**

Q.13 Select the most appropriate ANTONYM of the word given in brackets to fill in the blank.

The company of friends made her feel _____ (cranky), as she was all alone in her apartment.

Ans
✗ 1. fearful
✓ 2. cheerful
✗ 3. wishful
✗ 4. awful

Question ID : **26433089747**
Status : **Not Answered**
Chosen Option : **--**

Q.14 The given sentence is divided into three segments. Select the option that has the segment with a grammatical error. If there is no error, select 'no error' as your answer.

She have / left by the time / I reach home.

Ans
✗ 1. I reach home
✗ 2. No error
✓ 3. She have
✗ 4. left by the time

Question ID : **26433071860**
Status : **Not Answered**
Chosen Option : **--**

Q.15 Select the most appropriate synonym of the given word.

Splendid

Ans
✗ 1. Authentic
✓ 2. Spectacular
✗ 3. Enticing
✗ 4. Stationary

Question ID : **26433087913**
Status : **Not Answered**
Chosen Option : **--**

Comprehension:

In the following passage, some words have been deleted. Read the passage carefully and select the most appropriate option to fill in each blank.

The ability to think clearly and calmly while addressing an 1. _____ is neither inborn nor difficult to develop. The presence of an audience should act as a stimulus and not as a 2. _____ to thought. Audience fright can be overcome through training and practice. Even great speakers 3. _____ stage fright and self-consciousness. Every speaker gets worked up and experiences strain, shock, and excitement before he or she begins to talk. But every speaker who is struggling to gain 4. _____ should remember that all meritorious public speaking is accompanied by a little 5. _____.

SubQuestion No : 16

Q.16 Select the most appropriate option to fill in blank no. 1.

Ans
✗ 1. adult
✗ 2. accomplice
✓ 3. audience
✗ 4. association

Question ID : **26433091359**
Status : **Not Answered**
Chosen Option : **--**

Comprehension:

In the following passage, some words have been deleted. Read the passage carefully and select the most appropriate option to fill in each blank.

The ability to think clearly and calmly while addressing an 1. _____ is neither inborn nor difficult to develop. The presence of an audience should act as a stimulus and not as a 2. _____ to thought. Audience fright can be overcome through training and practice. Even great speakers 3. _____ stage fright and self-consciousness. Every speaker gets worked up and experiences strain, shock, and excitement before he or she begins to talk. But every speaker who is struggling to gain 4. _____ should remember that all meritorious public speaking is accompanied by a little 5. _____.

SubQuestion No : 17

Q.17 Select the most appropriate option to fill in blank no. 2.

Ans
✔ 1. hindrance
✘ 2. choice
✘ 3. briefing
✘ 4. catch

Question ID : **26433091360**
Status : **Not Answered**
Chosen Option : **--**

Comprehension:

In the following passage, some words have been deleted. Read the passage carefully and select the most appropriate option to fill in each blank.

The ability to think clearly and calmly while addressing an 1. _____ is neither inborn nor difficult to develop. The presence of an audience should act as a stimulus and not as a 2. _____ to thought. Audience fright can be overcome through training and practice. Even great speakers 3. _____ stage fright and self-consciousness. Every speaker gets worked up and experiences strain, shock, and excitement before he or she begins to talk. But every speaker who is struggling to gain 4. _____ should remember that all meritorious public speaking is accompanied by a little 5. _____.

SubQuestion No : 18

Q.18 Select the most appropriate option to fill in blank no. 3.

Ans
✔ 1. experience
✘ 2. keened
✘ 3. saved
✘ 4. accorded

Question ID : **26433091361**
Status : **Not Answered**
Chosen Option : **--**

Comprehension:

In the following passage, some words have been deleted. Read the passage carefully and select the most appropriate option to fill in each blank.

The ability to think clearly and calmly while addressing an 1. _____ is neither inborn nor difficult to develop. The presence of an audience should act as a stimulus and not as a 2. _____ to thought. Audience fright can be overcome through training and practice. Even great speakers 3. _____ stage fright and self-consciousness. Every speaker gets worked up and experiences strain, shock, and excitement before he or she begins to talk. But every speaker who is struggling to gain 4. _____ should remember that all meritorious public speaking is accompanied by a little 5. _____.

SubQuestion No : 19

Q.19 Select the most appropriate option to fill in blank no. 4.

Ans
✔ 1. confidence
✘ 2. money
✘ 3. profit
✘ 4. merit

Question ID : **26433091362**
Status : **Not Answered**
Chosen Option : **--**

Comprehension:

In the following passage, some words have been deleted. Read the passage carefully and select the most appropriate option to fill in each blank.

The ability to think clearly and calmly while addressing an 1. _____ is neither inborn nor difficult to develop. The presence of an audience should act as a stimulus and not as a 2. _____ to thought. Audience fright can be overcome through training and practice. Even great speakers 3. _____ stage fright and self-consciousness. Every speaker gets worked up and experiences strain, shock, and excitement before he or she begins to talk. But every speaker who is struggling to gain 4. _____ should remember that all meritorious public speaking is accompanied by a little 5. _____.

SubQuestion No : 20

Q.20 Select the most appropriate option to fill in blank no. 5.

Ans
✘ 1. childishness
✘ 2. trick
✘ 3. happiness
✔ 4. nervousness

Question ID : **26433091363**
Status : **Not Answered**
Chosen Option : **--**

Section : **Part-D-Hindi**

Q.1 वाक्य में रेखांकित शब्द को दिए गए शब्दों में से उचित शब्द से बदले।

इलाहाबाद के लोगों के <u>आश्वासन</u> पर यमुना नदी पर पुल बना दिया गया।

Ans
✘ 1. आदेश
✘ 2. विनती
✘ 3. प्रार्थना
✔ 4. आग्रह

Question ID : **26433074411**
Status : **Answered**
Chosen Option : **4**

Q.2 निम्नलिखित वाक्य में रेखांकित शब्द के स्थान पर उपयुक्त पर्यायवाची शब्द कौन-सा होगा?

बारिश के साथ ही दामिनी चमकने लगी।

Ans
✔ 1. तड़ित
✘ 2. बुँदे
✘ 3. ओला
✘ 4. आंधी

Question ID : **26433066901**
Status : **Answered**
Chosen Option : **1**

Q.3 नीचे दिए शब्द के लिए उचित वाक्यांश दिए गए विकल्पों में से चुनिए।
अलौकिक

Ans
✘ 1. जो कम जानता हो
✘ 2. जिसका अस्तित्व अल्पकाल तक रहे
✔ 3. जो इस लोक का न हो
✘ 4. जो इस लोक का हो

Question ID : **26433062391**
Status : **Answered**
Chosen Option : **3**

Q.4 निम्नलिखित में से अशुद्ध वाक्य कौन-सा है?

Ans
✘ 1. वरुण प्रतिदिन घूमने जाता है।
✘ 2. मनाली अत्यंत सुन्दर शहर है।
✘ 3. कल मैंने दिनभर पढ़ाई की।
✔ 4. मेरे पर कृपा करो।

Question ID : **26433085138**
Status : **Answered**
Chosen Option : **4**

Q.5 'लंबोदर' शब्द के लिए उचित वाक्यांश है-

Ans
✘ 1. जिसका हाथ लंबा हो
✘ 2. जिसकी गर्दन लंबी हो
✘ 3. जिसका उधार लंबा हो
✔ 4. जिसका उदर लंबा हो

Question ID : **26433065870**
Status : **Answered**
Chosen Option : **4**

Q.6 सद् कार्यों को हमेशा समर्थन मिलता है और गलत का _____ होता है।

समर्थन के विलोम शब्द से वाक्य पूर्ण करें।

Ans
✘ 1. असमर्थ
✔ 2. विरोध
✘ 3. असमंजस
✘ 4. असहयोग

Question ID : **26433080875**
Status : **Answered**
Chosen Option : **2**

Q.7 वाक्य में रेखांकित शब्द के स्थान पर सर्वोचित शब्द का चयन कीजिए।

प्रेम करना तलवार की नोक पर चलना है।

Ans
✗ 1. चपलता
✗ 2. म्यान
✓ 3. धार
✗ 4. मूठ

Question ID : **26433065696**
Status : **Answered**
Chosen Option : **3**

Q.8 श्री कृष्ण ने माँ यशोदा से खेलने के लिए विभाकर को खिलौने के रूप में माँगा।

वाक्य में प्रयुक्त शब्द विभाकर का पर्यायवाची शब्द है-

Ans
✓ 1. चंद्रमा
✗ 2. सिंह
✗ 3. घोड़ा
✗ 4. दानव

Question ID : **26433080858**
Status : **Answered**
Chosen Option : **1**

Q.9 वर्तनीगत अशुद्धियाँ न रहने वाला वाक्य चुनिए।

Ans
✓ 1. मैंने दस रुपये का दही खरीदा।
✗ 2. बच्चों, मेरी वातों सुनों।
✗ 3. उस कारखाना में बहुत मजदूर है।
✗ 4. धूआँ का रंग काला है।

Question ID : **26433063065**
Status : **Answered**
Chosen Option : **1**

Q.10 'जड़' शब्द के विलोम से दिए गए वाक्य के रिक्त स्थान की पूर्ति कीजिए।

हमें अपने _____ मन से ईश्वर को अनुभव करना चाहिए।

Ans
✗ 1. मूल
✗ 2. निम्न
✓ 3. चेतन
✗ 4. मधुर

Question ID : **26433063088**
Status : **Answered**
Chosen Option : **4**

Q.11 आज क्रिकेट के खेल में साहिल ने _____ मार लिया।
रिक्त स्थान की पूर्ति उचित शब्द द्वारा करके मुहावरे को पूरा कीजिए।

Ans
✗ 1. मन
✗ 2. इनाम
✓ 3. मैदान
✗ 4. मक्खियाँ

Question ID : **26433062612**
Status : **Answered**
Chosen Option : **2**

Q.12 निम्नलिखित वाक्य के रिक्त स्थान में सबसे उपयुक्त मुहावरा क्या होगा?
'नेता बनना हो तो मंत्री जी के साथ _____ बन जाओ'

Ans
✗ 1. दुश्मन
✗ 2. पेड़
✗ 3. दोस्त
✓ 4. अमरबेल

Question ID : **26433066736**
Status : **Answered**
Chosen Option : **3**

Q.13 निम्नलिखित विकल्पों में से कौन सा एक वाक्य क्रिया-विशेषण से सम्बन्ध रखता है?

Ans
✗ 1. डाकिया आता होगा।
✓ 2. बुशरा यहाँ आ रही है।
✗ 3. हो सकता है आँधी आए।
✗ 4. विश्व का कल्याण हो।

Question ID : **26433062955**
Status : **Answered**
Chosen Option : **3**

Q.14 कौन से विकल्प में विशेषण से बने भाववाचक संज्ञा शब्दों में त्रुटि है?

Ans
✗ 1. लड़कपन, मित्रता, बुढ़ापा
✗ 2. ममत्व, अपनापन, निकटता
✓ 3. चतुरा, मीठा, दुर्बला
✗ 4. गर्मी, सर्दी, नरमी

Question ID : **26433063030**
Status : **Answered**
Chosen Option : **3**

Q.15 निम्नलिखित वाक्यांश के लिए उपयुक्त सार्थक शब्द है-
ईश्वर में विश्वास करने वाला

Ans
✗ 1. भगवान
✓ 2. आस्तिक
✗ 3. दैवीय
✗ 4. इन्सान

Question ID : **26433065750**
Status : **Answered**
Chosen Option : **2**

Comprehension:

निम्नलिखित गद्यांश में से कुछ शब्द हटा दिए गए हैं। दिए गए विकल्पों की सहायता से रिक्त स्थानों की पूर्ति कीजिए। प्रत्येक संख्या के लिए उपयुक्त विकल्प का चयन कीजिए।

दुनिया में अब 1._____ करोड़ों 2._____ छप चुकी हैं। हजारों पुस्तकें रोज़ छपती हैं। तरह-तरह 3._____ अक्षरों में हजारों की तादाद में रोज़ 4._____ समाचार-पत्र छपते रहते हैं। इन सबके मूल में 5._____, अक्षर।

SubQuestion No : 16

Q.16 रिक्त स्थान 1 की पूर्ति के लिए सर्वाधिक उपयुक्त विकल्प का चयन कीजिए।

Ans
✗ 1. सब
✓ 2. तक
✗ 3. कब
✗ 4. से

Question ID : **26433079597**
Status : **Answered**
Chosen Option : **2**

Comprehension:

निम्नलिखित गद्यांश में से कुछ शब्द हटा दिए गए हैं। दिए गए विकल्पों की सहायता से रिक्त स्थानों की पूर्ति कीजिए। प्रत्येक संख्या के लिए उपयुक्त विकल्प का चयन कीजिए।

दुनिया में अब 1._____ करोड़ों 2._____ छप चुकी हैं। हजारों पुस्तकें रोज़ छपती हैं। तरह-तरह 3._____ अक्षरों में हजारों की तादाद में रोज़ 4._____ समाचार-पत्र छपते रहते हैं। इन सबके मूल में 5._____, अक्षर।

SubQuestion No : 17

Q.17 रिक्त स्थान 2 की पूर्ति के लिए सर्वाधिक उपयुक्त विकल्प का चयन कीजिए।

Ans
✗ 1. पुस्तकों
✓ 2. पुस्तकें
✗ 3. पाठ
✗ 4. परिणाम

Question ID : **26433079598**
Status : **Answered**
Chosen Option : **2**

Comprehension:

निम्नलिखित गद्यांश में से कुछ शब्द हटा दिए गए हैं। दिए गए विकल्पों की सहायता से रिक्त स्थानों की पूर्ति कीजिए। प्रत्येक संख्या के लिए उपयुक्त विकल्प का चयन कीजिए।

दुनिया में अब 1._____ करोड़ों 2._____ छप चुकी हैं। हजारों पुस्तकें रोज़ छपती हैं। तरह-तरह 3._____ अक्षरों में हजारों की तादाद में रोज़ 4._____ समाचार-पत्र छपते रहते हैं। इन सबके मूल में 5._____, अक्षर।

SubQuestion No : 18

Q.18 रिक्त स्थान 3 की पूर्ति के लिए सर्वाधिक उपयुक्त विकल्प का चयन कीजिए।

Ans
✓ 1. के
✗ 2. में
✗ 3. की
✗ 4. का

Question ID : **26433079599**
Status : **Answered**
Chosen Option : **1**

Comprehension:

निम्नलिखित गद्यांश में से कुछ शब्द हटा दिए गए हैं। दिए गए विकल्पों की सहायता से रिक्त स्थानों की पूर्ति कीजिए। प्रत्येक संख्या के लिए उपयुक्त विकल्प का चयन कीजिए।

दुनिया में अब 1._____ करोड़ों 2._____ छप चुकी हैं। हजारों पुस्तकें रोज़ छपती हैं। तरह-तरह 3._____ अक्षरों में हजारों की तादाद में रोज़ 4._____ समाचार-पत्र छपते रहते हैं। इन सबके मूल में 5._____, अक्षर।

SubQuestion No : 19

Q.19 रिक्त स्थान 4 की पूर्ति के लिए सर्वाधिक उपयुक्त विकल्प का चयन कीजिए।

Ans

✗ 1. भी

✗ 2. तक

✓ 3. ही

✗ 4. भर

Question ID : **26433079600**
Status : **Answered**
Chosen Option : **3**

Comprehension:

निम्नलिखित गद्यांश में से कुछ शब्द हटा दिए गए हैं। दिए गए विकल्पों की सहायता से रिक्त स्थानों की पूर्ति कीजिए। प्रत्येक संख्या के लिए उपयुक्त विकल्प का चयन कीजिए।

दुनिया में अब 1._____ करोड़ों 2._____ छप चुकी हैं। हजारों पुस्तकें रोज़ छपती हैं। तरह-तरह 3._____ अक्षरों में हजारों की तादाद में रोज़ 4._____ समाचार-पत्र छपते रहते हैं। इन सबके मूल में 5._____, अक्षर।

SubQuestion No : 20

Q.20 रिक्त स्थान 5 की पूर्ति के लिए सर्वाधिक उपयुक्त विकल्प का चयन कीजिए।

Ans

✓ 1. हैं

✗ 2. क्योंकि

✗ 3. होना

✗ 4. होती

Question ID : **26433079601**
Status : **Answered**
Chosen Option : **3**