Annales des Concours

MP

Physique · Modélisation · Chimie

2015

Sous la coordination de

Vincent Freulon
Professeur en CPGE
Ancien élève de l'école Normale Supérieure (Ulm)

Alexandre Hérault
Professeur en CPGE
Ancien élève de l'école Normale Supérieure (Cachan)

Par

Claire Besson
Docteur en chimie

Olivier Frantz
Professeur agrégé en école d'ingénieurs

Vincent Freulon
Professeur en CPGE

Alexandre Hérault
Professeur en CPGE

Tom Morel
Professeur en CPGE

Valentin Raban
ENS Lyon

Jimmy Roussel
Professeur en CPGE

Tiphaine Weber
Enseignant-chercheur à l'université

Sommaire thématique de physique

2015

	Thermodynamique générale	Phénomènes di usifs	Électrostatique et magnétostatique	Électronique	Conversion de puissance	Mécanique du point et du solide	Mécanique des fluides	Ondes mécaniques et sonores	Électromagnétisme	Optique
e3a PSI Physique-Modélisation				•					•	
e3a PSI Physique et Chimie	•	•	•							
CCP MP Physique			•	•					•	•
CCP MP Physique et Chimie	•	•								
CCP PC Physique	•	•		•		•	•			•
CCP PC Modélisation Phys-Chimie										
CCP PSI Physique et Chimie	•		•	•		•			•	
CCP PSI Modélisation numérique		•								
Centrale MP Physique et Chimie 1		•		•		•			•	
Centrale MP Physique et Chimie 2			•	•					•	
Centrale PC Physique 1				•			•	•		
Centrale PC Physique 2		•	•			•	•			
Centrale PSI Physique et Chimie 1	•		•						•	
Centrale PSI Physique et Chimie 2				•	•	•		•	•	•
Mines MP Physique 1	•					•			•	
Mines MP Physique 2			•			•			•	
Mines PC Physique 1	•					•	•		•	
Mines PC Physique 2	•					•	•	•		
Mines PSI Physique 1	•					•	•		•	
Mines PSI Physique 2	•						•			
X/ENS MP Physique						•		•		
X MP Physique et SI	•					•		•		
X PC Physique A						•				•
X/ENS PC Physique B			•			•			•	

Sommaire

		Énoncé	Corrigé
	Concours Communs Polytechniques		
Physique	**Une autre voie vers la fusion thermonucléaire. Mesure de l'épaisseur et de l'indice d'une lame.** optique, électromagnétisme, électrocinétique	**11**	**29**
Physique et Chimie	**Les aciers inoxydables et la corrosion. Autour de l'eau.** thermodynamique, cristallographie, courbes courant-potentiel, diagrammes E-pH, thermodynamique	**47**	**63**
	Centrale-Supélec		
Physique et Chimie 1	**Loi de Moore.** électrocinétique, cristallographie, modèle de Drude, diffusion thermique	**78**	**90**
Physique et Chimie 2	**Contrôle non destructif et alliage. Intégrité et structure d'alliages d'aluminium en aéronautique.** électromagnétisme, électrocinétique, oxydoréduction, cristallographie, solutions aqueuses, courbes courant-potentiel, diagrammes E-pH	**108**	**122**

Mines-Ponts

Physique 1	**Aspects de la propulsion spatiale.** thermodynamique, mécanique, électromagnétisme	**137**	**143**
Physique 2	**Nature de la gravitation.** mécanique, électromagnétisme	**157**	**165**
Chimie	**Métallurgie du lithium.** cristallographie, solutions aqueuses, oxydoréduction, courbes courant-potentiel, thermodynamique	**180**	**186**

Polytechnique-ENS

Physique	**Propagation d'ondes le long d'une chaîne de pendules couplés** mécanique, physique ondulatoire	**194**	**202**
Physique et Sciences de l'ingénieur	**Ralentissements et freinages.** mécanique du point, mécanique du solide, régimes transitoires	**222**	**230**

Formulaires

Constantes physiques	**251**
Constantes chimiques	**248**
Formulaire d'analyse vectorielle	**252**
Classification périodique	**256**

Sommaire thématique de chimie

2015

	Cristallographie	Solutions aqueuses	Cinétique chimique	Oxydoréduction	Diagrammes E-pH	Courbes courant-potentiel	Thermodynamique	Mélanges binaires	Chimie organique	Orbitales moléculaires	Chimie de coordination
e3a PSI Physique et Chimie							•				
CCP MP Physique et Chimie	•				•	•	•				
CCP PC Chimie	•	•	•				•	•	•	•	•
CCP PC Modélisation Phys-Chimie											
CCP PSI Physique et Chimie				•		•					
Centrale MP Physique et Chimie 1	•										
Centrale MP Physique et Chimie 2	•	•		•	•	•					
Centrale PC Chimie	•			•	•				•	•	•
Centrale PSI Physique et Chimie 1	•			•							
Centrale PSI Physique et Chimie 2											
Mines MP Chimie	•	•		•		•	•				
Mines PC Chimie		•	•	•	•				•		
Mines PSI Chimie	•	•		•		•	•				
X/ENS PC Chimie			•	•			•		•		

SESSION 2015 **MPPH008**

CONCOURS COMMUNS POLYTECHNIQUES

EPREUVE SPECIFIQUE - FILIERE MP

PHYSIQUE

Durée : 4 heures

N.B. : le candidat attachera la plus grande importance à la clarté à la précision et à la concision de la rédaction. Si un candidat est amené à faire une erreur qui peut lui sembler être une erreur d'énoncé il le signalera sur sa copie et devra poursuivre sa composition en expliquant les raisons des initiatives qu'il aura été amené à prendre.

Les calculatrices sont interdites

Les applications numériques seront réalisées de manière approchée avec un nombre de chiffres significatifs approprié.

PROBLEME I

Données

Permittivité électrique du vide $\varepsilon_0 = \dfrac{1}{36\pi\ 10^9}$ F.m^{-1}

Perméabilité magnétique du vide $\mu_0 = 4\pi\ 10^{-7}$ H.m^{-1}

Pour les calculs numériques, on donne les valeurs approchées

$\ln 1{,}1 \cong 0{,}13$ $\ln 3 \cong 1{,}1$ $\ln 7{,}1 \cong 2{,}0$ $\ln 40 \cong 3{,}7$.

Ce problème se divise en quatre parties : la première partie définit l'inductance dans une configuration coaxiale ; la deuxième partie est une étude de documents présentés en annexes sur les puissances pulsées ; la troisième partie s'intéresse au flux magnétique ; la quatrième partie concerne l'optimisation du dispositif de compression de flux Les trois premières sont totalement indépendantes. La résolution de la quatrième partie nécessite les résultats de la première partie.

Une autre voie vers la fusion thermonucléaire : les Z machines

Première partie - Inductance dans une configuration coaxiale

Dans un repère cartésien $\left(O, \vec{e}_x, \vec{e}_y, \vec{e}_z\right)$, un câble coaxial, considéré comme infiniment long et placé dans un milieu de perméabilité magnétique μ_0, est formé de deux armatures cylindriques de

mÿme axe z ï¿½(Ï½gure 1). Lÿ½armature intÿ½rieure (lÿ½me) est un c ylindre creux de rayon a ; lÿ½armature extÿ½rieure (la gaine) est un cylindre creux de rayo n b. Le courant continu dÿ½intensitÿ½ I qui circule dans lÿ½me dans le sens de $\vec{e}_z$ revient avec la mÿ½me intensitÿ½ dans la gaine selon $-\vec{e}_z$; ce cÿ½ble constitue ainsi un circuit fermÿ½.

A un point M de lÿ½espace, on associera les coordonnÿ½es cylindri ques (ρ, ϕ, z) et la base orthonormÿ½ directe cylindrique $\%_{cyl} = \left(\vec{e}_\rho, \vec{e}_\phi, \vec{e}_z\right)$.

I.1.a) Exploiter les symÿ½ries et les invariances de la distribution d e courant pour dÿ½terminer lÿ½orientation du champ magnÿ½tostatique $\vec{B}(M)$ crÿ½ÿ½ par ce cÿ½ble ainsi que les variables dont il peut dÿ½pendre en un point M quelconque de lÿ½espace.

I.1.b) Donner la valeur de $\vec{B}(M)$ pour un point M intÿ½rieur lÿ½me $(\rho < a)$ ou extÿ½rieur ÿ½ la gaine $(b < \rho)$. Justifier.

I.1.c) Dans la base $\%_{cyl}$, exprimer le champ magnÿ½tostatique $\vec{B}(M)$ crÿ½ÿ½ par ce cÿ½ble en tout point M situÿ½ÿ½ à la distance ρ $(a < \rho < b)$ de son axe.

I.

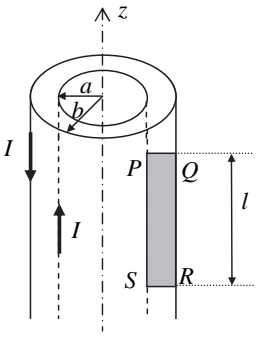

Figure 1 - Repriÿ½sentation schÿ½matique d'un cÿ½ble coaxial. Surface rectangulaire $(PQRS)$ comprise entre l'ÿ½me et la gaine.

2.a) Calculer le flux de $\vec{B}(M)$ ÿ½ travers la surface rectangulaire $(PQRS)$ correspondant ÿ½ une longueur l du cÿ½ble, reprÿ½sentÿ½ sur la figure 1 et orientÿ½ dans le sens de $+\vec{e}_\phi$.

I.2.b) Rappeler lÿ½expression gÿ½nÿ½rale qui lie le flux de $\vec{B}(M)$ ÿ½ lÿ½inductance propre (ou coefficient dÿ½ auto-inductance) et en dÿ½duire lÿ½inductance L dÿ½une longueur l du cÿ½ble en fonction de μ_0, l, a et b.

I.2.c) Application numÿ½rique pour un cÿ½ble standard : calculer L si : $l = 1$ m, $a = 1$ mm, $b = 3$ mm.

I.2.d) Application numÿ½rique pour un dispositif ÿ½ compression de flux qui sera dÿ½veloppÿ½ en troisiÿ½me et quatriÿ½me parties de ce problÿ½me : calculer L si : $l = 66$ mm, $a = 1{,}0$ mm, $b = 40$ mm.

Deuxiï ÿ½me partie - Contexte des hautes puissances pulsï ÿ½s

Etude des documents prï ÿ½sentï ÿ½ en annexes 1, 2 et 3 (pages 6 ï ÿ½2)

I.3.a) Dÿ½crire en deux ÿ½inq lignes le phÿ½nomÿ½ne physique de striction magnÿ½tique et ses causes.

I.3.b) Dÿ½crire en deux ÿ½inq lignes le phÿ½nomÿ½ne physique de Z -pinch.

I.3.c) Expliquer en deux ÿ½inq lignes et ÿ½partir de vos connaissances per sonnelles, en quoi le Z-pinch sÿ½approche des conditions favorables pour la fus ion thermonucliÿ½ire contrÿ½lÿ½e.

I.4.a) Dÿ½crire sommairement en une ÿ½deux lignes les deux actions nÿ½ ssaires ÿ½un fonctionnement optimal dÿ½une machine ÿ½hautes puissances pulsÿ½ es.

I.4.b) Pour une machine capable de stocker une ÿ½nergie de 1 MJ et de la dÿ½livrer en un temps caractÿ½ristique de 100 ns, donner la puissance mise en j eu. Comparer avec lÿ½ordre de grandeur de la puissance moyenne dÿ½livrÿ½ par un rÿ½ac ur conventionnel de centrale nucliÿ½ire.

Troisième partie - Principe de conservation du flux magnétique et amplification en courant

Cas d'un circuit inductif indéformable

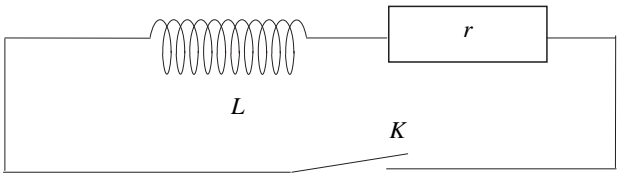

Figure 2 - Circuit inductif modélisé par une inductance et une résistance en série.

On s'intéresse à l'évolution libre d'un circuit inductif. Initialement, le circuit inductif est alimenté par un générateur (interrupteur K ouvert). A l'instant $t = 0$, le générateur est déconnecté, l'interrupteur K est fermé. Le circuit inductif est parcouru par un courant d'intensité $i(t)$. On adopte le modèle simple de l'association en série d'une inductance L et d'une résistance r, comme représenté sur la figure 2.

I.5.a) Etablir l'équation différentielle à laquelle obéit l'intensité $i(t)$ dans le circuit après l'instant initial.

I.5.b) Résoudre cette équation en tenant compte des conditions initiales.

I.5.c) Tracer l'allure de $i(t)$ et identifier sur le graphe le temps caractéristique dont on donnera l'expression en fonction de r et L.

I.5.d) Si on néglige les pertes dans le circuit inductif (donc $r \to 0$), quelle hypothèse peut-on légitimement faire sur l'intensité ?

On supposera cette hypothèse réalisée pour la suite de cette troisième partie.

I.5.e) En déduire la conservation du flux magnétique à travers le circuit inductif au cours du temps pour ce circuit supposé indéformable.

I.5.f) Conclure sur la force électromotrice d'induction $e_i(t)$ de ce circuit.

Cas d'un circuit déformable

On s'intéresse à présent à un circuit inductif dont on fait varier la géométrie et au sein duquel on néglige les pertes. On remarque alors que $L(t)$ varie au cours du temps et que $r \approx 0\,\Omega$. Par le même raisonnement que précédemment, ce circuit est parcouru par un courant d'intensité $i(t)$ à l'instant initial.

I.6.a) Justifier que la force électromotrice d'induction est nulle à tout instant.

I.6.b) En déduire la conservation du flux magnétique au cours du temps pour ce circuit déformable.

I.6.c) En vous appuyant sur l'expression de L obtenue en **I.2.b)**, proposer une évolution de la géométrie radiale du dispositif (paramètres a et b) permettant d'obtenir une élévation de l'intensité du courant bien au-delà de sa valeur I_0 initiale.

CCP Physique MP 2015 — Corrigï¿½

Ce corrigï¿½ est proposï¿½ par Vincent Freulon (Professeur en CPGE) ; il a ï¿½ï¿½ relu par Louis Salkin (Professeur en CPGE) et Cyril Jean (ENS Ulm).

Ce sujet est constituï¿½ de deux problï¿½mes indï¿½pendants. Le premier porte sur l'ï¿½lectromagnï¿½tisme et l'ï¿½lectrocinï¿½tique ; il se propose d'ï¿½tudier une technique envisagï¿½ pour rï¿½aliser des expï¿½riences de fusion nucléaire. Le second porte sur l'optique ; l'objectif est de prï¿½senter deux mï¿½thodes de dï¿½termination de l'indice optique et de l'ï¿½paisseur d'une lame de verre.

- Le premier problï¿½me débute par l'ï¿½tablissement de l'expression de l'inductance linï¿½ique d'un cï¿½ble coaxial. S'ensuit une analyse documentaire dont l'objectif est d'introduire la technique de fusion qui fait l'objet de la suite du problï¿½me. Celle-ci utilise un dispositif dont la géométrie est semblable ï¿½ celle du cï¿½ble coaxial. On cherche ï¿½ comprendre en quoi l'induction magnétique conduit ï¿½ un chauffage et de compression de la matiï¿½re, qui est nï¿½cessaire ï¿½ la fusion. On conclut cette ï¿½tude en s'interrogeant sur les valeurs des paramï¿½tres ï¿½ choisir pour optimiser la compression et l'ï¿½nergie libérée ï¿½ via cette technique de fusion.
- C'est par des rappels sur les lois de Snell-Descartes que s'ouvre le second problï¿½me. On ï¿½tablit d'abord la relation de conjugaison d'une lame d'indice optique n, dans les conditions de Gauss. L'ï¿½tude d'un viseur ï¿½frontal fixe est ensuite proposï¿½. Sur ce viseur, on ajoute un dispositif, utilisï¿½ dans les goniomï¿½tres, pour effectuer le réglage de la lunette. On montre alors qu'en assemblant ces deux dispositifs, on est capable de mesurer avec une prï¿½cision accrue le déplacement d'un objet rï¿½trécissant placé devant la lunette. En positionnant une lame de verre devant la lunette, on accï¿½de ainsi ï¿½ son indice optique. Enfin, la dernière partie propose d'effectuer cette mesure en combinant l'observation de franges d'interférence sur un écran et l'analyse d'un spectre cannelé.

Le premier problï¿½me est assez facile, contrairement au second où l'assemblage des différents éléments optiques (lentilles, miroirs, lame) et la convention d'orientation des axes optiques compliquent grandement la résolution. Même lorsque l'énoncé ne le demande pas, il est indispensable de prendre le temps de tracer des schémas optiques propres pour faciliter les calculs.

Indications

Partie I

I.1.a L'angle dï¿½signe l'azimut (notï¿½ ordinaire , en coordonnï¿½ cylindriques).

I.3.a Montrer que la force de Laplace subie par le conducteur est radiale.

I.5.d On nï¿½lige les pertes, donc il n'y a plus de dissipation.

I.5.e Puisque i est constant, que dire de ?

I.6.a Utiliser le circuit ï¿½lectrique ï¿½quivalent au circuit en l'absence de rï¿½sistance.

I.9.c Le coï¿½ï¿½ï¿½ï¿½ E s'ï¿½crit

$$E = E_f - E_0 = \frac{E_f}{E_0} - 1 \quad E_0$$

I.10.c Le transfert d'ï¿½nergie est optimum lorsque $E = E_{disp}$.

Partie II

II.5 ï¿½tablir la relation de conjugaison pour chaque dioptre plan en utilisant des relations de trigonomï¿½trie.

II.8 Dï¿½composer $\overline{O_2O_1}$ en $\overline{O_2O_1} = f_2 + \overline{F_2A} + f_1$.

II.11.b Contrairement ï¿½ce qui figure dans l'ï¿½noncï¿½ $\overline{M_iL_s} = -100$ mm.

II.11.c Introduire , l'image de R par L_3. Relier $\overline{F_3}$, $\overline{F_3R}$, f_3, et $\overline{F_2R}$, $\overline{F_2}$, f_2.

II.11.d Il apparaï¿½ que $\overline{O_3R} = f_3$, donc l'image de R par L_3 est ï¿½ infini.

II.11.e Utiliser le caractï¿½ afocal du systï¿½me et appliquer le thï¿½orï¿½me de Thalï¿½

II.12.a L'ï¿½noncï¿½ comporte une erreur. Il faut lire « R sert d'objet au systï¿½me {miroir M_0+lentille L_2} ». Dans les conditions d'ï¿½ude, $\overline{F_2R} = -\overline{F_2A}$.

II.12.b Cette fois, $\overline{F_2R} = -\overline{F_2A} - 2e$.

II.13.c On peut accoler le miroir M_0 et la lame, puis tracer la marche d'un rayon lumineux.

II.13.d En utilisant la question II.5, montrer que

$$\overline{F_2R} = -\overline{F_2A} - 2e \quad 1 - \frac{1}{n}$$

II.16.d L'ï¿½noncï¿½ comporte une erreur, la formule demandï¿½e st :

$$-\frac{e}{f} \frac{x}{\overline{n^2 - 1/2}} =$$

II.17.a Introduire un entier k et raisonner sur la (k − p)-ï¿½me longueur d'onde ï¿½teinte, notï¿½ $_p$.

Problï¿½me I

Les notations de la base cylindrique, introduites par l'ï¿½noncï¿½, sont celles utilisï¿½ outre-Atlantique. L'angle représente alors l'azimut (que l'on désigne usuellement par la lettre en Europe). Il ne faut pas se laisser dï¿½outer par ce changement de notation.

I.1.a Notons M un point quelconque de l'espace. Le plan contenant M et l'axe z z est plan de symï¿½trie pour la distribution de courant. Comme $\vec{B}$ est un vecteur axial, $\vec{B}(M)$ est normal ï¿½ce plan donc

$$\boxed{\vec{B}(M) \text{ est portï¿½ par } \vec{e}\ .}$$

La distribution de courant est invariante par translation selon l'axe z z donc la norme du champ magnï¿½tique est indï¿½pendante de z. Il y a ï¿½galement invariance par rotation autour de cet axe donc la norme de $\vec{B}$ est ï¿½galement indï¿½pendante de la coordonnï¿½ . Il s'ensuit que

$$\boxed{\vec{B}(M) = B(\ )\,\vec{e}}$$

Une erreur rï¿½pandue consiste ï¿½crire que l'invariance par r otation autour de l'axe z z implique l'indï¿½pendance du vecteur $\vec{B}$ ï¿½ la coordonnï¿½ . Cela est faux : seule la norme de $\vec{B}$ ne dï¿½pend pas de . On peut s'en convaincre en remarquant que lorsque varie, le vecteur $\vec{B}$ tourne. Comme sa direction change, le vecteur, lui, n'est pas invariant par rotation autour de z z.

I.

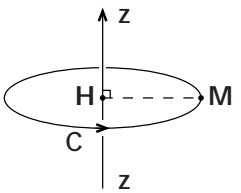

1.b Soit H le projï¿½ orthogonal de M sur l'axe z z. Considï¿½ons le cercle C de rayon HM, de centre H, contenu dans le plan perpendiculaire ï¿½ z z et contenant H. Ce contour constitue un lacet fermï¿½ sur lequel on applique le thï¿½orï¿½me d'Ampï¿½re :

$$\oint_C \vec{B}\cdot\vec{d} = \mu_0\, I_{enlacï¿½}$$

oï¿½ $I_{enlacï¿½}$ est le courant enlacï¿½ par C. On a

$$< a,\quad I_{enlacï¿½} = 0$$

$$> b,\quad I_{enlacï¿½} = I - I = 0$$

Dans les deux cas, $\oint_C \vec{B}\cdot\vec{d} = 0$

Le long de C, $\vec{d}$ est portï¿½ par $\vec{e}$ donc

$$\oint_C B(\ )\,d = 0$$

Comme l'intï¿½gration sur ce contour s'e ectue ï¿½ = HM constant,

$$B(\ )\oint_C d = B(\ )\,2 = 0$$

ce qui impose $\boxed{\vec{B}(M) = \vec{0} \text{ lorsque } < a \text{ ou } > b.}$

I.1.c Ici $I_{enlacï¿½} = I$, $\quad \oint_C \overline{B} \cdot \overline{d} = B(\ )2 \quad = \mu_0 I$

Il s'ensuit que $\boxed{\overline{B}(M) = \frac{\mu_0 I}{2}\overline{e}}$ (pour a < < b)

I.2.a Notons le flux de $\overline{B}$ ï¿½ travers la surface considï¿½. Par dï¿½finition,

$$= \iint_{PQRS} \overline{B} \cdot d\overline{S} = \int_{z_S}^{z_P} dz \int_a^b B(\ )d$$

Injectons l'expression obtenue ï¿½ la question prï¿½cï¿½dente :

$$= \frac{\mu_0 I}{2} \int_a^b \frac{d}{}$$

Ainsi, $\boxed{= \frac{\mu_0 I}{2} \ln \frac{b}{a}}$

I.2.b L'inductance propre L est le coe cient de proportionnalitï¿½ entre le flux propre et l'intensitï¿½ qui gï¿½nï¿½re le champ magnï¿½tique $\overline{B}$ propre. Formellement,

$$\boxed{= L I}$$

De la question prï¿½cï¿½dente, on dï¿½duit que

$$\boxed{L = \frac{\mu_0}{2} \ln \frac{b}{a}}$$

I.2.c ï¿½valuons l'expression prï¿½cï¿½dente :

$$\boxed{L = 2 \ln 3 \times 10^{-7} = 2{,}2.10^{-7}\ \text{H}}$$

Cette valeur est bien celle de l'inductance d'un cï¿½ble coaxi al de longueur 1 m, utilisï¿½ en travaux pratiques.

I.2.d Cette fois, $\boxed{L = 1{,}32 \ln 40 \times 10^{-8} = 4{,}9.10^{-8}\ \text{H}}$

I.

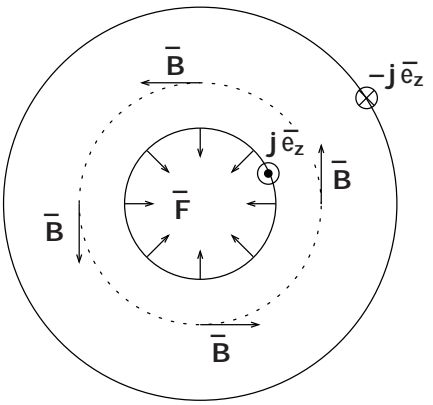

3.a D'aprï¿½s la question I.1.a, le champ magnï¿½tique $\overline{B}(M)$ en point M du cylindre est selon $\overline{e}$. Notons $\overline{} = j\,\overline{e_z}$ le vecteur densitï¿½ de courant ï¿½lectrique dans le cylindre. L'ï¿½lï¿½ment de volume d du cylindre, situï¿½ en M, est alors soumis ï¿½ la force $d\overline{F}_{Laplace}$:

$$d\overline{F}_{Laplace} = d\ \overline{} \quad \overline{B}(M) = -j\,d\ \ B(M)\,\overline{e}$$

La force de Laplace est radiale et centripï¿½te. C'est elle qui est responsable de l'e et de compression dï¿½ï¿½ dans l'annexe 1. Les forces de Laplace conduisent ï¿½ une compression du conducteur central.

CCP Physique et Chimie MP 2015 — Corrigé

Ce corrigé est proposé par Tiphaine Weber (Enseignant-chercheur à l'université) et Tom Morel (Professeur en CPGE) ; il a été relu par Claire Besson (Docteur en chimie), Hélène Thibierge (Professeur en CPGE), Alexandre Hérault (Professeur en CPGE) et Vincent Freulon (Professeur en CPGE).

Ce sujet est constitué de deux problèmes indépendants : le problème de chimie s'intéresse à l'eau et du chrome sur la corrosion des aciers ; le problème de physique porte sur l'eau et sur des problèmes de diffusion thermique lorsqu'on l'utilise comme fluide caloporteur.

- Une courte première partie s'intéresse aux propriétés atomiques de l'élément chrome, avec des questions qui restent très classiques.
- La deuxième partie traite de la corrosion des aciers chromés. Ses trois sous-parties indépendantes utilisent le diagramme E-pH du chrome, les courbes courant-potentiel d'un acier et la structure cristallographique du carbure de titane.
- La troisième et dernière partie de chimie étudie d'un point de vue thermodynamique la formation des carbures de chrome. Après le calcul de constantes d'équilibre, le déplacement d'un équilibre de réduction en fonction des conditions imposées par l'utilisateur est discuté.
- La quatrième partie est consacrée à une étude thermodynamique de l'eau en travaillant d'abord sur le diagramme de phase pression/température puis sur l'allure des isothermes dans le diagramme d'Amagat. Cette partie s'appuie uniquement sur des notions simples de première année.
- Une brève étude d'un échangeur thermique est réalisée dans une cinquième partie. En partant du premier principe de la thermodynamique pour un système ouvert, on détermine le débit massique de l'eau dans l'échangeur puis on calcule le taux de création d'entropie par unité de temps pour ce système ouvert. Une bonne compréhension des systèmes ouverts est à traiter cette partie.
- Enfin, la sixième partie s'intéresse à l'isolation thermique d'une canalisation cylindrique en prenant en compte un transfert conducto-convectif sur sa surface latérale. Le but est de trouver la relation entre les puissances dissipées avec et sans isolation. Cette partie repose entièrement sur le cours de diffusion thermique de seconde année.

Dans l'ensemble, ce problème comporte un grand nombre de questions proches du cours auxquelles il est nécessaire de pouvoir répondre rapidement. Il est également à noter qu'un certain nombre de données de l'énoncé pour les parties I.B et I.C, sont inutiles pour résoudre ce problème, ce qui ne doit pas désabuser.

Indications

Problème I

I.2 Établir la configuration électronique du molybdène. Le chrome étant situé dans la même colonne, il possède la même configuration de valence.

I.6 Calculer le degré d'oxydation du chrome dans chacune des espèces, puis écrire les équilibres entre espèces de même degré d'oxydation afin de déterminer celles qui sont majoritaires en milieu acide.

I.7 Exprimer les potentiels d'oxydation et de réduction de l'eau en fonction du pH.

I.8 Dans une eau aérée la présence de dioxygène dissous augmente le potentiel de la solution par rapport à une eau désaérée.

I.11 La corrosion s'accompagne de la production d'électrons et donc de l'apparition d'un courant.

I.12 D'après le diagramme potentiel-pH du chrome, quelles réactions peuvent se produire à pH = 6 pour des valeurs élevées de potentiel ?

I.13 La précipitation de carbure de chrome dans les joints entraîne l'apparition d'une pile de concentration dans le grain.

I.15 Passer par le calcul de la quantité d'électrons impliqué dans la corrosion pendant l'intervalle de temps t.

I.18 Compter chaque type d'atomes dans la structure représentée.

I.22 Combiner les réactions (1) et (2).

I.24 Comment le changement de température modifie-t-il la valeur de $_rG_3$?

I.25 Raisonner sur $_rG_3$.

Problème II

II.1.c La pression exercée par les patins vaut Mg/S avec M la masse de la personne et S la surface des lames des patins.

II.4.b Écrire le premier principe des systèmes ouverts pour un système fermé à l'air constituée l'échangeur et des masses entrante et sortante .

II.5.a Utiliser le deuxième principe pour le système fermé entre t et t + dt en introduisant les entropies entrante et sortante sous la forme

$$_k d_k s_k dt$$

II.8.e Reconnaître une équation différentielle à variables séparables.

II.9 Introduire l'expression de P_{th} dans celle de $P_{th,isolant}$ en utilisant le résultat de la question II.8.f.

I. Les aciers inoxydables et la corrosion

I.1 Les trois règles quantiques permettant d'établir la configuration électronique d'un atome sont :

- La règle de Klechkowski qui indique que les orbitales atomiques sont remplies par ordre croissant de n + et par n croissant en cas d'égalité.
- Le principe d'exclusion de Pauli, selon lequel deux électrons ne peuvent pas avoir le même quadruplet de nombres quantiques, qui entraîne qu'il ne puisse pas y avoir plus de deux électrons (de spins opposés) par orbitale atomique.
- La règle de Hund qui implique que, dans une sous-couche, le maximum d'orbitales atomiques sont occupées par des électrons de spins parallèles.

I.2 En appliquant ces règles à l'atome de molybdène, qui contient 42 électrons, on trouve la configuration électronique suivante :

$$Mo : 1s^2\,2s^2\,2p^6\,3s^2\,3p^6\,4s^2 3d^{10}\,4p^6\,5s^2\,4d^4$$

Le chrome étant situé juste au-dessus du molybdène dans la classification périodique, il possède la même configuration électronique de valence (i. e. le même nombre d'électrons dans la couche de plus grand n, et les sous-couches partiellement remplies) pour la valeur de n inférieure.

$$\boxed{Cr : 1s^2\,2s^2\,2p^6\,3s^2\,3p^6\,4s^2 3d^4}$$

Le chrome contient donc Z = 24 électrons. Il possède 6 électrons de valence et sa couche de n = 4 est partiellement remplie. Il est par conséquent situé dans la quatrième ligne et la sixième colonne de la classification périodique.

I.3 En réalités les sous-couches semi-pleines, avec des électrons de spin tous parallèles sont particulièrement stables et la configuration électronique la plus stable pour le chrome correspond à celle où un électron de l'orbitale 4s est promu dans l'orbitale 3d afin de n'avoir que des sous-couches pleines ou semi-pleines.

$$\boxed{Cr : 1s^2\,2s^2\,2p^6\,3s^2\,3p^6\,4s^1 3d^5}$$

I.4 Des isotopes sont des nucléides d'un même élément, c'est-à-dire formés d'un même nombre de protons (même numéro atomique Z) mais d'un nombre de neutrons, et donc de nucléons (nombre de masse atomique A) différent. Les noyaux des isotopes du chrome sont ainsi constitués de

^{50}Cr :	24 protons	et	50 − 24 = 26 neutrons
^{52}Cr :	24 protons	et	52 − 24 = 28 neutrons
^{53}Cr :	24 protons	et	53 − 24 = 29 neutrons
^{54}Cr :	24 protons	et	54 − 24 = 30 neutrons

I.5 La masse atomique d'un élément dans son état naturel est la moyenne des masses atomiques des différents isotopes pondérée par leur abondance, soit

$$\boxed{m_{Cr} = 52{,}0 \text{ u.m.a}}$$

> Dans la deuxième partie de la question, il était demandé de calculer la masse molaire du chrome naturel en u.m.a. Or l'u.m.a est une unité de masse, et pas une unité de masse molaire. On peut supposer que l'auteur attendait

le calcul de la masse molaire du chrome en $g.mol^{-1}$. Sachant que la masse molaire du carbone ^{12}C est de $M(^{12}C) = 12{,}0\ g.mol^{-1}$ et que par définition

$$1\ u.m.a = \frac{1}{12} m(^{12}C) = \frac{M(^{12}C)}{12\,N_A}$$

alors $$M_{Cr} = m_{Cr}\,N_A = 52{,}0\ g.mol^{-1}$$

I.6 Le diagramme potentiel-pH du chrome fait intervenir 6 espèces dans lesquelles le degré d'oxydation du chrome est

$Cr_{(s)}$	$Cr^{2+}{}_{(aq)}$	$Cr^{3+}{}_{(aq)}$	$Cr_2O_{3(s)}$	$Cr_2O_7{}^{2-}{}_{(aq)}$	$CrO_4{}^{2-}{}_{(aq)}$
0	+II	+III	+III	+VI	+VI

Dans le diagramme, plus le potentiel augmente plus le degré d'oxydation de l'espèce majoritaire (ou existante pour les solides) est élevé. De plus, d'après les équations de formation de Cr_2O_3 et $CrO_4{}^{2-}$ à partir, respectivement, de Cr^{3+} et $Cr_2O_7{}^{2-}$

$$2\,Cr^{3+}{}_{(aq)} + 6\,OH^-{}_{(aq)} = Cr_2O_{3(s)} + 3\,H_2O$$

et $$Cr_2O_7{}^{2-}{}_{(aq)} + 2\,OH^-{}_{(aq)} = 2\,CrO_4{}^{2-}{}_{(aq)} + H_2O$$

on voit que ces espèces prédominent en milieu basique. Les domaines correspondent donc aux espèces suivantes :

A	B	C	D	E	F
$Cr_2O_7{}^{2-}{}_{(aq)}$	$CrO_4{}^{2-}{}_{(aq)}$	$Cr^{3+}{}_{(aq)}$	$Cr_2O_{3(s)}$	$Cr^{2+}{}_{(aq)}$	$Cr_{(s)}$

I.7 Le domaine de stabilité de l'eau est limité pour les potentiels négatifs par la réduction des protons en dihydrogène :

$$2\,H^+{}_{(aq)} + 2\,e^- = H_{2(g)}$$

Le potentiel associé à cette demi-équation électronique s'écrit d'après la loi de Nernst

$$\boxed{E_{H^+/H_2} = E_{H^+/H_2} + \frac{RT}{2\,F} \ln \frac{a_{H^+}{}^2}{a_{H_2(g)}} = -0{,}06\,pH \quad (\text{en V})}$$

Pour les potentiels positifs, la frontière correspond à l'oxydation de l'eau, que l'on écrit, conventionnellement, dans le sens de la réduction du dioxygène :

$$O_{2(g)} + 4\,H^+ + 4\,e^- = 2\,H_2O$$

avec $$\boxed{E_{O_2/H_2O} = E_{O_2/H_2O} + \frac{RT}{4F} \ln \frac{a_{H^+}{}^4}{a_{O_2(g)}} = 1{,}23 - 0{,}06\,pH \quad (\text{en V})}$$

Les équations de ces frontières faisant intervenir des espèces gazeuses, leur pression partielle est fixée, par convention, à la pression standard $P^\circ = 1$ bar pour leur tracé.

I.8 En milieu anoxique, pauvre en oxygène, le potentiel de l'eau est faible, proche de la limite de stabilité inférieure. Le chrome peut donc s'oxyder en ions $Cr^{3+}{}_{(aq)}$ (domaine C) pour des pH inférieurs à 2,8 et en oxyde solide $Cr_2O_{3(s)}$ (domaine D) pour des pH supérieurs. En revanche, dans une eau aérée, le potentiel de la solution

Centrale Physique et Chimie 1 MP 2015 — Corrigï¿½

Ce corrigï¿½ est proposï¿½ par Valentin Raban (ENS Lyon) ; il a ï¿½ï¿½ relu par Tom Morel (Professeur en CPGE) et Stï¿½phane Ravier (Professeur en CPGE).

Le sujet propose d'ï¿½tudier di ï¿½rents aspects de la physique des ordinateurs. Il est composï¿½ de quatre parties indï¿½pendantes.

- La premiï¿½re porte sur un convertisseur analogique-numï¿½rique, dont une application typique est de transformer un son en une suite de 0 et de 1 sur un CD. Les raisonnements et les calculs d'ï¿½lectrociniï¿½que restent simples mais il faut prendre le temps de bien comprendre les ï¿½ï¿½ents du montage.
- La deuxiï¿½me partie ï¿½tudie les bandes de conduction et de valence du cuivre et du silicium, deux matï¿½riaux qui interviennent dans la fabrication des ordinateurs.
- La troisiï¿½me partie aborde la conduction ï¿½lectrique dans les solides. On y ï¿½tudie le modï¿½le de Drï¿½de, l'effet Hall, l'influence d'un champ magnï¿½tique sur la conductivitï¿½ puis enfin le ferromagnï¿½tisme, ce qui donne l'occasion d'utiliser le facteur de Boltzmann, et la magnï¿½tï¿½sistance gï¿½ante, qui est au cï¿½ur de la technologie des disques durs.
- La quatriï¿½me partie s'intï¿½resse ï¿½ la tempï¿½rature d'un processeur et ï¿½ son refroidissement par un radiateur ï¿½ailettes.

Ce sujet variï¿½ et motivant n'est pas aussi long qu'il en a l'air ; une connaissance solide du cours permettait d'en traiter une bonne partie. Les trois questions non guidï¿½es (repï¿½rï¿½es par une barre verticale dans l'ï¿½noncï¿½ ï¿½ï¿½ nï¿½cessitaient de discerner les donnï¿½es ï¿½ï¿½lement utiles plutï¿½ que la mise en ï¿½uvre d'outils lourds.

Indications

Partie I

I.B.1.a Tracer $u_2(t)$ aide à visualiser l'approximation proposée.

I.B.2.a Le compteur s'arrête lorsque u_2 passe par 0. Supposer t_2 .

I.C.1 Choisir un comparateur et étudier ses entrées, puis généraliser.

I.E.1 Se souvenir de la gamme des fréquences audibles.

I.E.2 Penser au critère de Shannon.

I.F Utiliser les informations apportées par le diagramme est une manière intéressante de conclure sur la nature du filtre. Déterminer ensuite graphiquement la fréquence f_0. Évaluer enfin la fonction de réponse en f_0 pour obtenir le facteur de qualité.

Partie II

II.A.1 La sous-couche 3d est remplie.

II.B.1 Pour une population d'électrons, F représente le taux d'occupation des niveaux d'énergie.

II.C.1.a Utiliser la masse volumique.

II.C.2.b Représenter F pour le silicium, pour comprendre l'e et de la température.

Partie III

III.A.2.b La direction après le choc est aléatoire.

III.C.2 On se place en régime stationnaire.

III.E.1 Remarquer que j_y est nécessairement nul.

III.G.2 Utiliser la distribution de Boltzmann.

III.H Commencer par déterminer la « taille » d'un octet.

Partie IV

IV.A.3 La puissance thermique est l'intégrale sur la surface de la densité de courant.

IV.C Atteindre la température de fusion est un critère de destruction.

IV.D.1 Ne pas oublier les flux conducto-convectifs sur les faces latérales.

IV.E.3 Les droites horizontales sur le diagramme (P, v) sont les isothermes de changement d'état.

Loi de Moore

I. Numérisation avant stockage

I.A.1 La précision maximale est l'écart entre deux bips. On a donc, avec cette horloge, une précision

$$\boxed{t = \frac{1}{f_{ck}} = 1 \text{ ns}}$$

I.A.2.a La masse d'un circuit électrique est la référence des potentiels . Elle est arbitraire puisque seule la tension, qui est une différence de potentiels, est pertinente physiquement. Le potentiel de la masse est choisi nul : $V_M = 0$.

> Ne pas confondre avec la terre. Cette dernière désigne un point relié physiquement au sol par un câble électrique (par exemple par la fiche mâle d'une prise murale).

I.

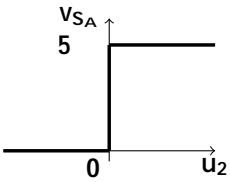

A.2.b Le point 4 est à la masse, donc $V_{(4)} = 0$, et on a $V_{(3)} = u_2$. Ainsi, v_{S_A} est au niveau bas (0 V) lorsque $u_2 < 0$ et au niveau haut (5 V) lorsque $u_2 > 0$.

I.

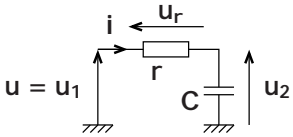

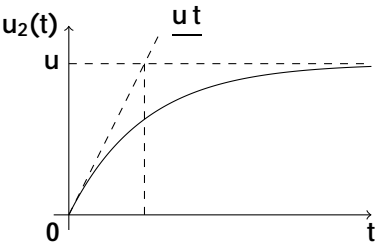

A.3 Relions u_2 et u_1. Le comparateur A a une impédance d'entrée infinie, il n'y a donc aucun courant sur ses branches d'entrée. L'intensité du courant dans la branche de la résistance est la même que celle dans la branche du condensateur. La loi des mailles donne

$$u_1 = u_r + u_2$$

De plus, $\quad u_r = r\,i \quad$ et $\quad i = C\dfrac{du_2}{dt}$

On obtient donc l'équation différentielle

$$u = r\,C\frac{du_2}{dt} + u_2$$

qui se réécrit $\quad \boxed{\dfrac{u}{} = \dfrac{du_2}{dt} + \dfrac{u_2}{} \quad \text{avec} \quad = r\,C}$

Puisque u est constante, la solution de cette équation différentielle est

$$u_2(t) = u + U\,e^{-t/}$$

avec U une constante. À $t = 0^-$, le condensateur est déchargé ce qui implique $u_2(0) = 0$, car la tension est continue aux bornes d'un condensateur. Il vient

$$U = -u$$

d'où $\quad \boxed{u_2(t) = u\ \ 1 - e^{-t/}}$

I.B.1.a Supposons que t_1 , alors nécessairement t car $t < t_1$. Faisons un développement limité à l'ordre 1 en t/ :

$$u_2(t) = u\ 1 - e^{-t/}$$

$$u\ 1 - \ 1 - \frac{t}{}$$

$$\boxed{u_2(t) \quad \frac{u\,t}{}}$$

ce qui correspond à la tangente à l'origine de la représentation graphique de u_2. Dans l'équation différentielle, supposer grand devant t_1 revient à négliger $u_2/$ devant du_2/dt de sorte que

$$\boxed{\frac{du_2}{dt} = \frac{u}{}}$$

I.B.1.b Intégrons cette équation entre 0 et t, avec $u_2(0) = 0$:

$$u_2(t) = \frac{1}{} \int_0^t u(t\ )\,dt$$

La sortie u_2 du bloc est donc l'intégrale du signal d'entrée u.

$$\boxed{\text{Le bloc B est un bloc intégrateur.}}$$

I.B.1.c Entre 0 et t_1, $u_1 = u > 0$ donc, d'après la question I.A.3, $u_2 > 0$. Ainsi, la sortie du comparateur est au niveau haut (cf. question I.A.2.b).

$$\boxed{v_{S_A} = 5\ \text{V}}$$

I.B.2.a À l'instant t_1, l'interrupteur K bascule et on a désormais $u_1 = -V_{ref}$. Supposons t_2 et intégrons à nouveau l'équation différentielle de la question I.B.1.a entre t_1 et $t_1 + t$:

$$u_2(t_1 + t) = u_2(t_1) - \frac{V_{ref}\ t}{}$$

La tension est continue aux bornes du condensateur, par conséquent

$$u_2(t_1^+) = u_2(t_1^-) = \frac{u\ t_1}{}$$

d'où

$$u_2(t_1 + t) = \frac{u\ t_1}{} - \frac{V_{ref}\ t}{}$$

Le comparateur A bascule lorsque u_2 passe par 0 et devient négatif. Le temps t_2 vérifie donc

$$u_2(t_1 + t_2) = \frac{u\ t_1}{} - \frac{V_{ref}\ t_2}{} = 0$$

soit

$$\boxed{t_2 = \frac{u\ t_1}{V_{ref}}}$$

Puisque $u < V_{ref}$, on a $t_2 < t_1$ donc t_2 en accord avec l'hypothèse de départ.

Centrale Physique et Chimie 2 MP 2015 — Corrigï¿½

Ce corrigï¿½ est proposï¿½ par Tom Morel (Professeur en CPGE) et Claire Besson (Docteur en chimie) ; il a ï¿½ï¿½ï¿½ï¿½lu par ï¿½ï¿½enne Thibierge (Professeur en CPGE), Fabrice Maquï¿½ï¿½ (Professeur agrï¿½gï¿½ï¿½ï¿½ Vincent Freulon (Professeur en CPGE) et Alexandre Hï¿½ï¿½ault (Professeur en CPGE).

Ce sujet, composï¿½ï¿½ de deux parties indï¿½ï¿½pendantes, porte sur la dï¿½ï¿½ection de dï¿½ï¿½fauts dans une structure mï¿½ï¿½allique et sur un alliage aluminium-cuivre.

- La partie de physique est consacrï¿½ï¿½ï¿½ï¿½ï¿½ï¿½ï¿½de du dispositif de contrï¿½ï¿½le non destructif par courants de Foucault. Tout d'abord, le sujet dï¿½ï¿½termine l'expression du champ magnï¿½ï¿½ique au voisinage d'une plaque mï¿½ï¿½allique ï¿½ï¿½ partir de relevï¿½ï¿½ numï¿½ï¿½ï¿½ques. Ensuite, on cherche l'expression des courants de Foucault dans la plaque pour en dï¿½ï¿½duire l'impï¿½ï¿½ï¿½ï¿½ance du systï¿½ï¿½me couplï¿½ï¿½ {bobine+plaque}. Enfin, on mesure cette impï¿½ï¿½ï¿½ance en utilisant un montage ï¿½ï¿½ï¿½ï¿½ï¿½ï¿½

Indications

Partie I

I.A.3.b Le champ créé par un solénoïde infini parcouru par un courant d'intensité I s'écrit $B = \mu_0 n I$ avec n le nombre de spires par unité de longueur.

I.B.2 Dans un conducteur, la loi d'Ohm locale s'écrit $\vec{\ } = {}_0 \vec{E}$.

I.C.1 L'ALI permet de ne pas prendre en compte la résistance interne du générateur car $i_+ = 0$. Pour mesurer L et R, on pourra écrire la loi des mailles et calculer la constante de temps et la valeur de la tension en régime permanent.

I.C.4 La puissance dissipée par effet Joule est donnée par

$$P_J = \quad \vec{\ } \cdot \vec{E}\, dV$$

I.C.5.a Écrire l'équation de Maxwell-Ampère sous forme intégrale sur un contour rectangulaire de longueur h selon (Oz) et compris entre r et $2R_b - r$ avec $r < R_b$.

I.D.4.a Déterminer l'expression de $u(t)$ en passant par la représentation complexe, puis celle de $s(t)$. Montrer que $s(t)$ s'écrit comme la somme d'un signal continu et de deux signaux sinusoïdaux de pulsations $2\ \ $.

I.D.4.b La tension $e_1(t)$ doit être déphasée de $\pm\ \ /2$ pour pouvoir isoler la partie imaginaire.

Partie II

II.A.1 Déterminer la taille des sites interstitiels. Les plus grands sont les sites octaédriques.

II.B.1.d Utiliser la loi de Nernst appliquée au couple considéré.

II.C.1.b Quelle serait la pression partielle de dioxygène à l'équilibre ?

II.C.5.a La couche d'aluminium est infranchissable par les électrons et par les ions.

II.C.5.c Pour parvenir au résultat demandé il faut d'abord calculer la quantité d'électrons échangée et en déduire la quantité d'alumine formée. Attention aux unités.

I. Contrôle non destructif (CND) par courants de Foucault

I.A.1 Le plan contenant M et l'axe (Oz) est plan d'antisymétrie de la distribution de courant. Le champ magnétique en M est donc contenu dans ce plan. Par conséquent,

$$\vec{B} = B_r(r, \ , z, t)\,\vec{e}_r + B_z(r, \ , z, t)\,\vec{e}_z$$

Le système est invariant par rotation autour de l'axe (Oz). La norme du champ magnétique ne dépend donc pas de , ainsi

$$\boxed{\vec{B} = B_r(r, z, t)\,\vec{e}_r + B_z(r, z, t)\,\vec{e}_z}$$

I.A.2 Les lignes de champ de la première simulation sont celles d'une bobine sans couplage quelconque.

$$\boxed{\text{La première carte correspond à la première simulation.}}$$

En outre, plus la fréquence augmente, plus les effets inductifs sont importants. Or, ces derniers diminuent la valeur du champ magnétique au centre du solénoïde. Pour la troisième simulation, le champ magnétique est plus intense au centre que dans la deuxième simulation. Ainsi

$$\boxed{\text{La deuxième carte correspond à la troisième simulation et la troisième carte correspond à la deuxième simulation.}}$$

I.A.3.a D'après les profils de la troisième simulation, le champ magnétique au voisinage de la plaque en x = 2,5 cm (ou bien z = 6 cm) vaut

$$\boxed{B_0 \quad 3 \cdot 10^{-3}\ \text{T}}$$

I.A.3.b D'après l'allure des lignes de champ, le champ magnétique au centre de la bobine $\vec{B}_s$ est bien colinéaire à $\vec{B}_0$. Or, le champ magnétique créé au centre s'identifie à celui d'un solénoïde infini, d'où

$$\vec{B}_s = \frac{\mu_0 N i_0}{b}\,\vec{e}_z$$

avec $N/\ _b$ le nombre de spires par unité de longueur. Lisons sur la figure 5 la valeur du champ magnétique pris au centre de la bobine,

$$B_s \quad 5{,}7 \cdot 10^{-3}\ \text{T}$$

D'après l'énoncé est le rapport entre les normes B_0 et B_s. Numériquement,

$$\boxed{\ = 0{,}5}$$

Avec l'expression de B déterminée précédemment, on trouve

$$\boxed{B_0 = \frac{\mu_0 N i_0}{b}}$$

I.

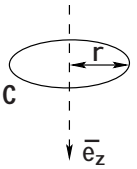

B.1 Prenons un contour fermé C de rayon r dont le vecteur surface est orienté selon $\vec{e}_z$. Notons S(C) l'aire du disque s'appuyant sur C. L'équation de Maxwell-Faraday s'écrit alors

$$\oint_C \vec{E} \cdot d\vec{\ell} = -\frac{d}{dt} \iint_{S(C)} \vec{B} \cdot d\vec{S}$$

D'après l'énoncé le champ électrique est orthoradial, c'est-à-dire que

$$\vec{E} = E(r,t)\,\vec{e}_\theta$$

donc
$$\oint_C \vec{E} \cdot d\vec{\ell} = 2\ r\,E(r,t)$$

et
$$\frac{d}{dt} \iint \vec{B} \cdot d\vec{S} = \frac{d}{dt}(B_0\ r^2 \cos\ t)$$
$$= -\ B_0\ r^2 \sin\ t$$

L'équation de Maxwell-Faraday sous forme intégrale donne finalement

$$\boxed{\vec{E} = \frac{B_0\, r}{2} \sin\ t\,\vec{e}_\theta}$$

I.B.2 La plaque est un conducteur ohmique donc, d'après la loi d'Ohm,

$$\vec{j} = \ _0\,\vec{E}$$

Ainsi,
$$\boxed{\vec{j} = \frac{\ _0\ B_0\, r}{2} \sin\ t\,\vec{e}_\theta}$$

I.

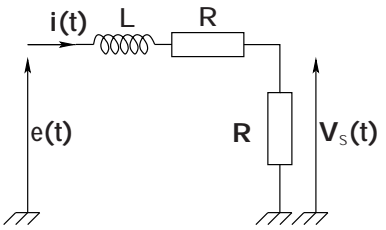

C.1 D'après l'annexe 2, les courants entrant dans les bornes + et − sont nuls. Ainsi, la tension aux bornes de la résistance R_g est nulle. Par conséquent, le potentiel V_+ vaut e(t). L'amplificateur fonctionne ici en régime linéaire, d'où

$$V_- = V_+ = e(t)$$

Le courant dans la maille n'est pas nul puisque le courant de sortie de l'amplificateur i_S est non nul. La loi des mailles donne

$$E = e(t) = (R + R\ )i + L\frac{di}{dt}$$

Or, $V_s = R\ i$. Par conséquent,

$$\frac{dV_s}{dt} + \frac{R + R}{L} V_s(t) = \frac{R}{L} E$$

Faisons apparaître une constante de temps et la valeur $V_{s_{lim}}$ en t + tels que

$$= \frac{L}{R + R} \qquad \text{et} \qquad V_{s_{lim}} = \frac{R\ E}{R + R}$$

Les courbes en pointillés permettent de connaître la valeur du temps à 63% et la valeur asymptotique. Numériquement,

$$= 78{,}4\ \mu s \qquad \text{et} \qquad V_{s_{lim}} = 4{,}90\ V$$

d'où
$$\boxed{R = R\ \frac{E}{V_{s_{lim}}} - 1\ = 10{,}2 \qquad \text{et} \qquad L = (R + R\ )\ = 40{,}0\ mH}$$

Mines Physique 1 MP 2015 — Corrigï¿½

Ce corrigï¿½ est proposï¿½ par Vincent Freulon (Professeur en CPGE) ; il a ï¿½ï¿½ï¿½ï¿½lu par Julien Dumont (Professeur en CPGE) et Stï¿½phane Ravier (Professeur en CPGE).

Cet ï¿½noncï¿½ ï¿½ï¿½ï¿½ï¿½

Indications

Partie I

1 On traite la fusée comme un système ouvert.

2 Le gaz qui est éjecté durant dt fait partie de la fusée à l'instant t.

8 La masse m_{c1} correspond à la propulsion chimique et m_{c2} à la propulsion ionique.

9 Dans le référentiel terrestre, la vitesse des gaz éjectés est $\bar{u} + \bar{v}$. Exprimer P_{jet} en fonction de D_m, v, u et dt. Utiliser l'expression de F obtenue à la question 3 pour obtenir P_F.

10 Faire appel à la formule $= P_F/(P_{jet} + P_F)$.

Partie II

12 Les quantités W, W et Q sont échangées pendant la durée élémentaire dt.

13 Ici, $(h + e_c) = 0$. Dans le cas d'un gaz parfait,

$$h = \frac{R}{M(- 1)} \quad T$$

14 Le gaz éjecté est de la vapeur d'eau de masse molaire 18 g.mol^{-1}.

Partie III

15 La force de Lorentz magnétique peut être négligée. On le justifie en s'appuyant sur une des équations de Maxwell.

16 Écrire la loi de la quantité de mouvement. Se placer en régime sinusoïdal forcé.

17 Utiliser l'équation de Maxwell-Gauss et la formule d'analyse vectorielle fournie.

18 Pour avoir propagation, il faut k réel. En déduire une propriété pour k^2.

19 Montrer que $m_e \dfrac{d\bar{v}_e}{dt} = -e\,\bar{v}_e \quad B_0 u_z$.

20 Remarquer qu'une onde polarisée rectilignement est la somme de deux ondes polarisées circulairement. Repartir de l'expression de la vitesse obtenue à la question précédente et appliquer la méthode de variation de la constante.

21 On veut que l'onde se propage dans le milieu lorsque sa pulsation est $_c$; il faut donc que $k^2(_c) > 0$.

22 L'énergie d'un photon de pulsation est .

23 Raisonner par analyse dimensionnelle.

24 Traduire la conservation de l'énergie mécanique pour exprimer v en fonction de V_a, puis l'expression de F en fonction de D_m et u.

26 Se contenter d'un ordre de grandeur pour évaluer P_{jet}. On peut, par exemple, utiliser la valeur de v fournie à la question 8.

Partie IV

30 Calculer la durée d'une révolution (à l'aide de l'analogue de la troisième loi de Kepler). Utiliser la valeur de P_{jet} estimée à la question 26.

Aspects de la propulsion spatiale

I. Généralités

1 Par définition, la quantité de mouvement $\overline{p}_f(t)$ de la fusée à l'instant t, est le produit de sa masse $m(t)$ à cet instant par sa vitesse $\overline{v}(t)$ au même instant, dans le référentiel d'étude. Ainsi, en prenant successivement $t = t$, puis $t = t + dt$, il vient

$$\boxed{\overline{p}_f(t) = m(t)\,\overline{v}(t) \qquad \text{et} \qquad \overline{p}_f(t + dt) = m(t + dt)\,\overline{v}(t + dt)}$$

La masse $D_m dt$ de gaz, éjectée entre les instants t et $t + dt$, possède une vitesse à l'instant $t + dt$ notée $\overline{u}$ par rapport à la fusée. La vitesse de la fusée par rapport au sol est $\overline{v}(t + dt)$. Par composition des vitesses, la vitesse du gaz éjecté par rapport au sol est $\overline{u} + \overline{v}(t + dt)$. Il s'ensuit que

$$\boxed{\overline{p}_g = D_m\,dt\,\left[\overline{u} + \overline{v}(t + dt)\right] = D_m\,dt\,[v(t + dt) - u]\,u_z}$$

> L'énoncé est déroutant lorsqu'il demande de prendre « pour système la fusée à l'instant t » (ce qui laisse penser que la fusée est vue comme un système fermé) puis invite à la traiter comme un système ouvert. C'est bien cette seconde approche que l'on choisit.

2 Le système {fusée + gaz} est un système fermé entre t et $t + dt$. On peut donc lui appliquer la loi de la quantité de mouvement dans le référentiel terrestre supposé galiléen. La somme des forces extérieures à ce système se réduit à son poids $m\overline{g}$. Notons $\overline{\ }(t)$ la quantité de mouvement de ce système à l'instant t, dans le référentiel d'étude, alors

$$\lim_{dt \to 0} \frac{\overline{\ }(t + dt) - \overline{\ }(t)}{dt} = m\overline{g} \qquad (\ )$$

Mais $\overline{\ }(t) = \overline{p}_f(t)$ et $\overline{\ }(t + dt) = \overline{p}_f(t + dt) + \overline{p}_g$

Remplaçons les quantités de mouvement par leur expression établie précédemment,

$$\overline{\ }(t + dt) - \overline{\ }(t) = \overline{p}_f(t + dt) - \overline{p}_f(t) + D_m dt\,\left[\overline{u} + \overline{v}(t + dt)\right]$$

$$= m(t + dt)\,\overline{v}(t + dt) - m(t)\,\overline{v}(t) + D_m dt\,\left[\overline{u} + \overline{v}(t + dt)\right]$$

Par conservation de la masse $m(t + dt) = m(t) + D_m dt$, il apparaît que

$$\overline{\ }(t + dt) - \overline{\ }(t) = m(t)\,\left[\overline{v}(t + dt) - \overline{v}(t)\right] + D_m dt\,\overline{u}$$

Injectons cette expression dans l'équation ( ),

$$m\frac{d\overline{v}}{dt} + D_m\,\overline{u} = m\overline{g}$$

Projetons cette équation sur u_z et utilisons $\overline{u} = -u\,u_z$,

$$\boxed{m\frac{dv}{dt} = D_m u - m g} \qquad (1)$$

3 L'expression établie à la question précédente montre que la fusée est soumise à deux forces : l'une est son poids et l'autre correspond au terme $D_m u$, qui s'identifie à la poussée des gaz éjectés. Cette force est bien orientée vers le haut. Ainsi,

$$\boxed{F = D_m u}$$

Pour que la fusée décolle, il faut que l'accélération soit positive. On en déduit que

$$\boxed{D_m u > m g}$$

> Puisque $m(t)$ est une fonction décroissante de t, cette condition peut aussi être réécrite en utilisant $m(0) = m_0$,
>
> $$D_m u > m_0 g$$

4 L'impulsion spécifique I_s est la durée pendant laquelle m est éjectée donc

$$D_m = \frac{m}{I_s}$$

car le débit est constant. La poussée est supposée égale au poids utilisé pour définir I_s, si bien que

$$D_m u = \frac{m}{I_s} u = m g$$

d'où

$$\boxed{I_s = \frac{u}{g}}$$

> On doit s'assurer rapidement que I_s possède bien la dimension d'un temps :
>
> $$[I_s] = \frac{L.T^{-1}}{L.T^{-2}} = T$$

5 Divisons l'équation (1) par $m(t)$ et séparons les variables,

$$dv = \frac{D_m u}{m(t)} dt - g\, dt$$

Comme

$$dm = -D_m\, dt$$

Il vient

$$dv = -\frac{dm\, u}{m} - g\, dt$$

Intégrons entre l'état initial en $t = 0$ et l'état à l'instant t :

$$v(t) - v(0) = u \ln \frac{m_0}{m(t)} - g\,(t - 0)$$

d'où

$$\boxed{v(t) = u \ln \frac{m_0}{m(t)} - g\, t}$$

> On peut également résoudre cette question en s'appuyant plus explicitement sur la conservation de la masse : $m(t) + D_m t = m_0$. Cela conduit à intégrer l'équation :
>
> $$\frac{dv}{dt} = \frac{D_m u}{m(t)} - g = \frac{D_m u}{m_0 - D_m t} - g$$
>
> qui conduit au même résultat.

Mines Physique 2 MP 2015 — Corrigï¿½

Ce corrigï¿½ est proposï¿½ par Tom Morel (Professeur en CPGE) ; il a ï¿½ï¿½ï¿½ï¿½lu par Vincent Freulon (Professeur en CPGE) et Jimmy Roussel (Professeur en CPGE).

Ce problï¿½me est consacrï¿½ï¿½ï¿½ï¿½ï¿½astrophysique, plus prï¿½cï¿½sï¿½ï¿½ï¿½ï¿½

Indications

Partie I

6 Tracer la droite $T^2 = f(L^2)$ et obtenir par régression linéaire le coefficient directeur qui est lié à G.

7 Utiliser l'expression de la force d'inertie d'entraînement pour une rotation uniforme autour d'un axe fixe

$$\vec{f}_i = m \quad {}_t{}^2 \overrightarrow{HM}$$

avec H le projeté du point M sur l'axe de rotation.

9 La déviation du faisceau lumineux correspond au double de l'angle .

Partie II

11 Par analogie avec l'électrostatique, $\vec{\quad} = -\overrightarrow{\text{grad}}$.

12 Appliquer le principe fondamental de la dynamique en coordonnées polaires pour une trajectoire circulaire.

18 Le vecteur $\overrightarrow{\text{grad}}$ est homogène à une accélération d'après le principe fondamental de la dynamique.

19 Si la divergence d'un vecteur est nulle, ce dernier peut alors s'exprimer en fonction du rotationnel d'un autre vecteur.

Partie III

22 Appliquer la divergence à la force $\vec{F} = -q\,\overrightarrow{\text{grad}}\,V$ et utiliser l'équation de Poisson dans le vide.

23 Les équipotentielles sont définies par $dV = 0$ et les lignes de champs sont orthogonales aux équipotentielles.

25 Les expressions, pour lesquelles le discriminant de l'équation caractéristique est soit positif, soit nul, sont divergentes en l'infini.

26 Faire un développement limité des pulsations à l'ordre le plus bas en ${}_0/{}_c$.

27 En moyenne, on a $\dot{z}^2 = {}^2\ \dot{z}^2$ avec la pulsation du mouvement selon (Oz).

28 Pour un gaz parfait homogène et isotrope,

$$_v \quad \frac{k_B T}{m_p}$$

29 Avec un niveau de confiance à 95%, les incertitudes s'écrivent

$$h = 2\ _h \qquad \text{et} \qquad v = 2\ _v$$

Nature de la gravitation

I. L'expérience d'Eötvös

1 Le principe d'inertie s'énonce de la façon suivante :

> Il existe des référentiels privilégiés appelés référentiels galiléens, dans lesquels tout corps isolé est animé d'un mouvement rectiligne uniforme.

Dans un référentiel galiléen, le principe fondamental de la dynamique stipule que pour un point matériel M de masse inerte m_i et de vitesse $\vec{v}$ soumis à des forces extérieures $\vec{F}_{ext}$:

$$\boxed{\frac{d(m_i\,\vec{v})}{dt} = \vec{F}_{ext}}$$

> Étymologiquement, il faut éviter d'appeler ces principes les première et deuxième lois de Newton. En effet, un principe ne se démontre pas théoriquement mais n'est pas contredit par l'expérience. En mathématiques, un principe est équivalent à un postulat. Alors qu'une loi est par essence démontrable.

2

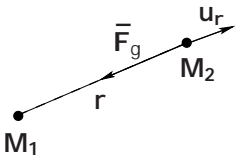

La force de gravitation $\vec{F}_g$ qu'exerce M_1 de masse m_1 sur M_2 de masse m_2 est donnée par

$$\boxed{\vec{F}_g = -\frac{G\,m_1\,m_2}{r^2}\,u_r}$$

3 Calculons le travail du couple :

$$W = M_0\,\dot{}\,dt$$

$$= M_0\,d$$

$$W = -C(\ -\ _0)\,d$$

Il existe donc une énergie potentielle E_p telle que $W = -dE_p$ d'où

$$\boxed{E_p(\ ) = \frac{C}{2}(\ -\ _0)^2}$$

Par définition, l'énergie cinétique est

$$\boxed{E_{c,S} = \frac{1}{2}J\,\dot{}^2}$$

Par conséquent
$$\boxed{E_m = E_{c,S} + E_p = \frac{1}{2}J\,\dot{}^2 + \frac{C}{2}(\ -\ _0)^2}$$

4 Le théorème de l'énergie mécanique s'écrit

$$\frac{dE_m}{dt} = P_{frot} = -\ \dot{}^2$$

Avec l'expression de la question précédente, on arrive après simplification à gauche et à droite par $\dot{}$:

$$\boxed{J\,\ddot{}\ +\ \dot{}\ + C(\ -\ _0) = 0}$$

5 Les oscillations faiblement amorties imposent d'être en régime pseudo-périodique. Le discriminant de l'équation caractéristique doit être st rictement négatif, c'est-à-dire

$$\boxed{\quad^2 - 4CJ < 0}$$

Les solutions de cette équation sont donc

$$r_\pm = \frac{- \quad \pm i \sqrt{4JC - \quad^2}}{2J}$$

On en déduit l'expression de (t) :

$$\boxed{(t) = \quad_0 + \exp\left(\frac{- \quad t}{2J}\right)\left(A\cos\left(\frac{\sqrt{4JC - \quad^2}}{2J}t\right) + B\sin\left(\frac{\sqrt{4JC - \quad^2}}{2J}t\right)\right)}$$

La valeur en l'infini de (t) donne

$$\boxed{\quad = \quad_0}$$

La pseudo-période T, qui est la période des fonctions cosinus et sinus, s'écrit

$$T = 2 \quad \times \frac{2J}{\sqrt{4JC - \quad^2}}$$

Mettons 4JC en factteur sous la racine et introduisons ,

$$T = 2 \quad \sqrt{\frac{J}{C}} \times \frac{1}{\sqrt{1 - \quad^2}}$$

La période propre T_0 est définie pour = 0 d'où

$$\boxed{T = \frac{T_0}{\sqrt{1 - \quad^2}}}$$

Comme 1, développons à l'ordre le plus bas non nul en :

$$T \quad T_0 \quad 1 + \frac{\quad^2}{2}$$

L'erreur relative s'écrit $\dfrac{T - T_0}{T_0} \quad \dfrac{\quad^2}{2}$

Pour avoir T/T_0 inférieur à 1%, il vient < 0,14.

6 D'après la question précédente, prenons T T_0. Avec l'expression de J donnée dans l'énoncé on obtient

$$\boxed{T^2 = \frac{4 \quad^2}{C}(J_0 + 2J_1 + 2mL^2)}$$

Réécrivons la relation précédente sous la forme

$$T^2 = \frac{8 \quad^2 m}{C}L^2 + \frac{4 \quad^2(J_0 + 2J_1)}{C}$$

ce qui fait apparaître une droite sous la forme

$$T^2 = aL^2 + b \qquad \text{avec} \qquad \begin{array}{l} a = 5{,}3 \cdot 10^7 \ s^2.m^{-2} \\ b = 715 \ s^2 \end{array}$$

Le coefficient directeur a permet alors d'avoir la valeur numérique de C, c'est-à-dire

$$\boxed{C = 3{,}0 \cdot 10^{-7} \ J.rad^{-1}}$$

Mines Chimie MP 2015 — Corrigï¿½

Ce corrigï¿½ est proposï¿½ par Alexandre Hï¿½ault (Professeur en CPGE) ; il a ï¿½ï¿½ relu par Tiphaine Weber (Enseignant-chercheur ï¿½ universitï¿½) et Fabrice Maquï¿½ (Professeur agrï¿½ï¿½

L'ï¿½preuve de chimie de la filiï¿½ MP au concours Mines-Ponts s'intï¿½resse gï¿½nï¿½ralement ï¿½ un ï¿½lï¿½ment chimique. Cette annï¿½e le sujet aborde le lithium au cours de trois petites parties indï¿½pendantes.

- La premiï¿½re partie est trï¿½s gï¿½nï¿½rale, la traditionnelle question sur le remplissage ï¿½lectronique commence le sujet puis l'on s'intï¿½resse ï¿½ la structure cristallographique du lithium ainsi qu'ï¿½ quelques propriï¿½tï¿½s comme l'abondance relative des isotopes ou la rï¿½action d'oxydoréduction avec l'eau. La dualitï¿½ thermodynamique/cinï¿½tique est illustrï¿½ pour cette rï¿½action que l'on doit interpréter en traçant l'allure des courbes courant-potentiel.
- La deuxiï¿½me partie concerne le traitement du minerai naturel de lithium en vue de la production de lithium métallique par ï¿½lectrolyse, que l'on ï¿½tudie dans la dernière partie. L'objectif est ici d'obtenir les ions lithium. On s'intï¿½resse ï¿½ la dissolution du minerai ainsi qu'ï¿½ la précipitation des impuretï¿½s. Une ï¿½tude thermodynamique de la dissolution du carbonate de lithium clï¿½ture cette partie.
- La troisiï¿½me et dernière partie traite de l'ï¿½lectrolyse du chlorure de lithium. On ï¿½tablit classiquement les rï¿½actions aux ï¿½lectrodes et la tension minimale nï¿½cessaire en nuançant ï¿½ l'aide des phénomènes de surtension. Pour finir, on calcule la consommation ï¿½lectrique lors du procï¿½dï¿½

La durï¿½e de l'ï¿½preuve est trï¿½s courte mais le sujet de cette année peut ï¿½tre traitï¿½ entièrement dans le temps imparti. Les thèmes abordés sont variés et les questions restent simples, dans l'esprit de l'enseignement de la chimie en filiï¿½ MP. Notons que l'énoncï¿½ est construit ï¿½ l'aide de plusieurs documents issus d'un article sur la métallurgie du lithium. Il convient d'en retirer quelques données nï¿½cessaires ï¿½ la rï¿½solution.

Comme toujours cette ï¿½preuve est un trï¿½s bon entraînement pour les sessions futures car les sujets de chimie dans cette filiï¿½ sont toujours construits de manière analogue et les thèmes sont rï¿½currents.

Indications

1 Le numï¿½ atomique du lithium s'obtient ï¿½aide de la notat ion $_3$Li.

2 L'ï¿½nergie d'ionisation (notion hors programme) est l'ï¿½ nergie nï¿½cessaire pour arracher un ï¿½lectron ï¿½ï¿½t gazeux. Le lithium est petit.

4 La masse molaire d'un isotope est voisine de son nombre de nuclï¿½as.

9 Si la thermodynamique est favorable mais que la rï¿½action ne se fait pas, quel facteur entre en jeu ?

10 Faire apparaï¿½ une surtension pour la rï¿½duction de l'eau sur cathode de lithium.

11 L'acide sulfurique libï¿½ 2 protons. Pour 100 g de solution, il n'y a que 93 g d'acide sulfurique (la solution est ï¿½93 % en masse).

12 La chaux est un composï¿½basique. Utiliser les ions hydroxyde OH^-.

13 Calculer la concentration en Al^{3+} dans les deux cas et appliquer la relation de Guldberg et Waage en prï¿½sence de solide.

16 Utiliser l'ï¿½volution de la solubilitï¿½avec la tempï¿½ratur e : on constate qu'elle est plus importante ï¿½froid.

18 Relier la solubilitï¿½ ï¿½a constante Ks et intï¿½er la relation de Van't Ho entre 293 et 373 K.

19 Il y a toujours oxydation ï¿½anode et rï¿½duction ï¿½a cathod e.

20 La cathode est reliï¿½au pï¿½ – lors d'une ï¿½lectrolyse.

22 On forme 2 fois moins de dichlore que de lithium et la masse molaire du dichlore est 10 fois plus importante.

23 Exprimer le travail ï¿½lectrique en fonction de la charge ayant circulï¿½ de la tension d'ï¿½lectrolyse. Par ailleurs, la rï¿½action met en jeu un ï¿½lect ron pour un atome de lithium.

Métallurgie du Lithium

1 Les trois règles de remplissage des électrons sont :

- **Règle de Klechkowski :** on remplit les sous-couches par ordre croissant de n + , avec n croissant en cas d'égalité
- **Règle de Hund :** lorsqu'une sous-couche est dégénérée, on place les électrons dans un maximum d'orbitales avec des spins parallèles.
- **Principe d'exclusion de Pauli :** deux électrons ne peuvent pas être décrits par le même quadruplet de nombres quantiques $(n, \ ,m \ ,m_s)$.

La configuration électronique du lithium est

$$\boxed{\text{Li}(Z = 3) : \quad 1s^2\,2s^1}$$

Le lithium appartient à la première colonne de la classification périodique : c'est un alcalin.

> Le numéro atomique du lithium est Z = 3 comme le montre la notation $^{6}_{3}\text{Li}$.

2 Lors de l'ionisation d'un atome alcalin, l'électron arraché appartient à une sous-couche de type ns^1 (avec n 2 car l'hydrogène n'est pas un alcalin). Pour le lithium, on a n = 2, l'électron arraché est alors le plus proche du noyau parmi tous les alcalins. L'attraction est donc la plus forte et l'énergie d'ionisation la plus élevée de la famille.

> L'énergie d'ionisation n'est plus au programme depuis l'entrée en vigueur de la réforme de 2013. On signale ici que, par définition, l'énergie d'ionisation est l'énergie à fournir pour arracher un électron à un atome gazeux.

3 Le lithium est un réducteur puissant (son potentiel standard d'oxydoréduction est faible), il peut être utilisé dans la fabrication de piles.

4 La masse molaire d'un isotope est voisine de son nombre de nucléons, en grammes par mole, ce qui donne ici 6 et 7 $g.mol^{-1}$ pour les deux isotopes du lithium. Comme la masse molaire vaut 6,951 $g.mol^{-1}$, on déduit la composition

$$\boxed{95\,\%\text{ de } ^{7}_{3}\text{Li} \qquad \text{et} \qquad 5\,\%\text{ de } ^{6}_{3}\text{Li}}$$

> Le calcul est ici très simple, on peut donner le résultat directement. Pour le retrouver, on pose, en notant x la fraction molaire de $^{7}_{3}\text{Li}$,
>
> $$M = 6{,}951\ g.mol^{-1} = 7\,x + 6\,(1 - x) = x + 6$$
>
> d'où
>
> $$x = 0{,}95$$
>
> En réalité l'abondance naturelle de $^{7}_{3}\text{Li}$ est de 92,5 %.

5

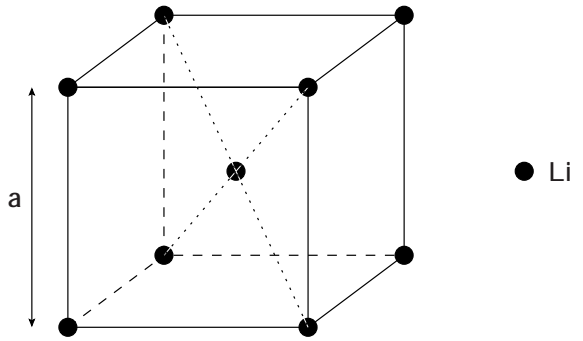

La maille cubique centrée du lithium est

Le nombre d'atomes de lithium dans cette maille est

$$\boxed{Z = 8 \times \frac{1}{8} + 1 \times 1 = 2}$$

La coordinence est le nombre de premiers voisins d'un atome dans la structure. Le lithium occupant un site cubique (les voisins sont aux 8 sommets),

$$\boxed{Li|Li = [8]}$$

6 Dans une structure cubique centrée il y a contact sur la diagonale du cube :

$$\frac{a\sqrt{3}}{2} = 2R$$

en notant a le paramètre de maille et R le rayon métallique d'un atome de lithium. Cela donne

$$\boxed{a = \frac{4R}{\sqrt{3}} \quad 350 \text{ pm}}$$

> La calculatrice n'étant pas autorisée pour cette épreuve, voici comment l'application numérique peut se faire de tête :
>
> $$a \quad \frac{4 \times 155}{7/4} = \frac{16 \times 155}{7} \quad 16 \times 22 = 352 \text{ pm} \quad 350 \text{ pm}$$

7 La réaction entre le lithium et l'eau est une réaction d'oxydoréduction. L'eau est réduite par le lithium en dihydrogène, le lithium est oxydé en cation lithium(I).

$$\boxed{Li_{(s)} + H^+ = Li^+ + \frac{1}{2} H_{2(g)}} \qquad (1)$$

8 La constante d'équilibre de cette réaction est telle que

$$\ln K = \frac{nF}{RT}(E_{ox} - E_{red})$$

La réaction échangeant un seul électron, on a $n = 1$. L'oxydant est H^+, le réducteur est $Li_{(s)}$ et $RT \ln 10/F = 0{,}06$ V à 25 °C. Il vient donc

$$\log K = \frac{1}{0{,}06}(0 + 3) = 50$$

d'où

$$\boxed{K = 10^{50}}$$

Comme K 1, on s'attend à ce que la réaction soit quantitative .

X/ENS Physique MP 2015 — Corrigï¿½

Ce corrigï¿½ est proposï¿½ par Jimmy Roussel (Professeur en CPGE) ; il a ï¿½ï¿½ relu par Tom Morel (Professeur en CPGE) et Vincent Freulon (Professeur en CPGE).

L'ï¿½preuve porte sur la propagation d'ondes le long d'une chaï¿½ne de pendules couplï¿½s par l'intermï¿½diaire d'un cï¿½ble de torsion. L'ï¿½tude est ï¿½ectuï¿½e dans l'approximation du milieu continu et comprend deux parties.

- La premiï¿½re partie dï¿½bute par l'ï¿½tude de deux pendules couplï¿½s puis on ï¿½tablit les ï¿½quations pour une chaï¿½ne de N pendules couplï¿½s dans le cadre des petits angles. L'approximation des milieux continus permet de montrer que le systï¿½me est le siï¿½ge d'une propagation dispersive si la frï¿½quence dï¿½passe une valeur critique. En outre, une analogie ï¿½lectrique permet d'ï¿½tablir l'expression de l'impï¿½dance mï¿½canique associï¿½e ï¿½ la chaï¿½ne de pendules.
- La seconde partie aborde un aspect plus original puisque l'on quitte l'approximation linï¿½aire pour envisager des solutions ondulatoires localisï¿½es se propageant sans dï¿½formation, que l'on appelle « solitons ».

L'ï¿½preuve fait essentiellement appel ï¿½ la mï¿½canique (mouve ment d'un solide autour d'un axe fixe) et ï¿½ la physique ondulatoire (ï¿½quation de p ropagation, relation de dispersion, vitesse de phase, vitesse de groupe). Bien que la partie sur l'analogie ï¿½lectrico-mï¿½canique soit hors programme, l'ensemble de l' ï¿½preuve laisse beaucoup de place ï¿½ analyse qualitative des phï¿½nomï¿½nes et elle est de c e fait conforme ï¿½ esprit du programme. La di cultï¿½ majeure est sans doute la longueur du sujet et l'absence de rï¿½sultats intermï¿½diaires, ce qui exigeait une grande aut onomie de la part des candidats. Enfin, comme les annï¿½es prï¿½cï¿½dentes, l'usage de la ca lculatrice ï¿½tait interdit. Les applications numï¿½riques sont dans ce cas particuliï¿½rem ent valorisï¿½es.

Indications

Partie 1

2 Utiliser le théorème du moment cinétique projeté suivant l'axe des x.

4.d Remarquer, par exemple, que dans le mode symétrique, chaque pendule n'est soumis qu'à un seul couple de torsion.

5 Montrer que la constante de torsion varie comme 1/a puis effectuer une analyse dimensionnelle.

6 Remarquer que le n-ième pendule subit le couple $-C(\ _n - \ _{n-1})$ de la part de la portion de cible située à gauche et $-C(\ _n - \ _{n+1})$ de la part de l'autre portion située à droite.

8 Exprimer le fait que le terme d'ordre trois est petit devant le terme d'ordre deux, lors du développement de $(x \pm a, t)$.

13.a Dans l'équation d'onde, remplacer par la fonction proposée puis déterminer la relation entre et k qui permet l'existence de telles ondes harmoniques.

14.a La vitesse de phase vaut /K et la vitesse de groupe d /dK.

15 Analyser le caractère complexe ou réel du nombre K.

17 Appliquer le théorème du moment cinétique à un pendule soumis à M.

19 La chaîne électrique trouvée peut-elle transmettre une tension continue ?

20 Exprimer le couple que subit le cible situé entre deux pendules puis effectuer une approximation continue.

Partie 2

30.a Imaginer un point matériel lâché au voisinage du sommet du potentiel. À partir de son mouvement, déduire l'évolution de F(z).

35.c Déterminer la longueur d'onde en estimant , l'extension spatiale du soliton.

37.a Utiliser la fonction $F_s(z)$ trouvée à la question 34.b puis identifier.

40.b Effectuer un raisonnement énergétique.

41 Utiliser la conservation de l'énergie et de la vitesse.

1. Étude d'une chaîne de pendules couplés

1 Les frottements dissipent l'énergie des pendules et entraînent un phénomène d'amortissement des oscillations qui s'e ectue sur une durée caractéristique . Par exemple, dans le cas d'un oscillateur harmonique soumis à un faible frottement visqueux, les oscillations s'amortissent sur une durée $= Q/\ _0$ où Q désigne le facteur de qualité et $_0$ la pulsation propre. Si est grand devant la période des oscillations, cela signifie que l'énergie stockée est faiblement dissipée à chaque période de sorte que les e ets dissipatifs sont négligeables.

> En pratique, on compare la période d'oscillation T avec le temps d'amortissement . Il est alors légitime de négliger les phénomènes dissipati fs si T.

2 Étudions le pendule de gauche dans le référentiel du laborat oire que l'on considère galiléen. Ce système est soumis à l'action de la pesanteur et aux actions de contact dues aux portions de cible situées de part et d'autre du pendu le. Appliquons le théorème du moment cinétique en projection suivant l'axe ( ) orienté par $\bar{e}_x$. Le moment du poids selon $\bar{e}_x$ vaut

$$\mathcal{M}\ \bar{P} = -mg\ \sin\ _1 \quad \text{avec} \quad \sin\ _1\ \ _1$$

Quant à l'action du cible, la portion de gauche étant en torsi on d'angle $_1$, elle produit un couple de rappel $_g = -C\ _1$ alors que la portion de droite exerce le couple $_d = -C(\ _1 - \ _2)$. Le théorème du moment cinétique s'écrit donc

$$\frac{dL}{dt} = -mg\ \ _1 - C\ \ _1 - C(\ _1 - \ _2)$$

Enfin, le moment cinétique du pendule vaut $L = I\ \dot{}_1 = m\ ^2\ \dot{}_1$, d'où

$$m\ ^2\ \ddot{}_1 = -mg\ \ _1 - C\ \ _1 - C(\ _1 - \ _2)$$

En reproduisant le même raisonnement sur le pendule de droite, on trouve

$$m\ ^2\ \ddot{}_2 = -mg\ \ _2 - C\ \ _2 - C(\ _2 - \ _1)$$

Ainsi, le mouvement des deux pendules est régi par le système d'équations différentielles couplées suivant :

$$\boxed{\begin{aligned} &\ddot{}_1 + (\ _g^2 + 2\ \ _C^2)\ _1 - \ _C^2\ \ _2 = 0 \\ &\ddot{}_2 + (\ _g^2 + 2\ \ _C^2)\ _2 - \ _C^2\ \ _1 = 0 \end{aligned} \quad \text{avec} \quad \begin{aligned} &_g = \sqrt{\frac{g}{\ }} \\ &_C = \sqrt{\frac{C}{m\ ^2}} \end{aligned}}$$

$_g$ représente la pulsation à laquelle chaque pendule oscille sous l'e et de s on poids en l'absence de couplage alors que $_C$ est celle à laquelle oscille chaque pendule en l'absence de pesanteur dans le mode symétrique ($_1 = \ _2$).

3.a Sommons (resp. soustrayons) les deux équations différentielles précédentes et introduisons la variable $_+$ (resp. $_-$). On obtient

$$\boxed{\ddot{}_+ + (\ _g^2 + \ _C^2)\ _+ = 0 \quad \text{et} \quad \ddot{}_- + (\ _g^2 + 3\ \ _C^2)\ _- = 0}$$

3.b Ce changement de variables permet de transformer deux équations différentielles couplées en un système de deux équations différentielles indépendantes.

4.a Lorsque $\omega_- = 0$, $\theta_1 = \theta_2 = \theta_+/2$.

> Les deux pendules oscillent de façon harmonique, synchrone et en phase. On parle de mode symétrique.

En revanche, lorsque $\omega_+ = 0$, $\theta_1 = -\theta_2 = \theta_-/2$.

> Les deux pendules oscillent de façon harmonique et synchrone, mais sont en opposition de phase ($\theta_1 = -\theta_2$). On parle de mode antisymétrique.

4.b Dans le mode symétrique, les deux angles vérifient l'équation de l'oscillateur harmonique

$$\ddot{x} + (\omega_g^2 + \omega_C^2)\, x = 0 \qquad \text{avec} \qquad x = \theta_1 \text{ ou } \theta_2$$

La pulsation est

$$\boxed{\omega_{1,1} = \sqrt{\omega_g^2 + \omega_C^2}}$$

De même, pour le mode antisymétrique, on obtient l'équation d'un oscillateur harmonique pour θ_1 et θ_2 mais cette fois

$$\boxed{\omega_{1,-1} = \sqrt{\omega_g^2 + 3\,\omega_C^2}}$$

> On peut montrer que les oscillations libres de chaque pendule se décomposent en une somme de deux oscillations harmoniques de pulsation $\omega_{1,1}$ et $\omega_{1,-1}$, dont les amplitudes dépendent des conditions initiales. Cette propriété se généralise aux systèmes de N oscillateurs harmoniques couplés.

4.c D'après la question précédente, θ_1 et θ_2 vérifient la même équation différentielle : dans chaque mode propre, les deux pendules oscillent à la même pulsation.

4.d Reprenons l'étude menée à la question 2, en supposant $\theta_1 = \theta_2$ à chaque instant (mode symétrique). Analysons le mouvement du pendule de gauche caractérisé par l'angle θ_1. Sur sa gauche le ciel exerce un couple de torsion $-C\,\theta_1$. En revanche, de l'autre côté le ciel ne présentant aucune torsion ($\theta_2 - \theta_1 = 0$), il ne produit aucun couple. Ainsi le mouvement du pendule est régi par

$$m\,\ell^2\,\ddot{\theta}_1 = -mg\,\ell\,\theta_1 - C\,\theta_1$$

soit

$$\ddot{\theta}_1 + (\omega_g^2 + \omega_C^2)\,\theta_1 = 0$$

d'où

$$\boxed{\omega_{1,1} = \sqrt{\omega_g^2 + \omega_C^2}}$$

On peut retrouver également la pulsation $\omega_{1,-1}$ du mode antisymétrique en procédant de la même manière. Dans ce mode, $\theta_1 = -\theta_2$ de sorte que la portion centrale présente une torsion angulaire égale à $2\,\theta_1$. Au total, le couple de torsion que subit le pendule de gauche vaut $-3C\,\theta_1$ et le théorème du moment cinétique appliqué au pendule donne

$$m\,\ell^2\,\ddot{\theta}_1 = -3C\,\theta_1 - mg\,\ell\,\theta_1$$

soit

$$\ddot{\theta}_1 + (\omega_g^2 + 3\,\omega_C^2)\,\theta_1 = 0$$

d'où

$$\boxed{\omega_{1,-1} = \sqrt{\omega_g^2 + 3\,\omega_C^2}}$$

X Physique et Sciences de l'ingénieur MP 2015 Corrigé

Ce corrigé est proposé par Olivier Frantz (Professeur agrégé en école d'ingénieurs) ; il a été relu par Julien Dumont (Professeur en CPGE) et Emmanuel Bourgeois (Professeur en CPGE).

Ce sujet comporte deux problèmes indépendants sur le thème du freinage.

- Les parties 1 et 2 traitent des marées et de la synchronisation des périodes de la Terre et de la Lune. On présente d'abord la cause du freinage du système Terre-Lune en évaluant la force de marée qui s'exerce sur la Lune. Le problème se poursuit par des calculs différentiels qui ont pour but d'évaluer, à la fin de la synchronisation, la période de rotation, la distance Terre-Lune et la durée du processus.
- La partie 3 aborde différents aspects du freinage d'un véhicule sur un pont. Au début, elle s'intéresse au régime transitoire oscillant d'un pont constitué de trois tabliers reliés par des joints élastiques modélisés par des ressorts. Il s'agit d'identifier les modes propres de vibration de la structure. La fin propose d'évaluer la distance de freinage d'une voiture et de comparer un modèle de roue ponctuel à un modèle en trois dimensions. Cette partie traite essentiellement de mécanique du solide.

Ce sujet plutôt varié faisait appel aussi bien au programme de physique qu'à celui de sciences de l'ingénieur. Il est long mais pas trop ; il nécessite une bonne compréhension du cours et de l'aisance dans les calculs. La première partie pose des questions qualitatives qui testent le sens physique.

Signalons que la première partie est reprise quasiment à l'identique d'un sujet posé au concours Mines-Ponts en 1989. Ceci explique peut-être que les questions 7, 9, 10 et 18 utilisent des notions hors programme.

Indications

Partie 1

1 Exprimer les forces gravitationnelle et d'inertie subies par G_1.

2 La cohésion du satellite est liée à la différence d'intensité entre la force de marée et la force gravitationnelle, attractive, entre G_1 et G_2.

4 Exprimer la force gravitationnelle en fonction du vecteur $\overline{TP}$ et de la distance TP puis développer TP au premier ordre en r/d.

5 Évaluer rapidement la direction de la force en prenant un an gle au hasard (45).

Partie 2

6 L'énoncé indique la réponse.

8 Comparer les termes cinétiques en utilisant les masses et distances données.

9 Le moment cinétique d'une masse m ponctuelle, située à la distance d de G et tournant à la vitesse , vaut $L_G = m d^2$.

10 Une seule force s'applique sur la Terre, en mouvement de rotation autour du point G. Projeter la relation fondamentale de la dynamique sur r.

11 Le moment cinétique d'un système isolé est constant. Différentier celui du couple Terre-Lune.

12 Réécrire l'énergie potentielle grâce à la question 10 pour obtenir une expression simplifiée de l'énergie mécanique. Différentier celle-ci.

15 La troisième loi de Kepler et le moment cinétique permettent d'obtenir des relations entre les distances et vitesses de rotation initiales et finales. Effectuer une résolution approchée de l'équation obtenue en évaluant l'ordre de grandeur de chacun de ses termes.

Partie 3

18 La définition du coefficient ne figure pas au programme : $= \frac{1}{}\frac{d}{dT}$.

20 La quantité $_i$ est l'écart à la position d'équilibre du tablier numéro i.

21 À l'équilibre, la somme des forces est nulle.

24 Utiliser les symétries du problème pour gagner du temps. Des combinaisons linéaires des lignes du système permettent de faire ressortir $s = x_1 + x_3$ et $d = x_1 - x_3$.

25 Une valeur propre est évidente. Il reste une matrice 2×2 associée au couple (x_2, s). On peut obtenir ses valeurs propres à l'aide de sa trace et son déterminant.

27 Si le freinage est instantané le véhicule et le tablier constituent un système isolé dans un référentiel galiléen.

28 Transposer l'équation différentielle dans le domaine de Laplace.

30 Montrer qualitativement qu'il n'y a pas de terme d'ordre 0 en en analysant le mouvement du deuxième tablier lorsque tend vers 0.

31 Exprimer l'équilibre vertical et celui des moments de force au point G puisque le véhicule ne bascule pas. En limite de glissement, $T = f N$.

32 La différentiation est constante.

36 Appliquer le théorème de l'énergie cinétique.

1. Marées et synchronisations d'oscillateurs

1 Soient x et y les vecteurs unitaires portés respectivement par Ox et Oy, représentés sur la figure 1c de l'énoncé qui sont les axes du référentiel d'étude, en translation circulaire autour de T. Le point G_1 subit de la part de la Terre la force gravitationnelle

$$\vec{F}_G = -\frac{GMm}{(d-b)^2}\,x$$

Puisqu'on néglige, en raison de leur faible importance, les e ets inertiels associés à la rotation propre, la force d'inertie se réduit aux e ets d'entraînement du centre O de la Lune. Elle a pour expression

$$\vec{F}_I = m \quad {}_r{}^2 d\,x$$

Développons au premier ordre en b/d la force F_G

$$\vec{F}_G = -\frac{GMm}{d^2}\,\frac{1}{(1-b/d)^2}\,x$$

$$= -\frac{GMm}{d^2}\quad 1 + 2\frac{b}{d}\quad x$$

Avec ${}_r{}^2 = GM/d^3$, la force d'inertie devient quant à elle

$$\vec{F}_I = \frac{GMm}{d^2}\,x$$

Ainsi, la force totale $\vec{F}_{T1} = \vec{F}_G + \vec{F}_I$, subie par G_1, s'écrit

$$\boxed{\vec{F}_{T1} = -\frac{2bGMm}{d^3}\,x}$$

Le terme d'ordre 0 est nul : dans le référentiel tournant, la Lune est immobile.

L'expression ${}_r{}^2 = GM/d^3$ est fournie par l'énoncé. Pour la retrouver, on peut utiliser le principe fondamental de la dynamique à la Lune, réduite à son centre. Comme la Lune est animée d'un mouvement circula ire uniforme, son accélération se réduit à

$$\vec{a} = -\frac{v^2}{d}\,r = -d \quad {}_r{}^2\,r \qquad \text{(avec } v = d \quad \text{)}$$

La seule force qui s'exerce sur la Lune est l'attraction terrestre :

$$\vec{F} = -\frac{GMm}{d^2}\,r$$

Avec $m\vec{a} = \vec{F}$, on conclut immédiatement que ${}_r{}^2 = GM/d^3$.

2 Le point G_1 subit l'attraction de G_2, ce qui contribue à la cohésion de la Lune :

$$\vec{F}_{21} = \frac{Gm^2}{(2b)^2}\,x$$

La force de marée, bilan de l'écart entre les forces gravitat ionnelle et d'inertie sur le point G_1, est responsable de l'étirement de la Lune et de sa désintégration. Le satellite se brise si la force de cohésion est plus faible que la force de marée, soit lorsque

$$F_{21} < F_{T1}$$

puis
$$\frac{G m^2}{(2b)^2} < \frac{2 b G M m}{d^3}$$
et donc
$$\frac{m}{(2b)^3} < \frac{M}{d^3}$$

Il existe par conséquent une limite en deçà de laquelle le satellite se brise :

$$\boxed{d < d_m = 2b \left(\frac{M}{m}\right)^{1/3}}$$

3 Calculons pour le système Terre-Lune,

$$\boxed{d_m = 7{,}15.10^6 \text{ m}}$$

Cette distance limite est très inférieure à la distance Terre-Lune ($d = 380.10^6$ m) et donc compatible avec l'existence de la Lune.

L'hypothèse d'une Lune détachée de la Terre est incompatible avec ce modèle. En effet, au moment de la séparation, la distance Terre-Lune aurait été inférieure à d_m, aboutissant à la dislocation de la Lune et à la formation d'un anneau, comme ceux qui existent en orbite de Saturne par exemple.

4 Exprimons la force de marée qui s'exerce au point P, somme de la force de gravitation et de la force d'inertie d'entraînement,

$$\vec{F} = -\frac{G M m}{TP^3}\,\vec{TP} + \frac{G M m}{d^2}\,\vec{x}$$

Or,
$$\vec{TP} = \vec{TO} + \vec{OP} = d\,\vec{x} + r\cos\ \vec{x} + r\sin\ \vec{y}$$
donc
$$TP^3 = [(d + r\cos\ )^2 + (r\sin\ )^2]^{3/2}$$

Un développement au premier ordre en r/d conduit à

$$TP^3 \quad (d^2 + 2r\cos\ )^{3/2}$$
et donc
$$\frac{1}{TP^3} \quad \frac{1}{d^3}\ 1 - \frac{3r}{d}\cos$$

Par conséquent, en ne conservant que les termes du premier ordre en r/d,

$$\vec{F} = \frac{G M m}{d^2} \quad -\vec{x} - \frac{r}{d}\cos\ \vec{x} - \frac{r}{d}\sin\ \vec{y} \quad 1 - \frac{3r}{d}\cos \quad + \vec{x}$$
$$= \frac{G M m}{d^2} \quad -\vec{x} - \frac{r}{d}\cos\ \vec{x} - \frac{r}{d}\sin\ \vec{y} + \frac{3r}{d}\cos\ \vec{x} + \vec{x}$$

$$\boxed{\vec{F} = \frac{G M m}{d^3}(2r\cos\ \vec{x} - r\sin\ \vec{y})}$$

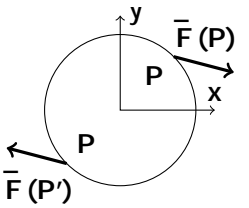

5 La force qui s'exerce sur le point P possède deux composantes, qui dépendent de l'angle . Elle est toujours dirigée vers l'axe (Ox) et s'éloigne de l'axe (Oy). La conséquence de cette force est la déformation de la Lune, le manteau déformable étant attiré vers l'axe Terre-Lune. Un bourrelet équatorial apparaît. Deux points opposés correspondent à une différence d'angle de dans la force exprimée à la question 4 et donc à deux forces opposées en P et P .