Unterschiede erkennen und beschreiben

*Required

Unterscheidung

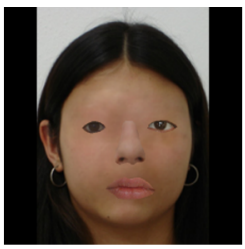

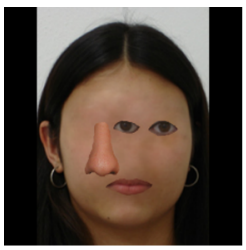

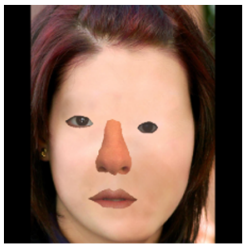

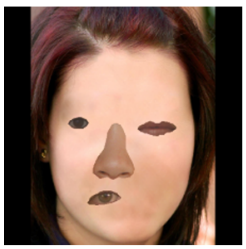

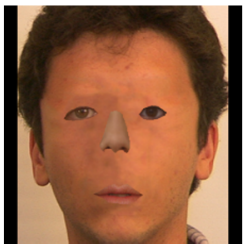

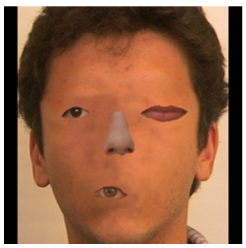

Was zeichnet ein Bild in der Spalte links aus (im Vergleich zur rechten Spalte)? Versuche, die Erklärung so genau wie möglich aufzuschreiben. Gehe dabei davon aus, dass du es einem Alien erklären möchtest, der nichts über das Thema weiß. Beziehe dich auf die Anordnung der einzelnen Bestandteile in den Bildern. Nimm dir so viel Zeit, wie du brauchst. *

Your answer

Wie schwer war es, eine Antwort auf die vorige Frage zu finden? *

	1	2	3	4	5	
Gar nicht schwer	○	○	○	○	○	Sehr schwer

Back Next

Never submit passwords through Google Forms.

This content is neither created nor endorsed by Google. Report Abuse - Terms of Service - Privacy Policy

Google Forms