TRIBUNAL DE JUSTIÇA

3 DE FEVEREIRO DE 1874

243134

PODER JUDICIÁRIO

TRIBUNAL DE JUSTIÇA DO ESTADO DE SÃO PAULO

Concurso Público

001. PROVA OBJETIVA

Escrevente Técnico Judiciário

- Você recebeu sua folha de respostas e este caderno contendo 100 questões objetivas.
- Confira seu nome e número de inscrição impressos na capa deste caderno e na folha de respostas.
- Quando for permitido abrir o caderno, verifique se está completo ou se apresenta imperfeições. Caso haja algum problema, informe ao fiscal da sala.
- Leia cuidadosamente todas as questões e escolha a resposta que você considera correta.
- Marque, na folha de respostas, com caneta de tinta azul ou preta, a letra correspondente à alternativa que você escolheu.
- A duração da prova é de 5 horas, já incluído o tempo para o preenchimento da folha de respostas.
- Só será permitida a saída definitiva da sala e do prédio após transcorridas 2 horas e 30 minutos do início da prova.
- Ao sair, você entregará ao fiscal a folha de respostas e este caderno, podendo levar apenas o rascunho de gabarito, localizado em sua carteira, para futura conferência.
- Até que você saia do prédio, todas as proibições e orientações continuam válidas.

AGUARDE A ORDEM DO FISCAL PARA ABRIR ESTE CADERNO DE QUESTÕES.

Nome do candidato

Prédio | Sala | Carteira | Inscrição

FUNDAÇÃO vunesp

26.04.2015

www.pciconcursos.com.br

www.pciconcursos.com.br

LÍNGUA PORTUGUESA

Leia o texto, para responder às questões de números **01** a **07**.

Ser gentil é um ato de rebeldia. Você sai às ruas e insiste, briga, luta para se manter gentil. O motorista quase te mata de susto buzinando e te xingando porque você usou a faixa de pedestres quando o sinal estava fechado para ele. Você posta um pensamento gentil nas redes sociais apesar de ler dezenas de comentários xenofóbicos, homofóbicos, irônicos e maldosos sobre tudo e todos. Inclusive você. Afinal, você é obviamente um idiota gentil.

Há teorias evolucionistas que defendem que as sociedades com maior número de pessoas altruístas sobreviveram por mais tempo por serem mais capazes de manter a coesão. Pesquisadores da atualidade dizem, baseados em estudos, que gestos de gentileza liberam substâncias que proporcionam prazer e felicidade.

Mas gentileza virou fraqueza. É preciso ser macho pacas para ser gentil nos dias de hoje. Só consigo associar a aversão à gentileza à profunda necessidade de ser – ou parecer ser – invencível e bem-sucedido. Nossas fragilidades seriam uma vergonha social. Um empecilho à carreira, ao acúmulo de dinheiro.

Não ter tempo para gentilezas é bonito. É justificável diante da eterna ambivalência humana: queremos ser bons, mas temos medo. Não dizer bom-dia significa que você é muito importante. Ou muito ocupado. Humilhar os que não concordam com suas ideias é coisa de gente forte. E que está do lado certo. Como se houvesse um lado errado. Porque, se nenhum de nós abrir a boca, ninguém vai reparar que no nosso modelo de felicidade tem alguém chorando ali no canto. Porque ser gentil abala sua autonomia. Enfim, ser gentil está fora de moda. Estou sempre fora de moda. Querendo falar de gentileza, imaginem vocês! Pura rebeldia. Sair por aí exibindo minhas vulnerabilidades e, em ato de pura desobediência civil, esperar alguma cumplicidade. Deve ser a idade.

(Ana Paula Padrão, Gentileza virou fraqueza. Disponível em: <http://www.istoe.com.br>. Acesso em: 27 jan 2015. Adaptado)

01. É correto inferir que, do ponto de vista da autora, a gentileza

(A) representa um hábito primitivo, que pouco afeta as relações interpessoais.

(B) é uma qualidade desvalorizada em nossa sociedade nos dias atuais.

(C) é uma via de mão dupla, por isso não deve ser praticada se não houver reciprocidade.

(D) é prerrogativa dos que querem ter sua importância reconhecida socialmente.

(E) restringe-se ao gênero masculino, pois este representa os mais fortes.

02. No final do último parágrafo, a autora caracteriza a gentileza como “ato de pura desobediência civil”; isso permite deduzir que

(A) é inviável, em qualquer época, opor-se às práticas e aos protocolos sociais de relacionamento humano.

(B) é possível ao sujeito aderir às ideias dos mais fortes, sem medo de ver atingida sua individualidade, no contexto geral.

(C) obedecer às normas sociais gera prazer, ainda que isso signifique seguir rituais de incivilidade e praticar a intolerância.

(D) assumir a prática da gentileza é rebelar-se contra códigos de comportamento vigentes, mesmo que não declarados.

(E) há, nas sociedades modernas, a constatação de que a vulnerabilidade de alguns está em ver a felicidade como ato de rebeldia.

03. Para responder à questão, considere a seguinte passagem, no contexto geral da crônica:

Não ter tempo para gentilezas é bonito. […] Não dizer bom-dia significa que você é muito importante. Ou muito ocupado. Humilhar os que não concordam com suas ideias é coisa de gente forte. E que está do lado certo.

Com essas afirmações, a autora

(A) expõe o que realmente pensa de quem é gentil com os semelhantes.

(B) aponta, ironicamente, o ponto de vista de pessoas não adeptas da gentileza.

(C) informa literalmente efeitos positivos que vê na falta de gentileza.

(D) adere às ideias dos não corteses, com os quais acaba se identificando.

(E) revela que também tolera atitudes não gentis e grosseiras.

04. As palavras destacadas nas passagens – (I) … as sociedades com maior número de pessoas **altruístas** sobreviveram por mais tempo… e (II) É justificável diante da eterna **ambivalência** humana: queremos ser bons, mas temos medo… – têm sentido contextual de

(A) (I) coerentes e (II) dualidade.

(B) (I) dedicadas aos semelhantes e (II) ambiência.

(C) (I) dotadas de autonomia e (II) duplicidade.

(D) (I) praticantes da filantropia e (II) ambiguidade.

(E) (I) afáveis e (II) multiplicidade.

www.pciconcursos.com.br

Para responder às questões de números **05** e **06**, considere a seguinte passagem:

Há teorias evolucionistas que defendem que as sociedades com maior número de pessoas altruístas sobreviveram por mais tempo **por serem mais capazes de manter a coesão.**

05. No trecho – **Há** teorias evolucionistas… –, a substituição do verbo destacado está de acordo com a norma-padrão de concordância em:

(A) Podem existirem.

(B) Existem.

(C) Deve existir.

(D) Podem haver.

(E) Vão haver.

06. É correto afirmar que a frase destacada na passagem expressa, em relação à que a antecede, o sentido de

(A) causa.

(B) finalidade.

(C) tempo.

(D) adição.

(E) condição.

07. Observa-se que, no 1º parágrafo, a autora emprega os pronomes ***te*** e ***você*** para se referir a um virtual leitor e, no 3º parágrafo, emprega a expressão ***pacas*** (*É preciso ser macho pacas*).

Essas duas escolhas permitem inferir que ela

(A) escreve para um público leitor de textos nas redes sociais, razão pela qual é obrigada a deixar de lado a norma culta do português.

(B) despreza convenções da língua-padrão, por crer na inaptidão do leitor para compreender estruturas complexas.

(C) rejeita um linguajar jovem, embora formal, contando com a adesão dos leitores mais habituados a ler.

(D) evita atrair a atenção do público mais escolarizado e menos exigente em relação à informalidade da língua.

(E) pode conseguir maior identificação com seu público leitor, optando por soluções de linguagem de feição mais informal.

08. Assinale a alternativa que preenche, respectivamente, as lacunas do enunciado a seguir, observando a concordância nominal e verbal de acordo com a norma-padrão.

Mais de um conhecido meu não _____ gentilezas, infelizmente. Para alguns, certos gestos _____ coisa de idiota, de gente _____ fora de moda. Com esses, é _____ paciência.

(A) pratica … constitui … meio … necessária

(B) praticam … constituem … meia … necessária

(C) pratica … constituem … meio … necessário

(D) pratica … constitui … meia … necessário

(E) praticam … constitui … meio … necessário

09.

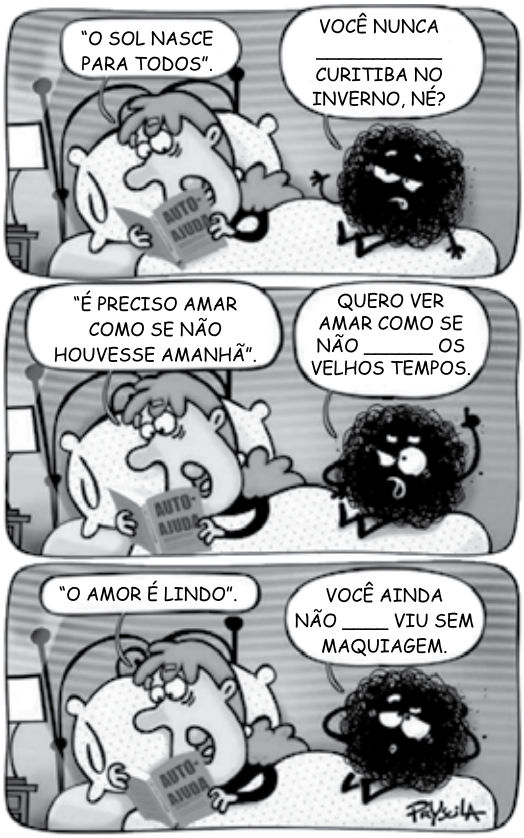

Leia o texto da tira.

(Pryscila. Disponível em:<http://www1.folha.uol.com.br/>. Acesso em: 02 fev 2015. Adaptado)

Assinale a alternativa que preenche, correta e respectivamente, as lacunas da tira.

(A) foi em … houvessem … o

(B) veio em … houvesse … o

(C) foi à … houvessem … lhe

(D) foi a … houvesse … o

(E) veio a … houvessem … lhe

www.pciconcursos.com.br

Leia o texto, para responder às questões de números **10** a **15**.

Palavras, percebemos, são pessoas. Algumas são sozinhas: Abracadabra. Eureca. Bingo. Outras são promíscuas (embora prefiram a palavra "gregária"): estão sempre cercadas de muitas outras: Que. De. Por.

Algumas palavras são casadas. A palavra caudaloso, por exemplo, tem união estável com a palavra rio – você dificilmente verá caudaloso andando por aí acompanhada de outra pessoa. O mesmo vale para frondosa, que está sempre com a árvore. Perdidamente, coitado, é um advérbio que só adverbia o adjetivo apaixonado. Nada é ledo a não ser o engano, assim como nada é crasso a não ser o erro. Ensejo é uma palavra que só serve para ser aproveitada. Algumas palavras estão numa situação pior, como calculista, que vive em constante ménage(*), sempre acompanhada de assassino, frio e e.

Algumas palavras dependem de outras, embora não sejam grudadas por um hífen – quando têm hífen elas não são casadas, são siamesas. Casamento acontece quando se está junto por algum mistério. Alguns dirão que é amor, outros dirão que é afinidade, carência, preguiça e outros sentimentos menos nobres (a palavra engano, por exemplo, só está com ledo por pena – sabe que ledo, essa palavra moribunda, não iria encontrar mais nada a essa altura do campeonato).

Esse é o problema do casamento entre as palavras, que por acaso é o mesmo do casamento entre pessoas. Tem sempre uma palavra que ama mais. A palavra árvore anda com várias palavras além de frondosa. O casamento é aberto, mas para um lado só. A palavra rio sai com várias outras palavras na calada da noite: grande, comprido, branco, vermelho – e caudaloso fica lá, sozinho, em casa, esperando o rio chegar, a comida esfriando no prato.

Um dia, caudaloso cansou de ser maltratado e resolveu sair com outras palavras. Esbarrou com o abraço que, por sua vez, estava farto de sair com grande, essa palavra tão gasta. O abraço caudaloso deu tão certo que ficaram perdidamente inseparáveis. Foi em Manuel de Barros. Talvez pra isso sirva a poesia, pra desfazer ledos enganos em prol de encontros mais frondosos.

(Gregório Duvivier, Abraço caudaloso. Disponível em: <http://www1.folha.uol.com.br/>. Acesso em: 02 fev 2015. Adaptado)

(*) ménage: coabitação, vida em comum de um casal, unido legitimamente ou não.

10. A partir da ideia de que palavras "são pessoas", o autor atribui às palavras caracterização própria de humanos. É correto afirmar que, nesse procedimento, ele emprega

(A) palavras em sentido figurado.

(B) palavras de gíria de jovens.

(C) termos de uso regional.

(D) expressões de vocabulário técnico.

(E) palavras ainda não dicionarizadas.

11. No segundo parágrafo, o autor aponta combinações de palavras que geram as expressões "erro **crasso**" e "aproveitar o **ensejo**". Os termos nelas destacados significam, respectivamente,

(A) premeditado e tempo.

(B) grosseiro e ocasião.

(C) imprevisto e dia.

(D) calculado e companhia.

(E) clássico e oportunidade.

12. Observe o comentário acerca de advérbio e de adjetivo expresso na frase – Perdidamente, coitado, é um advérbio que só adverbia o adjetivo apaixonado. – e assinale a alternativa em que os termos destacados são (I) advérbio modificando adjetivo e (II) adjetivo.

(A) (I) tem **sempre**; (II) é **aberto**.

(B) (I) **sempre** acompanhada; (II) algum **mistério**.

(C) (I) **dificilmente** verá; (II) **outras** palavras.

(D) (I) **várias** palavras; (II) palavra **moribunda**.

(E) (I) **menos** nobres; (II) união **estável**.

www.pciconcursos.com.br

13. Na passagem – Outras são promíscuas (embora prefiram a palavra “gregária”): estão sempre cercadas de muitas outras: Que. **De**. **Por**. –, as palavras destacadas são preposições. Assinale a alternativa em que elas estão empregadas de acordo com a norma-padrão de regência verbal e nominal.

(A) Eles se admiram **de** que tenhamos preferência **por** funcionários mais experientes.

(B) Recusa-se **de** ajudar, ficando indiferente **por** nosso problema.

(C) Persiste **de** falar conosco, que somos os responsáveis **por** tudo.

(D) Há um que hesita **de** fazer o negócio; os demais são favoráveis **por** comprar o terreno.

(E) Ele insiste **de** negar tudo, mas é suspeito **por** ter recebido propina.

14. Assinale a alternativa que reescreve, com correção e sem alteração de sentido, a passagem – Algumas palavras dependem de outras, embora não sejam grudadas por um hífen.

(A) Desde que não sejam grudadas por um hífen, algumas palavras dependem de outras.

(B) Algumas palavras dependem de outras, quando não são grudadas por um hífen.

(C) Contanto que não sejam grudadas por um hífen, algumas palavras dependem de outras.

(D) Algumas palavras dependem de outras, exceto se são grudadas por um hífen.

(E) Apesar de não serem grudadas por um hífen, algumas palavras dependem de outras.

15. Na passagem – O abraço caudaloso deu tão certo **que ficaram perdidamente inseparáveis**. –, o trecho destacado expressa, em relação ao anterior, ideia de

(A) tempo.

(B) causa.

(C) modo.

(D) consequência.

(E) condição.

Leia o texto, para responder às questões de números **16** a **21**.

O fim do direito é a paz, o meio de que se serve para consegui-lo é a luta. Enquanto o direito estiver sujeito às ameaças da injustiça – e isso perdurará enquanto o mundo for mundo –, ele não poderá prescindir da luta. A vida do direito é a luta: luta dos povos, dos governos, das classes sociais, dos indivíduos.

Todos os direitos da humanidade foram conquistados pela luta; seus princípios mais importantes tiveram de enfrentar os ataques daqueles que a ele se opunham; todo e qualquer direito, seja o direito de um povo, seja o direito do indivíduo, só se afirma por uma disposição **ininterrupta** para a luta. O direito não é uma simples ideia, é uma força viva. Por isso a justiça sustenta numa das mãos a balança com que pesa o direito, enquanto na outra segura a espada por meio da qual o defende. A espada sem a balança é a força bruta, a balança sem a espada, a impotência do direito. Uma completa a outra, e o verdadeiro estado de direito só pode existir quando a justiça sabe brandir a espada com a mesma **habilidade** com que manipula a balança.

O direito é um trabalho sem tréguas, não só do Poder Público, mas de toda a população. A vida do direito nos oferece, num simples relance de olhos, o espetáculo de um esforço e de uma luta incessante, como o despendido na produção econômica e espiritual. Qualquer pessoa que se veja na contingência de ter de sustentar seu direito participa dessa tarefa de âmbito nacional e contribui para a realização da ideia do direito.

É verdade que nem todos enfrentam o mesmo desafio. A vida de milhares de indivíduos desenvolve-se tranquilamente e sem obstáculos dentro dos limites fixados pelo direito. Se lhes disséssemos que o direito é a luta, não nos compreenderiam, pois só veem nele um estado de paz e de ordem.

(Rudolf von Ihering, *A luta pelo direito*)

16. É correto concluir que, do ponto de vista do autor,

(A) as injustiças perdurarão enquanto os povos lutarem.

(B) toda luta é uma forma de injustiça.

(C) nada justifica a luta, nem mesmo a paz.

(D) a luta é indispensável para o direito.

(E) o direito termina quando há paz.

www.pciconcursos.com.br

17. Deve-se concluir, com base nas ideias do autor, que a balança e a espada sustentadas pela justiça simbolizam, respectivamente,

(A) pacificação e insubordinação.

(B) solenidade e coerção.

(C) ponderação e proteção.

(D) persuasão e perenidade.

(E) mediação e brutalidade.

18. As palavras destacadas no 2º parágrafo – **ininterrupta** e **habilidade** – têm antônimos corretos, respectivamente, em:

(A) insistente e descaso.

(B) desinteressada e imperícia.

(C) interminável e destreza.

(D) feroz e presteza.

(E) descontinuada e inaptidão.

19. Assinale a alternativa em que uma das vírgulas foi empregada para sinalizar a omissão de um verbo, tal como ocorre na passagem – A espada sem a balança é a força bruta, a balança sem a espada, a impotência do direito.

(A) Todavia, não pretendo entrar em minúcias, pois nunca chegaria ao fim.

(B) A cabeça de Jano tem face dupla: a uns volta uma das faces, aos demais, a outra.

(C) O direito, no sentido objetivo, compreende os princípios jurídicos manipulados pelo Estado.

(D) Do autor exige-se que prove, até o último centavo, o interesse pecuniário.

(E) É que, conforme já ressaltei várias vezes, a essência do direito está na ação.

20. De acordo com a norma-padrão, o pronome destacado pode ser colocado também depois do verbo no trecho:

(A) A vida do direito **nos** oferece…

(B) … segura a espada por meio da qual **o** defende.

(C) … só **se** afirma por uma disposição ininterrupta para a luta...

(D) … o meio de que **se** serve para consegui-lo…

(E) Se **lhes** disséssemos que o direito é a luta…

21. Observe os verbos destacados nas passagens – … enfrentar os ataques daqueles que a ele se **opunham**… / … só **veem** nele um estado de paz e de ordem… – e assinale a alternativa em que estão corretamente conjugados os verbos **opor**, **ver** e os demais assinalados, que seguem o mesmo padrão de conjugação destes.

(A) Cada vez que **prever** resistência dos funcionários às decisões do chefe, ele intervirá, antes que todos se **indisponham**.

(B) Se não se **indisporem** com as amigas do filho, os pais permitirão que elas o **revejam** quando ele retornar.

(C) Haverá problema se ele **ver** que houve manipulação de dados; certamente se **predisporá** a cancelar tudo.

(D) Se os interessados não se **opuserem** nem **previrem** razão para protelar o ato, amanhã mesmo será escolhido o síndico do condomínio.

(E) **Opormos** resistência à liderança dele foi um erro; agora querem que **revemos** nossa posição.

22. Assinale a alternativa em que o pronome destacado está empregado de acordo com a norma-padrão.

(A) Há milhares de indivíduos **onde** a sua vida se desenvolve tranquilamente e sem obstáculos.

(B) A luta garante a conquista dos direitos da humanidade, **o qual** os princípios mais importantes dela foram atacados.

(C) O mundo conhece a paz graças aos povos, governos, classes sociais e indivíduos, **cuja** luta a garante.

(D) O direito é uma força viva, **onde** os homens batalham incessantemente para manter.

(E) A Justiça tem numa das mãos uma balança, **cuja** representa a garantia de que o direito será pesado, ponderado.

www.pciconcursos.com.br

23. O sinal indicativo de crase está empregado de acordo com a norma-padrão em:

(A) O caso exige tratamento igual às partes, sem fazer exceção à ré.

(B) Todos os documentos serão encaminhados às partes à partir da próxima semana.

(C) Todos tiveram de comparecer perante à autoridade, prestando contas à ela.

(D) Recusa-se à entregar às certidões antes do final do expediente.

(E) Encaminhamos à V.Exª os documentos à que se refere o Edital.

24.

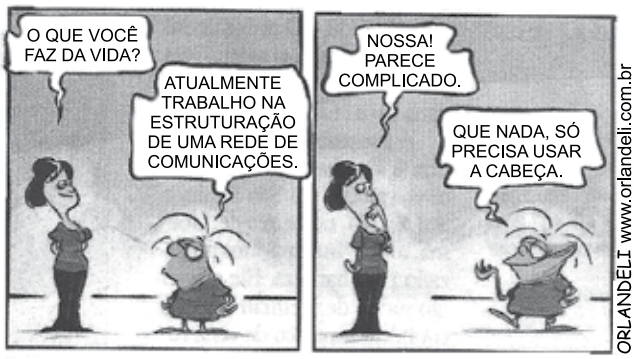

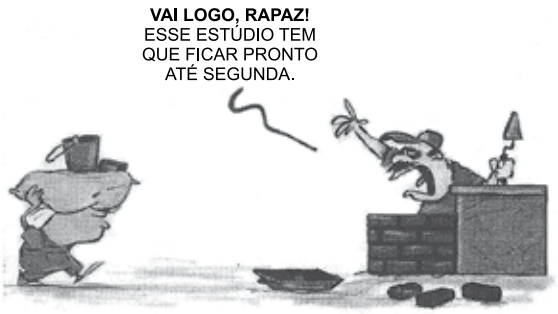

Considere a tira.

(Orlandeli, *Diário da Região*, 10.01.2015)

Nessa tira, que tem Grump como personagem principal, um dos fatores responsáveis pelo efeito de humor está

(A) na manifestação de curiosidade da interlocutora de Grump.

(B) no duplo sentido da expressão “usar a cabeça”.

(C) nas palavras grosseiras do chefe de Grump.

(D) na obediência de Grump às ordens do chefe.

(E) nas palavras informais do diálogo entre Grump e a moça.

CONHECIMENTOS EM DIREITO

Direito Penal

25. O *caput* do art. 293 do CP tipifica a falsificação de papéis públicos, especial e expressamente no que concerne às seguintes ações:

(A) corrupção e produção.

(B) produção e confecção.

(C) adulteração e corrupção.

(D) fabricação e alteração.

(E) contrafação e conspurcação.

26. O crime de falsidade ideológica (CP, art. 299) tem pena aumentada de sexta parte se

(A) o agente é funcionário público e comete o crime prevalecendo-se do cargo.

(B) cometido com o fim de produzir prova em processo penal.

(C) cometido por motivo egoístico.

(D) a vítima sofre vultoso prejuízo.

(E) o agente aufere lucro.

27. O peculato culposo

(A) tem a ilicitude excluída se o agente repara o dano a qualquer tempo.

(B) é punido com detenção, de dois a doze anos, e multa.

(C) é fato atípico, pois não está expressamente previsto no CP.

(D) é punido com a mesma pena do peculato doloso.

(E) tem a punibilidade extinta se o agente repara o dano antes da sentença irrecorrível.

www.pciconcursos.com.br

28. O funcionário público que tem conhecimento de infração cometida no exercício do cargo por subordinado e que, por indulgência, não promove sua responsabilização e também não comunica o fato ao superior competente para tanto pratica

(A) corrupção passiva (CP, art. 317).

(B) corrupção ativa (CP, art. 333).

(C) condescendência criminosa (CP, art. 320).

(D) prevaricação (CP, art. 319).

(E) fato atípico, pois não está descrito expressamente como crime no CP.

29. Com intuito de proteger seu filho, João comparece perante a autoridade policial e, falsamente, diz ter praticado o crime que em verdade fora praticado por seu filho. João

(A) não comete crime algum, pois não está descrito expressamente como crime no CP.

(B) comete autoacusação falsa.

(C) comete falsa comunicação de crime.

(D) comete falso testemunho.

(E) comete falso testemunho, mas não será punido por expressa disposição legal.

30. Marcos, advogado, solicita certa quantia em dinheiro a Pedro, seu cliente, pois esclarece que mediante o pagamento dessa quantia em dinheiro pode "acelerar" o andamento de um processo. Informa que seria amigo do escrevente do cartório judicial – o qual também seria remunerado pela celeridade, segundo Marcos. Pedro, inicialmente, tem intenção de aceitar a oferta, mas verifica que Marcos mentiu, pois não é amigo do funcionário público. Pedro nega-se a entregar a Marcos qualquer quantia e não aceita a oferta.

É correto afirmar que Marcos

(A) praticou corrupção passiva (CP, art. 317) e Pedro corrupção ativa (CP, art. 333).

(B) praticou corrupção passiva (CP, art. 317) e Pedro não cometeu crime algum.

(C) e Pedro não praticaram crime algum, pois os fatos não evoluíram.

(D) praticou exploração de prestígio (CP, art. 357) e Pedro não cometeu crime algum.

(E) e Pedro praticaram corrupção passiva (CP, art. 317).

Direito Processual Penal

31. Ao Ministério Público compete, de acordo com o art. 257 do CPP, fiscalizar a execução da lei e promover, privativamente, a ação penal

(A) pública incondicionada, e manifestar-se como *custos legis*, nas ações penais públicas condicionadas.

(B) pública e, quando houver representação da vítima, promover em seu nome a ação penal privada.

(C) pública condicionada, e manifestar-se como *custos legis*, nas ações penais públicas incondicionadas.

(D) privada, quando houver representação da vítima.

(E) pública.

32. No que concerne à estruturação da defesa de acusados em juízo criminal, é correto afirmar (CPP, art. 263):

(A) o acusado que não constituir Advogado será obrigatoriamente defendido por Procurador Municipal ou Estadual.

(B) o Juiz não pode indicar Advogado de forma compulsória a um acusado, que sempre tem o direito inalienável de articular a própria defesa, ainda que não seja habilitado para tanto.

(C) o acusado que é Advogado pode apresentar defesa "em nome próprio", sem necessidade de constituição de outro profissional.

(D) apenas nos crimes mais graves o acusado deve obrigatoriamente ser assistido por Advogado, podendo articular a própria defesa, mesmo sem habilitação, nos casos em que não está em risco sua liberdade.

(E) se for indicado um Defensor Público ao acusado, este não pode desconstituí-lo para nomear um profissional de sua confiança.

33. Em que momento a lei processual penal (CPP, art. 363) considera que o processo completa sua formação?

(A) Citação do acusado.

(B) Juntada do mandado de citação aos autos.

(C) Apresentação de resposta escrita.

(D) Recebimento da denúncia.

(E) Constituição de defensor após a citação.

www.pciconcursos.com.br

34. Nos procedimentos _____, oferecida a denúncia ou queixa, o juiz, se não a rejeitar liminarmente, recebê-la-á e _____ (CPP, art. 396).

Assinale a alternativa que preenche, adequada e respectivamente, as lacunas.

(A) sumário e sumaríssimo … designará audiência de instrução e interrogatório

(B) ordinário e sumário … ordenará a citação do acusado para responder à acusação, por escrito, no prazo de 10 (dez) dias

(C) comuns … designará audiência de instrução e interrogatório

(D) ordinário e sumário ... designará audiência de instrução e interrogatório

(E) comuns … ordenará a citação do acusado para responder à acusação, por escrito, no prazo de 15 (quinze) dias

35. Nas infrações penais de menor potencial ofensivo, quando o juizado especial criminal encaminhar ao juízo comum as peças existentes para a adoção de outro procedimento, de acordo com o art. 538 do CPP, o rito adotado será

(A) o sumaríssimo.

(B) o ordinário.

(C) o especial.

(D) o sumário.

(E) livremente estabelecido pelo juiz.

36. O processo perante o Juizado Especial Criminal objetivará, sempre que possível, a reparação dos danos sofridos pela vítima e a aplicação de pena não privativa de liberdade. Nesse contexto, de acordo com o expresso texto do art. 62 da Lei nº 9.099/95, orientar-se-á pelos critérios de

(A) oralidade, informalidade, economia processual e celeridade, apenas.

(B) oralidade, informalidade, economia processual, celeridade e verdade formal.

(C) oralidade, informalidade e economia processual, apenas.

(D) oralidade e economia processual, apenas.

(E) economia processual e celeridade, apenas.

Direito Processual Civil

37. Incumbe ao escrivão

(A) estar presente às audiências e coadjuvar o juiz na manutenção da ordem.

(B) efetuar avaliações e executar as ordens do juiz a que estiver subordinado.

(C) fazer pessoalmente as penhoras e arrestos.

(D) dar certidão de qualquer ato ou termo do processo, desde que determinado por despacho exarado por juiz competente.

(E) redigir, em forma legal, os ofícios, mandados, cartas precatórias e mais atos que pertencem ao seu ofício.

38. Quanto aos atos do juiz, assinale a alternativa correta.

(A) Decisão interlocutória é o ato pelo qual o juiz, no curso do feito, põe fim ao processo, resolvendo todas as questões que deram causa à propositura da ação.

(B) São atos meramente ordinatórios, forma pela qual o juiz resolve questão incidente, quando praticados em decorrência de juntada de documento essencial para o deslinde da causa.

(C) Os atos meramente ordinatórios, como a juntada e a vista obrigatória, independem de despacho, devendo ser praticados de ofício pelo servidor e revistos pelo juiz quando necessários.

(D) Recebe a denominação de acórdão o julgamento proferido pelos tribunais, desde que julguem o mérito da demanda e reformem a sentença.

(E) Decisão interlocutória compreende todos os demais atos do juiz praticados no processo, de ofício ou a requerimento da parte, a cujo respeito a lei não estabelece outra forma.

www.pciconcursos.com.br

39. No que diz respeito aos atos processuais praticados perante o Juizado Especial Cível, assinale a alternativa correta.

(A) Todos serão registrados resumidamente, em notas manuscritas, datilografadas, taquigrafadas ou estenotipadas.

(B) Não serão declarados nulos sem que tenha havido prejuízo, sendo válidos sempre que preencherem as finalidades para as quais forem realizados.

(C) Nenhum ato processual essencial será praticado sem a presença de advogado.

(D) Serão públicos e poderão realizar-se em horário noturno, conforme dispuserem as normas de organização judiciária, exceto os relativos exclusivamente ao estado da pessoa, que correrão em segredo de justiça.

(E) Não poderá ser solicitada a prática de atos processuais em outra Comarca, exceto se se tratar de perícia técnica.

40. Quanto aos processos que tramitam perante os Juizados Especiais da Fazenda Pública, assinale a alternativa correta.

(A) O cumprimento da sentença com trânsito em julgado, que imponha obrigação de fazer, será efetuado mediante ofício do juiz à autoridade citada para a causa, com cópia da sentença ou do acordo.

(B) A Fazenda terá prazo em quádruplo para contestar e em dobro para recorrer.

(C) Nas causas que correm perante esse Juizado, haverá reexame necessário no caso de procedência do pedido do autor.

(D) No foro em que estiverem instalados, a competência é relativa.

(E) Não é possível pedido para providências cautelatórias ou antecipatórias no curso do processo.

41. Quanto ao pedido feito pelo autor na petição inicial, assinale a alternativa correta.

(A) Não é possível a formulação de mais de um pedido, quando cada um corresponder a tipo diverso de procedimento.

(B) É ilícito formular mais de um pedido em ordem sucessiva, por não ser possível ao juiz conhecê-los de modo contínuo.

(C) Os pedidos são interpretados extensivamente, devendo haver pedido explícito para o pagamento do principal e dos juros legais.

(D) É permitida a cumulação, num único processo, contra o mesmo réu, de vários pedidos, ainda que entre eles não haja conexão.

(E) Antes da sentença, o autor poderá aditar o pedido, correndo à sua conta as custas acrescidas em razão dessa iniciativa.

42. O agravo retido é modalidade de recurso. Quanto a isso, assinale a alternativa correta.

(A) Será dirigido diretamente ao tribunal competente, por meio de petição, ocasião em que o relator convocará o juiz para demonstrar interesse em reformar a decisão.

(B) Não se conhecerá do agravo se a parte não requerer expressamente, nas razões ou na resposta da apelação, sua apreciação pelo Tribunal.

(C) Depende de preparo e pagamento das custas de porte e remessa.

(D) Não permite a oitiva da parte contrária, uma vez que somente será apreciado se houver apelação.

(E) O agravante requererá que se forme instrumento com as peças necessárias para o julgamento.

43. Os atos processuais são atos das partes, do juiz e dos auxiliares da Justiça, e a eles são assinalados prazos para cumprimento. Nesse caso, assinale a alternativa correta.

(A) Não havendo preceito legal nem assinação pelo juiz, será de cinco dias o prazo para a prática de ato processual a cargo da parte.

(B) Decorrido o prazo, extingue-se, mediante declaração judicial, o direito de praticar o ato.

(C) Os atos processuais realizar-se-ão nos prazos prescritos em lei. Quando esta for omissa, o juiz determinará que os prazos se cumpram em cinco dias.

(D) A parte não poderá renunciar ao prazo estabelecido exclusivamente em seu favor.

(E) Salvo disposição em contrário, computar-se-ão os prazos, incluindo-se o dia do começo e o do vencimento.

www.pciconcursos.com.br

Direito Constitucional

44. João é ex-jogador de futebol e, embora não graduado em Educação Física, é treinador e monitor de uma escola de futebol. João não tem registro no Conselho Regional de Educação Física – CREF e está sendo compelido, pelo Conselho Regional de sua cidade, a ter registro em seus quadros. O advogado de João explicou-lhe corretamente que, nos termos da Constituição Federal,

(A) o CREF só pode obrigá-lo a ter registro se houver norma interna desse Conselho que imponha a treinadores e monitores de futebol terem registro em seus quadros.

(B) seu registro nos quadros do CREF não será obrigatório, ainda que haja lei estabelecendo sua obrigatoriedade, uma vez que a Constituição assegura a liberdade de exercício de qualquer trabalho, ofício ou profissão.

(C) o CREF pode obrigá-lo a ter registro, independentemente de qualquer disposição legal, já que possui poder de polícia.

(D) não poderá exercer a profissão de treinador e monitor de futebol caso não haja lei que regulamente essa profissão, sendo, nessa hipótese, descabida a exigência de registro nos quadros do CREF.

(E) seu registro nos quadros do CREF será obrigatório caso haja lei que imponha essa obrigatoriedade, não sendo suficiente norma interna do CREF a respeito.

45. Segundo a Constituição Federal, é correto afirmar que

(A) não é possível a concessão de *habeas corpus* quando alguém se ache ameaçado de sofrer violência ou coação em sua liberdade de locomoção, por ilegalidade ou abuso de poder, devendo a violência ou coação estarem concretizadas.

(B) conceder-se-á mandado de segurança para proteger direito líquido e certo, ainda que amparado por *habeas corpus* ou *habeas data*, quando o responsável pela ilegalidade ou abuso de poder for autoridade pública ou agente de pessoa jurídica no exercício de atribuições do Poder Público.

(C) não pode haver prisão civil por dívida, exceto nos termos estabelecidos pela própria Constituição.

(D) qualquer cidadão é parte legítima para impetrar mandado de segurança coletivo.

(E) pode ser concedido mandado de injunção caso a norma regulamentadora viole o exercício dos direitos e liberdades constitucionais.

46. É correto afirmar que a Constituição Federal

(A) conferiu direitos sociais diferenciados aos trabalhadores urbanos e rurais, tendo em vista as particularidades do exercício de cada um desses trabalhos.

(B) possibilitou o trabalho noturno, perigoso ou insalubre apenas a maiores de 16 anos, proibindo-o aos maiores de 14 e menores de 16 anos que trabalham na condição de aprendiz.

(C) inseriu a propriedade entre os direitos sociais.

(D) inseriu entre os direitos dos trabalhadores a irredutibilidade do salário, salvo, contudo, o disposto em convenção ou acordo coletivo.

(E) garantiu aos trabalhadores o seguro-desemprego, em caso de desemprego voluntário ou involuntário.

47. Ricardo, cuja mãe é brasileira e cujo pai é chileno, nasceu no México, durante uma viagem de sua mãe a esse país, a serviço do Brasil. Nos termos da Constituição Federal, Ricardo

(A) não poderá naturalizar-se brasileiro, uma vez que seu pai é chileno.

(B) poderá naturalizar-se brasileiro caso opte, a qualquer tempo, pela nacionalidade brasileira, ainda que resida no estrangeiro.

(C) será considerado brasileiro nato, desde que sua mãe retorne ao Brasil imediatamente após o término do serviço.

(D) poderá naturalizar-se brasileiro caso venha a residir por pelo menos 1 ano ininterrupto no Brasil.

(E) é brasileiro nato.

48. A administração pública direta e indireta deve observar o seguinte comando constitucional:

(A) os vencimentos dos cargos do Poder Legislativo e do Poder Judiciário não poderão ser superiores aos pagos pelo Poder Executivo.

(B) o direito de greve será exercido nos termos definidos pela associação sindical.

(C) os cargos em comissão devem ser preenchidos exclusivamente por servidores ocupantes de cargo efetivo.

(D) os acréscimos pecuniários percebidos por servidor público serão computados e acumulados para fins de concessão de acréscimos ulteriores.

(E) é vedado aos estrangeiros o acesso aos cargos, empregos e funções públicas.

www.pciconcursos.com.br

49. Maria tem 59 anos de idade e ingressou pela primeira vez no serviço público aos 49 anos, tendo ocupado, durante todo esse tempo, o mesmo cargo efetivo. Ela possui, no total de sua vida laboral, 10 anos de contribuição previdenciária junto ao Regime Próprio de Previdência dos Servidores, nunca tendo contribuído ao Regime Geral de Previdência Social. Maria, que pretende aposentar-se pelo Regime Próprio de Previdência dos Servidores, ao analisar as regras atuais estabelecidas na Constituição Federal, verificou que

(A) poderá aposentar-se voluntariamente, aos 60 anos, com proventos integrais.

(B) poderá aposentar-se voluntariamente, aos 60 anos, com proventos proporcionais ao tempo de contribuição.

(C) só poderá aposentar-se voluntariamente após completar o mínimo de 15 anos de contribuição previdenciária.

(D) só poderá aposentar-se voluntariamente após completar o mínimo de 30 anos de contribuição previdenciária.

(E) não poderá aposentar-se voluntariamente, tendo que se aposentar compulsoriamente aos 70 anos de idade.

Direito Administrativo

50. Escrivão-Diretor da 1ª Vara Cível da Comarca X determina que Escrevente Técnico Judiciário, a ele subordinado, destrua um documento, colocando-o em uma fragmentadora de papel. O Escrevente Técnico Judiciário percebe que o documento é uma petição assinada e devidamente protocolada, que deveria ser encartada em um processo que tramitava naquela Vara e que ainda não havia sido sentenciado. O Escrevente Técnico Judiciário deverá, nos termos do Estatuto dos Funcionários Públicos Civis do Estado de São Paulo,

(A) proceder conforme ordenado pelo Escrivão-Diretor, nada dizendo sobre o assunto, pois é dever do servidor público guardar sigilo sobre os assuntos da repartição.

(B) representar ao Juiz da Vara, já que é dever do servidor público representar contra ordens manifestamente ilegais.

(C) desempenhar com zelo e presteza os trabalhos de que for incumbido, destruindo o documento.

(D) utilizar-se do documento como papel de rascunho para seu trabalho, considerando que é dever do servidor público zelar pela economia do material do Estado.

(E) cumprir a ordem, pois é dever do servidor público cooperar e manter espírito de solidariedade com os companheiros de trabalho.

51. Acerca das penalidades previstas pelo Estatuto dos Funcionários Públicos Civis do Estado de São Paulo, é correto afirmar que

(A) a pena de suspensão, que não excederá 30 (trinta) dias, será aplicada em caso de falta grave ou de reincidência.

(B) a pena de repreensão será aplicada verbalmente, nos casos de indisciplina ou falta de cumprimento dos deveres.

(C) em restando configurado o abandono de cargo, caberá a aplicação da pena de suspensão.

(D) praticar ato definido como crime contra a administração pública enseja a aplicação da demissão a bem do serviço público.

(E) a autoridade que aplicar a pena de suspensão poderá converter essa penalidade em multa, na base de 75% (setenta e cinco por cento) por dia de remuneração.

52. João, Escrevente Técnico Judiciário lotado em uma Vara Criminal, praticou ato de insubordinação grave, em 20 de janeiro de 2012. Iniciou-se a apuração preliminar dos fatos de imediato, logo no dia 22 de janeiro de 2012. Mas esta somente veio a ser concluída em dezembro de 2014, concluindo pela prática da infração disciplinar consistente na insubordinação grave, com a ressalva de que João sempre foi um servidor exemplar sem nunca ter sofrido qualquer penalidade disciplinar anteriormente. Nesse caso, a conduta a ser adotada pela autoridade competente, na data de hoje, nos termos do Estatuto dos Funcionários Públicos Civis do Estado de São Paulo, é a

(A) aplicação imediata da pena de suspensão a João, pois esta é a penalidade cabível para ato de insubordinação.

(B) declaração da extinção da punibilidade pela prescrição, que, neste caso, em razão da natureza menos grave da insubordinação, ocorreu em dois anos.

(C) instauração do processo administrativo disciplinar, assegurados o contraditório e a ampla defesa, para que se decida acerca da penalidade aplicável.

(D) aplicação imediata da pena de repreensão a João, pois esta é a penalidade cabível para ato de insubordinação.

(E) decisão do processo pela aplicação da pena de demissão a bem do serviço público, face à natureza grave do ato de insubordinação.

www.pciconcursos.com.br

53. Em relação aos Procedimentos Disciplinares, nos termos do Estatuto dos Funcionários Públicos Civis do Estado de São Paulo, é correto afirmar que

(A) o processo administrativo deverá ser instaurado por portaria, no prazo improrrogável de 8 (oito) dias do recebimento da determinação, e concluído no de 90 (noventa) dias da citação do acusado.

(B) o prazo para recorrer da decisão em sindicância é de 10 (dez) dias, contados da publicação da decisão impugnada no Diário Oficial do Estado ou da intimação pessoal do servidor, quando for o caso.

(C) o servidor absolvido pela Justiça, mediante simples comprovação do trânsito em julgado de decisão que o absolveu por falta de provas, será reintegrado ao serviço público, no cargo que ocupava e com todos os direitos e vantagens devidas.

(D) a contagem do prazo será efetuada computando-se o dia inicial, antecipando-se o vencimento, que incidir em sábado, domingo, feriado ou facultativo, para o primeiro dia útil anterior.

(E) o pedido de reconsideração, que não poderá ser renovado, poderá ser deduzido diante de decisão tomada por Secretário do Estado em única instância, no prazo de 15 (quinze) dias.

54. Em apuração preliminar, verifica-se que servidor do Tribunal de Justiça do Estado de São Paulo, responsável por supervisionar as obras do Fórum da Comarca X, utilizou – em obra particular de construção de sua residência de veraneio – máquinas, equipamentos e materiais que se encontravam à disposição para a construção do Fórum. Nos termos da Lei Federal nº 8.429/92, o servidor praticou

(A) ato de improbidade administrativa previsto expressamente na lei como ato que atenta contra os princípios da Administração Pública.

(B) ato de improbidade administrativa previsto expressamente na lei como ato que causa prejuízo ao erário.

(C) ato de improbidade administrativa que não se encontra previsto expressamente na lei.

(D) ato ilegal, mas que não pode ser qualificado como ato de improbidade administrativa.

(E) ato de improbidade administrativa previsto expressamente na lei como ato que importa enriquecimento ilícito.

55. O agente público que se recusar a prestar declaração dos bens exigida pela Lei Federal nº 8.429/92, dentro do prazo determinado,

(A) poderá ser punido com a pena de repreensão.

(B) pagará multa por dia de atraso equivalente a 10% (dez por cento) do correspondente ao valor da remuneração que percebe por dia de trabalho.

(C) estará sujeito à penalidade de multa de até 25% (vinte e cinco por cento) de seus vencimentos anuais.

(D) será punido com a pena de demissão a bem do serviço público, sem prejuízo de outras sanções cabíveis.

(E) estará sujeito à suspensão dos vencimentos até que apresente a declaração devida.

56. A respeito da ação de improbidade administrativa, considerando o previsto na Lei Federal nº 8.429/92, é correto afirmar que

(A) estando a inicial em devida forma, o juiz mandará autuá-la e ordenará a notificação do requerido, para oferecer manifestação por escrito no prazo de 10 (dez) dias.

(B) a ação principal poderá ser proposta pela pessoa jurídica interessada, atuando nesse caso, obrigatoriamente, o Ministério Público como fiscal da lei, sob pena de nulidade.

(C) na ação principal, será seguido o rito sumário, sendo cabível a realização de transação, acordo ou conciliação.

(D) a sentença que julgar procedente ação civil de reparação de dano ou decretar a perda dos bens havidos ilicitamente determinará o pagamento em favor do Fundo Nacional de Interesses Difusos.

(E) em qualquer fase do processo, reconhecida a inadequação da ação de improbidade, o juiz extinguirá o processo com julgamento do mérito, não podendo ser a ação novamente intentada.

www.pciconcursos.com.br

Normas da Corregedoria Geral da Justiça

57. Os servidores da justiça darão atendimento prioritário às pessoas portadoras de deficiência, aos idosos, às gestantes, às lactantes e às pessoas acompanhadas por crianças de colo, mediante, exemplificativamente,

(A) fila única para atendimento em balcão, atendendo-se às pessoas rigorosamente por ordem de chegada, independentemente de sua condição.

(B) instalação de cadeiras para que as pessoas em tais condições esperem sentadas, pelo tempo que for necessário.

(C) triagem para atendimento das pessoas em tais condições em sala separada do restante do público, que deverá existir em todos os fóruns.

(D) atendimento imediato obrigatório quando da chegada das pessoas em tais condições ao balcão de atendimento.

(E) garantia de lugar privilegiado em filas ou distribuição de senhas com numeração adequada ao atendimento preferencial.

58. Acerca da autuação, abertura de volumes e numeração de feitos, preveem as Normas da Corregedoria Geral da Justiça que

(A) os autos de processos não excederão de 200 (duzentas) folhas em cada volume, salvo determinação judicial expressa em contrário ou para manter peça processual com seus documentos anexos, podendo, nestes casos, ser encerrado com mais ou menos folhas.

(B) ao receber a petição inicial ou a denúncia, o ofício de justiça providenciará, em 48 (quarenta e oito) horas, a autuação, nela afixando a etiqueta que, gerada pelo sistema informatizado e oriunda do distribuidor, atribui número ao processo.

(C) para a juntada, na mesma oportunidade, de duas ou mais petições ou documentos, será confeccionado um termo de juntada para cada uma das peças, com a devida descrição pormenorizada do conteúdo delas.

(D) deverá ser feita conclusão dos autos no prazo de 48 (quarenta e oito) horas e executados os atos processuais no prazo de 3 (três) a 5 (cinco) dias, dependendo da complexidade do ato a ser realizado.

(E) todas as conclusões ao juiz serão anotadas no sistema informatizado, acrescendo-se a carga, em meio físico ou eletrônico, no número máximo de 50 (cinquenta) processos por dia.

59. Consoante as Normas da Corregedoria Geral da Justiça, os mandados de prisão

(A) serão distribuídos aos oficiais de justiça que realizaram as devidas buscas com o apoio da Polícia Civil.

(B) serão entregues diretamente, por meio eletrônico, ao Departamento de Capturas da Polícia Civil do Estado, que tomará as providências cabíveis.

(C) não serão objeto de recolhimento de guias de despesas, mas deverão ser cumpridos pelos oficiais de justiça a serviço daquele juízo.

(D) serão remetidos por sistema eletrônico ao Comando de Operações – COPOM da Polícia Militar, responsável pelas medidas cabíveis.

(E) não serão entregues aos oficiais de justiça, mas encaminhados ao Instituto de Identificação Ricardo Gumbleton Daunt – IIRGD.

60. Nos termos das Normas da Corregedoria Geral da Justiça, o uso inadequado do sistema de processamento eletrônico do Tribunal de Justiça do Estado de São Paulo que venha a causar prejuízo às partes ou à atividade jurisdicional importará

(A) a devolução dos prazos às partes e a anulação dos atos judiciais.

(B) a aplicação de medida disciplinar, não havendo responsabilização civil ou criminal.

(C) bloqueio do cadastro do usuário, sem prejuízo das demais cominações legais.

(D) desconto nos vencimentos do usuário que for servidor público.

(E) suspensão do processo para a realização de incidente de saneamento.

www.pciconcursos.com.br

CONHECIMENTOS GERAIS

ATUALIDADES

61. Líderes disseram neste domingo (15 de fevereiro) que acreditam que o cessar-fogo na Ucrânia está sendo "geralmente" obedecido. No entanto, os líderes que ajudaram a fechar o acordo para a trégua afirmaram que "incidentes locais" devem ser "resolvidos rapidamente". A declaração afirma que os quatro países que negociaram o cessar-fogo na semana passada voltaram a negociar neste domingo.

(*G1*, 15 fev.15. Disponível em: <http://goo.gl/iOP51h>. Adaptado)

Além da Ucrânia, os três outros países que negociaram o cessar-fogo são

(A) EUA, China e Alemanha.

(B) EUA, Inglaterra e Rússia.

(C) EUA, Alemanha e França.

(D) Alemanha, França e Rússia.

(E) Rússia, China e Inglaterra.

62. O promotor Gerardo Pollicita solicitou nesta sexta-feira (13 de fevereiro) a acusação da presidente da Argentina, Cristina Kirchner, a partir da denúncia apresentada pelo já falecido Alberto Nisman. O promotor pede também ao juiz encarregado da causa que o chanceler argentino e vários dirigentes governistas também sejam acusados e indiciados. O promotor se baseia nas acusações realizadas pelo falecido promotor Alberto Nisman no processo apresentado quatro dias antes de ser encontrado morto, em 18 de janeiro.

(*Época Negócios*, 13 fev.15.
Disponível em: <http://goo.gl/VL5m42>. Adaptado)

De acordo com a acusação, Cristina Kirchner teria

(A) inocentado indevidamente organizações de esquerda suspeitas de terem realizado atentados à bomba contra a sede do grupo Clarín, empresa de comunicação que faz oposição ao governo.

(B) financiado organizações ultranacionalistas argentinas com o objetivo de sabotar multinacionais do petróleo de capital norte-americano e, com isso, expulsá-las da Argentina.

(C) orquestrado um plano para acobertar os suspeitos iranianos do atentado terrorista a uma associação judaica em Buenos Aires em troca de intensificar as relações comerciais com o Irã.

(D) manipulado investigações policiais que poderiam responsabilizar grupos de "piqueteros" aliados do governo por greves abusivas e boicote violento às grandes corporações argentinas.

(E) favorecido sindicalistas governistas que supostamente recorreram às armas para impedir manifestações de grupos políticos conservadores que combatem o governo Kirchner nas ruas.

63. *Dilma sanciona sem vetos 'Lei dos Caminhoneiros'*

A presidente Dilma Rousseff sancionou sem vetos a nova "Lei dos Caminhoneiros", em uma tentativa de encerrar a greve da categoria que tem bloqueado estradas em todo país há quase duas semanas. Segundo o Palácio do Planalto, a sanção da lei sem vetos, que será publicada no Diário Oficial da União na terça-feira (3 de março), era um dos compromissos firmados pelo governo federal com os grevistas para que a mobilização terminasse.

(*UOL*, 2 mar.15. Disponível em: < http://goo.gl/fOOs0m>. Adaptado)

Entre outros pontos, a lei assegura

(A) o perdão das multas por excesso de peso expedidas nos últimos dois anos e a isenção de pagamento de pedágio para eixo suspenso de caminhões vazios.

(B) a redução da jornada de trabalho para no máximo 8 horas e a redução do período máximo sem interrupção ao volante para 4 horas.

(C) a redução da tolerância máxima na pesagem dos veículos e a ampliação da distância entre os pontos de parada para descanso e repouso.

(D) aumento do piso salarial para caminhoneiros e aumento do valor mínimo do frete, de forma a aumentar a remuneração ligada ao transporte de mercadorias.

(E) a diminuição da idade mínima necessária para a aposentadoria dos caminhoneiros e a queda do valor do óleo diesel nos postos de gasolina a médio prazo.

64. *BC acelera ritmo e sobe juro para 11,75% ao ano*

O Comitê de Política Monetária (Copom) do Banco Central acelerou o ritmo de alta e subiu a taxa básica de juros da economia em 0,5 ponto percentual nesta quarta-feira (3 de dezembro), de 11,25% para 11,75% ao ano. Em outubro, os juros tinham avançado menos: 0,25 ponto percentual. Esse foi o segundo aumento seguido da taxa Selic, que está no maior patamar em três anos.

(*G1*, 3 dez.14. Disponível em <http://goo.gl/Xz34C0>. Adaptado)

O Banco Central justificou a sua decisão por conta

(A) do quadro de recessão técnica.

(B) da inflação persistente.

(C) da desaceleração da economia dos EUA.

(D) da estagnação da economia.

(E) da alta taxa de desemprego.

www.pciconcursos.com.br

65. Um determinado recipiente, com 40% da sua capacidade total preenchida com água, tem massa de 428 g. Quando a água preenche 75% de sua capacidade total, passa a ter massa de 610 g. A massa desse recipiente, quando totalmente vazio, é igual, em gramas, a

(A) 208.

(B) 200.

(C) 220.

(D) 338.

(E) 182.

66. Para a montagem de molduras, três barras de alumínio deverão ser cortadas em pedaços de comprimento igual, sendo este o maior possível, de modo que não reste nenhum pedaço nas barras. Se as barras medem 1,5 m, 2,4 m e 3 m, então o número máximo de molduras quadradas que podem ser montadas com os pedaços obtidos é

(A) 4.

(B) 7.

(C) 3.

(D) 6.

(E) 5.

67. Para fazer 200 unidades do produto P, uma empresa utilizou $\frac{3}{4}$ do estoque inicial (E) do insumo Q. Para fazer mais 300 unidades do produto P, vai utilizar a quantidade que restou do insumo Q e comprar a quantidade adicional necessária para a produção das 300 unidades, de modo que o estoque do insumo Q seja zerado após a produção desse lote. Nessas condições, deverá ser comprada, do insumo Q, uma quantidade que corresponde, do estoque inicial E, a

(A) $\frac{9}{8}$

(B) $\frac{1}{4}$

(C) $\frac{3}{8}$

(D) $\frac{2}{3}$

(E) $\frac{7}{8}$

www.pciconcursos.com.br

68. Em um laboratório, há 40 frascos contendo amostras de drogas distintas. Esses frascos estão numerados de 01 a 40, sendo que os frascos de numeração par estão posicionados na prateleira Q e os de numeração ímpar estão posicionados na prateleira R. Sabe-se que o volume, em cm^3, de cada amostra é igual à soma dos algarismos do número de cada frasco. Nessas condições, é correto afirmar que a quantidade de frascos cujas amostras têm mais de 8 cm^3 é

(A) maior que 13.

(B) maior na prateleira R do que na Q.

(C) maior na prateleira Q do que na R.

(D) igual em ambas as prateleiras.

(E) igual a 8.

69.

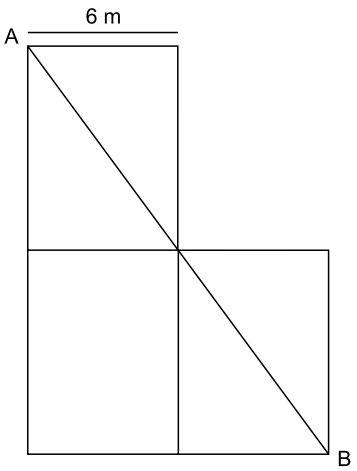

Em um jardim, um canteiro de flores, formado por três retângulos congruentes, foi dividido em cinco regiões pelo segmento AB, conforme mostra a figura.

Se $\overline{AB}$ mede 20 m, então a área total desse canteiro é, em m^2, igual a

(A) 135.

(B) 153.

(C) 162.

(D) 144.

(E) 126.

R A S C U N H O

www.pciconcursos.com.br

70. Observe a sequência de espaços identificados por letras

6								5	
a	b	c	d	e	f	g	h	i	j

Cada espaço vazio deverá ser preenchido por um número inteiro e positivo, de modo que a soma dos números de três espaços consecutivos seja sempre igual a 15. Nessas condições, no espaço identificado pela letra **g** deverá ser escrito o número

(A) 6.

(B) 4.

(C) 5.

(D) 3.

(E) 7.

71.

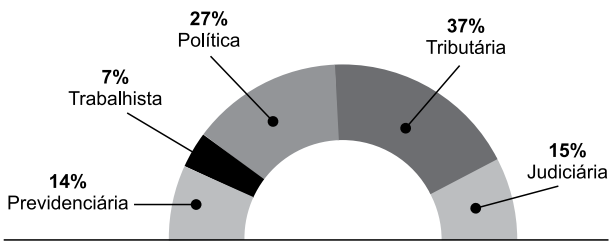

Levantamento feito pelo CRA-SP questionou qual reforma deve ser priorizada pelo governo. Entre as opções estavam os setores previdenciário, trabalhista, político, tributário e judiciário, sendo que apenas um deles deveria ser apontado. O gráfico mostra a distribuição porcentual arredondada dos votos por setor.

QUAL REFORMA DEVE SER PRIORIZADA PELO GOVERNO?

RAP-CRA/SP-Dezembro/2014

Sabendo que o setor político recebeu 87 votos a mais do que o setor judiciário, é correto afirmar que a média aritmética do número de apontamentos por setor foi igual a

(A) 145.

(B) 128.

(C) 130.

(D) 137.

(E) 140.

R A S C U N H O

www.pciconcursos.com.br

72. Dois recipientes (sem tampa), colocados lado a lado, são usados para captar água da chuva. O recipiente A tem o formato de um bloco retangular, com 2 m de comprimento e 80 cm de largura, e o recipiente B tem a forma de um cubo de 1 m de aresta. Após uma chuva, cuja precipitação foi uniforme e constante, constatou-se que a altura do nível da água no recipiente B tinha aumentado 25 cm, sem transbordar. Desse modo, pode-se concluir que a água captada pelo recipiente A nessa chuva teve volume aproximado, em m^3, de

(A) 0,36.

(B) 0,40.

(C) 0,30.

(D) 0,28.

(E) 0,32.

73. Aluísio e Berilo aplicaram, respectivamente, R$ 4.000,00 e R$ 5.000,00 a uma mesma taxa mensal de juros simples durante quatro meses. Se o valor dos juros recebidos por Berilo foi R$ 50,00 maior que o valor dos juros recebidos por Aluísio, então a taxa anual de juros simples dessas aplicações foi de

(A) 12%.

(B) 10,8%.

(C) 15%.

(D) 12,6%.

(E) 14,4%.

74.

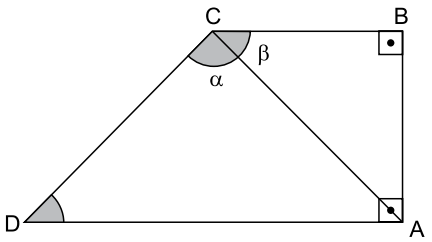

Na figura, o trapézio retângulo ABCD é dividido por uma de suas diagonais em dois triângulos retângulos isósceles, de lados $\overline{AB} \cong \overline{BC}$ e $\overline{AC} \cong \overline{DC}$.

Desse modo, é correto afirmar que a soma das medidas dos ângulos α e β é igual a

(A) 135º.

(B) 130º.

(C) 125º.

(D) 115º.

(E) 110º.

R A S C U N H O

www.pciconcursos.com.br

INFORMÁTICA

75. Em um computador com o sistema operacional Windows 7, em sua configuração padrão, diversos atalhos de teclado estão associados ao uso da Área de Transferência. O atalho de teclado destinado a desfazer a ação anterior é o:

(A) Alt+U

(B) Alt+Z

(C) Ctrl+D

(D) Ctrl+U

(E) Ctrl+Z

76. Um usuário de um computador com o sistema operacional Windows 7, em sua configuração padrão, deletou um atalho presente na Área de Trabalho. Sobre essa ação, é correto afirmar que

(A) o atalho será destruído, sem ser colocado na Lixeira.

(B) o atalho será colocado na Lixeira e o arquivo associado ao atalho será preservado.

(C) tanto o atalho como o arquivo associado ao atalho serão colocados na Lixeira.

(D) tanto o atalho como o arquivo associado ao atalho serão destruídos, sem serem colocados na Lixeira.

(E) o atalho será retirado da Área de Trabalho e transferido para a pasta na qual se encontra o arquivo associado ao atalho.

77. Um usuário de um computador com o sistema operacional Windows 7, em sua configuração padrão, arrastou um arquivo presente em uma pasta da unidade de disco C para uma pasta da unidade de disco D. Sobre essa ação, é correto afirmar que o

(A) comando não terá efeito, pois só se pode arrastar arquivos em uma mesma unidade de disco.

(B) arquivo será movido para a pasta da unidade de disco D.

(C) arquivo e sua pasta serão movidos para a pasta da unidade de disco D.

(D) arquivo será copiado para a pasta da unidade de disco D.

(E) arquivo e sua pasta serão copiados para a pasta da unidade de disco D.

78.

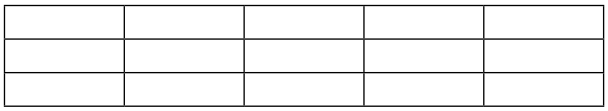

Em um documento do MS-Word 2010, existia uma tabela com a seguinte aparência:

Um usuário realizou duas ações sobre essa tabela, ambas feitas com ela selecionada, de modo que essa tabela ficou com a aparência apresentada a seguir:

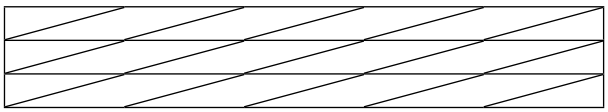

Considerando que essas ações foram realizadas por meio da seleção de opções de borda acessíveis a partir do grupo Parágrafo, da guia Página Inicial, assinale a alternativa que contém duas possíveis opções de terem sido selecionadas e que produzem esse efeito.

(A) 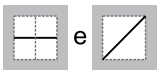 e

(B) 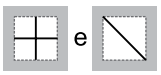 e

(C) 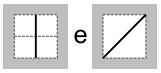 e

(D) 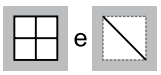 e

(E) 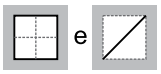 e

79. Considere a seguinte palavra, editada em um documento no MS-Word 2010:

`engenheiro`

Um usuário selecionou a letra “o” dessa palavra e, em seguida, clicou sobre o botão 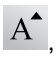 , localizado no grupo Fonte da guia Página Inicial. Essa palavra ficará escrita na forma:

(A) `engenheirA`

(B) `engenheira`

(C) `engenheirº`

(D) `engenheir°`

(E) `engenheirO`

www.pciconcursos.com.br

80. No MS-Word 2010, é possível a inserção de objetos como, por exemplo, Clip-arts. Ao se clicar sobre o botão Clip-art, do grupo Ilustrações da guia Inserir, pode-se inserir

(A) desenhos, filmes, sons ou fotos de catálogo para ilustrar um determinado conceito.

(B) linhas, formas básicas, setas largas, fluxogramas, textos explicativos, estrelas e faixas.

(C) um gráfico do tipo Coluna, Linha, Pizza, Barra, Área, Dispersão, Ações, Superfície, Rosca, Bolhas e Radar.

(D) um elemento gráfico do tipo Lista, Processo, Ciclo, Hierarquia, Relação, Matriz e Pirâmide.

(E) uma imagem de um arquivo, como por exemplo nos formatos JPEG, GIF, TIFF e BMP.

81.

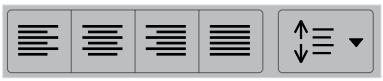

Considere os seguintes botões, presentes na guia Página Inicial, grupo Parágrafo do MS-Word 2010. Cada botão recebeu um número para ser referenciado.

1 **2** **3** **4** **5**

O botão que permite alterar o espaçamento entre linhas de texto é o de número

(A) **3**.

(B) **5**.

(C) **4**.

(D) **1**.

(E) **2**.

O enunciado a seguir será utilizado para responder às questões de números **82** e **83**.

A planilha a seguir foi elaborada no MS-Excel 2010 (versão para a língua portuguesa), em sua configuração padrão.

	A	B	C	D
1		**número de processos**		
2	**ano**	**1º Semestre**	**2º Semestre**	**total**
3	2010	420	380	800
4	2011	450	400	850
5	2012	500	450	950
6	2013	600	550	1150
7	2014	800	700	1500
8	**total dos 5 anos**	**2770**	**2480**	**5250**

82. Supondo-se que os valores das células D3 a D8, B8 e C8 foram calculados utilizando-se funções do MS-Excel 2010, é correto afirmar que

(A) D6=SUM(B6:C6)

(B) D8=SOMAT(B3...C7)

(C) C8=SOMA(C3-C7)

(D) D8=SOMA(D3:D7)

(E) B8=SOMAT(B3:B7)

83.

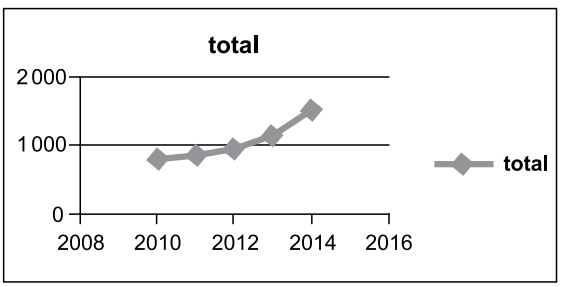

Elaborou-se o seguinte gráfico a partir da planilha apresentada, após a seleção de algumas células:

Esse tipo de gráfico é denominado Gráfico de

(A) Dispersão.

(B) Ações.

(C) Área.

(D) Colunas.

(E) Radar.

www.pciconcursos.com.br

84. Elaborou-se uma planilha de grandes dimensões no MS-Excel 2010 (versão para a língua portuguesa), em sua configuração padrão, e deseja-se manter sempre visíveis as linhas e colunas de importância da planilha, como os títulos de cada linha e coluna. O botão do recurso Congelar Painéis que possibilita essa ação é:

(A) 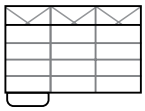

(B) 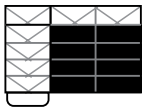

(C) 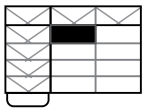

(D) 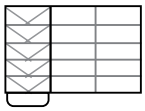

(E) 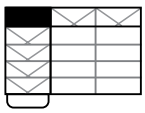

85. Um usuário do MS-Excel 2010 (versão para a língua portuguesa), em sua configuração padrão, elaborou uma planilha e protegeu todas suas células para que outros usuários não as alterem. Caso algum usuário deseje remover essa proteção, ele deve

(A) selecionar a aba Revisão do Menu, clicar no ícone Destravar Planilha do grupo Proteção.

(B) selecionar a aba Proteção do Menu, clicar no ícone Desbloquear Planilha do grupo Proteção.

(C) selecionar a aba Proteção do Menu, clicar no ícone Senha de Desproteção do grupo Proteção e digitar a senha solicitada.

(D) ter privilégios de Administrador quando da abertura do arquivo.

(E) selecionar a aba Revisão do Menu, clicar no ícone Desproteger Planilha do grupo Alterações e digitar a senha solicitada.

86. No MS-PowerPoint 2010, um usuário deseja efetuar a verificação da ortografia do conteúdo presente em seus *slides*. Uma das formas para realizar tal tarefa é acessar o botão Verificar Ortografia, que, na configuração padrão do MS-PowerPoint 2010, é acessível por meio da aba

(A) Início.

(B) Exibição.

(C) Animações.

(D) Revisão.

(E) Inserir.

87. No MS-PowerPoint 2010, a finalidade da função Ocultar Slide, acionável por meio do botão de mesmo nome, é fazer com que o *slide* selecionado

(A) seja designado como o último a ser exibido na apresentação de *slides*.

(B) tenha bloqueadas tentativas de alteração de seu conteúdo.

(C) não seja exibido no modo de apresentação de *slides*.

(D) tenha sua velocidade de transição entre *slides* fixada no valor médio.

(E) tenha sua resolução reduzida até o mínimo suportado pelo computador em uso.

88. Os endereços de correio eletrônico (*e-mail*) são padronizados quanto à sua composição para possibilitar a correta identificação e o envio das mensagens pela internet. Dentre as alternativas apresentadas, a que contém um endereço de *e-mail* de acordo com a padronização é:

(A) #marcos@.eng.br

(B) marcos@#com.br

(C) carlos@casa.br

(D) @carlos.com.br

(E) marcos.com.br@

www.pciconcursos.com.br

89. Para que uma mensagem possa ser enviada pelo serviço de correio eletrônico (*e-mail*), é imprescindível a inclusão

(A) do endereço de *e-mail* nos campos Para:, ou Cc: ou Cco:.

(B) da mensagem em formato texto.

(C) de pelo menos uma palavra no campo Assunto ou *Subject*.

(D) do nome completo do destinatário no campo Para:.

(E) de pelo menos uma letra no corpo da mensagem.

90. Nos navegadores (*browser*) de internet típicos, quando são acessados alguns *sites* específicos, é apresentado um ícone com um cadeado junto à Barra de endereços do navegador. A apresentação desse cadeado indica que

(A) há a necessidade de possuir uma senha para acessar o conteúdo do *site*.

(B) o conteúdo do *site* tem acesso privado.

(C) o conteúdo do *site* acessado é livre de vírus.

(D) o *site* apresenta restrição de acesso.

(E) a conexão do navegador com o *site* é segura.

Raciocínio Lógico

91. Se todo estudante de uma disciplina A é também estudante de uma disciplina B e todo estudante de uma disciplina C não é estudante da disciplina B, então é verdade que

(A) nenhum estudante da disciplina A é estudante da disciplina B.

(B) nenhum estudante da disciplina A é estudante da disciplina C.

(C) algum estudante da disciplina A é estudante da disciplina C.

(D) algum estudante da disciplina B é estudante da disciplina C.

(E) nenhum estudante da disciplina B é estudante da disciplina A.

92. Considere verdadeira a seguinte afirmação: “Todos os primos de Mirian são escreventes”.

Dessa afirmação, conclui-se corretamente que

(A) Mirian é escrevente.

(B) se Arnaldo é escrevente, então Arnaldo é primo de Mirian.

(C) Mirian não é escrevente.

(D) se Pâmela não é escrevente, então Pâmela não é prima de Mirian.

(E) se Jair é primo de Mirian, então Jair não é escrevente.

93. Mantendo-se a regularidade da sequência numérica $-3, 1, -5, 3, -7, 5, \ldots$, os dois próximos elementos dessa sequência serão, respectivamente,

(A) -11 e 5.

(B) -10 e 6.

(C) -9 e 7.

(D) -13 e 3.

(E) -12 e 4.

www.pciconcursos.com.br

94. Considere as seguintes figuras de uma sequência de transparências, todas enumeradas:

Transparência 1	Transparência 2	Transparência 3
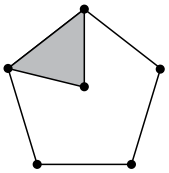	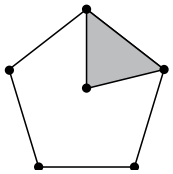	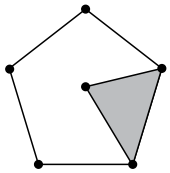

Transparência 4	Transparência 5
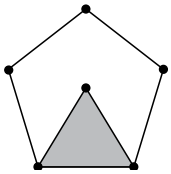	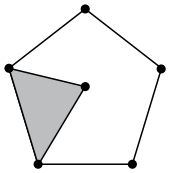

Na referida sequência, a transparência 6 tem a mesma figura da transparência 1, a transparência 7 tem a mesma figura da transparência 2, a transparência 8 tem a mesma figura da transparência 3, e assim por diante, obedecendo sempre essa regularidade. Dessa forma, sobrepondo-se as transparências 113 e 206, tem-se a figura

(A)

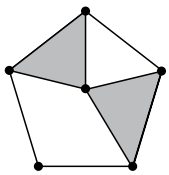

(B)

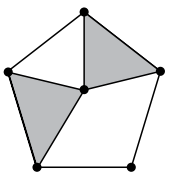

(C)

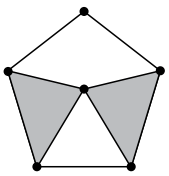

(D)

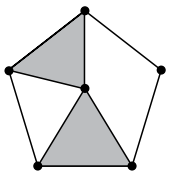

(E)

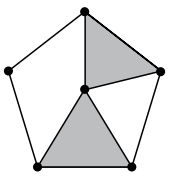

R A S C U N H O

www.pciconcursos.com.br

95. Marta confeccionou três cartões em papel cartolina e carimbou figuras em somente uma das faces de cada cartão. Ao encontrar um de seus amigos, Marta informou-lhe que todo cartão de cor amarela tinha carimbada, em uma das faces, uma figura em tinta na cor azul. Após dizer isso, ela mostrou a esse amigo três cartões: o primeiro cartão, de cor amarela, continha uma figura carimbada em tinta na cor azul; o segundo cartão, de cor vermelha, continha uma figura carimbada em tinta na cor preta; o terceiro cartão, na cor branca, continha uma figura carimbada em tinta na cor azul.

Com base no que foi apresentado, pode-se afirmar corretamente que

(A) todos os cartões mostrados contradizem a afirmação de Marta.

(B) nenhum dos cartões mostrados contradiz a afirmação de Marta.

(C) apenas o segundo e o terceiro cartões mostrados contradizem a afirmação de Marta.

(D) apenas o segundo cartão mostrado contradiz a afirmação de Marta.

(E) apenas o terceiro cartão mostrado contradiz a afirmação de Marta.

96. Uma avaliação com apenas duas questões foi respondida por um grupo composto por X pessoas. Sabendo-se que exatamente 160 pessoas desse grupo acertaram a primeira questão, que exatamente 100 pessoas acertaram as duas questões, que exatamente 250 pessoas acertaram apenas uma das duas questões, e que exatamente 180 pessoas erraram a segunda questão, é possível afirmar, corretamente, que X é igual a

(A) 420.

(B) 610.

(C) 520.

(D) 370.

(E) 470.

97. Para que seja falsa a afirmação “todo escrevente técnico judiciário é alto”, é suficiente que

(A) nenhum escrevente técnico judiciário seja alto.

(B) alguma pessoa alta não seja escrevente técnico judiciário.

(C) algum escrevente técnico judiciário não seja alto.

(D) toda pessoa alta seja escrevente técnico judiciário.

(E) alguma pessoa alta seja escrevente técnico judiciário.

98. Uma equivalente da afirmação “Se eu estudei, então tirei uma boa nota no concurso” está contida na alternativa:

(A) Estudei e tirei uma boa nota no concurso.

(B) Se eu não tirei uma boa nota no concurso, então não estudei.

(C) Se eu tirei uma boa nota no concurso, então estudei.

(D) Se eu não estudei, então não tirei uma boa nota no concurso.

(E) Não estudei e não tirei uma boa nota no concurso.

99. A afirmação “canto e danço” tem, como uma negação, a afirmação contida na alternativa

(A) canto ou não danço.

(B) não canto e não danço.

(C) não danço ou não canto.

(D) danço ou canto.

(E) danço ou não canto.

100. Se Márcio é dentista, então Rose não é enfermeira. Débora não é médica ou Marcelo não é professor. Identificado que Marcelo é professor e que Rose é enfermeira, conclui-se corretamente que

(A) Débora é médica e Márcio é dentista.

(B) Se Débora não é médica, então Márcio é dentista.

(C) Débora não é médica e Márcio é dentista.

(D) Débora não é médica e Márcio não é dentista.

(E) Débora é médica e Márcio não é dentista.

www.pciconcursos.com.br

www.pciconcursos.com.br

www.pciconcursos.com.br