Departamento de Física
Universidade de Aveiro

Modelação de Sistemas Físicos

7ª Aula Teórica

Sumário:
Cap. 5: Trabalho e energia

Bibliografia:
Cap. 5: Serway, cap. 7 e 8; Sørenssen, cap. 10 e 11; Villate, cap. 6

Cap. 5 Trabalho e Energia

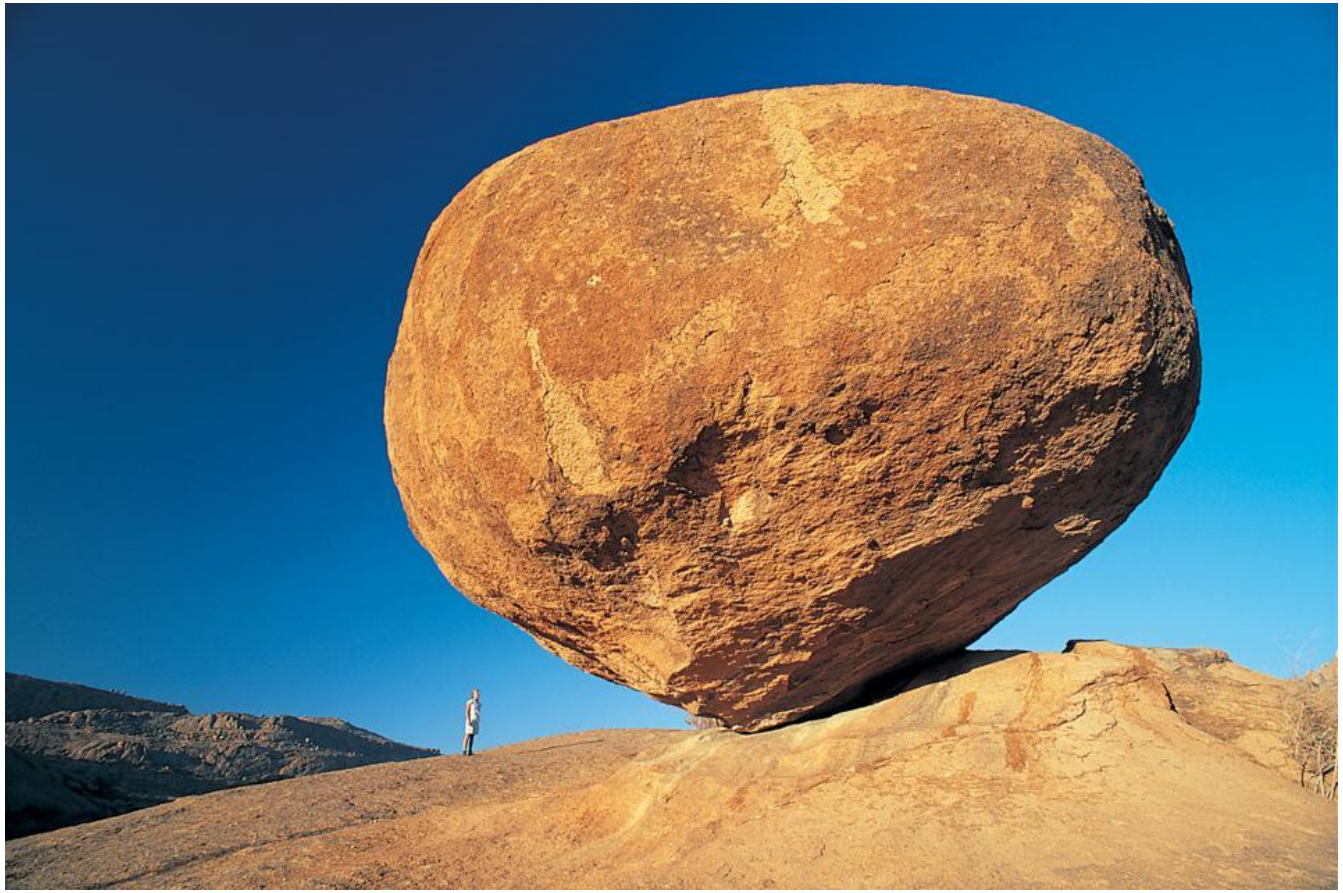

$\vec{F}(t) = m\,\vec{a}(t) \quad \Longrightarrow \quad \vec{a}(t) \quad \Longrightarrow \vec{v}(t) \quad \Longrightarrow \vec{r}(t)$

obtemos <u>a velocidade e a posição em função do tempo</u>

Equivalente à equação fundamental da dinâmica

$$\int_C \vec{F} \cdot d\vec{r} = \int_C m\,\vec{a} \cdot d\vec{r} \qquad , d\vec{r} = dx\,\hat{\imath} + dy\,\hat{\jmath} + dz\,\hat{k}$$

ao longo da trajetória C.

A 1D:

$$\int_{x_0}^{x_1} F_x\,dx = \int_{x_0}^{x_1} m\,a_x\,dx$$

Esta formulação permite determinar <u>a relação da velocidade com a posição</u>, (mesmo sem sabermos as relações temporais), pois a força em muitos casos depende da posição

Teorema Trabalho – Energia:

$$\int_C \vec{F} \cdot d\vec{r} \ = \frac{1}{2} m \, |\vec{v}_1|^2 - \frac{1}{2} m \, |\vec{v}_0|^2$$

A partir da posição C_0 até à posição C_1.

$$\int_C \vec{F} \cdot d\vec{r} \ = \text{Trabalho} = \ W_{0,1}$$

$$\frac{1}{2} m \, |\vec{v}|^2 = \text{Energia cinética}$$

Se soubermos $|\vec{v}_0|$ e o trabalho efetuado $W_{0,1}$, obtemos $|\vec{v}_1|$

Teorema Trabalho – Energia:

$$\int_C \vec{F}\cdot d\vec{r} \;= \int_C m\,\vec{a}\cdot d\vec{r} \qquad \frac{d\vec{r}}{dt} = \vec{v} \quad \text{ou} \quad d\vec{r} = \vec{v}\,dt \qquad \frac{d}{dt}[v_x(t)^2] = 2\,\frac{d\,v_x(t)}{dt}\,v_x(t)$$

$$\int_C m\,\vec{a}\cdot d\vec{r} \;= \int_{t_0}^{t_1} m\,\vec{a}(t)\cdot\vec{v}\,dt = \int_{t_0}^{t_1} m\frac{d\vec{v}}{dt}\cdot\vec{v}\,dt = \int_{t_0}^{t_1} m\left(\frac{d\,v_x}{dt}\,v_x + \frac{d\,v_y}{dt}\,v_y + \frac{d\,v_z}{dt}\,v_z\right)dt =$$

$$= \int_{t_0}^{t_1} m\,\frac{1}{2}\left(\frac{d}{dt}[v_x(t)^2] + \frac{d}{dt}\left[v_y(t)^2\right] + \frac{d}{dt}[v_z(t)^2]\right)\,dt = \frac{1}{2}m\,\left(v_x^2 + v_y^2 + v_z^2\right)\Big|_{t_0}^{t_1}$$

$$= \frac{1}{2}m\;\left(|\vec{v}|^2\right)\Big|_{t_0}^{t_1} = \frac{1}{2}m\,|\vec{v}_1|^2 - \frac{1}{2}m\,|\vec{v}_0|^2$$

$$\int_C \vec{F}\cdot d\vec{r} \;= \frac{1}{2}m\,|\vec{v}_1|^2 - \frac{1}{2}m\,|\vec{v}_0|^2$$

Exemplo de aplicação: (problema 5.1)

Um átomo move-se numa superfície (horizontal) de um cristal. O cristal exerce a força

$$F_x = -\,F_0 \sin\frac{2\pi x}{b}$$

em que x é a posição do átomo e b a distância interatómica dos átomos na superfície do cristal.

Se o átomo partir da posição x_0 com velocidade v_{0x}, qual a dependência da velocidade em função da posição? É possível integrar analiticamente e calcular a lei do movimento e a lei da velocidade?

A 1D

$$\int_{x_0}^{x_1} F_x\, dx = \frac{1}{2} m\, |\vec{v}_1|^2 - \frac{1}{2} m\, |\vec{v}_0|^2$$

Exemplo de aplicação: (problema 5.1)

Um átomo move-se numa superfície (horizontal) de um cristal. O cristal exerce a força

$$F_x = -\,F_0 \sin\frac{2\pi x}{b}$$

em que x é a posição do átomo e b a distância interatómica dos átomos na superfície do cristal.

Se o átomo partir da posição x_0 com velocidade v_{0x}, como depende a velocidade em função da posição?

A 1D

$$\int_{x_0}^{x_1} F_x\, dx = \frac{1}{2} m\, |\vec{v}_1|^2 - \frac{1}{2} m\, |\vec{v}_0|^2$$

$$\int_{x_1}^{x_2} F_x\, dx = \int_{x_1}^{x_2} -\,F_0 \sin\frac{2\pi x}{b}\, dx = -\,F_0 \frac{b}{2\pi}\left(-\cos\frac{2\pi x}{b}\right)\Bigg|_{x_0}^{x_1} = \frac{b\,F_0}{2\pi}\left[\cos\frac{2\pi x_1}{b} - \cos\frac{2\pi x_0}{b}\right]$$

$$\frac{b\,F_0}{2\pi}\left[\cos\frac{2\pi x_1}{b} - \cos\frac{2\pi x_0}{b}\right] = \frac{1}{2} m\, v_{1x}^2 - \frac{1}{2} m v_{0x}^2$$

$$v_{1x}^2 = v_{0x}^2 + \frac{b\,F_0}{\pi\, m}\left[\cos\frac{2\pi x_1}{b} - \cos\frac{2\pi x_0}{b}\right],$$

x_1 é uma posição qualquer

Exemplo de aplicação: (problema 5.1)

Um átomo move-se numa superfície (horizontal) de um cristal. O cristal exerce a força

$$F_x = -F_0 \sin\frac{2\pi x}{b}$$

em que x é a posição do átomo e b a distância interatómica dos átomos na superfície do cristal.

Se o átomo partir da posição x_0 com velocidade v_{0x}, como depende a velocidade em função da posição?

$$v_{1x}^2 = v_{0x}^2 + \frac{b\,F_0}{\pi\,m}\left[\cos\frac{2\pi x_1}{b} - \cos\frac{2\pi x_0}{b}\right],$$

x_1 é uma posição qualquer

$x_0 = 0,$

$$v_x = \pm\sqrt{v_{0x}^2 + \frac{b\,F_0}{\pi\,m}\left[\cos\frac{2\pi x}{b} - 1\right]}$$

\+ sentido positivo do eixo OX

\- sentido negativo do eixo OX

Teorema Trabalho – Energia: $\int_C \vec{F} \cdot d\vec{r} \;\; = \frac{1}{2} m\, |\vec{v}_1|^2 - \frac{1}{2} m\, |\vec{v}_0|^2$

Exemplo: $F_x = -\, F_0 \sin \frac{2\pi x}{b} \;\; \Longrightarrow v_x = \; \pm\sqrt{v_{0x}^2 + \frac{b\, F_0}{\pi\, m}\left[\cos \frac{2\pi x}{b} - 1\right]}$ obtemos a velocidade em função da posição

<u>Muitas forças relevantes dependem da posição</u> (e outras constantes):

Gravítica Peso: $\vec{P} = m\, \vec{g}$

Gravítica Geral: $\vec{F}_{grav} = -G\, \frac{m\, M}{|\vec{r}|^2} \frac{\vec{r}}{|\vec{r}|}$

Elástica: $\vec{F} = -k\vec{r}$

Elétrica: $\vec{F}_{elet} = -k\, \frac{q\, Q}{|\vec{r}|^2} \frac{\vec{r}}{|\vec{r}|}$

Elétrica num campo*:* $\vec{F}_{elet} = q\vec{E}_{elet}$

<u>Forças que não dependem da posição</u>*:*

$$\vec{F}_{res} = -m\, D|\vec{v}|\vec{v}$$

$$\vec{F}_{Magnus} = \frac{1}{2} A\, \rho_{ar}\, r\, \vec{\omega} \times \vec{v}$$

Teorema Trabalho – Energia:

$$\int_C \vec{F} \cdot d\vec{r} \;\; = \frac{1}{2} m \, |\vec{v}_1|^2 - \frac{1}{2} m \, |\vec{v}_0|^2$$

A quantidade $\frac{1}{2} m \, |\vec{v}|^2$ chama-se <u>Energia Cinética</u>. Indica-se por $E_c = \frac{1}{2} m \, |\vec{v}|^2$ e a unidade é joule (J), J=kg $\cdot \, \mathrm{m}^2/\mathrm{s}^2$

<u>Sobreposição do trabalho:</u>

Notar: $\vec{F}$ é a força resultante de todas as forças aplicadas $\vec{F}_i$

$$\vec{F} = \sum_i \; \vec{F}_i$$

$$W_{0,1} = \int_C \vec{F} \cdot d\vec{r} \;\; = \int_C \sum_i \; \vec{F}_i \cdot d\vec{r} \;\; = \sum_i \; \int_C \vec{F}_i \cdot d\vec{r} \;\; = \sum_1 \; W_i \qquad\qquad W_i = \int_C \vec{F}_i \cdot d\vec{r}$$

Teorema Trabalho – Energia

<u>Trabalho realizado por uma força constante</u> $F_x = F_0$

Ex: 1D – O carro a acelerar ou a travar

$$W_{0,1} = \int_{x_0}^{x_1} F_x \, dx = \int_{x_0}^{x_1} F_0 \, dx = F_0 \, (x_1 - x_0) = F_0 \, \Delta x = \begin{cases} + \text{ se força e deslocamento mesmo sentido} \\ - \text{ se força e deslocamento sentidos opostos} \end{cases}$$

- caso: Peso $F_y = -mg$ (eixo OY positivo a apontar para cima)

$$W_{0,1} = -m \, g \, (y_1 - y_0) = m \, g \, (y_0 - y_1) = \begin{cases} + & y_0 > x_1 : \text{ponto inicial mais alto} \\ - & y_0 < x_1 : \text{ponto inicial mais baixo} \end{cases}$$

Teorema Trabalho – Energia

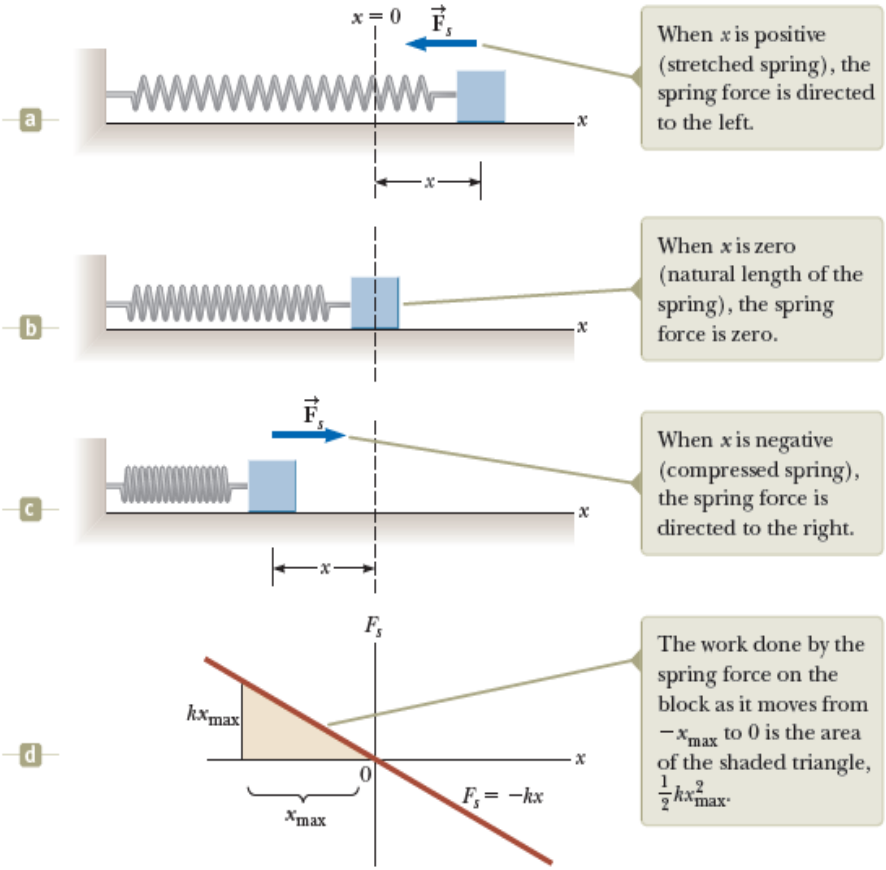

<u>Trabalho realizado por uma força elástica</u> $\vec{F} = -k\,\vec{r}$

Ex: 1D – $F_x = -k\,x$

$$W_{0,1} = \int_{x_0}^{x_1} F_x\,dx = \int_{x_0}^{x_1} -k\,x\;dx = -\frac{1}{2}k(x^2)\Big|_{x_0}^{x_1} = \frac{1}{2}k({x_0}^2 - {x_1}^2)$$

Teorema Trabalho – Energia $W_{0,1} = \frac{1}{2} m\, v_{1x}^2 - \frac{1}{2} m v_{0x}^2$

<u>Trabalho realizado por uma força constante</u> $F_y = -mg$ $W_{0,1} = m\, g\, y_0 - m\, g y_1$

<u>Trabalho realizado por uma força elástica</u> $F_x = -k\, x$ $W_{0,1} = \frac{1}{2} k\, {x_0}^2 - \frac{1}{2} k\, {x_1}^2$

$W_{0,1} = E_{p0} - E_{p1}$

Trabalho realizado por uma força constante $F_y = -mg$ $E_p = m\, g\, y$ ou $E_p = m\, g\, y + Constante$

Trabalho realizado por uma força elástica $F_x = -k\, x$ $E_p = \frac{1}{2} k\, x^2$ ou $E_p = \frac{1}{2} k\, x^2 + Constante$

Esta <u>constante é à nossa escolha</u>!

$$F_x = -\frac{dE_p}{dx}$$ (forças conservativas)

Teorema Trabalho – Energia $$W_{0,1} = \frac{1}{2} m\, v_{1x}^2 - \frac{1}{2} m v_{0x}^2 = E_{c1} - E_{c0}$$

<u>Por forças dependem só da posição</u> $$W_{0,1} = E_{p0} - E_{p1}$$

$$E_{c1} - E_{c0} = E_{p0} - E_{p1}$$

Ou, $$E_{c1} + E_{p1} = E_{c0} + E_{p0}$$

Os pontos inicial (0) e final (1) são quaisquer:

$$E_c + E_p = \text{constante em todo o movimento}$$

<u>Lei da conservação da Energia Mecânica</u> $$E = E_c + E_p$$

E_p outra forma de energia : Energia Potencial

Lei da conservação da Energia Mecânica $E = E_c + E_p$

Por forças dependem só da posição

Peso: $E = \frac{1}{2} m\, v_y^2 + mgy$

Elástica $E = \frac{1}{2} m\, v_x^2 + \frac{1}{2} k\, x^2$

Temos sempre a velocidade num ponto como função da posição (se soubermos as condições iniciais ou equivalente)

Lei da conservação da Energia Mecânica $E = E_c + E_p$

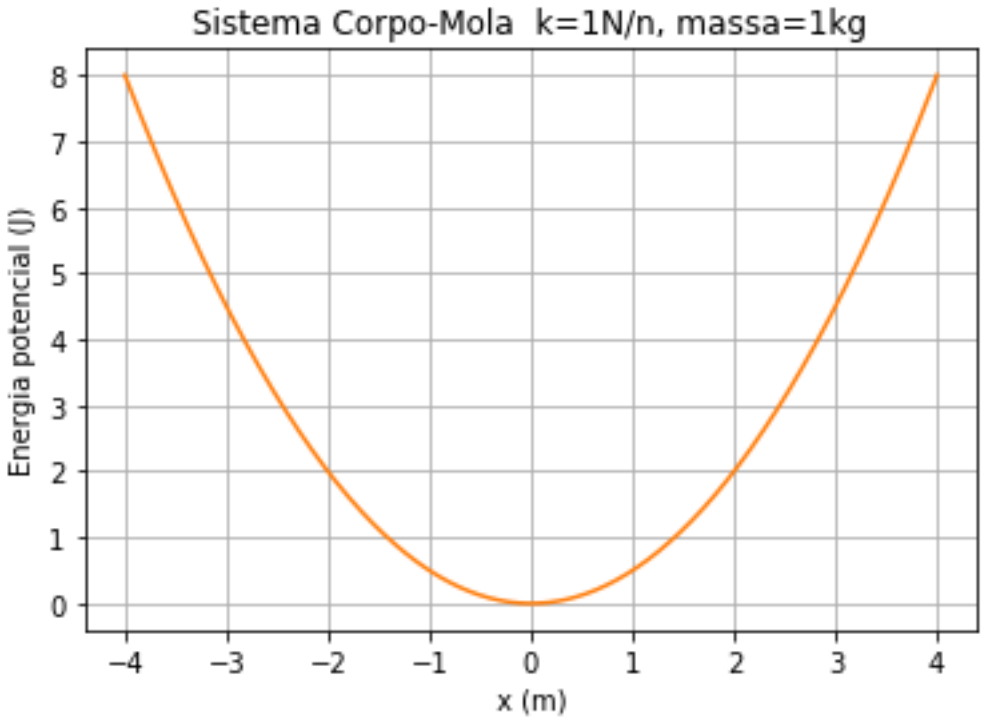

Sistema mola-corpo $E_p = \frac{1}{2} k\, x^2$

1. Se a energia total for $E = 8$ J
O corpo não se desloca em $x < -0.4$ m nem em $x > 0.4$ m

2. Pontos em que a E_p é plana, é um ponto de equilíbrio, pois $F_x = -\frac{dE_p}{dx} = 0$

Lei da conservação da Energia Mecânica $E = E_c + E_p$

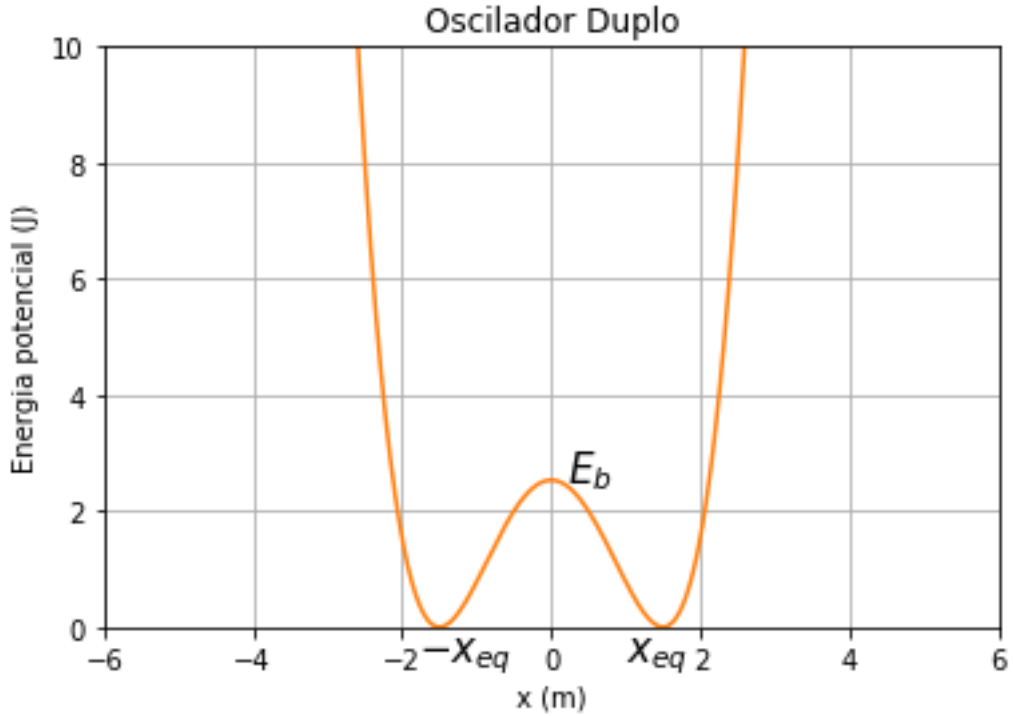

Sistema mola-corpo $E_p = \frac{1}{2}k\left(x^2 - x_{eq}^2\right)^2$

Pontos de equilíbrio $F_x = -\frac{dE_p}{dx} = 0$

Estável: 2 pontos $(-x_{eq}, 0)$ e $(x_{eq}, 0)$

Instável: 1 ponto (0, E_b)

1. Se a energia total do corpo for $E < E_b$

O corpo desloca-se ou na parte esquerda ou (exclusive) na parte direita, à volta de x_{eq}, limitado pelas posições em que a $E_p = E$

2. Se a energia total do corpo for $E > E_b$

O corpo desloca-se na parte esquerda e na parte direita, à volta de x_{eq}, limitado pelas posições em que a $E_p = E$

Diagrama de Energia

Carruagem de massa m

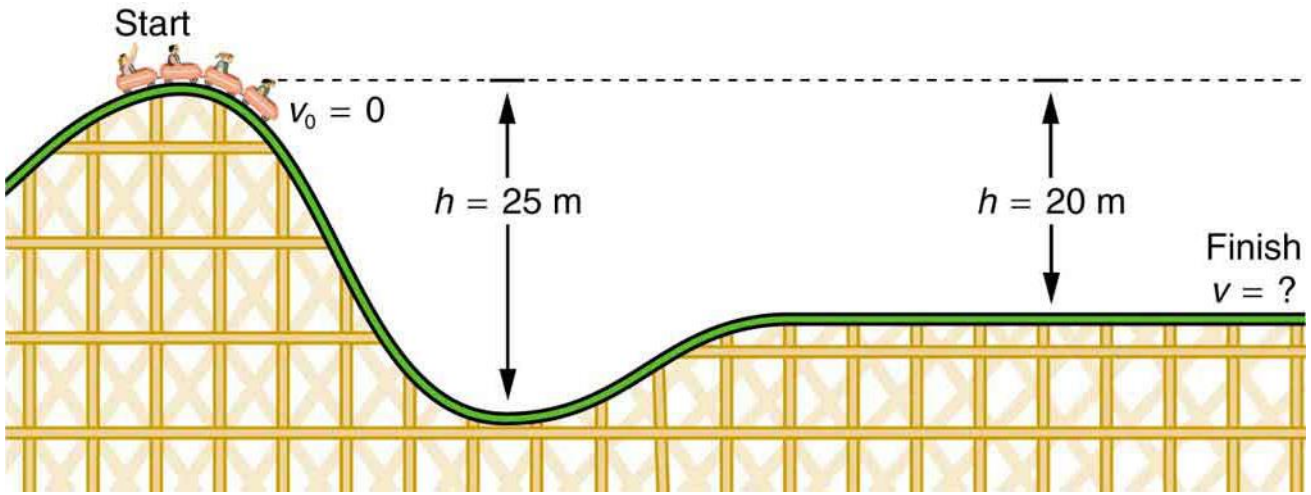

1. Pontos de equilíbrio: $F_x = -\frac{dE_p}{dx}$

   o mais baixo: ponto de equilíbrio <u>estável</u>

   cimo da montanha: ponto de equilíbrio <u>instável</u> (a mais pequena perturbação faz o corpo sair da posição de equilíbrio)

2. Energia Mecânica: Instante inicial $v_0 = 0$ e $y_0 = 25$ m (ponto mais baixo $y = 0$)

$$E = E_c + E_p = 0 + m\,g\,y_0$$

Diagrama de Energia

Carruagem de massa m

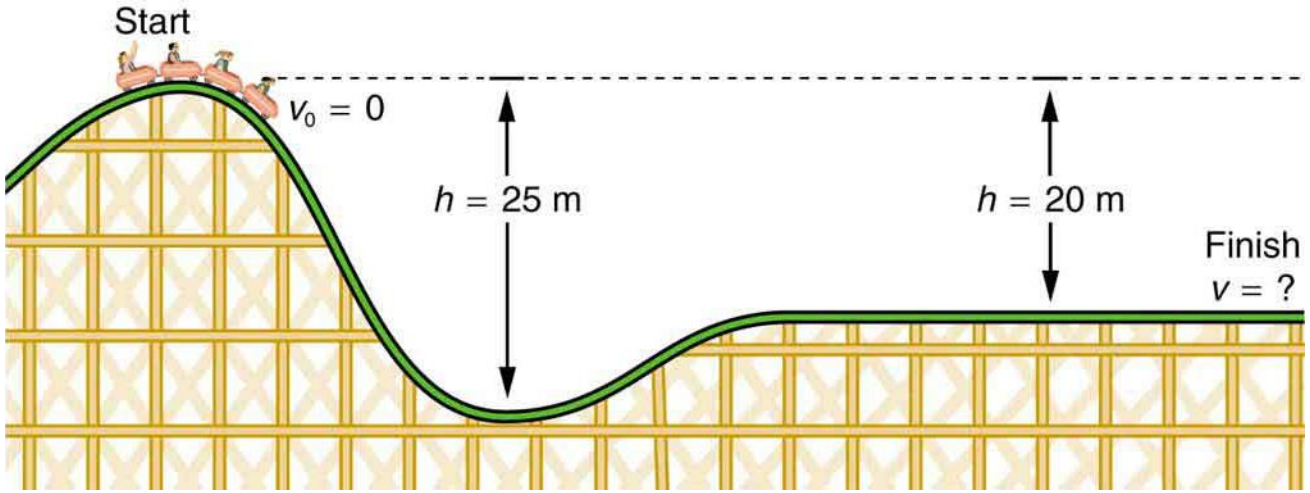

2. Energia Mecânica : Instante inicial $v_0 = 0$ e $y_0 = 25$ m (ponto mais baixo $y = 0$)

$$E = E_c + E_p = 0 + m\,g\,y_0$$

Problema:

Se a carruagem com os passageiros tiver a massa de 1000 kg, qual a velocidade no

a) No ponto mais baixo?

b) na zona plana?

Sistema Mola-Corpo

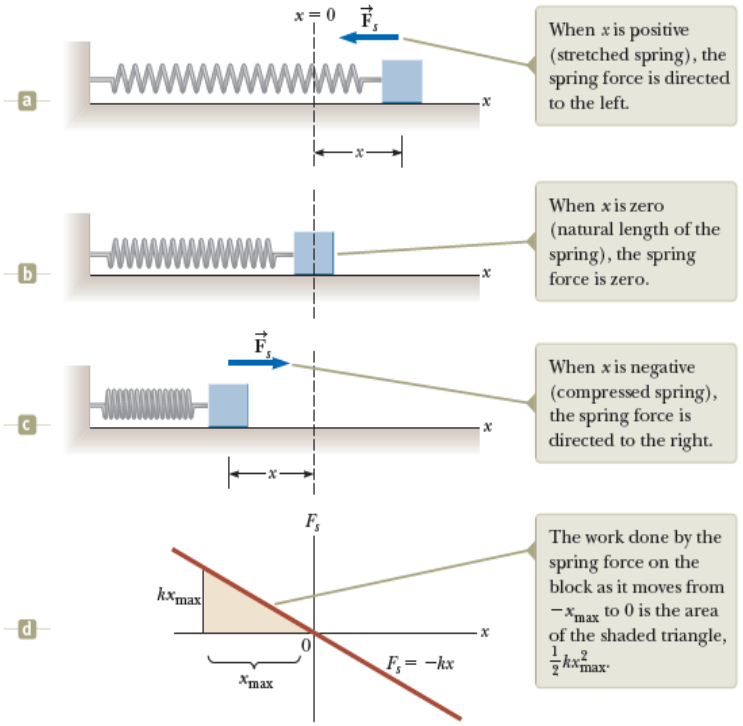

Mola de constante elástica k

Corpo de massa m

Posição de equilíbrio $x_{eq} = 0$

Força: $F_x = -k\,x$

Energia potencial: $E_p = \frac{1}{2}k\,x^2$

Energia mecânica conserva-se: $E = \frac{1}{2}m\,v_x^2 + \frac{1}{2}k\,x^2$

Problema:

Nas condições do problema 2.6:

Uma mola exerce uma força $F_x = -k\,x(t)$, em que k é a constante elástica da mola, num corpo de massa m.

Considere $k = 1$ N/m e $m = 1$ kg.

a) Calcule a energia total, do sistema com as condições iniciais: $x_0 = 4$ m e $v_{0x} = 0$.

b) Compare o cálculo de energia mecânica se integrar numericamente as equações $a_x(t) = \frac{dv_x}{dt}$ e $v_x(t) = \frac{dx}{dt}$ para encontrar a lei do movimento, usando o método de Euler e o método de Euler-Cromer

Sistema Mola-Corpo

b)

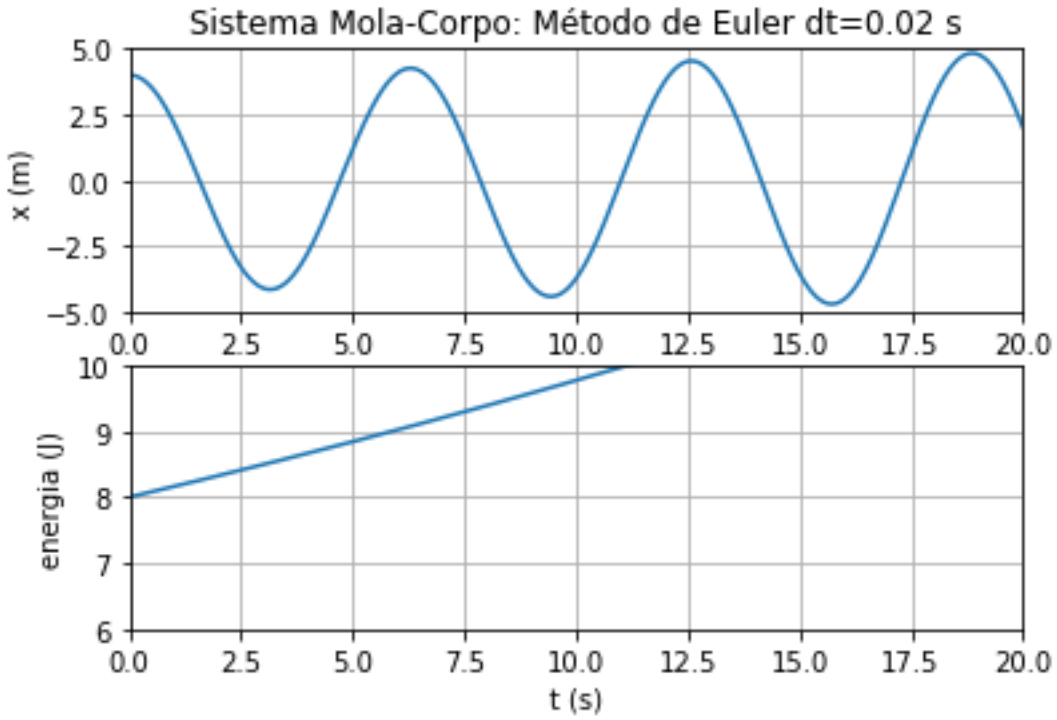

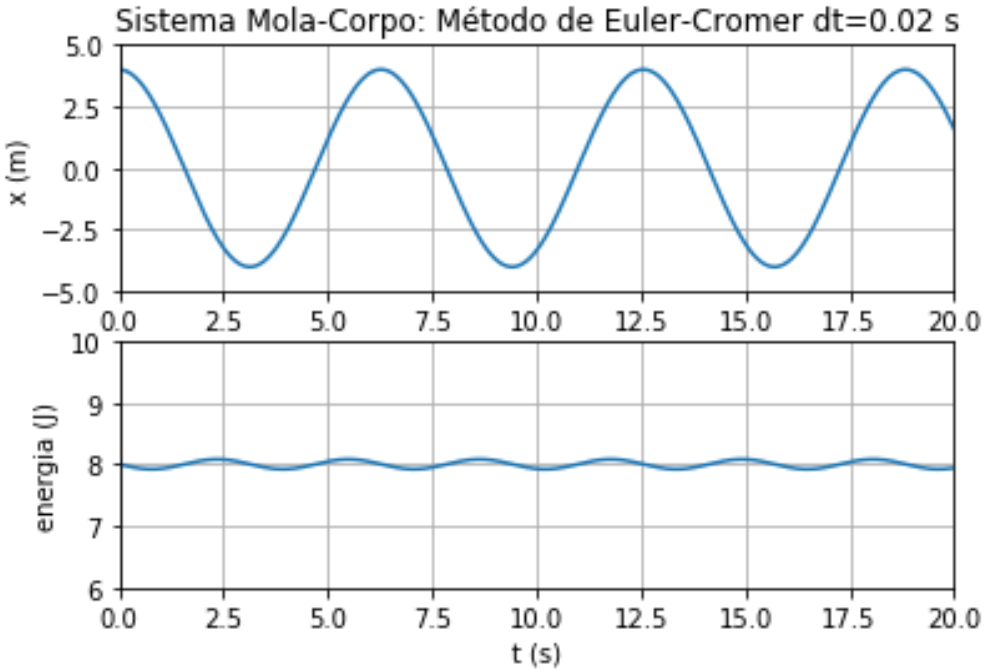

Compare o cálculo de energia total se integrar numericamente as equações $a_x(t) = \frac{dv_x}{dt}$ e $v_x(t) = \frac{dx}{dt}$ para encontrar a lei do movimento, usando o método de Euler e o método de Euler-Cromer

O método de Euler não conserva a energia mecânica

O método de Euler-Cromer conserva a energia mecânica

A **conservação da energia mecânica é um bom teste aos métodos de integração numérica.**
Recusam-se os métodos que não conservam a energia mecânica (para as forças conservativas)

Conservação de Energia Mecânica <u>como teste (ou critério) de validação</u> do método numérico de integração

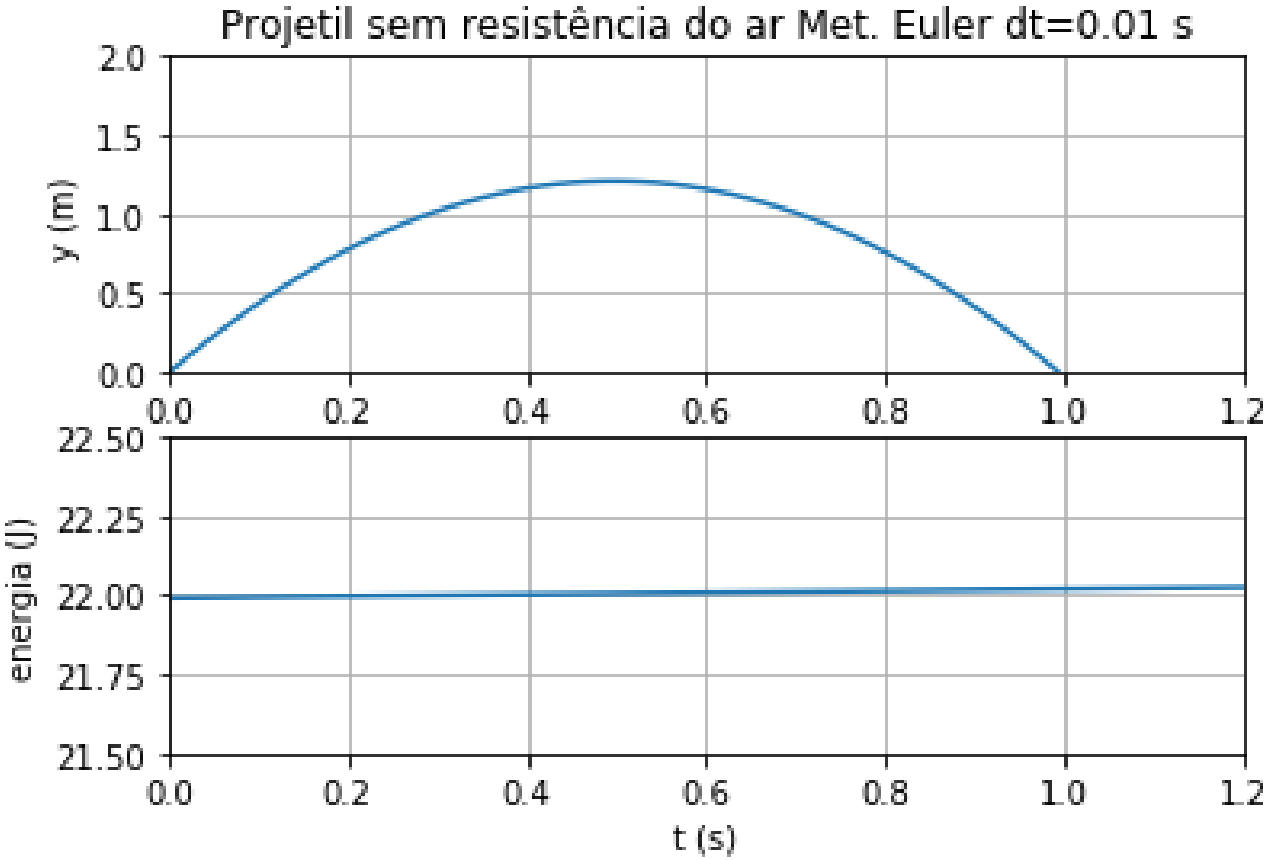

Métodos de Integração

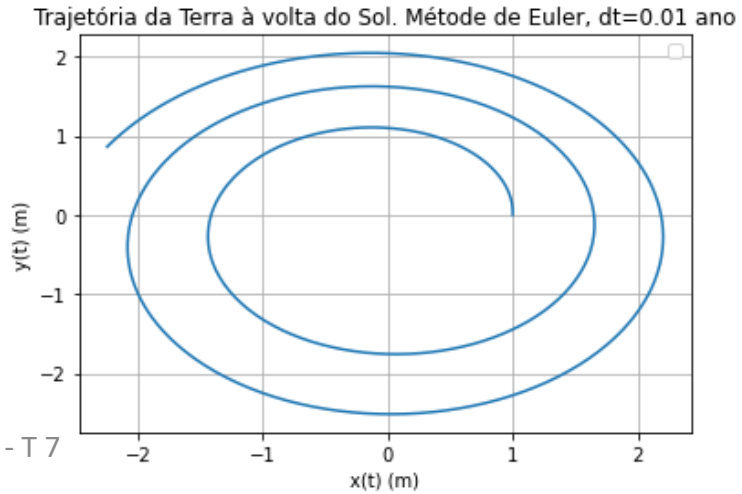

Integração pelo método de Euler

```
for i in range(n):
    t[i+1]=t[i]+dt
    r=np.sqrt(x[i]**2+y[i]**2)
    ax[i]=-gm/r**3*x[i]
    ay[i]=-gm/r**3*y[i]
    vx[i+1]=vx[i]+ax[i]*dt
    vy[i+1]=vy[i]+ay[i]*dt
    x[i+1]=x[i]+vx[i]*dt
    y[i+1]=y[i]+vy[i]*dt x
```

$$x(t+\delta t) \approx x(t) + v_x\,(t) \times \delta t$$

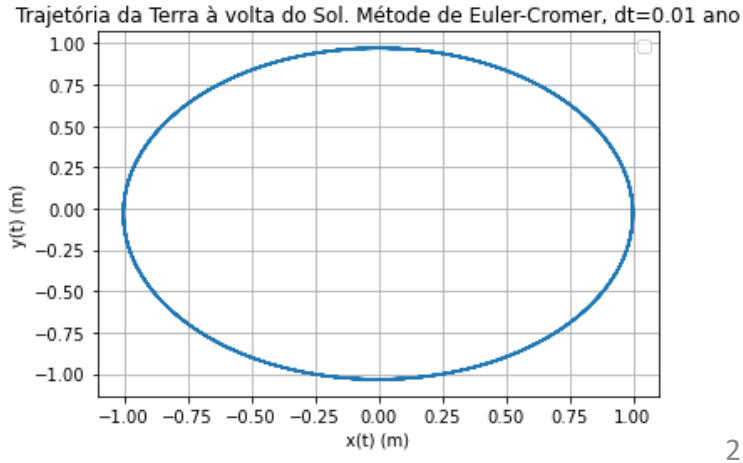

Integração pelo método de Euler-Cromer

```
for i in range(n):
    t[i+1]=t[i]+dt
    r=np.sqrt(x[i]**2+y[i]**2)
    ax[i]=-gm/r**3*x[i]
    ay[i]=-gm/r**3*y[i]
    vx[i+1]=vx[i]+ax[i]*dt
    vy[i+1]=vy[i]+ay[i]*dt
    x[i+1]=x[i]+vx[i+1]*dt
    y[i+1]=y[i]+vy[i+1]*dt x
```

$$x(t+\delta t) \approx x(t) + v_x\,(t+\delta t) \times \delta t$$

Conservação de Energia mecânica <u>como teste (ou critério) de validação</u> do método numérico de integração

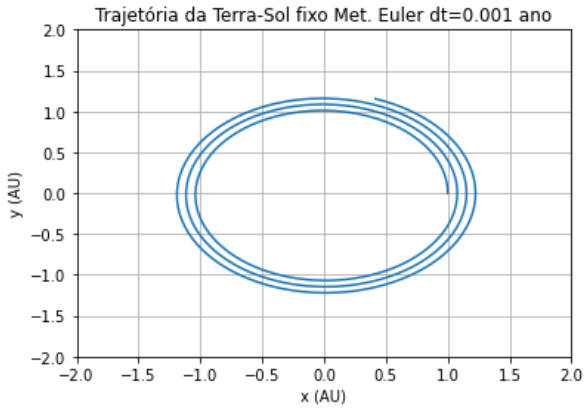

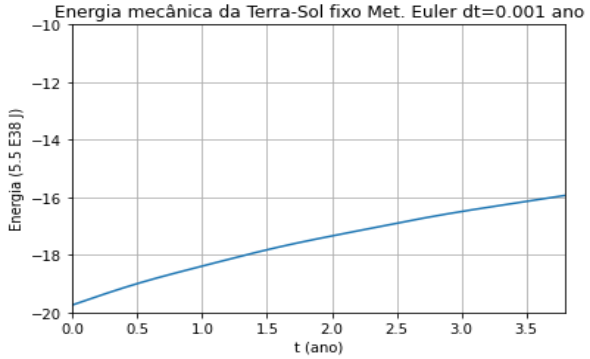

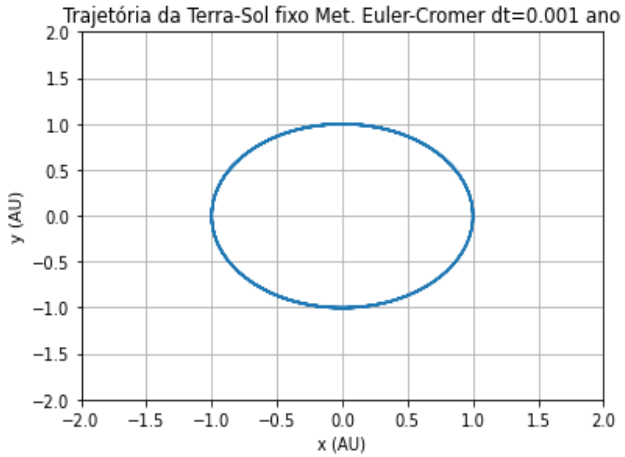

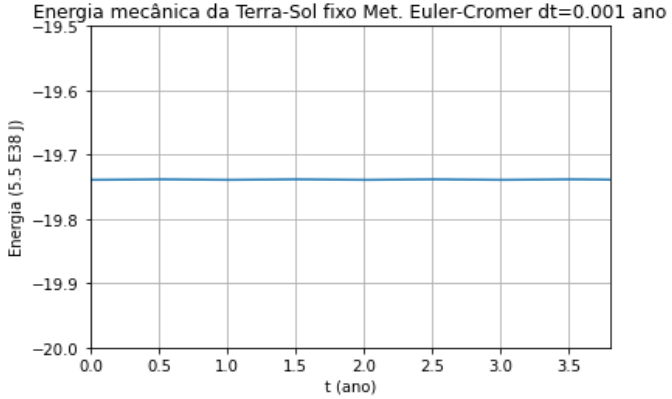

O método de Euler
não mantem a conservação de energia mecânica
(o que é falso neste caso)

O método de Euler-Cromer
mantem a conservação de energia mecânica (em média)

Conservação de Energia mecânica <u>como teste (ou critério) de validação</u> do método numérico de integração

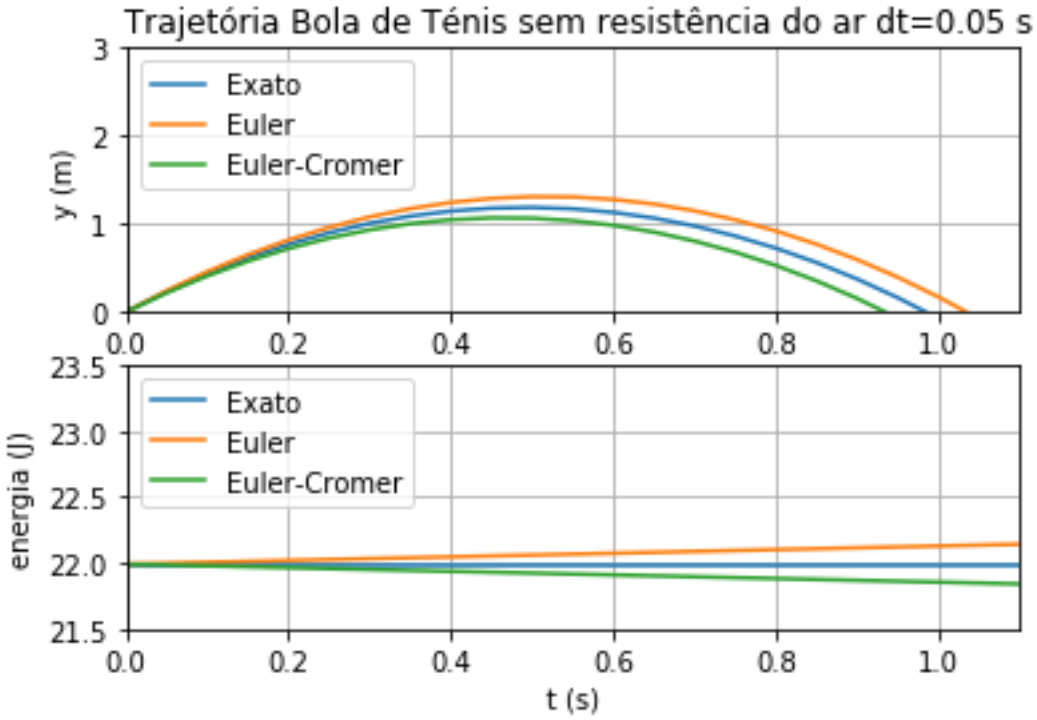

No caso movimento do projétil, sem resistência do ar (movimento não periódico) os métodos de Euler e de Euler-Cromer mantêm a mesma precisão no cálculo da energia mecânica.
Repare que o <u>passo temporal não é pequeno</u>,
de modo a enfatizar os desvios à trajetória exata (a analítica) e à energia mecânica

Teorema Trabalho – Energia: Trabalho de forças não conservativas

$$\int_C \vec{F} \cdot d\vec{r} \ = \frac{1}{2} m \, |\vec{v}_1|^2 - \frac{1}{2} m \, |\vec{v}_0|^2$$

e pela definição de energia potencial : $\int_C \vec{F}^{(conservativa)} \cdot d\vec{r} \ = E_{p0} - E_{p1}$

<u>Sobreposição do trabalho:</u>

Notar: $\vec{F}$ é a força resultante de todas as forças aplicadas $\vec{F}_i$

$$\vec{F} = \vec{F}^{(conservativa)} + \vec{F}^{(não\ conservativa)}$$

$$W_{0,1} = \int_C \vec{F} \cdot d\vec{r} \ = \int_C \left[\vec{F}^{(conservativa)} + \vec{F}^{(não\ conservativa)}\right] \cdot d\vec{r} \ = \int_C \ \vec{F}^{(conservativa)} \cdot d\vec{r} + \int_C \ \vec{F}^{(não\ conservativa)} \cdot d\vec{r}$$

$$W_{0,1} = E_{p0} - E_{p1} + \int_C \ \vec{F}^{(não\ conservativa)} \cdot d\vec{r} = \frac{1}{2} m \, |\vec{v}_1|^2 - \frac{1}{2} m \, |\vec{v}_0|^2,$$

$$W_{0,1}^{(não\ conservativo)} = \int_C \ \vec{F}^{(não\ conservativa)} \cdot d\vec{r}$$

$$\frac{1}{2} m \, |\vec{v}_1|^2 + E_{p1} = \frac{1}{2} m \, |\vec{v}_0|^2 + E_{p0} + W_{0,1}^{(não\ conservativo)}$$

Trabalho de forças não conservativas

Ex: Movimento da bola de ténis com resistência do ar

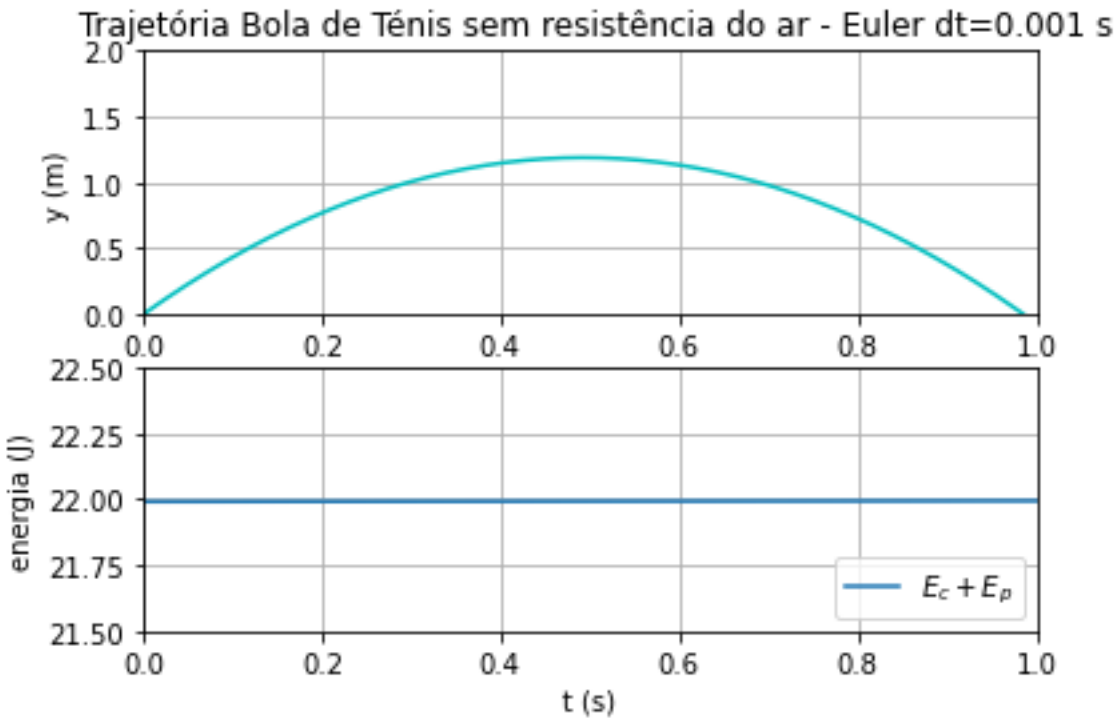

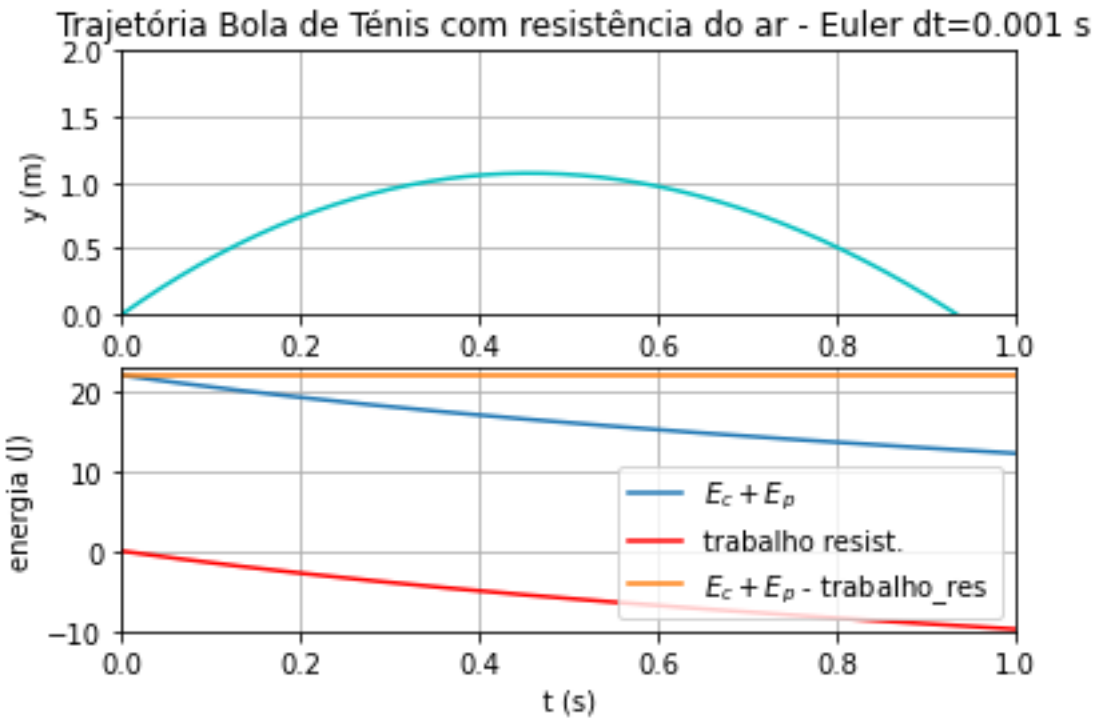

$$E(0) = \frac{1}{2}m\,|\vec{v}_0|^2 + E_{p0} = \frac{1}{2}m\,|\vec{v}_1|^2 + E_{p1} - W_{0,1}^{(não\ conservativo)}$$

Potência

Trabalho: $\int_C \vec{F} \cdot d\vec{r} \;\; = \int_C m\,\vec{a} \cdot d\vec{r}$ $\qquad dW = \vec{F} \cdot d\vec{r}$ $\qquad d\vec{r} = \vec{v}\,dt$ $\qquad \left(\frac{d\vec{r}}{dt} = \vec{v}\right)$

$$dW = \vec{F} \cdot \vec{v}\,dt$$

$$\frac{dW}{dt} = \vec{F} \cdot \vec{v}$$

$\frac{dW}{dt} = P_o$ = Potência: trabalho realizado por unidade de tempo

Unidade 1 W = 1 J/s

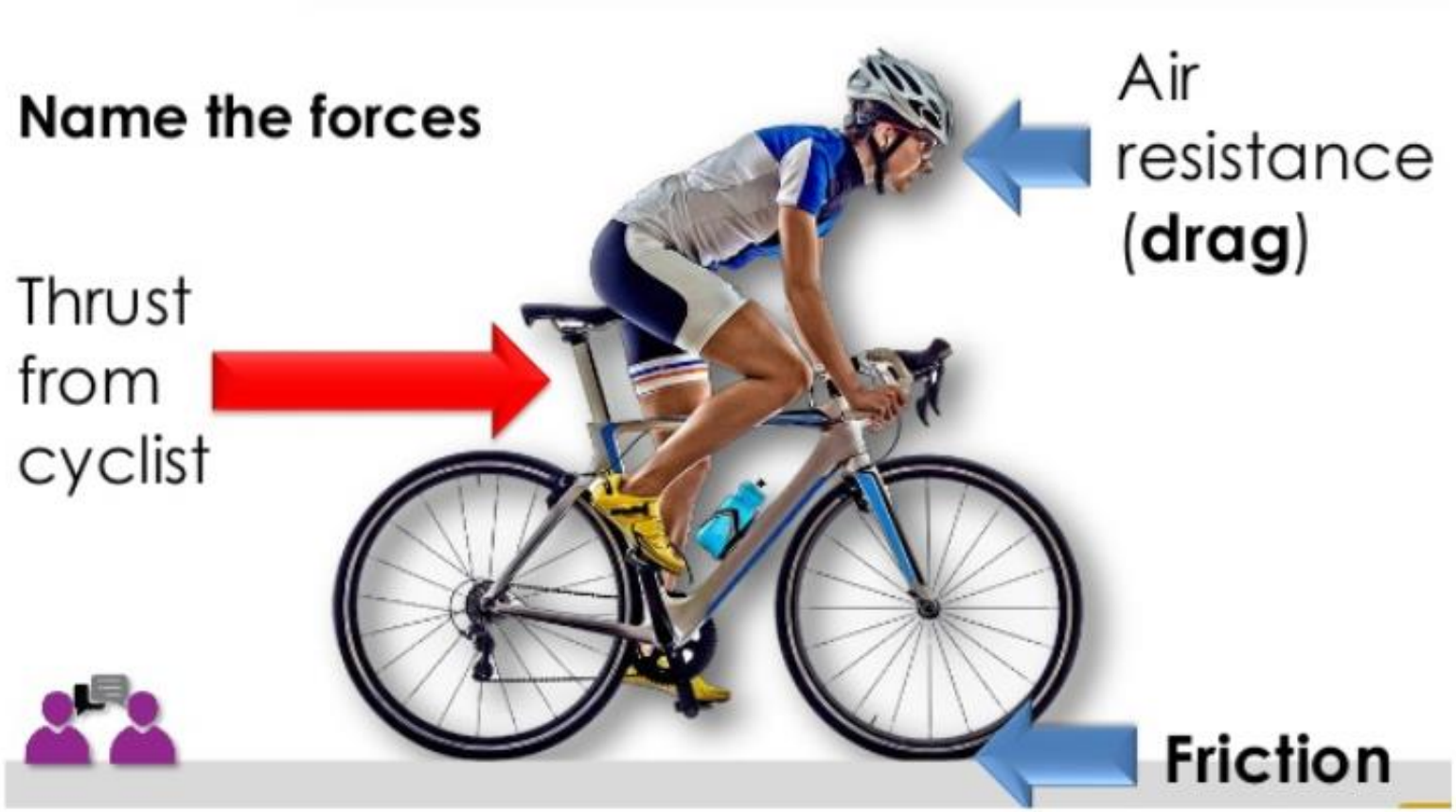

Potência desenvolvida por um ciclista:

O ciclista para manter uma velocidade constante (força resultante nula) tem de pedalar. O esforço do ciclista serve sobretudo para anular as forças de resistência do ar e a força de resistência ao rolamento (ou fricção).

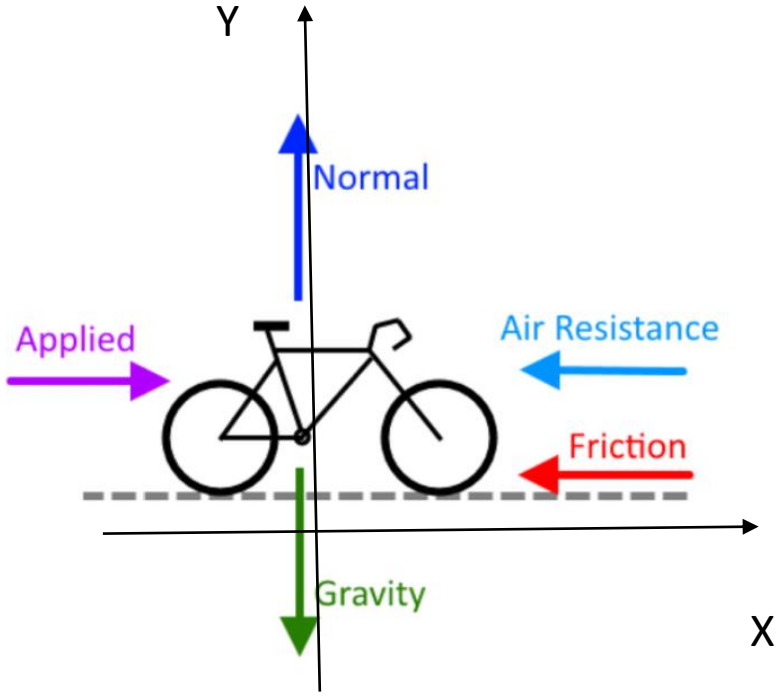

Potência desenvolvida por um ciclista:

O ciclista para manter uma velocidade constante (força resultante nula) tem de pedalar. O esforço do ciclista serve sobretudo para anular as forças de resistência do ar a força de resistência ao rolamento (ou fricção).

Forças:

- Força desenvolvida pelo ciclista pelo ciclista $\vec{F}_{cic}$
- Força de resistência do ar $\vec{F}_{res} = -\frac{C_{res}}{2} A\, \rho_{ar} |\vec{v}|\, \vec{v}$, A=área
- Peso $\vec{P}$
- Normal $\vec{N}$
- Força de resistência ao rolamento ou fricção

$$\left| \vec{F}_{rol} \right| = \mu \left| \vec{N} \right|$$

Potência

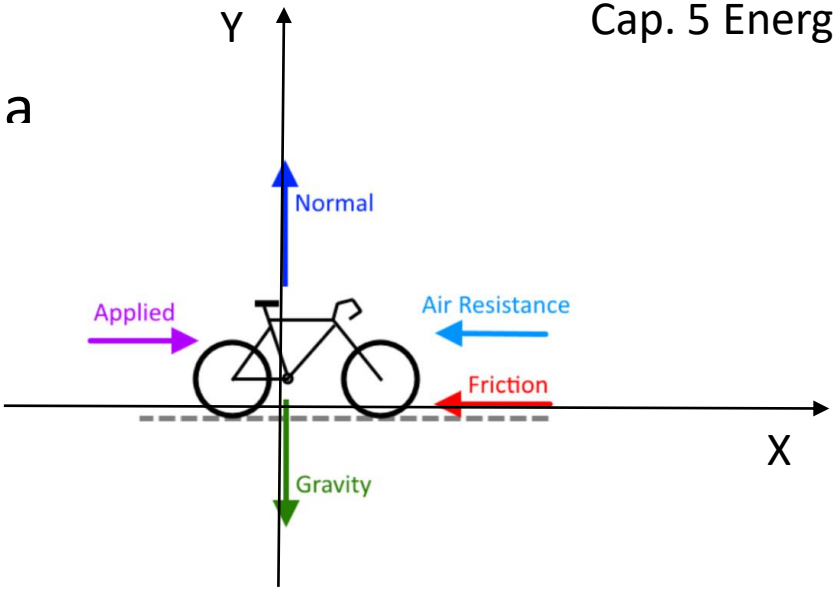

Forças:

$\vec{F} = \vec{F}_{cic} + \vec{P} + \vec{F}_{res} + \vec{F}_{rol} + \vec{N}$ segundo OX

$$\begin{cases} F_x = F_{cic} + 0 - F_{res} - F_{rol} + 0 \\ F_y = 0 - P + 0 + 0 + N \qquad = 0 \end{cases}$$

$$\begin{cases} F_x = F_{cic} - F_{res} - \mu N \\ 0 = -mg + N \end{cases} \qquad \begin{cases} F_x = F_{cic} - F_{res} - \mu N \\ N = mg \end{cases}$$

$$\begin{cases} F_x = F_{cic} - \dfrac{C_{res}}{2} A\, \rho_{ar} v\, v_x - \mu\, m\, g \\ N = mg \end{cases}$$

Notação a seguir **:** $\left|\vec{N}\right| \equiv N$

Nunca confundir $\left|\vec{N}\right| \equiv N$ com a componente N_x

Potência

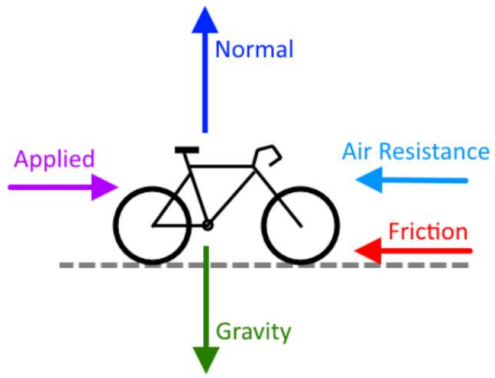

Forças:

$\vec{F} = \vec{F}_{cic} + \vec{P} + \vec{F}_{res} + \vec{F}_{rol} + \vec{N}$ segundo OX

$$\begin{cases} F_x = F_{cic} - \frac{C_{res}}{2} A\, \rho_{ar} v\, v_x - \mu\, m\, g \\ N = mg \end{cases}$$

<u>Qual a potência desenvolvida pelo ciclista</u> manter uma <u>velocidade uniforme</u> (constante) (ou $F_x = 0$) ?
O coeficiente de resistência μ de um piso liso de alcatrão é de 0.004
e o coeficiente de resistência do ar é $C_{res} = 0.9$

Potência $P_{o,cic} = F_{cic}\, v = ?$

$F_x = F_{cic} - \frac{C_{res}}{2} A\, \rho_{ar} v\, v_x - \mu\, m\, g = 0$ e movimento sempre no sentido positivo $v_x = v$

$$F_{cic} = \frac{C_{res}}{2} A\, \rho_{ar} v^2 + \mu\, m\, g$$

$$P_{o,cic} = \left(\frac{C_{res}}{2} A\, \rho_{ar} v^2 + \mu\, m\, g \right) v$$

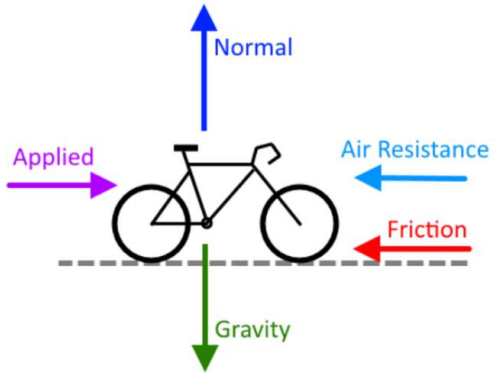

Problema:

Qual a potência desenvolvida pelo ciclista
para manter uma velocidade uniforme (constante) de 30 km/k e de 40 km/h?
E o record mundial de velocidade 296.010 km/h?

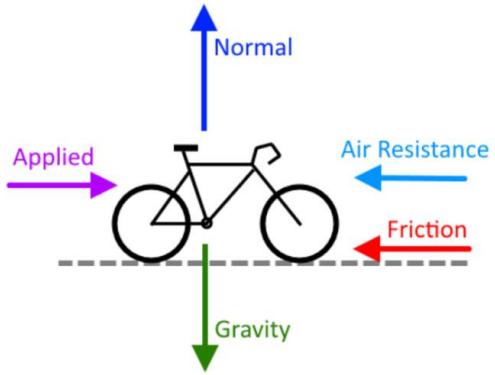

O coeficiente de resistência μ de um piso liso de alcatrão é de 0.004
e o coeficiente de resistência do ar é $C_{res} = 0.9$
A massa do ciclista-bicicleta é de 75 kg, e a área frontal do ciclista é de $A = 0.30$ m²

Potência $P_{cic} = F_{cic}\, v = ?$

$$F_x = F_{cic} - \frac{C_{res}}{2} A\, \rho_{ar} v\, v_x - \mu\, m\, g = 0$$

e movimento sempre no sentido positivo $v_x = v$

$$F_{cic} = \frac{C_{res}}{2} A\, \rho_{ar} v^2 + \mu\, m\, g$$

$$P_{o,cic} = \left(\frac{C_{res}}{2} A\, \rho_{ar} v^2 + \mu\, m\, g \right) v$$

Qual a potência desenvolvida pelo ciclista
para manter uma velocidade uniforme (constante) de 30 km/k e de 40 km/h?
E o record mundial de velocidade 296.010 km/h?

O coeficiente de resistência μ de um piso liso de alcatrão é de 0.004
e o coeficiente de resistência do ar é $C_{res} = 0.9$
A massa do ciclista-bicicleta é de 75 kg, e a área frontal do ciclista é de $A = 0.30$ m²

Potência $P_{cic} = F_{cic}\, v = ?$

$$F_x = F_{cic} - \frac{C_{res}}{2} A\, \rho_{ar} v\, v_x - \mu\, m\, g = 0$$

e movimento sempre no sentido positivo $v_x = v$

$$F_{cic} = \frac{C_{res}}{2} A\, \rho_{ar} v^2 + \mu\, m\, g$$

$$P_{o,cic} = \left(\frac{C_{res}}{2} A\, \rho_{ar} v^2 + \mu\, m\, g \right) v$$

$v = 30$ km/h $\qquad P_{o,cic} = 120$ W $= 0.163$ cv

$v = 40$ km/h $\qquad P_{o,cic} = 260$ W $= 0.353$ cv

$v = 296.010$ km/h $\qquad P_{o,cic} = 92177$ W $= 125$ cv

Record mundial de velocidade set 2018

Denise Mueller-Korenek 183.932 mph (milhas/hora) = 296.010 km/h

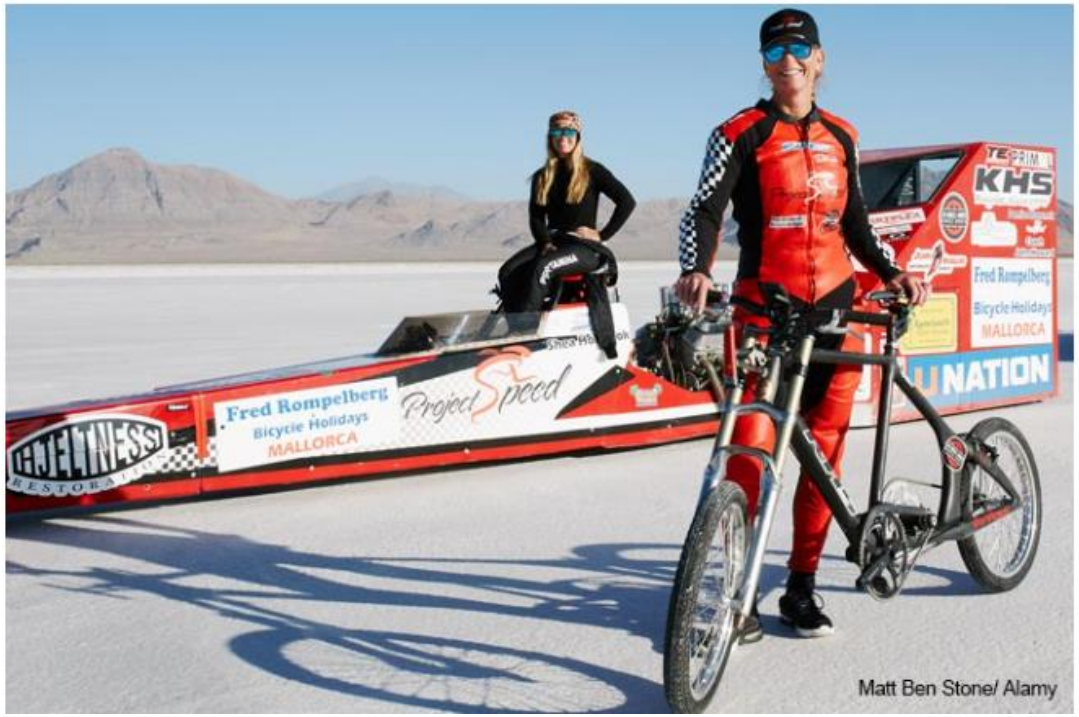

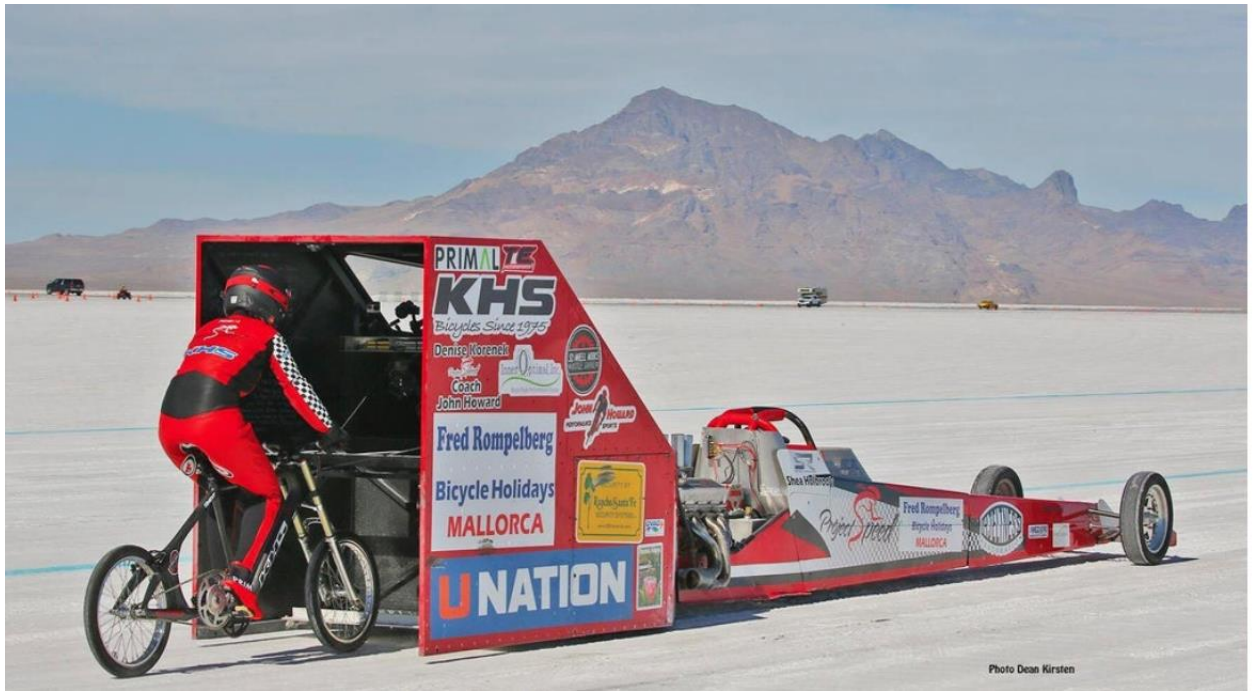

Velocidade do ciclista

https://www.youtube.com/watch?v=A6y_G_DJAzM

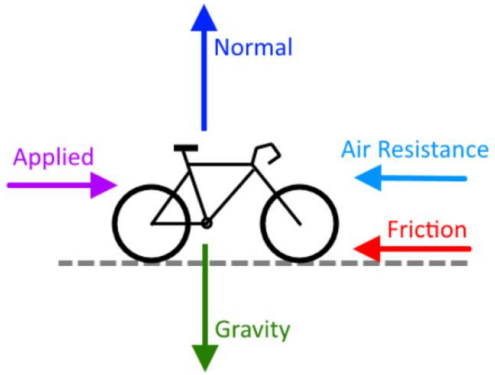

<u>Como calcular a velocidade do ciclista?</u>

Se soubermos a potência desenvolvida pelo ciclista podemos calcular a lei da velocidade e a lei do movimento

$$P_{cic} = F_{cic}\, v \quad \Longrightarrow \quad F_{cic} = P_{cic}/v$$

Forças:

$\vec{F} = \vec{F}_{cic} + \vec{P} + \vec{F}_{res} + \vec{F}_{rol} + \vec{N}$ segundo OX

$$\begin{cases} F_x = F_{cic} - \frac{C_{res}}{2} A\, \rho_{ar} v\, v_x - \mu\, m\, g = m\, a_x \\ F_y = -mg + N = 0 \end{cases}$$

$$m\, a_x = \frac{P_{cic}}{v} - \frac{C_{res}}{2} A\, \rho_{ar} v\, v_x - \mu\, m\, g$$

Problema 12: Determine a evolução temporal da velocidade de um ciclista, se este produzir continuamente a potência 0.4 cv e partir com um empurrão de 1 m/s?

a) Qual a sua velocidade terminal?

b) Ao fim de quanto tempo atinge 90% da sua velocidade terminal?

c) Quanto tempo leva a percorrer 2 km?

Considere as mesmas condições do ciclista do problema anterior.

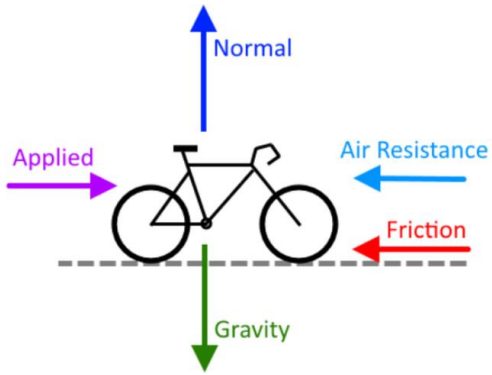

Forças:

$\vec{F} = \vec{F}_{cic} + \vec{P} + \vec{F}_{res} + \vec{F}_{rol} + \vec{N}$ segundo OX

$$\begin{cases} F_x = F_{cic} - \frac{C_{res}}{2} A\, \rho_{ar} v\, v_x - \mu\, m\, g = m\, a_x \\ F_y = -mg + N = 0 \end{cases}$$

$$m\, a_x = \frac{P_{o,cic}}{v} - \frac{C_{res}}{2} A\, \rho_{ar} v\, v_x - \mu\, m\, g$$

Problema 13:

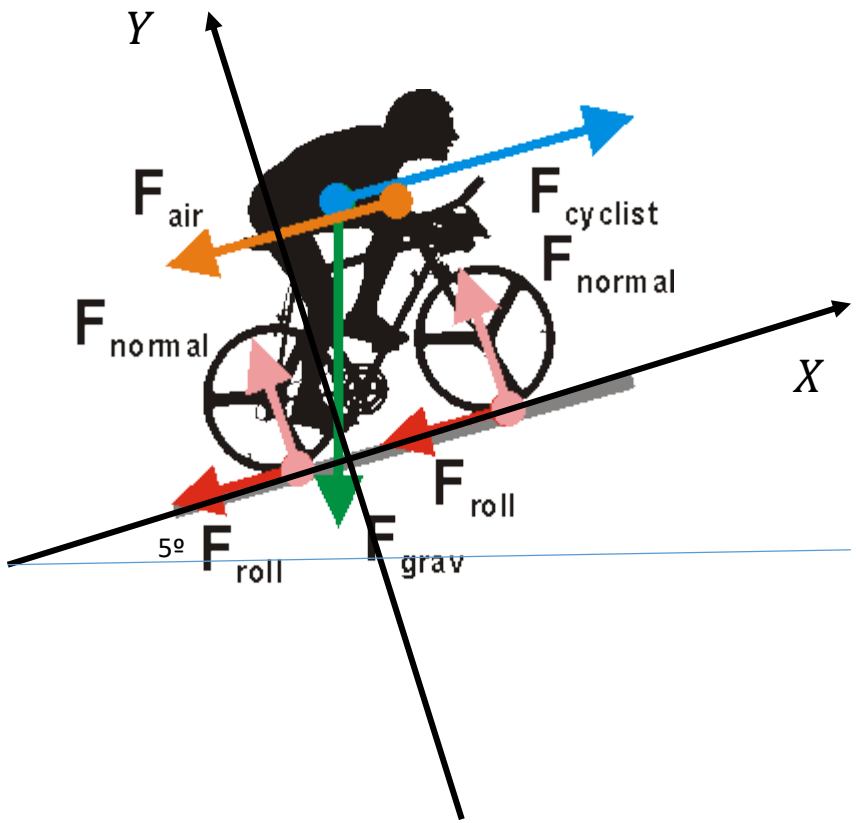

O ciclista do problema anterior sobe uma colina com uma inclinação de 5º.
a) Quanto tempo demora a percorrer 2 km?
b) Qual a sua velocidade terminal?

Resolução:
Forças:
$\vec{F} = \vec{F}_{cic} + \vec{P} + \vec{F}_{res} + \vec{F}_{rol} + \vec{N}$ segundo OX

$$\begin{cases} F_x = F_{cic} - P \sin 5º - \dfrac{C_{res}}{2} A\, \rho_{ar} v\, v_x - \mu\, m\, g = m\, a_x \\ F_y = -m\, g \cos 5º + N = 0 \end{cases}$$

$$\begin{cases} \dfrac{P_{o,cic}}{v} + P \sin 5º - \dfrac{C_{res}}{2} A\, \rho_{ar} v\, v_x - \mu\, m\, g = m\, a_x \\ N = m\, g \cos 5^\circ \end{cases}$$

$$a_x = \frac{P_{o,cic}}{m\, v} - g \sin 5^\circ - \frac{C_{res}}{2m} A\, \rho_{ar} v\, v_x - \mu\, g$$

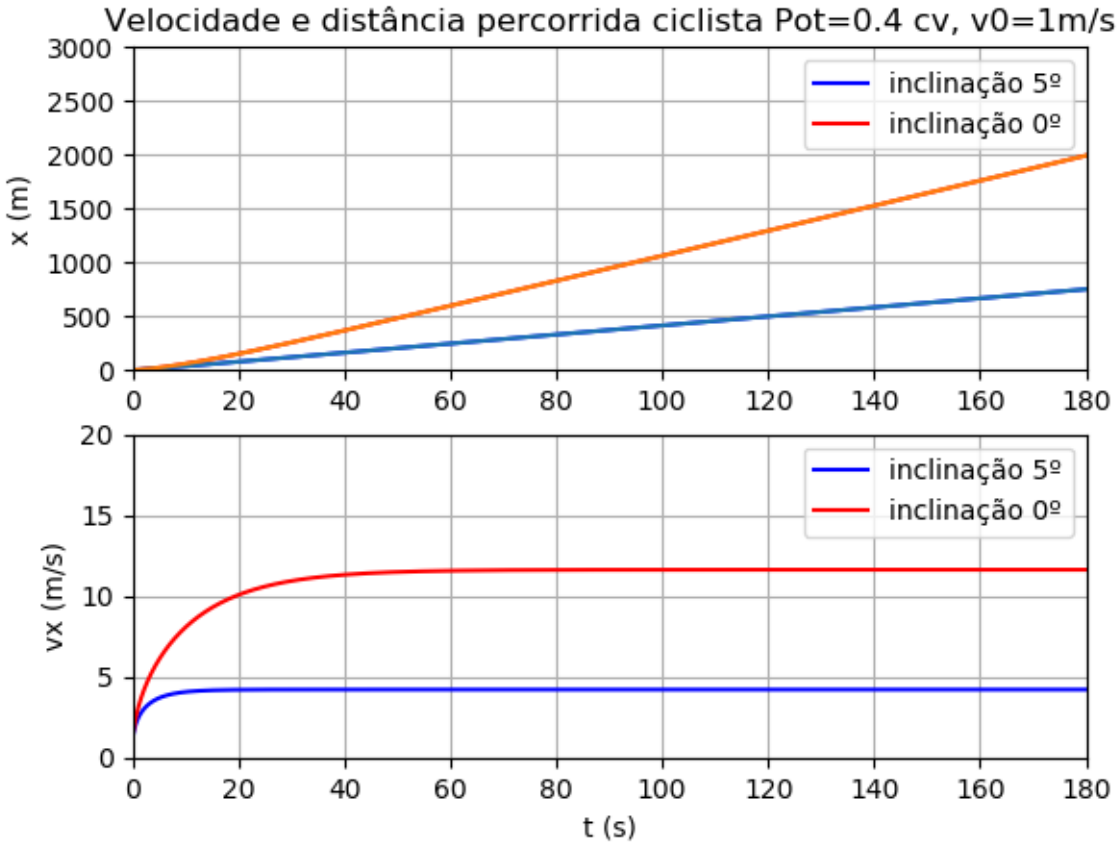
Velocidade e distância percorrida ciclista Pot=0.4 cv, v0=1m/s
x (m)
inclinação 5º
inclinação 0º
vx (m/s)
inclinação 5º
inclinação 0º
t (s)