Most Essential Learning Competency

Natatalakay ang konsepto at salik na nakaaapekto sa demand sa pang araw-araw na pamumuhay

Mga Panuto:

Basahin at pag-aralan ang mga sumusunod na pahina sa inyong **Batayang Aklat sa Ekonomiks** para masagutan ang inyong LAS sa **Aralin 7**.

Mga Pahinang Babasahin:

124 - 138

Paalala:

Dito na mismo sa Learning Activity Sheet (LAS) sumagot. Sulatan na ito. **HUWAG NANG GUMAMIT NG IBA PANG PAPEL AT GUMAMIT LANG NG BALLPEN BILANG PANULAT.**

Pangngalan:_____ **Barangay:**_____
Seksiyon:_____ **Guro sa AP 9:**_____

Iskor

/50

LEARNING ACTIVITY SHEET (LAS)
Aralin 7 – Konsepto at Salik ng Demand

GAWAIN 1: Bilugan ang TAMA kung wasto ang tinatalakay ng pangungusap at MALI naman kung hindi. Bilugan ang tamang sagot. BAWAL MAGBURA. 10 pts.

1. Ang demand ay tumutukoy sa dami ng kalakal na gusto at kayang bilhin ng mamimili.	TAMA	MALI
2. Ang ugnayan ng presyo at quantity demanded ay maaaring ipakita gamit ang demand schedule, demand curve at demand function.	TAMA	MALI
3. Ayon sa Batas ng Demand, ang presyo at quantity demanded ay mayroong tuwirang relasyon.	TAMA	MALI
4. Ang ceteris paribus assumption ay ginamit upang ipagpalagay na ang presyo lamang ang salik na nakaaapekto sa pagbabago ng quantity demanded.	TAMA	MALI
5. Ang income effect ay nagpapahayag na kapag tumaas ang presyo ng isang produkto ang mga mamimili ay hahanap ng mas murang pamalit dito.	TAMA	MALI

GAWAIN 2: Isulat kung ano ang tinutukoy sa pangungusap. Isulat ang titik nang tamang sagot. BAWAL MAGBURA. 10 pts.

A. Ceteris Paribus
B. Demand Curve
C. Demand Schedule
D. Market Demand
E. Quantity Demanded

_____**1**. Nangangahulugan na lahat ng ibang salik maliban sa presyo ay hindi nagbago.
_____**2.** Ito ang pinagsama-samang dami ng demand sa isang produkto.
_____**3.** Isang talaan na nagpapakita ng dami nang kaya at gustong bilhin ng mga mamimili sa iba't ibang presyo.
_____**4.** Grapikong paglalarawan ng dami nang kaya at gustong bilhin ng mga mamimili sa iba't ibang presyo.
_____**5.** Tawag sa dami nang kaya at gustong bilhin ng mga mamimili sa iba't ibang presyo.

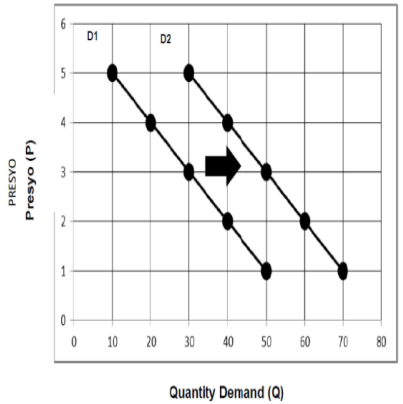

GAWAIN 3: Suriin ang graph sa ibaba at sagutin ang mga kaugnay na tanong dito. BAWAL MAGBURA. 10 pts.

Pamprosesong Tanong:
_____**1.** Ano ang ipinapakita ng graph? Pagtaas o pagbaba ng demand?
_____**2.** Ano ang lumang demand ng produkto sa presyong tatlong piso?
_____**3.** Ano ang bagong demand ng produkto sa presyong tatlong piso?
_____**4.** Sa anong presyo sa lumang demand curve nais bumili ng mga mamimili ng 40 piraso ng produkto?
_____**5.** Sa anong presyo sa bagong curve nais bumili ng mga mamimili ng 40 piraso ng produkto?

GAWAIN 4: Tukuyin kung anong salik ng demand ang binabanggit sa bawat pangungusap. Bilugan ang wastong sagot. BAWAL MAGBURA. 10 pts.

1. Bumili si Edith ng ubas dahil bumaba ang presyo nito.	Salik na Presyo	Salik na 'Di-Presyo
2. Nagpabili si Debbie ng Cinamon Rolls kahit mas mahal ang halaga nito sa pandesal.	Salik na Presyo	Salik na 'Di-Presyo
3. Marami ang nais bumili ng facemask nang magsimula ang pandemya.	Salik na Presyo	Salik na 'Di-Presyo
4. Dumagsa ang maraming tao sa SM sa kanilang 3-Day Sale.	Salik na Presyo	Salik na 'Di-Presyo
5. Mas kaunti ang bumili ng karneng baboy kahit nagbaba na ang presyo nito dahil sa takot sa African Swine Flu.	Salik na Presyo	Salik na 'Di-Presyo

GAWAIN 5: Piliin sa kahon ang titik nang tamang sagot at isulat ito sa patlang. BAWAL MAGBURA. 10 pts.

Mga Salik na Nakaaapeto sa Demand

A. Kita **B.** Panlasa **C.** Dami ng Mamimili
D. Presyo ng magkaugnay na produkto sa pagkonsumo
E. Inaasahan ng mga mamimili sa presyo sa hinaharap
F. Distribusyon ng kita sa sambahayan

___**1.** Masarap ang luto ni aling Nena kaya binabalik-balikan ang kanyang tinda.
___**2.** Walang tax si G. Kelly kaya marami siyang nabibiling produkto.
___**3.** Sumasahod ng 100k ang kanyang ina kaya nasusunod ang layaw niya.
___**4.** Tumaas ang presyo ng kape kaya bumaba ang demand para sa asukal.
___**5.** Hindi muna sila nagpapagasolina dahil bababa ang presyo nito mamaya.
___**6.** Madaming tao sa perya kaya nabenta lahat ng paninda ni Kekang.
___**7.** Kulang sa sangkap ang kanyang yema kaya 'di nabebenta.
___**8.** Halos wala siyang nabibili dahil sa tax na naikakaltas sa kanya.
___**9.** Matumal ang benta dahil walang katao-tao sa mall.
___**10.** Inaasahan na magkakaroon ng bagyo bukas kaya sila'y nagpanic buying.

Inihanda nina:
JESTER T. PANGAN, **ANABEL D. SAULI**, **JOYCE G. GAGARIN**
Mga Guro sa AP IX

Binigyang-pansin:
LUISITO P. TEJADA
Pinunongguro I, AP

Pinagtibay:
PAUL D. GAMBOA
Punongguro II, CCAHS

Sanggunian: May-Akda: **Rivera, Arnel O.** (2021). SDO Bacoor City

Most Essential Learning Competency

Natatalakay ang konsepto at salik na nakaaapekto sa suplay sa pang araw-araw na pamumuhay

Mga Panuto:

Basahin at pag-aralan ang mga sumusunod na pahina sa inyong **Batayang Aklat sa Ekonomiks** para masagutan ang inyong LAS sa **Aralin 8**.

Mga Pahinang Babasahin:

153 - 174

Paalala:

Dito na mismo sa Learning Activity Sheet (LAS) sumagot. Sulatan na ito. **HUWAG NANG GUMAMIT NG IBA PANG PAPEL AT GUMAMIT LANG NG BALLPEN BILANG PANULAT.**

Pangngalan:_____ **Barangay:**_____
Seksiyon:_____ **Guro sa AP 9:**_____

Iskor

/50

LEARNING ACTIVITY SHEET (LAS)
Aralin 8 – Konsepto at Salik ng Supply

GAWAIN 1: Bilugan ang TAMA kung wasto ang tinatalakay ng pangungusap at MALI naman kung hindi. Bilugan ang tamang sagot. BAWAL MAGBURA. 10 pts.

1. Ang supply ay tumutukoy sa dami ng kalakal na handa at kayang ipagbili ng prodyuser sa takdang presyo at panahon.	TAMA	MALI
2. Ang ugnayan ng presyo at quantity supplied ay maaaring ipakita gamit ang supply schedule, supply curve at supply function.	TAMA	MALI
3. Ayon sa Batas ng Supply, ang presyo at quantity supplied ay may 'di-tuwirang relasyon.	TAMA	MALI
4. Ang slope ng supply curve ay pataas papuntang kaliwa.	TAMA	MALI
5. Ang ceteris paribus assumption ay nagsasaad na ang ugnayan ng presyo at supply ay may magkasalungat na relasyon.	TAMA	MALI

GAWAIN 2: Lagyan ng guhit ang angkop na salita o konsepto mula sa mga nakapaloob sa bawat pahayag upang makumpleto ang diwa ng pangungusap. BAWAL MAGBURA. 10 pts.

1. Tungkulin ng (**konsyumer, bahay-kalakal**) ang lumikha ng mga kalakal.
2. Nais magbenta ng mga negosyante ng isang kalakal kung (**mura, mahal**) ang halaga nito.
3. Mangyayari ang paglipat ng kurba ng supply kung ang mga pagbabago ng salik na (**presyo, 'di-presyo**).
4. Isang talaan na nagpapakita ng ugnayan ng presyo (P) at Quantity Supplied (Qs) ang (**Supply Schedule, Supply Curve**)
5. Ang grapikong pagpapakita ng ugnayan ng presyo (P) at Quantity Supplied (Qs) ang (**Supply Curve, Supply Function**).

GAWAIN 3: Suriin ang mga sitwasyon sa ibaba. Bilugan ang KANAN kung lilipat pakanan ang supply curve at KALIWA kung pakaliwa. BAWAL MAGBURA. 10 pts.

1. Hindi muna ibinenta ni Aling Nery ang kaniyang panindang bawang ngayon sa pag-aakalang tataas pa ang presyo nito sa susunod na linggo.	KANAN	KALIWA
2. Nagpalit ng bagong modelo at mas malaking kalan si Tita Bernice para sa kaniyang karinderya.	KANAN	KALIWA
3. Mabili ang mga produkto mula sa ukay-ukay kaya nagdesisyon ang magkaibigang Fe at Mina na pasukin din ang negosyo.	KANAN	KALIWA
4. Bumili si Tito Francisco ng tatlong rolyo ng balat ng hayop upang gawing sapatos. Tumaas ang presyo kada rolyo ng balat ng hayop mula sa dating Php 6,000 ay umabot na ngayon ng Php 9,000 kada rolyo.	KANAN	KALIWA
5. Malakas na negosyo ngayon ang pagtitinda ng malunggay pandesal sa pamilihan kaya si Mang Roel ay nahikayat na magbenta ng nasabing produkto.	KANAN	KALIWA

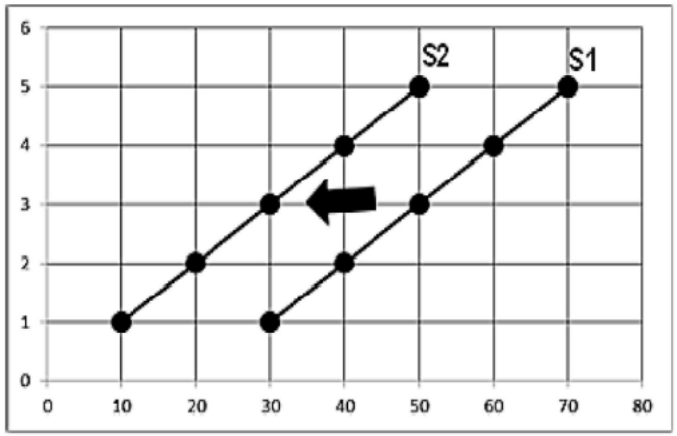

GAWAIN 4: Suriin ang graph sa ibaba at sagutin ang mga kaugnay na tanong ukol dito. BAWAL MAGBURA. 10 pts.

Pamprosesong Tanong:

_____**1.** Ano ang ipinapakita ng graph? Pagtaas o pagbaba ng supply?
_____**2.** Ano ang lumang supply ng produkto sa presyong tatlong piso?
_____**3.** Ano ang bagong supply ng produkto sa presyong tatlong piso?
_____**4.** Sa anong presyo ng lumang supply curve nais bumili ng mga mamimili ng 40 piraso ng produkto?
_____**5.** Sa anong presyo sa bagong supply curve nais bumili ng mga mamimili ng 40 piraso ng produkto.

GAWAIN 5: Piliin sa kahon ang titik nang tamang sagot at isulat ito sa patlang. BAWAL MAGBURA. 10 pts.

Mga Salik na Nakaaapekto sa Suplay
A. Panahon/klima **B.** Kagastusan **C.** Subsidy **D.** Ekspektasyon **E.** Teknolohiya **F.** Dami ng nagtitinda **G.** Presyo ng ibang produkto
___**1.** Pinaplano na singilan ng buwis ang mga magsasaka at tindera. ___**2.** Ibinalita ng weather forecaster na may darating na super typhoon sa bansa. ___**3.** May inangkat na modernong makinarya para sa pagsasaka. ___**4.** Mahaba ang panahon ng tag-ulan ngayon bunga ng climate change. ___**5.** Uso ang produktong pakwan kapag panahon ng tag-init. ___**6.** Biglang sumiklab ang kaguluhan sa Myanmar. ___**7.** Mataas ang presyo ng sampalok na ginagamit sa pagluluto ng sinigang. ___**8.** Maraming magsasaka at tindera ang tumanggap ng tulong pampinansiyal mula sa pamahalaan. ___**9.** Inaprobahan ang dagdag na sahod ng mga manggagawa. ___**10.** May nagaganap na kaguluhang pampolitikal sa isang bansa.

Inihanda nina:
JESTER T. PANGAN, **ANABEL D. SAULI**, **JOYCE G. GAGARIN**
Mga Guro sa AP IX

Binigyang-pansin:
LUISITO P. TEJADA
Pinunongguro I, AP

Pinagtibay:
PAUL D. GAMBOA
Punongguro II, CCAHS

Sanggunian: May-Akda: **Rivera, Arnel O.** (2021). SDO Bacoor City

Most Essential Learning Competency

Naipapaliwanag ang interaksyon ng demand at suplay sa kalagayan ng presyo at ng pamilihan

Mga Panuto:

Basahin at pag-aralan ang mga sumusunod na pahina sa inyong **Batayang Aklat sa Ekonomiks** para masagutan ang inyong LAS sa **Aralin 9**.

Mga Pahinang Babasahin:

178 - 192

Paalala:

Dito na mismo sa Learning Activity Sheet (LAS) sumagot. Sulatan na ito. **HUWAG NANG GUMAMIT NG IBA PANG PAPEL AT GUMAMIT LANG NG BALLPEN BILANG PANULAT.**

Pangngalan:_____ **Barangay:**_____
Seksiyon:_____ **Guro sa AP 9:**_____

Iskor

/50

LEARNING ACTIVITY SHEET (LAS)
Aralin 9 – Interaksyon ng Demand at Supply

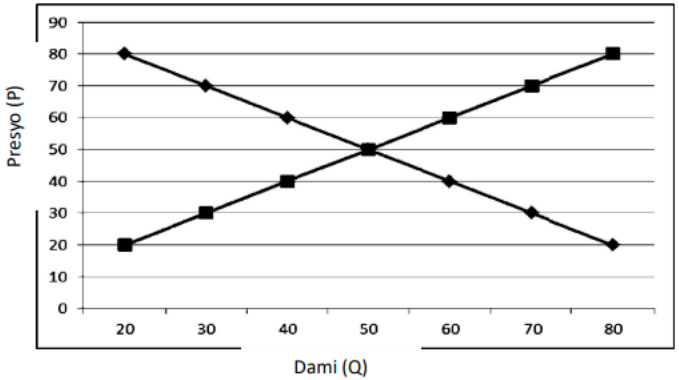

GAWAIN 1: Suriin ang graph sa ibaba at sagutin ang mga kaugnay na tanong ukol dito. BAWAL MAGBURA. 10 pts.

Pamprosesong Tanong:	Sagot:
1. Anong uri ng graph ang nasa itaas?	
2. Ano ang presyong ekwilibriyo ng graph?	
3. Ano ang ekwilibriyong dami ng graph?	
4. Sa anong presyo nagkaroon ng surplus (kalabisan)?	
5. Sa anong presyo nagkaroon ng shortage (kakulangan)?	

GAWAIN 2: Tukuyin kung ano ang maaaring mangyari sa mga presyo ng kalakal o serbisyo na may salangguhit sa bawat bilang. Bilugan ang TATAAS kung tataas ang presyo nito at BABABA naman kung ang presyo nito ay bababa. BAWAL MAGBURA. 10 pts.

1. Marami ang gustong bumili ng **notebook** ngunit hindi naman nadaragdagan ang bilang ng nagtitinda.	TATAAS	BABABA
2. Pitong beses na bumaba ang presyo ng diesel. Ano ang maaaring mangyari sa **presyo ng pamasahe** sa jeep?	TATAAS	BABABA
3. Malawak ang naging pinsala ng bagyong Pluning sa mga sakahan sa Gen. Trias. Ano ang maaaring mangyari sa **presyo ng bigas**?	TATAAS	BABABA
4. Kaunti lang ang pumalaot na mangingisda dahil mataas ang alon. Ano ang maaaring mangyari sa **presyo ng isda**?	TATAAS	BABABA
5. Nadagdagan ang nagtitinda ng **halo-halo** dahil sa tag-init.	TATAAS	BABABA

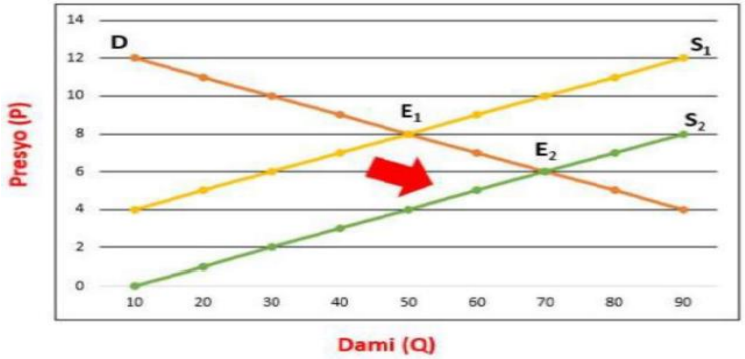

GAWAIN 3: Pag-aralan ang graph sa ibaba at sagutin ang mga sumusunod na katanungan kaugnay nito. BAWAL MAGBURA. 12 pts.

_____**1.** Ano ang Ekwilibriyong Presyo para sa E1?
_____**2.** Ano ang Ekwilibriyong Dami para sa E1?
_____**3.** Ano ang Ekwilibriyong Presyo para sa E2?
_____**4.** Ano ang Ekwilibriyong Dami para sa E2?
_____**5.** Anong uri ng KAGANAPAN AT PAGBABAGO SA PAMILIHAN ang ipinapakita ng graph sa itaas?
A. Paglipat ng supply curve pakanan subalit walang pagbabago sa demand curve
B. Paglipat ng supply curve pakaliwa subalit walang pagbabago sa demand curve
C. Paglipat ng demand curve pakanan subalit walang pagbabago sa demand curve
D. Paglipat ng demand curve pakaliwa subalit walang pagbabago sa demand curve
_____**6.** Anong epekto sa pamilihan ang inilalarawan ng graph sa itaas?
A. Surplus **B.** Shortage

GAWAIN 4: Tukuyin kung ang sumusunod na pangungusap ay nagsasaad ng SURPLUS, SHORTAGE o EKWILIBRIYO. Bilugan ang sagot. BAWAL MAGBURA. 18 pts.

1. Kailangan ni Kristian ang isang dosenang rosas para sa kaarawan ng kanyang ina ngunit siyam na rosas lamang ang natira sa flower shop.	Surplus	Shortage	Ekwilibriyo
2. Nagkasundo ang prodyuser at konsyumer sa halagang Php 50 at sa dami na 30.	Surplus	Shortage	Ekwilibriyo
3. May 100 sako ng palay si Isko ngunit 70 sako lamang ang handang bilhin ng bumibili nito.	Surplus	Shortage	Ekwilibriyo
4. May 36 na panindang payong si Brenda. Dahil sa biglang pagbuhos ng ulan, naubos ang lahat ng kaniyang paninda at may naghahanap pa.	Surplus	Shortage	Ekwilibriyo
5. Napaubos kaagad ni Mang Berting ang kaniyang paninda nang bilhin lahat ng mga turista ang mga ito.	Surplus	Shortage	Ekwilibriyo
6. Sa sobrang init ng panahon, naging matumal ang bentang sopas ni Marites.	Surplus	Shortage	Ekwilibriyo
7. Biniling lahat ni Benny ang tindang candy ni Carla.	Surplus	Shortage	Ekwilibriyo
8. Napanis lamang ang mga nilutong ulam ni Aling Puring dahil sa suspensyon ng klase kaninang umaga.	Surplus	Shortage	Ekwilibriyo
9. Sakto lang ang inihandang LAS ni Sir Jester para sa mga mag-aaral.	Surplus	Shortage	Ekwilibriyo

Inihanda nina:
JESTER T. PANGAN, **ANABEL D. SAULI**, **JOYCE G. GAGARIN**
Mga Guro sa AP IX

Binigyang-pansin:
LUISITO P. TEJADA
Pinunongguro I, AP

Pinagtibay:
PAUL D. GAMBOA
Punongguro II, CCAHS

Sanggunian: May-Akda: **Rivera, Arnel O.** (2021). SDO Bacoor City