

LAPORAN PROTOTYPE PROJECT PEMROGRAMAN WEB

MaHa cerdAs



ANGGOTA KELOMPOK:

AMALIA MIRASAFITRI	F1D02310002
HILYA FITRI	F1D02310009
MAULIDA CITRA ILLIYYIN	F1D02310145

PROGRAM STUDI TEKNIK INFORMATIK

FAKULTAS TEKNIK

UNIVERSITAS MATARAM

TAHUN 2025

1. Register

Registrasi Akun

-- Pilih Peran --

-- Pilih Jenjang --

Daftar

Sudah punya akun? [Masuk di sini](#)

2. Login

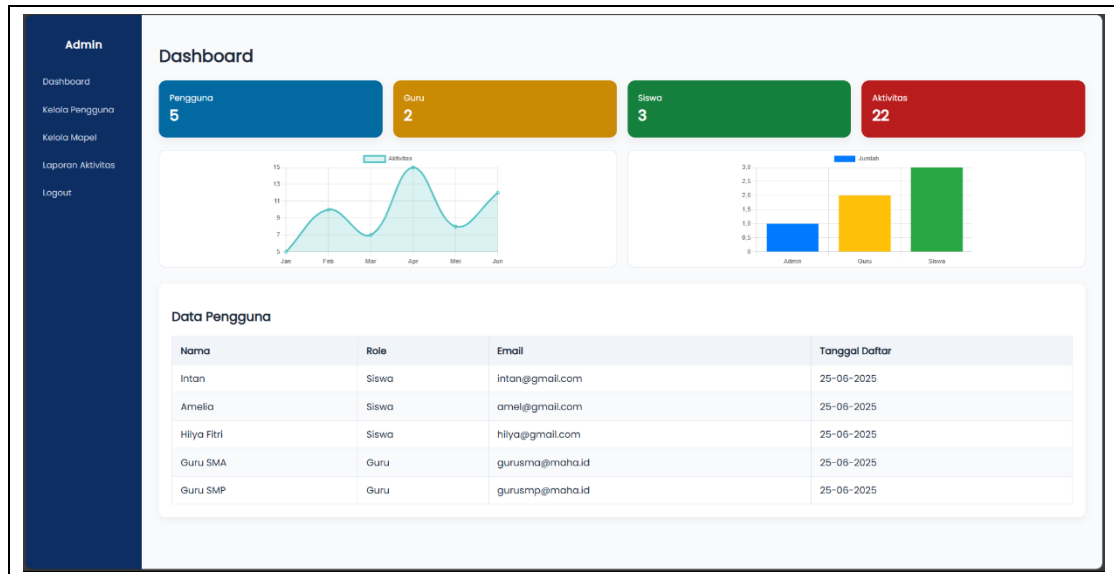
Login Akun

Masuk

Belum punya akun? [Daftar di sini](#)

3. ADMIN

a. Dashboard Admin



b. Kelola Pengguna

Admin

- Dashboard
- Kelola Pengguna
- Kelola Mapel
- Laporan Aktivitas
- Logout

Kelola Pengguna

Nama	Email	Role	Validasi	Aksi
Amelia	amel@gmail.com	siswa	Tervalidasi	✓
Guru SMA	gurusma@maha.id	guru	Tervalidasi	✓
Guru SMP	gurusmp@maha.id	guru	Tervalidasi	✓
Hilya Fitri	hilya@gmail.com	siswa	Tervalidasi	✓
Intan	Intan@gmail.com	siswa	Tervalidasi	✓

c. Kelola Mapel

Admin

Dashboard

Kelola Pengguna

Kelola Mapel

Laporan Aktivitas

Logout

Kelola Mata Pelajaran

Tambah Mata Pelajaran

Nama Mapel:

Jenjang:

Tambah

ID	Nama Mapel	Jenjang
14	Bahasa Jepang	SMA
13	Bahasa Indonesia	SMA
12	Sejarah Indonesia	SMA
11	Bahasa Inggris	SMA
10	Matematika	SMA
9	Biologi	SMA
8	Kimia	SMA
7	Fisika	SMA

d. Laporan Aktivitas

Admin

Dashboard

Kelola Pengguna

Kelola Mapel

Laporan Aktivitas

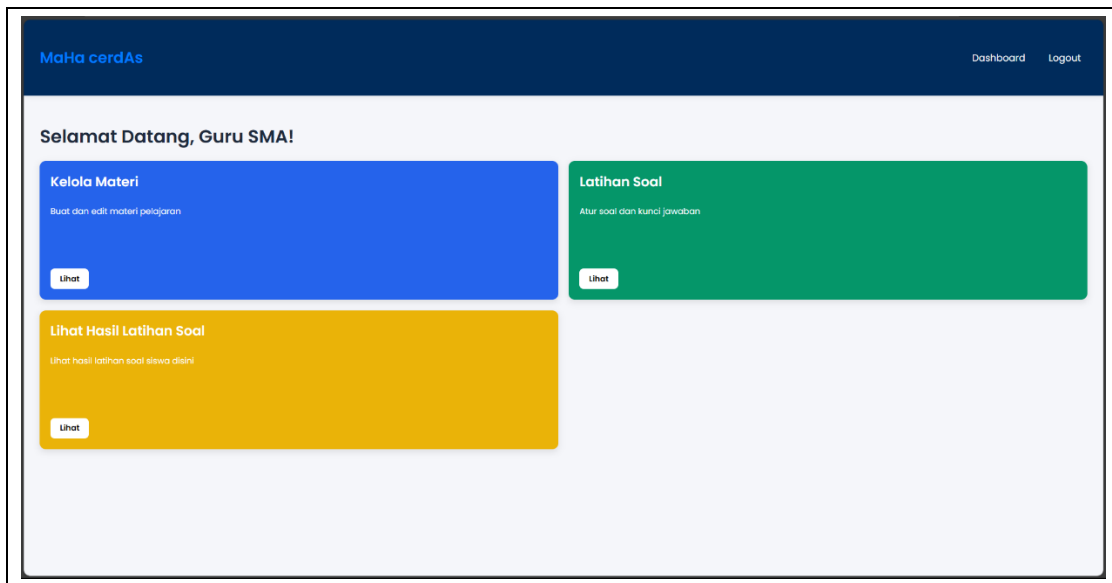
Logout

Laporan Aktivitas

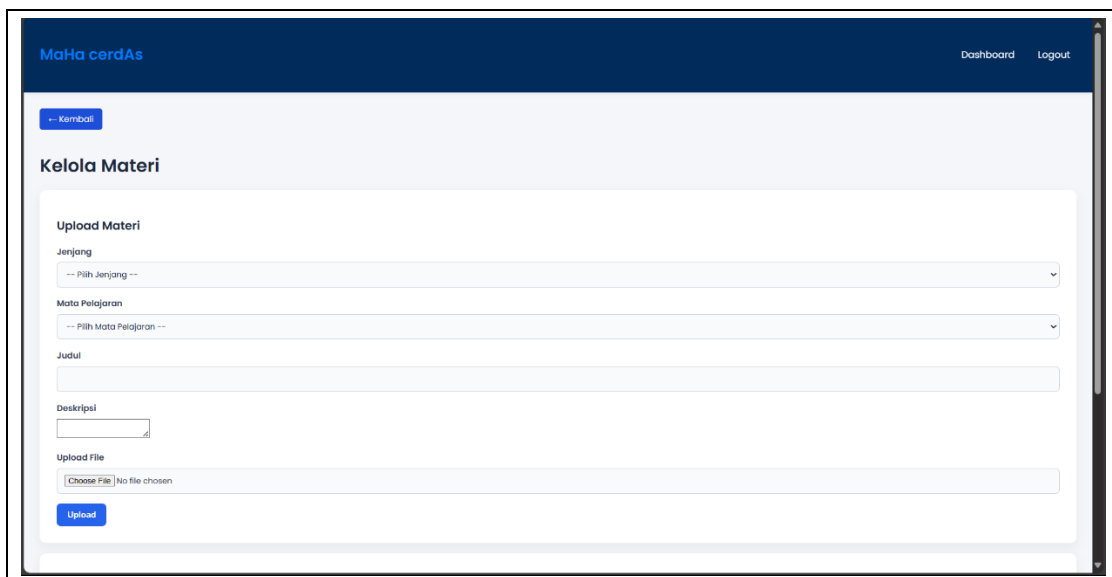
Nama	Role	Aktivitas	Waktu
Hilya Fitri	siswa	Hilya Fitri menyelesaikan latihan mapel Bahasa Inggris	2025-06-26 03:53:58
Guru SMA	guru	Guru SMA menghapus materi 'XII_Bahasa-Indonesia_KD-3.4_Final.pdf'	2025-06-26 03:52:04
Hilya Fitri	siswa	Hilya Fitri menyelesaikan latihan mapel Bahasa Inggris	2025-06-25 04:51:55
Guru SMA	guru	Guru SMA menghapus materi 'Modul Klasifikasi Makhluk Hidup.pdf'	2025-06-25 04:48:41
Guru SMA	guru	Guru SMA mengedit materi 'Fotosintesis'	2025-06-25 04:48:26
Guru SMA	guru	Guru SMA mengupload materi 'Fotosintesis'	2025-06-25 04:47:58
Guru SMA	guru	Guru SMA mengupload materi 'Ciri-Ciri Teks Deskripsi'	2025-06-25 02:25:06
Amelia	siswa	Amelia menyelesaikan latihan mapel Matematika	2025-06-25 02:17:16
Amelia	siswa	Amelia mengakses materi mapel IPA	2025-06-25 02:08:13
Amelia	siswa	Amelia mengakses materi mapel IPA	2025-06-25 02:07:56
Hilya Fitri	siswa	Hilya Fitri mengakses materi mapel Kimia	2025-06-25 02:07:34
Hilya Fitri	siswa	Hilya Fitri mengakses materi mapel Sejarah Indonesia	2025-06-25 02:07:02
Hilya Fitri	siswa	Hilya Fitri mengakses materi mapel Biologi	2025-06-25 02:06:55
Hilya Fitri	siswa	Hilya Fitri menyelesaikan latihan mapel Bahasa Inggris	2025-06-25 02:06:05
Guru SMA	guru	Guru SMA mengupload materi 'Struktur Atom'	2025-06-25 01:56:02
Guru SMA	guru	Guru SMA mengupload materi 'Masa Prasejarah'	2025-06-25 01:54:52
Guru SMA	guru	Guru SMA menghapus materi 'Kelas Bahasa dan Penguasaan'	2025-06-25 01:52:53

4. GURU

a. Dashboard Guru



b. Kelola Materi



c. Kelola Latihan Soal

MaHa cerdAs

DashboardLogout

Kembali

Kelola Latihan Soal

Tambah Soal

Mapel

Jenjang

-- Pilih Jenjang --

Pertanyaan

Pilihan Jawaban

Pilihan A

Pilihan B

Pilihan C

Pilihan D

Kunci Jawaban

-- Pilih Jawaban Benar --

d. Melihat Riwayat Hasil Latihan Siswa

MaHa cerdAs

DashboardLogout

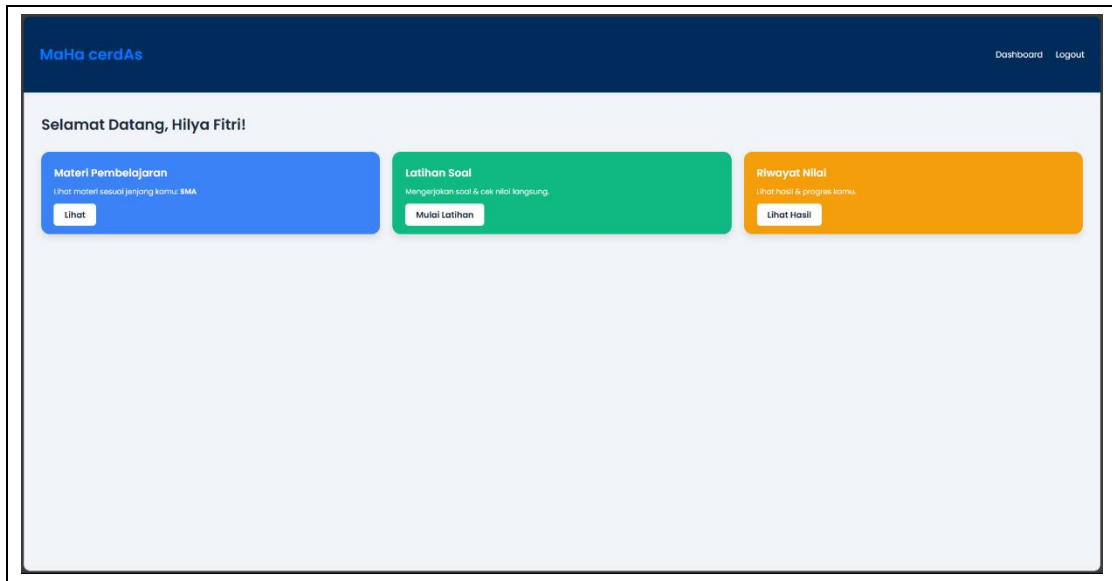
Kembali

Hasil Latihan Siswa

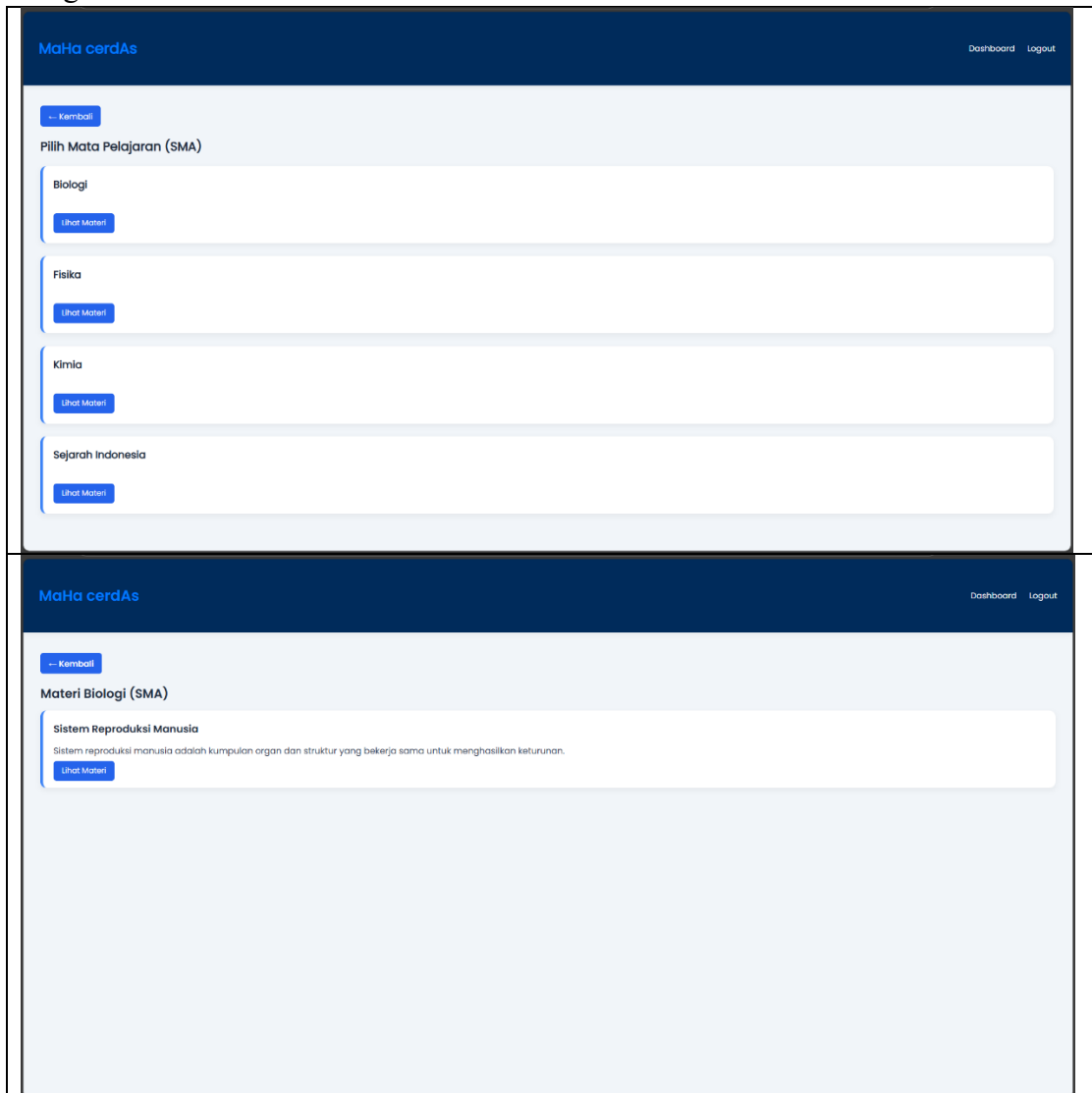
Nama Siswa	Jenjang	Mapel	Benar	Salah	Nilai	Tanggal
Hilva Fitri	SMA	Bahasa Inggris	1	4	20	26-06-2025 11:53
Hilva Fitri	SMA	Bahasa Inggris	3	2	60	26-06-2025 12:51
Hilva Fitri	SMA	Bahasa Inggris	3	2	60	26-06-2025 10:06

5. SISWA

a. Dashboard Siswa



b. Mengakses Materi



c. Mengerjakan Latihan Soal

MaHa cerdAs
Dashboard
Logout

-- Kembali

Pilih Mata Pelajaran - Jenjang SMA

Matematika
Latihan soal untuk mata pelajaran ini.
Mulai

Fisika
Latihan soal untuk mata pelajaran ini.
Mulai

Kimia
Latihan soal untuk mata pelajaran ini.
Mulai

Biologi
Latihan soal untuk mata pelajaran ini.
Mulai

Bahasa Inggris
Latihan soal untuk mata pelajaran ini.
Mulai

Sejarah Indonesia
Latihan soal untuk mata pelajaran ini.
Mulai

MaHa cerdAs
Dashboard
Logout

Latihan Soal: Matematika (SMA)

1. Semua siswa kelas X yang memakai kacamata termasuk dalam himpunan...
☐ A. semesta
☐ B. bagian
☐ C. pelengkap
☐ D. irisan

2. Dalam undian berhadiah, peluang seseorang menang adalah sangat kecil. Artinya, kemungkinan dia menang adalah...
☐ A. pasti
☐ B. sangat mungkin
☐ C. mustahil
☐ D. kecil

3. Sebuah barang dibeli dengan harga Rp80.000 dan dijual seharga Rp100.000. Persentase keuntungannya adalah...
☐ A. 20%
☐ B. 25%
☐ C. 30%
☐ D. 40%

4. Jika jarak dua kota pada peta adalah 5 cm dan skala peta 1:200.000, maka jarak sebenarnya adalah...
☐ A. 1 km
☐ B. 5 km
☐ C. 10 km
☐ D. 15 km

5. Jika 3 buku harganya Rp18.000, maka harga 5 buku adalah...
☐ A. Rp25.000
☐ B. Rp28.000
☐ C. Rp30.000
☐ D. Rp35.000

6. $2+2=$
☐ A. 1
☐ B. 2
☐ C. 3
☐ D. 4

Batal

d. Melihat Riwayat Hasil Latihan

MaHa cerdAs
Dashboard
Logout

-- Kembali

Riwayat Nilai Latihan

No	Mapel	Jenjang	Benar	Salah	Nilai	Tanggal
1	Bahasa Inggris	SMA	1	4	20	26-06-2025 11:53
2	Bahasa Inggris	SMA	3	2	60	25-06-2025 12:51
3	Bahasa Inggris	SMA	3	2	60	25-06-2025 10:08