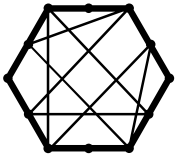

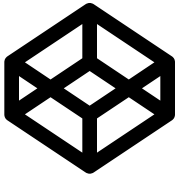

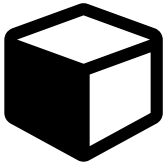

Estudando Geometria

Iniciar >

Escolha qual matéria você quer estudar:

- Área >
- Volume >
- Teoremas/Leis >

Áreas

Nesta sessão haverá um teste referente ao reconhecimento das fórmulas de áres geométricas.

< Voltar

Iniciar >

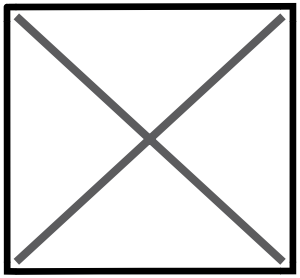

1. Qual é a área total do cilindro representado na imagem?

- ○ $2\pi r(h+r)$
- ○ $\pi r^2 h$
- ○ $2\pi rh$
- ○ $(\pi r^2 h)/3$

Próximo >

Pular >

Finalizar Teste >

Volumes

Nesta sessão haverá um teste referente ao reconhecimento das fórmulas de volumes geométricos.

< Voltar

Iniciar >

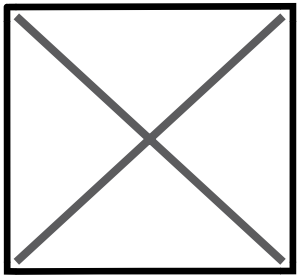

1. Qual é a volume do cubo?

- 1/3Ab h
- abc
- a^3
- πr^2

Próximo

Pular

Finalizar Teste

Teoremas/Leis

Nesta sessão haverá um teste referente ao reconhecimento das Teoremas e Leis na geometria.

< Voltar

Iniciar >

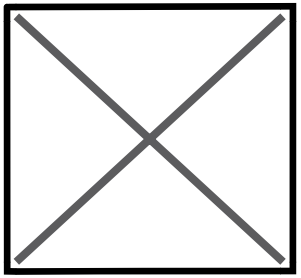

1. Qual a maneira de calcular os lados do triangulo acima?

- ◯ Teorema de Tales
- ◯ Teorema de Pitágoras
- ◯ Lei dos Cossenos
- ◯ Lei dos Senos

Próximo >

Pular >

Finalizar Teste >

Seu resultado final no teste foi:

X Corretas / Y Erradas

Você obteve Z% de aproveitamento!

Conferir Gabarito

Refazer Teste

Encerrar Teste

Programa feito por Mauricio Vieira, Pedro Pio e Vinicius Spinelli
copyright © 2018