Capítulo 2

Filtros eléctricos

Se denominan filtros a los circuitos cuya salida depende de la frecuencia ω de la señal de entrada. Los más comunes son los pasabajos y los pasaaltos. En los primeros, la señal de salida es prácticamente igual a la de entrada cuando ω es significativamente menor que cierta frecuencia crítica ω_c, mientras que dicha salida resulta prácticamente nula cuando $\omega \gg \omega_c$. En otras palabras: las señales de frecuencias bajas comparadas con ω_c trasponen el filtro sin sufrir alteración, mientras que las altas resultan fuertemente atenuadas. De ahí el nombre pasabajos. Lo análogo ocurre para los pasaaltos. Existen también filtros en los que las señales de un determinado rango acotado de frecuencias pueden trasponerlo sin sufrir modificaciones, mientras que las de frecuencias mucho menores o mucho mayores que las de dicho rango son fuertemente atenuadas. Estos filtros se denominan pasabanda. Análogamente, existen los eliminabanda, que son complementarios a los pasabanda.

2.1. RC pasabajos

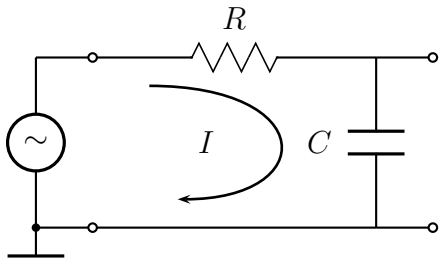

Figura 2.1: *Una fuente de onda armónica de amplitud V_i y frecuencia angular ω alimenta a un cuadrupolo RC.*

Considere el circuito de la figura 2.1.

La tensión de salida, V_0, coincide con la tensión sobre el capacitor, V_C, y se expresa en

notación compleja de la siguiente manera

$$V_0 = V_C = I\,Z_C = \frac{V_i}{Z_T}\,Z_C = \frac{V_i}{R - \frac{j}{\omega C}}\,\frac{-j}{\omega C} = \frac{V_i\,\frac{-j}{\omega C}}{R - \frac{j}{\omega C}} \tag{2.1}$$

siendo I la corriente que circula por el capacitor (que en este caso coincide con la corriente de la única malla), Z_C la impedancia del capacitor, Z_T la impedancia total que el cuadrupolo presenta a la fuente de tensión armónica (de frecuencia angular ω y amplitud V_i), y j la unidad imaginaria ($j^2 = -1$).

Multiplicando numerador y denominador por $j\omega C$ resulta

$$V_0 = \frac{V_i}{1 + j\omega RC} = \frac{V_i}{1 + j\omega/\omega_0} \qquad \text{siendo} \qquad \boxed{\omega_0 = 1/RC} \tag{2.2}$$

La función transferencia, T, resulta entonces

$$\boxed{T \equiv \left|\frac{V_0}{V_i}\right| = \frac{1}{\sqrt{1 + (\omega/\omega_0)^2}}} \tag{2.3}$$

Para calcular la diferencia de fase entre V_C y V_i conviene racionalizar la última expresión de V_0

$$V_C = \frac{V_i\,(1 - j\omega/\omega_0)}{1 + (\omega/\omega_0)^2} \tag{2.4}$$

De donde resulta

$$\boxed{\phi = \arctan\frac{\Im\{V_C/V_i\}}{\Re\{V_C/V_i\}} = -\arctan\omega/\omega_0} \tag{2.5}$$

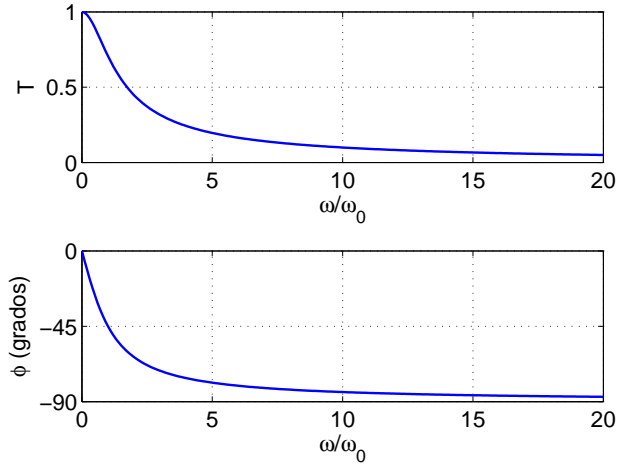

Los gráficos de la función transferencia y el defasaje en función de ω/ω_0 se ilustran en la figura 2.2.

2.1.1. Atenuación, defasaje y diagrama de Bode

Se define la *atenuación*, A, como

$$\boxed{A \equiv 20\,\log_{10} T \quad [\text{dB}]} \tag{2.6}$$

y se expresa en *decibeles* (dB). Por ejemplo, una atenuación $A = -20\,\text{dB}$ se corresponde con una tensión de salida que es 10 veces inferior a la de entrada, esto es, con $T = 0.1$.

Para el caso del filtro RC pasabajos resulta

$$A(\omega) = -10\,\log_{10}\left[1 + (\omega/\omega_0)^2\right]\ \text{dB} \tag{2.7}$$

y pueden verificarse el siguiente límite y asíntota

$$\lim_{\omega\to 0} A(\omega) = 0\ \text{dB} \tag{2.8}$$

Figura 2.2: *Funciones transferencia y defasaje correspondientes a un filtro RC pasabajos. Para $\omega/\omega_0 \to 0$, resulta: $T \to 1$ y $\phi \to 0$; mientras que para $\omega/\omega_0 \to \infty$, se obtiene: $T \to 0$ y $\phi \to -90°$.*

$$A(\omega) \sim -20 \log_{10}(\omega/\omega_0)\,\mathrm{dB} \qquad \text{para} \qquad \omega \gg \omega_0 \tag{2.9}$$

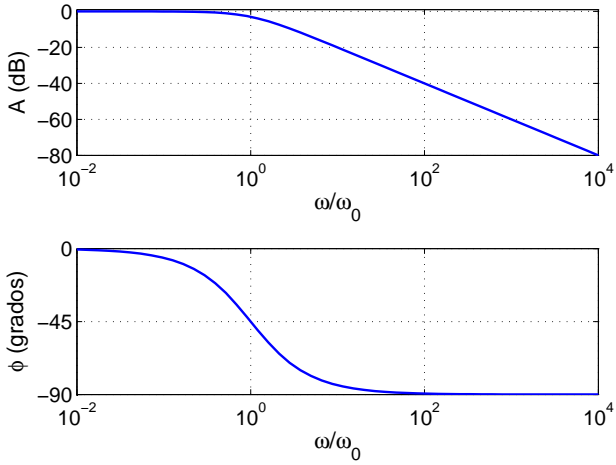

La asíntota indica que para frecuencias $\omega \gg \omega_0$, la atenuación **decrece a una razón constante de 20 dB por década**[1]. Esta pendiente es una medida de la calidad del circuito para actuar como filtro. Cuanto mayor sea el módulo de dicha pendiente, mayor será la capacidad del filtro para discriminar frecuencias.

Figura 2.3: *Diagrama de Bode para un filtro RC pasabajos. Notar que para $\omega \gg \omega_0$ la atenuación decrece a una razón constante de 20 dB por década.*

En el caso del filtro que nos ocupa, a la región $\omega \ll \omega_0$ de la denomina *banda pasante*

[1]Se denomina década a cada intervalo de amplitud unidad en escala logarítmica, esto es, a cada intervalo en el que la magnitud de interés se incrementa en un factor 10 cuando se la mide en una escala lineal

(dado que $A \approx 0$, es decir, $T \approx 1$), y a la región $\omega \gg \omega_0$ se la denomina *banda rechazada*.

Obsérvese además que en la banda pasante es $\phi \approx 0$ por lo que resulta que la señal de salida es prácticamente igual a la de entrada (el filtro no atenúa ni defasa).

La frecuencia ω_0 se denomina *frecuencia de corte*, se denota también ω_c, y para ella resulta

$$A(\omega_c) = -3{,}01\,\mathrm{dB} \qquad \phi(\omega_c) = -45^\circ \tag{2.10}$$

y es además la frecuencia para la cual se cortan las asíntotas horizontal y oblícua de la curva A en función de $\log_{10}(\omega/\omega_0)$ (gráfico superior de la figura 2.3). De ello proviene su denominación.

Observe además, que para la frecuencia de corte resulta

$$T(\omega_c) \;=\; 1/\sqrt{2} \;\approx\; 0{,}7 \tag{2.11}$$

de modo que a dicha frecuencia, la amplitud de la tensión de salida del filtro decae al 70 % de la de entrada.

2.2. RC pasaaltos

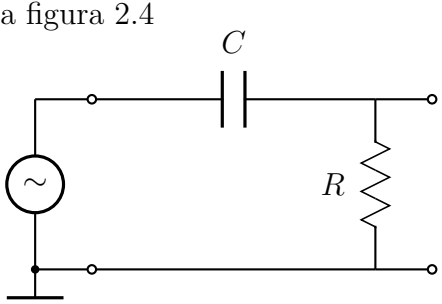

Figura 2.4: *Una fuente de onda armónica de frecuencia angular ω alimenta a un cuadrupolo RC que actúa como pasaaltos.*

Considere el circuito de la figura 2.4

Verifique que la función transferencia, T, el defasaje ϕ y la atenuación A valen, respectivamente

$$\boxed{T = \frac{1}{\sqrt{1+x^{-2}}} \qquad \phi = \arctan x^{-1} \qquad A = -10\,\log_{10}(1+x^{-2})} \tag{2.12}$$

siendo $x = \omega/\omega_0 = \omega\,R\,C$. Note que la frecuencia de corte coincide con la del caso anterior.

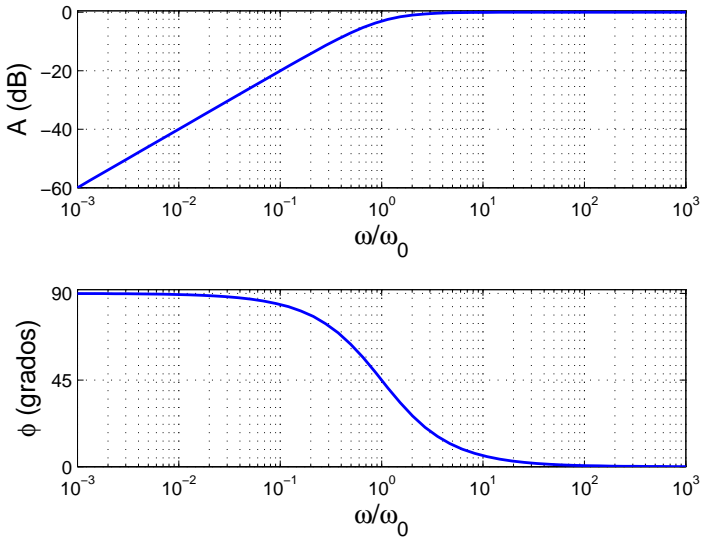

Figura 2.5: *Diagrama de Bode para un filtro RC pasaaltos. Notar que para $\omega \ll \omega_0$ la atenuación crece a una razón constante de 20 dB por década.*

El diagrama de Bode se ilustra en la figura 2.5.

La banda pasante es ahora aquella tal que $\omega \gg \omega_0$, y en ella vale $T \approx 1$, $\phi \approx 0$ y $A \approx 0$. En la banda rechazada se tiene $T \ll 1$, $\phi \approx 90°$, $A \ll 1$, y corresponde a $\omega \ll \omega_0$. Es el caso opuesto al del filtro anterior.

En la frecuencia de corte se tiene, nuevamente,

$$A(\omega_c) = -3{,}01\,\mathrm{dB} \qquad \phi(\omega_c) = -45° \tag{2.13}$$

Obsérvese además que en la banda rechazada la atenuación varía nuevamente a una razón constante de 20 dB por década, por lo que este filtro es de la misma calidad que el anterior.

2.3. RL pasabajos

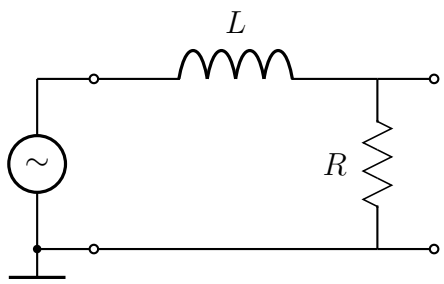

Figura 2.6: *Una fuente de onda armónica de frecuencia angular ω alimenta a un cuadrupolo LR pasabajos.*

Considere el circuito de la figura 2.6

Verifique que la función transferencia, T, el defasaje ϕ y la atenuación A son, respectivamente

$$\boxed{T = \frac{1}{\sqrt{1+x^2}} \qquad \phi = -\arctan x \qquad A = -10\,\log_{10}(1+x^2)\,\mathrm{dB}} \tag{2.14}$$

siendo $x = \omega/\omega_0 = \omega\, L\,/R$. De las ecuaciones expuestas se deduce que este circuito se comporta igual que el RC pasabajos, con la única salvedad de que ahora la frecuencia de corte es $\boxed{\omega_0 = R/L}$.

El diagrama de Bode coincide con el de la figura 2.3, y valen todas las consideraciones expuestas en la sección 2.1.

2.4. RL pasaaltos

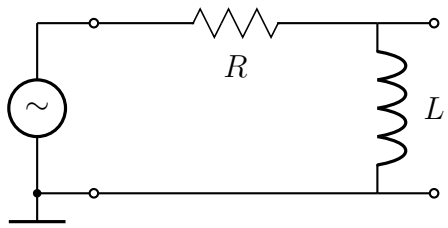

Figura 2.7: *Una fuente de onda armónica de frecuencia angular ω alimenta a un cuadrupolo LR pasaaltos.*

Considere el circuito de la figura 2.7

Verifique que la función transferencia, T, el defasaje ϕ, y la atenuación valen, respectivamente

$$\boxed{T = \frac{1}{\sqrt{1+x^{-2}}} \qquad \phi = \arctan x^{-1} \qquad A = -10\,\log_{10}(1+x^{-2})} \tag{2.15}$$

siendo $x = \omega/\omega_0 = \omega\, L\,/R$, que coincide con el caso RL pasabajos.

Se deduce que el circuito que nos ocupa se comporta igual que el RC pasaaltos, con la única salvedad de que la frecuencia de corte es, en este caso, $\boxed{\omega_0 = R/L}$.

El diagrama de Bode coincide con el de la figura 2.5, y valen todas las consideraciones expuestas en la sección 2.2.

2.5. Filtros de orden 2

2.5.1. Pasabajos LC

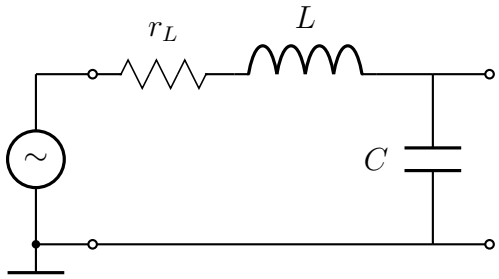

Considere el circuito de la figura 2.8

Figura 2.8: *Una fuente de onda armónica de frecuencia angular ω alimenta a un cuadrupolo LC en el que se considera la resistencia interna, r_L, de la inductancia.*

Verifique que la función transferencia, T, el defasaje ϕ y la atenuación A son, respectivamente,

$$\boxed{T = \frac{1}{\sqrt{(1-x^2)^2 + x^2\,p^2}} \qquad \phi = -\arctan\frac{x\,p}{1-x^2} \qquad A = -10\,\log_{10}\left[(1-x^2)^2 + x^2\,p^2\right]\ \text{dB}} \tag{2.16}$$

siendo $x = \omega/\omega_0 = \omega\,\sqrt{L\,C}$, y $p = r_l\,\sqrt{C/L}$. La frecuencia de corte resulta en este caso

$$\boxed{\omega_0 \;=\; \frac{1}{\sqrt{L\,C}}} \tag{2.17}$$

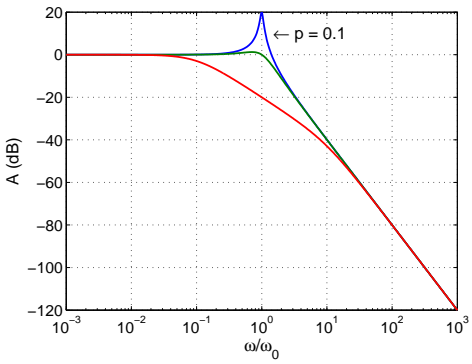

El gráfico de la atenuación se ilustra en la figura 2.9.

Figura 2.9: *Diagrama de la atenuación para un filtro LC pasabajos en el que se considera la resistencia interna de la bobina (ecuación 2.16). Se ilustran los casos: $p = 0.1$, 1 y 10. Nótese que para $\omega \gg \omega_0$ la atenuación decrece a una razón constante de 40 dB por década.*

2.5.2. Pasaaltos LC

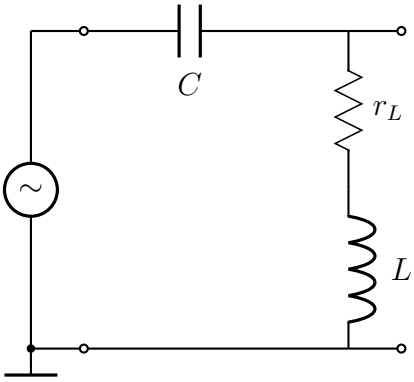

Considere el circuito de la figura 2.10. Calcule la función transferencia, T, el defasaje ϕ y la atenuación A, y demuestre que es un pasaaltos.

Figura 2.10: *Una fuente de onda armónica de frecuencia angular ω alimenta a un cuadrupolo LC en el que se considera la resistencia interna, r_L, de la inductancia.*

2.5.3. Pasabanda y eliminabanda LC

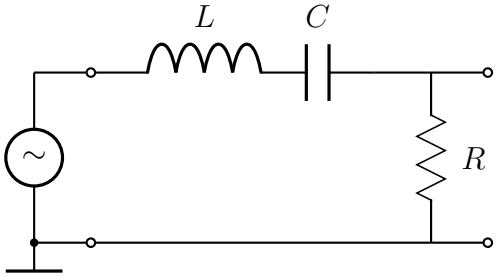

Figura 2.11: *Una fuente de onda armónica de frecuencia angular ω alimenta a un cuadrupolo RLC que actúa como pasabanda.*

Analice los circuitos de las figuras 2.11 y 2.12 y compruebe que se comportan como pasabanda y eliminabanda, respectivamente.

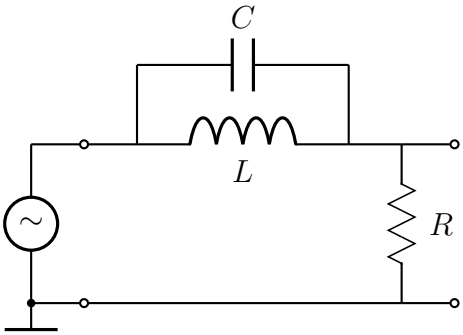

Figura 2.12: *Una fuente de onda armónica de frecuencia angular ω alimenta a un cuadrupolo RLC que actúa como eliminabanda.*

2.6. Preguntas

1. Cómo cree que deberían ser los diagramas de Bode correspondientes a filtros ideales de tipo: a) pasabajos, b) pasaaltos, c) pasabanda, y d) eliminabanda?

2. Alguien afirma que el defasaje de un filtro ideal en la banda rechazada es $\pm\pi/2$. Es correcta la afirmación?
3.

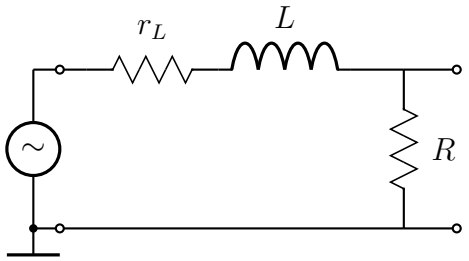

Figura 2.13: *Un filtro RL en el que se considera la resistencia interna de la bobina. (Pregunta 3)*

Dado el circuito RL pasabajos ilustrado en la figura 2.13, en el que se incluye la resistencia interna de la bobina, r_L,

   a) Trace conceptualmente el diagrama de Bode

   b) Bajo qué condiciones puede despreciarse r_L?. No se limite a responder simplemente "$r_L \to 0$", porque eso no le será útil a la hora de interpretar resultados experimentales ni computacionales.

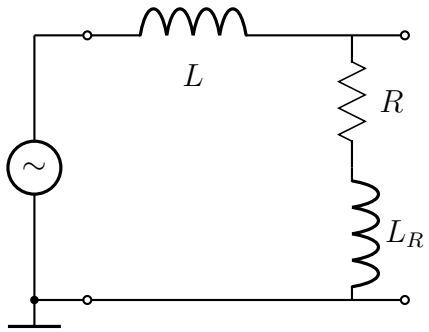

Figura 2.14: *Un filtro RL en el que se considera la inductancia interna de la resistencia. (Pregunta 4)*

4. Las resistencias reales presentan cierta inductancia espúrea, L_R, cuyo valor depende del modo en que fueron fabricadas. Bajo qué condiciones puede despreciarse dicha inductancia en un circuito como el de la figura 2.14?
5.

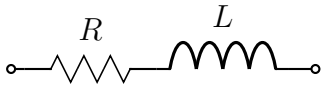

Considere el "elemento" ilustrado en la figura adjunta. Bajo qué condiciones puede aproximárselo por:
   a) una resistencia pura?
   b) una inductancia pura?

6. En la Pág. 16 se definió la unidad imaginaria, j, expresando: $j^2 = -1$. Algunos autores definen, en cambio: $j = \sqrt{-1}$. En este último caso, qué opina de la siguiente cadena de igualdades?

$$1 = 1\,.\,1 = \sqrt{1}\,.\,\sqrt{1} = \sqrt{1\,.\,1} = \sqrt{(-1)\,.\,(-1)} = \sqrt{-1}\,.\,\sqrt{-1} = j\,.\,j = j^2 = -1$$

2.7. Parte computacional

Simule varios de los circuitos estudiados y obtenga los diagramas de Bode correspondientes. La simulación debe incluir la impedancia de salida de la fuente, la impedancia de entrada del osciloscopio y la resistencia intrínseca de las bobinas.

Conserve todas las simulaciones, porque podrán serle de utilidad cuando lleve a cabo la parte experimental.

2.8. Parte experimental

1. Arme cada uno de los filtros estudiados y mida las variables necesarias para graficar cada uno de los correspondientes diagramas de Bode.

   - Sugerencia para elegir los valores de R, L, y/o C: Considere que las frecuencias f fácilmente explorables se encuentran en el rango

     $$100 \text{ Hz} \leq f \leq 100 \text{ kHz} \tag{2.18}$$

     debido principalmente a las características de las fuentes, componentes y geometría de la disposición experimental que podrá armar, como por las de los osciloscopios disponibles. Observe además que cada filtro tiene una frecuencia de corte, ω_0, y que resultará necesario explorar un intervalo de frecuencias que abarque al menos el rango

     $$0{,}1\,\omega_0 \leq 2\pi f \leq 10\,\omega_0 \tag{2.19}$$

     Observe además que la frecuencia de corte depende del producto o cociente de 2 componentes del cuadrupolo ($1/RC$, R/L, o $1/\sqrt{LC}$), por lo que, en un primer análisis, parecería imposible seleccionar a alguno de los dos componentes por separado. Observe también que las impedancias de salida de la fuente y de entrada del osciloscopio imponen condiciones adicionales sobre los valores de R, L, y/o C, que permiten determinar el orden de magnitud de uno de ellos, y en consecuencia, del otro.

2. (Importante) Determine experimentalmente las características del filtro pasaaltos que el osciloscopio le aplica a la señal que se inyecte en cualquiera de sus canales de entrada cuando estos se acoplan en modo AC.

   Haga lo equivalente cuando se reduce manualmente el ancho de banda analógico del instrumento. Discuta las diferencias entre promediar varias señales (para reducir el grado en que el ruido afecta la señal, o dicho más adecuadamente, para mejorar la relación señal/ruido) y reducir el ancho de banda del instrumento.

2019

César Moreno, Departamento de Física-FCEyN-UBA e INFIP-CONICET.