TEMA 1: GEOGRAFÍA

1. Grecia. Marco geográfico

1. 1. Introducción

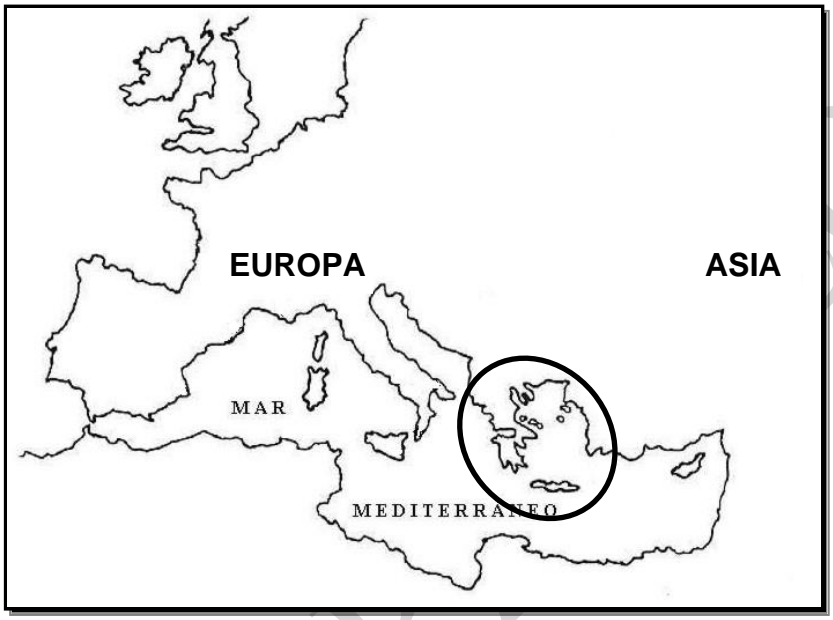

Grecia está situada en el extremo meridional de la península Balcánica, y comprende la mayor parte de las islas del mar Egeo.

Por su situación geográfica, Grecia ha sido un puente entre Europa y Asia y un lugar de cruce entre las culturas y los pueblos de ambos continentes.

¿Sabías que...?

Los griegos llamaban a su país **HÉLADE** (Ἑλλάς), nombre derivado de Helén, padre mítico de todos los héroes griegos.

El nombre actual de **GRECIA** procede de la tribu de los **Graii**, con la que entraron en contacto los romanos en el Sur de Italia, este nombre se extendió después a todos los griegos.

1. 2. Zonas de la Grecia Antigua

El espacio geográfico de la Grecia antigua no coincide con el de la Grecia actual.

La Grecia antigua comprendía tres zonas geográficas: la Grecia peninsular, la insular y la colonial.

➥ **Grecia peninsular:** Situada al sur de la península Balcánica, comprendía tres zonas: septentrional o norte, central y Peloponeso o meridional. Destacamos algunas regiones destacadas y sus ciudades más representativas.

- **Grecia septentrional:** Es la zona más montañosa. Las regiones más destacadas son:
  - **Macedonia**, patria de Alejandro Magno.

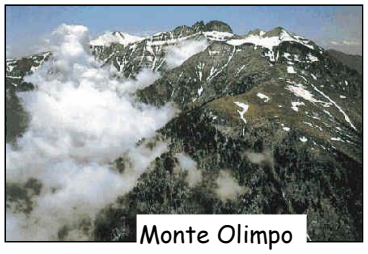

  - **Tesalia**, llanura fértil bañada por el río Peneo y donde se encuentra el monte Olimpo (2.985 m.), la morada de los dioses. Era la patria del héroe Aquiles.

Monte Olimpo

IES PRADO NGO

- **Grecia central:** Es la zona más llana y fértil. Destacamos las siguientes regiones:
  - **Fócide,** donde se encuentra el monte Parnaso (2.450 m.), residencia de las Musas, en cuyas estribaciones se encuentra el santuario de Delfos, sede del oráculo de Apolo.
  - **Beocia,** capital Tebas. Aquí Edipo descifro el enigma de la Esfinge.
  - **Ática,** es una península cuya capital es Atenas y su puerto Pireo. Atenea y Poseidón se disputaron el dominio de esta región. El jurado se lo concedió a Atenea, de ahí el nombre de Atenas.

    Destacan la llanura de Eleusis, donde se celebraban cultos en honor de Deméter, y la de Maratón, donde tuvo lugar la victoria de los griegos sobre los persas.

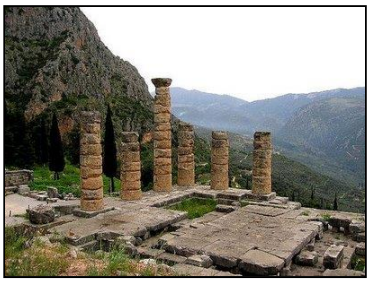

Delfos

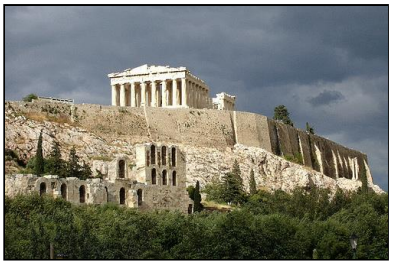

Acrópolis de Atenas

- **Peloponeso:** Se accede a través del istmo de Corinto y comprende la península del Peloponeso. Regiones importantes:
  - **Élide,** bañada por los ríos Alfeo y Peneo. Aquí se encuentra el santuario de Olimpia, donde se celebraban desde el año 776 a.C. los Juegos Olímpicos en honor de Zeus.
  - **Arcadia,** capital Corinto.

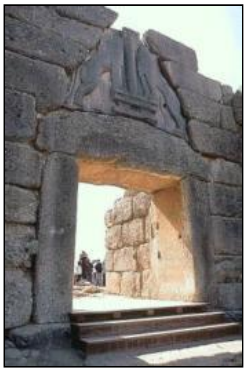

  - **Argólide,** en la época micénica destacaron Micenas, patria del rey Agamenón, y Tirinto. En la época clásica destacaron Argos y Epidauro, donde se encuentra el santuario de Asclepios, dios de la medicina.
  - **Laconia,** capital Esparta, bañada por el río Eurotas al pie del monte Taigeto (2.407 m.).

Micenas. Puerta de los leones

➥ **Grecia insular:** Está formada por numerosas islas y archipiélagos.

- **Las islas Jónicas**, destaca la isla de Ítaca, patria del héroe Ulises.
- **Las islas Cícladas**, llamadas así porque forman un círculo (κύκλος). Destaca la isla de Delos, donde nacieron los dioses Ártemis y Apolo.
- **Las islas Espóradas**, significa "diseminadas". Destacan Rodas, Lesbos, patria de la poetisa Safo, y Quíos, posible patria del poeta Homero.
- **Creta,** es la mayor de las islas griegas. Minos fue rey de Creta, que encerró en el laberinto al Minotauro, monstruo mitad toro, mitad hombre. La ciudad más importante es Cnosos. Aquí se encuentra el monte Ida, lugar donde nació y pasó su infancia Zeus. En Creta se desarrolló la cultura minoica (III milenio a.C.).
- **Eubea,** es la segunda isla más grande después de Creta. El nombre de Eubea procede del griego (εὖ = bien + βοῦς = toro), ya que esta isla se dedicaba a la cría de toros

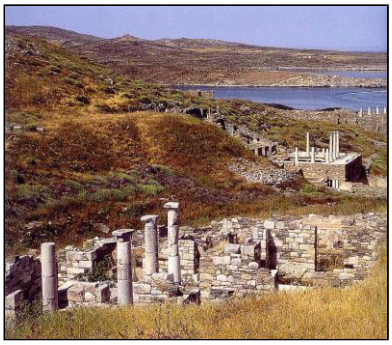

Delos

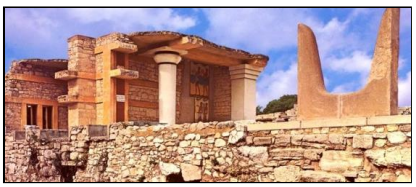

Cnosos

BY NC SA

➥ **Grecia colonial:** En la Antigüedad los griegos emigraron para fundar colonias. Ocuparon las costas occidentales de Asia Menor, el sur de Italia y Sicilia (*Magna Grecia*) y otros puntos costeros del mar Mediterráneo.

- **Asia Menor:** Toda la costa de Asia Menor fue colonizada a comienzos del I milenio a.C. (1ª colonización) por distintos pueblos griegos (eolios, jonios y dorios). Tres regiones (de norte a sur):
  - **Eolia**, destaca la ciudad legendaria de Troya.
  - **Jonia**, destacan las ciudades de Focea, Éfeso y Mileto, y las islas de Quíos y Samos.
  - **Dóride**, destacan las ciudades de Halicarnaso y Cnido, y las islas Rodas, famosa por su Coloso, y Cos.

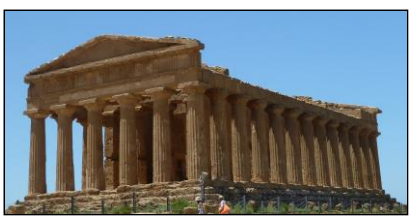

Sicilia. Templo de la Concordia

- **Magna Grecia:** "La gran Grecia", llamada así por el gran número de colonias fundadas. Gran parte del sur de Italia (Cumas, Nápoles, Regio, Tarento) y de la isla de Sicilia (Siracusa, Selinunte) fueron colonizadas y helenizadas a partir del siglo VIII a.C. (2ª colonización).

- **Norte de África:** Cirene.

- **Mediterráneo occidental:** Costa de Francia (Marsella) y Levante español (Ampurias, Rosas, Málaga, Denia).

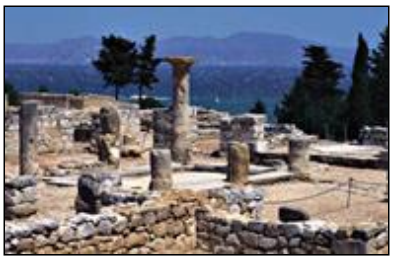

Ruinas de Ampurias

Cuando Alejandro Magno derrota a los persas (s. IV a.C.) surgen en Oriente los reinos helenísticos, que supuso la extensión de la cultura griega por todo Oriente.

En el siglo II a.C. Grecia cae en manos de Roma, que asimiló la cultura griega.

Un poco de mitología

Peloponeso significa "isla de Pélope"

Pélope, hijo de Tántalo, partió a Pisa, en la Élide, donde reinaba Enómao. Pélope se enamoró de su hermosa hija, llamada Hipodamia, muy solicitada por otros príncipes vecinos, y le pidió la mano. Pero Enómao no quería casarla porque un oráculo le había predicho que moriría a manos de su yerno. Para impedirlo retaba a cada pretendiente a participar en una carrera de carros desde el altar de Zeus en Pisa hasta el altar de Poseidón en Corinto.

Enómao daba ventaja a los pretendientes, que debían llevar en su carro a Hipodamia, mientras él sacrificaba un toro a Zeus. Terminado el sacrificio, iniciaba la carrera y gracias a sus veloces caballos, regalo del dios Ares, siempre alcanzaba a sus rivales dándoles muerte. Clavaba sus cabezas en la puerta de su palacio para asustar a futuros pretendientes. Así consiguió matar a doce, hasta que llegó Pélope.

Pélope, con ayuda de Hipodamia, sobornó a Mírtilo, el cochero de Enómao, que sustituyó los ejes de madera del carro por unos de cera, de modo que durante la carrera el carro se rompió y los caballos arrastraron a Enómao causándole la muerte. Pélope se casó con Hipodamia, anexionó a Pisa los reinos vecinos dando el nombre de **Peloponeso** (*Pélopos nesos*) e instituyó los Juegos Olímpicos en honor de Enómao.

BY NC SA

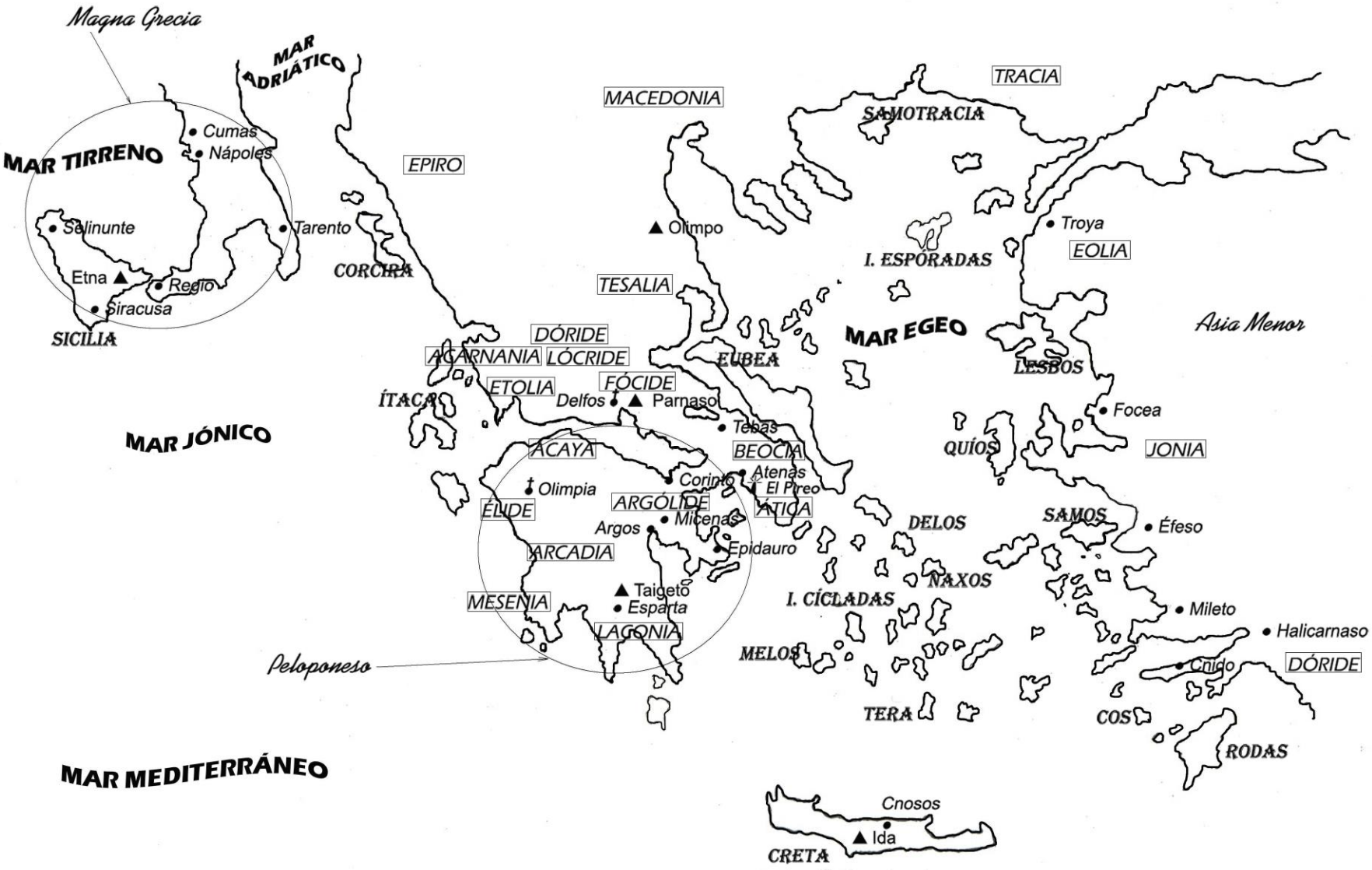
Magna Grecia
MAR ADRIÁTICO
MAR TIRRENO
Cumas
Nápoles
Tarento
Selinunte
Etna
Regio
Siracusa
SICILIA
EPIRO
CORCIRA
MACEDONIA
TRACIA
SAMOTRACIA
Olimpo
TESALIA
I. ESPÓRADAS
Troya
EOLIA
MAR EGEO
Asia Menor
LESBOS
DÓRIDE
AGARNANIA
LÓCRIDE
EUBEA
ETOLIA
FÓCIDE
ÍTACA
Delfos
Parnaso
Tebas
MAR JÓNICO
ACAYA
BEOCIA
Atenas
Corinto
El Pireo
Olimpia
ÁTICA
ÉLIDE
ARGÓLIDE
Micenas
Argos
Epidauro
ARCADIA
Taigeto
Esparta
MESENIA
LAGONIA
Peloponeso
QUÍOS
Focea
JONIA
DELOS
SAMOS
Éfeso
NAXOS
I. CÍCLADAS
Mileto
Halicarnaso
MELOS
Cnido
DÓRIDE
TERA
COS
RODAS
MAR MEDITERRÁNEO
Cnosos
Ida
CRETA

CC BY NC SA

1.3. Actividades de la Geografía de Grecia

1.

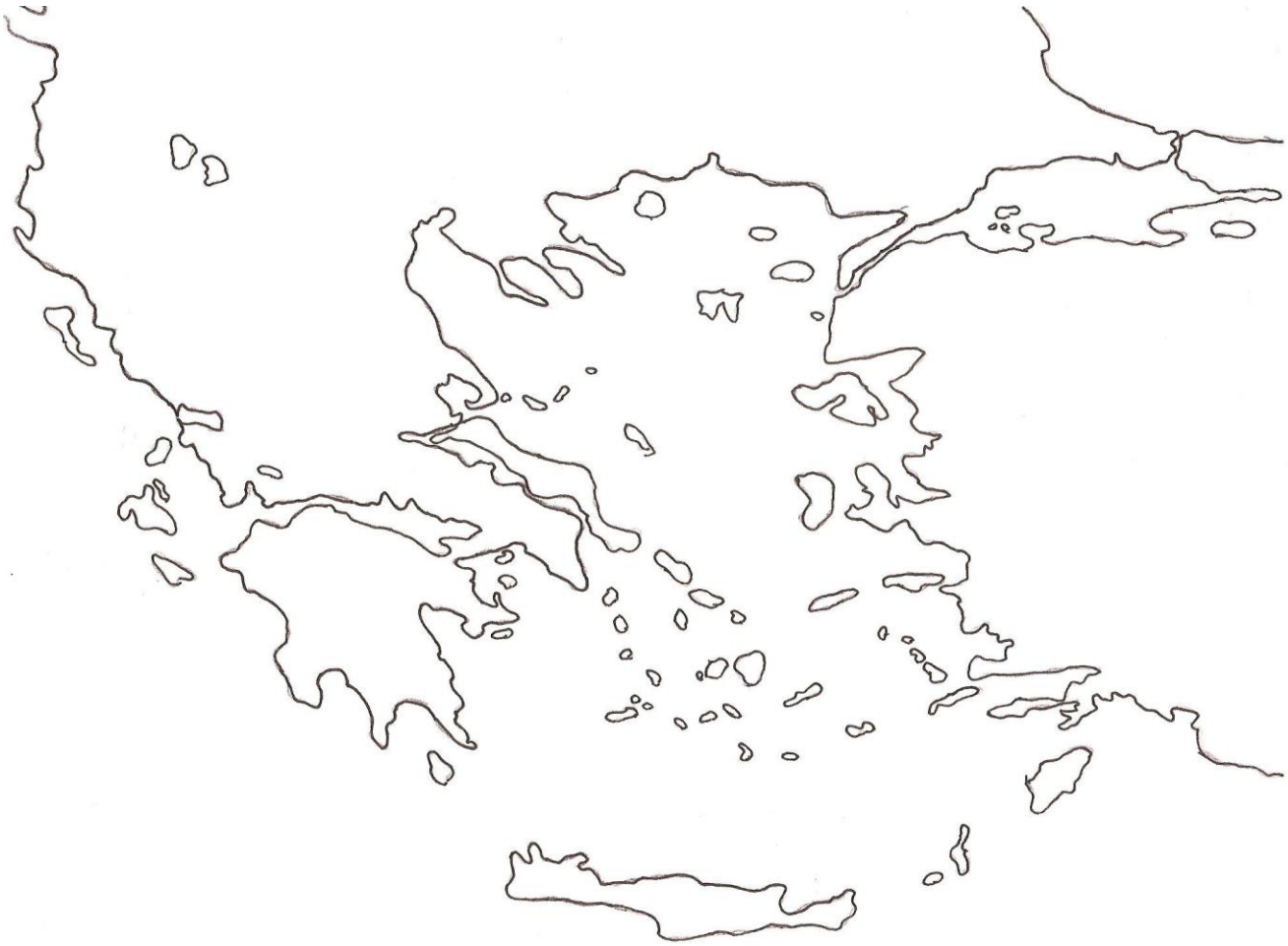

Utiliza el mapa de la Grecia antigua *de la página 4 para crear tu propio mapa.*

   - ***Diferencia*** *con distintos colores*

     - los mares
     - Grecia septentrional
     - Grecia central
     - Peloponeso
     - Grecia insular
     - Asia Menor

   - ***Localiza*** *los siguientes nombres geográficos: Macedonia, Tesalia, monte Olimpo, Fócide, Parnaso, Delfos, Beocia, Tebas, Ática, Atenas, Élide, Olimpia, Arcadia, Corinto, Argólide, Micenas, Epidauro, Laconia, Esparta, islas Jónicas, Ítaca, islas Cícladas, islas Espóradas, Lesbos, Creta, Asia Menor, Troya.*

ONGO

BY NC SA

2. ***Une*** *cada ciudad con la región en la que se encuentra. Coloca la letra a la izquierda.*

Ciudades		***Regiones***
___ 1. Micenas	●	● a. Élide
___ 2. Olimpia	●	● b. Beocia
___ 3. Atenas	●	● c. Fócide
___ 4. Delfos	●	● d. Ática
___ 5. Esparta	●	● e. Laconia
___ 6. Corinto	●	● f. Argólide
___ 7. Tebas	●	● g. Arcadia

3.

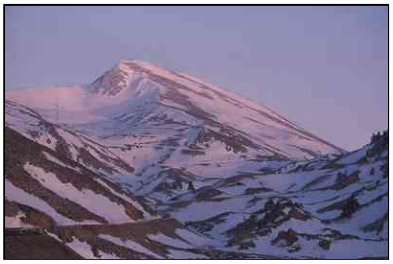

¿Qué lugar es y en qué región de Grecia antigua se encuentra?

A

Lugar donde habitaban las Musas.

Lugar:

Región:

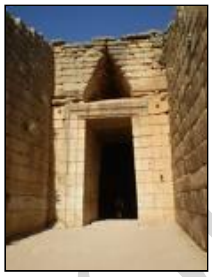

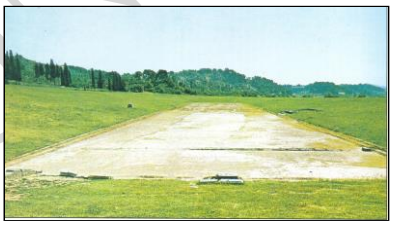

B

Lugar donde Clitemnestra y Egisto mataron al rey Agamenón a su regreso de Troya.

Lugar:

Región:

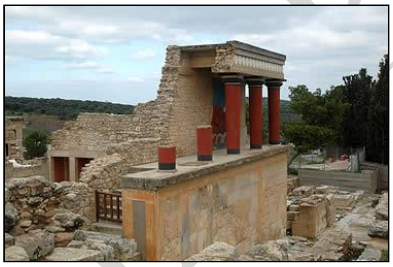

C

Lugar donde los atletas competían cada cuatro años. Los vencedores obtenían una corona de laurel.

Lugar:

Región:

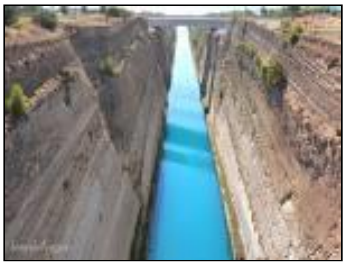

D

Lugar donde el héroe ateniense Teseo mató al Minotauro.

Lugar:

Región:

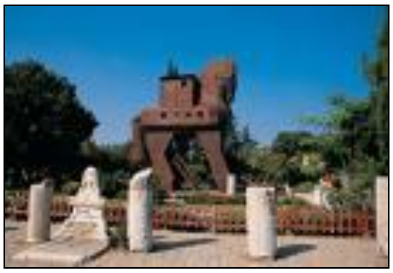

E

Ciudad situada entre el continente y el Peloponeso.

Lugar:

Región:

F

Lugar donde, según la mitología, hubo una guerra entre griegos y troyanos por una hermosa mujer.

Lugar:

Región:

PROLONGO

BY NC SA

4. ***Indica*** *el nombre geográfico relacionado con cada personaje o acontecimiento.*

- Patria del héroe Ulises ⇨ .....
- Victoria de los griegos sobre los persas ⇨ .....
- Sede del oráculo de Apolo ⇨ .....
- Nacimiento e infancia de Zeus ⇨ .....
- Santuario de Asclepios, dios de la medicina ⇨ .....
- Patria de la poetisa Safo ⇨ .....
- Morada de los dioses ⇨ .....
- Celebración de los juegos olímpicos ⇨ .....
- Patria de Filipo y Alejandro Magno ⇨ .....
- Celebración de cultos en honor de Deméter ⇨ .....
- Residencia de las Musas ⇨ .....
- Nacimiento de Ártemis y Apolo ⇨ .....

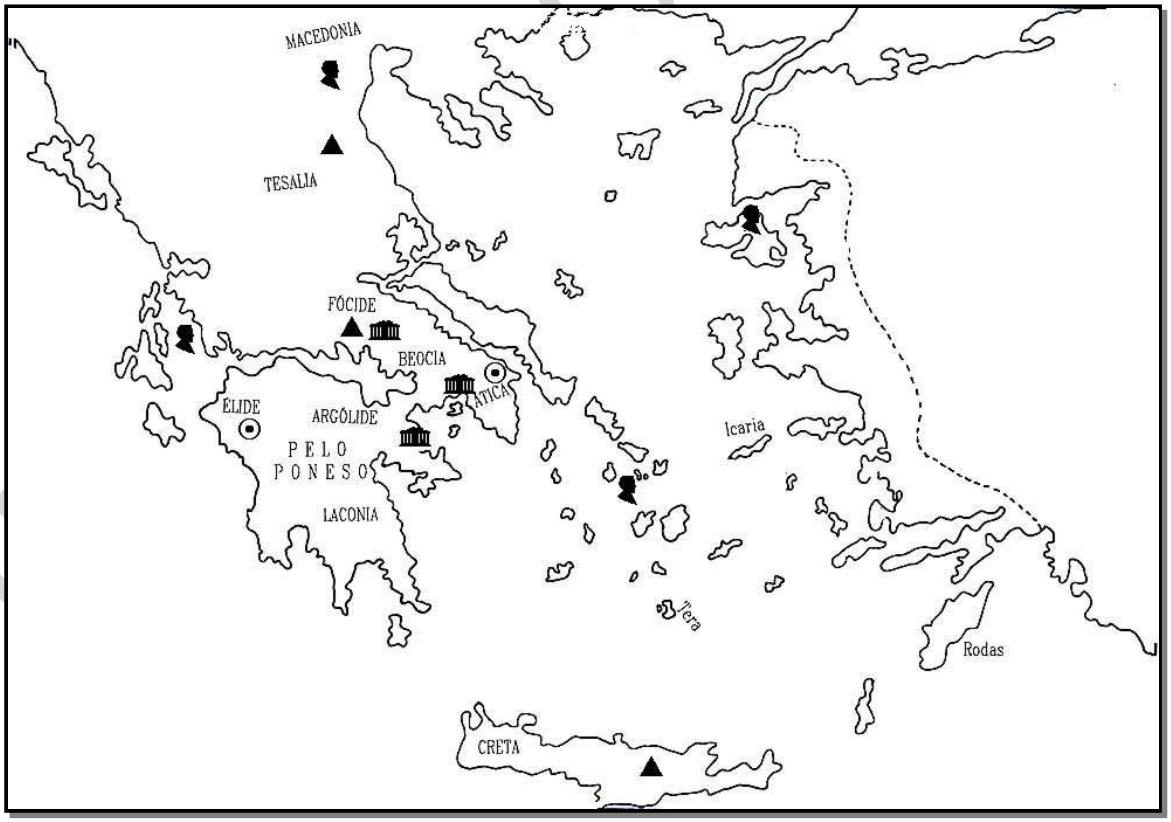

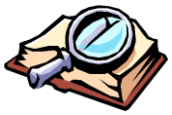

Ubica *en este mapa de Grecia los lugares anteriores teniendo en cuenta el símbolo que identifica a cada uno.*

personaje importante — monte
santuario — otros

5. ***Explica un monumento*** *de la Antigua Grecia. Puedes hacer un trabajo en cartulina, en power-point o como se te ocurra. Sé original.*

BY NC SA