MATHS

- ✓ *Utiliser les euros.*
- ✓ *Convertir des euros et des centimes.*

Les euros

Prénom : ……

Date : ……

1 Combien y a-t-il d'euros dans chaque porte-monnaie ?

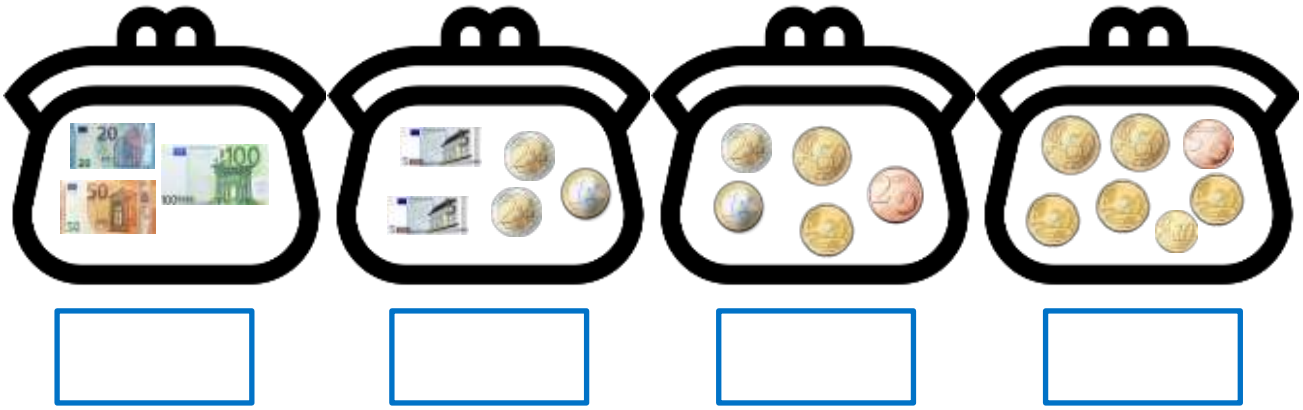

2 Combien faut-il de pièces pour faire 1 euro ?

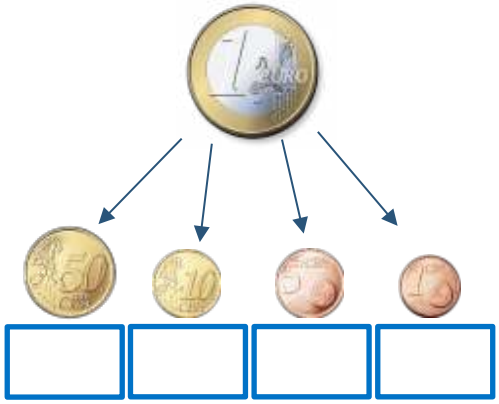

3 Complète les égalités.

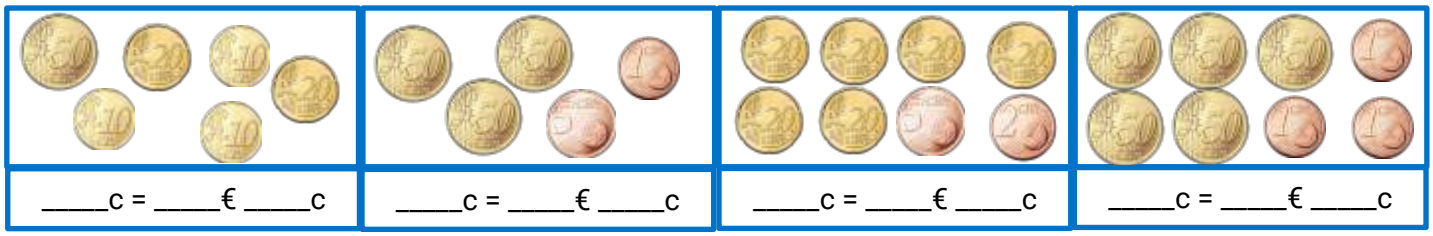

____c = ____€ ____c	____c = ____€ ____c	____c = ____€ ____c	____c = ____€ ____c

4 Convertis les sommes d'argent.

9 € = _____ c

600 c = _____ €

12 € = _____ c

657 c = _____ € _____ c

945 c = _____ € _____ c

7 € 76 c = _____ c