test jezelf

1 kleur het aantal.

> M: 1,2 en 3

5	●●●●● ○○○○○	9	○○○○○ ○○○○○
6	○○○○○ ○○○○○	4	○○○○○ ○○○○○

2 vul in.

hoeveel eieren tel je?

> M: 1 en 2

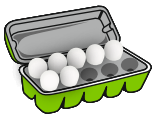

.....7..... eieren

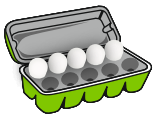

..... eieren

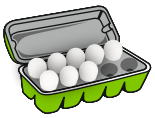

..... eieren

3 vul in.

tel verder en tel terug.

> M: 4, 5 en 6

1	2	3	
10	9		7

6	7			10
5		3		1

4 kleur het grootste getal.

> M: 7, 8 en 9

7	10
9	1

6	4
2	3

© Noordhoff Uitgevers bv

5 maak vast aan de getallenlijn.

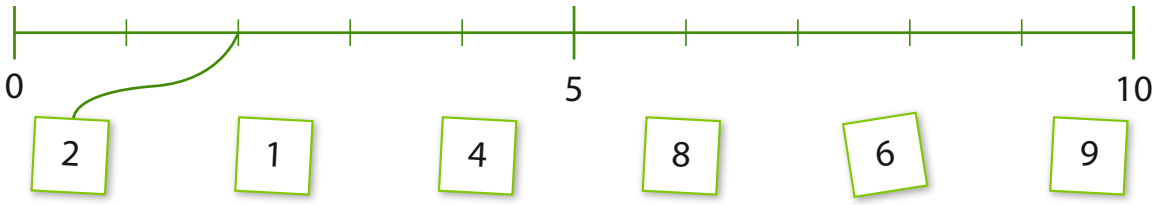

> M: 7 en 10

6 schrijf de som op.

tel op.

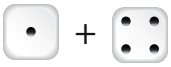 + ...1.... + ...4.... = ...5....

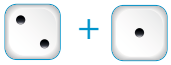 + ... + ... = ...

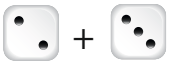 + ... + ... = ...

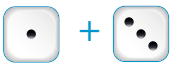 + ... + ... = ...

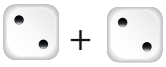 + ... + ... = ...

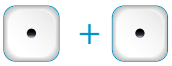 + ... + ... = ...

> M: 11 en 12

7 tel op.

1 + 3 = ...4....

2 + 2 = ...

3 + 0 = ...

3 + 1 = ...

1 + 4 = ...

4 + 1 = ...

> M: 12 en 13

8 tel op.

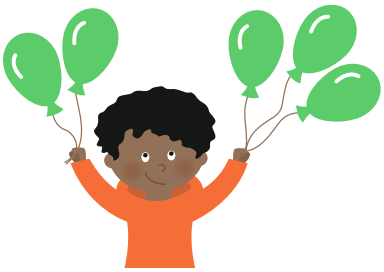

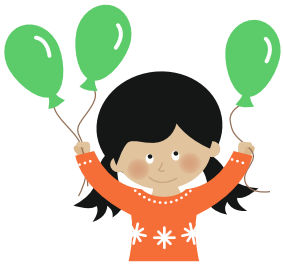

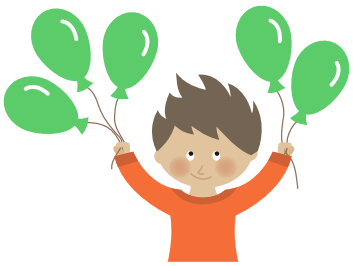

schrijf de som erbij.

....2.... + ...3.... = ...5....

..... + ... = ...

..... + ... = ...

> M: 11 en 12

© Noordhoff Uitgevers bv

9 schrijf de som op.

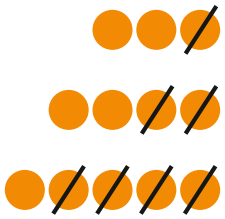

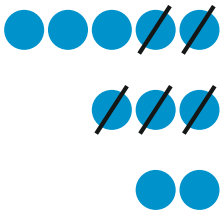

trek af.

3 – 1 = 2

..... – ..... = ...

..... – ..... = ...

..... – ..... = ...

..... – ..... = ...

..... – ..... = ...

> M: 14 en 15

10 trek af.

5 – 1 = 4

4 – 2 = ...

3 – 3 = ...

5 – 3 = ...

3 – 2 = ...

5 – 2 = ...

> M: 15 en 16

11 trek af.

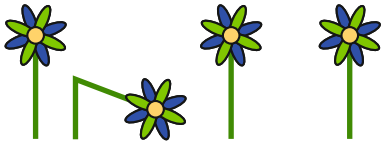

schrijf de som er bij.

4 – 1 = 3

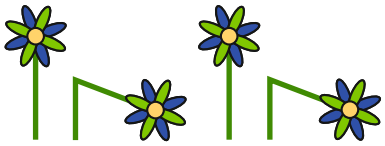

..... – ..... = ...

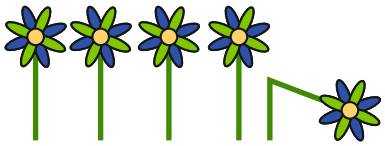

..... – ..... = ...

> M: 14 en 15

© Noordhoff Uitgevers bv