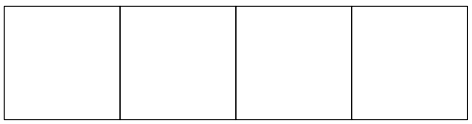

Fülle den Bruchteil aus!

$$\frac{3}{4}$$

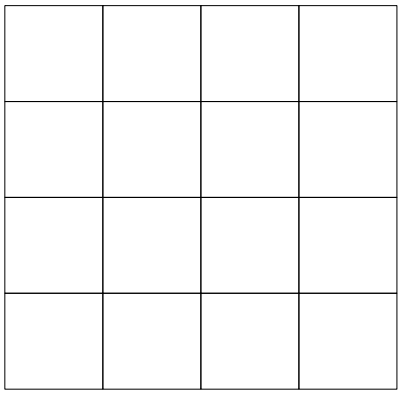

Fülle den Bruchteil aus!

$$\frac{7}{8}$$

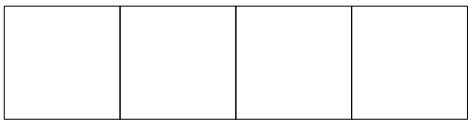

Fülle den Bruchteil aus!

$$\frac{1}{2}$$

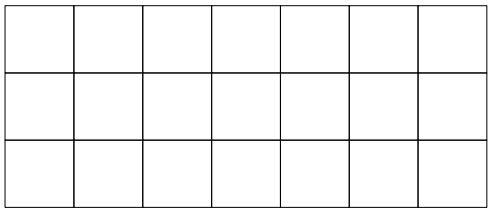

Fülle den Bruchteil aus!

$$\frac{7}{21}$$

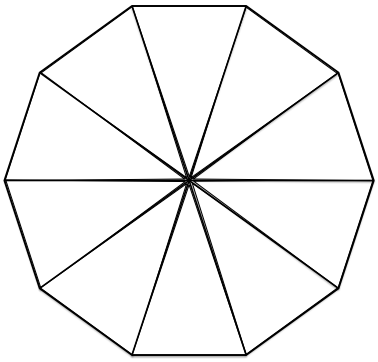

Fülle den Bruchteil aus!

$$\frac{2}{5}$$

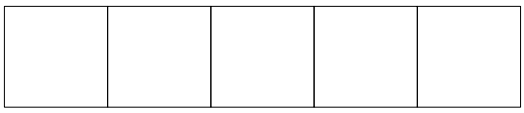

Fülle den Bruchteil aus!

$$\frac{4}{5}$$