Exercício 2

1.

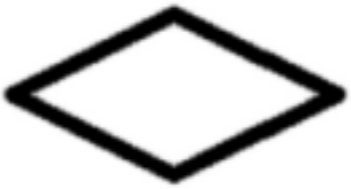

Em um fluxograma, o símbolo é utilizado para indicar o que?

Indica um ponto de tomada de decisão.

2. Em um fluxograma de Algoritmo, qual símbolo abaixo é utilizado para indicar a criação de um documento?

A. 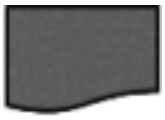 B. 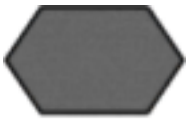 C. 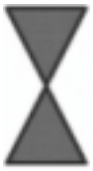 D. 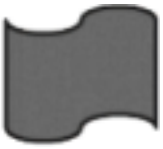

O símbolo A é para criação de documento.
O B indica preparação, o C indica agrupamento e o D indica “Fita papel perfurada”.

3.

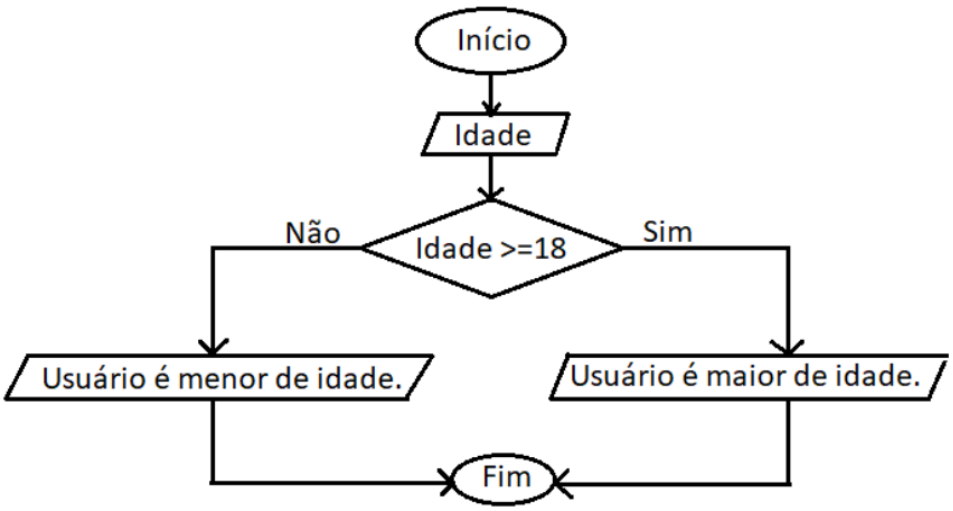

Faça um fluxograma que receba a idade de um usuário e diga se ele é maior de idade ou não

4.

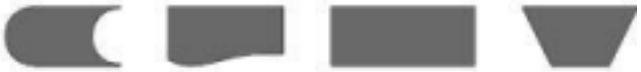

Comumente usados em fluxogramas representativos de sistemas, os símbolos abaixo correspondem, respectivamente, a dados armazenados, processo, documento e entrada manual?

Não, respectivamente eles são dados armazenados, documento, processo e operação manual.

5.

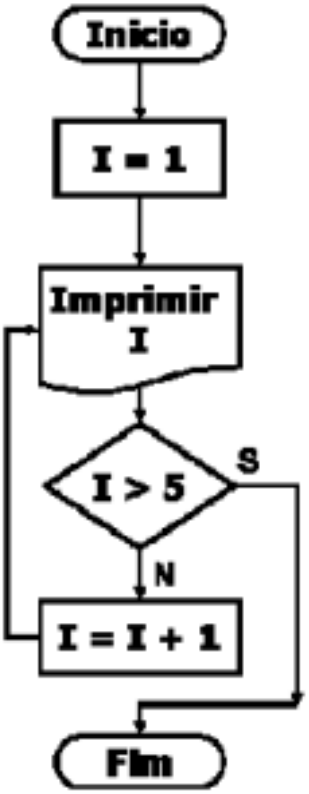

Considere o fluxograma abaixo.

Qual a faixa de valores da variável **I** que será impressa?

A. 1 a 5.
B. 1 a 6.
C. 2 a 5.
D. 2 a 6.
E. 1 a 7.

Letra B, irá imprimir de 1 a 6.

5.

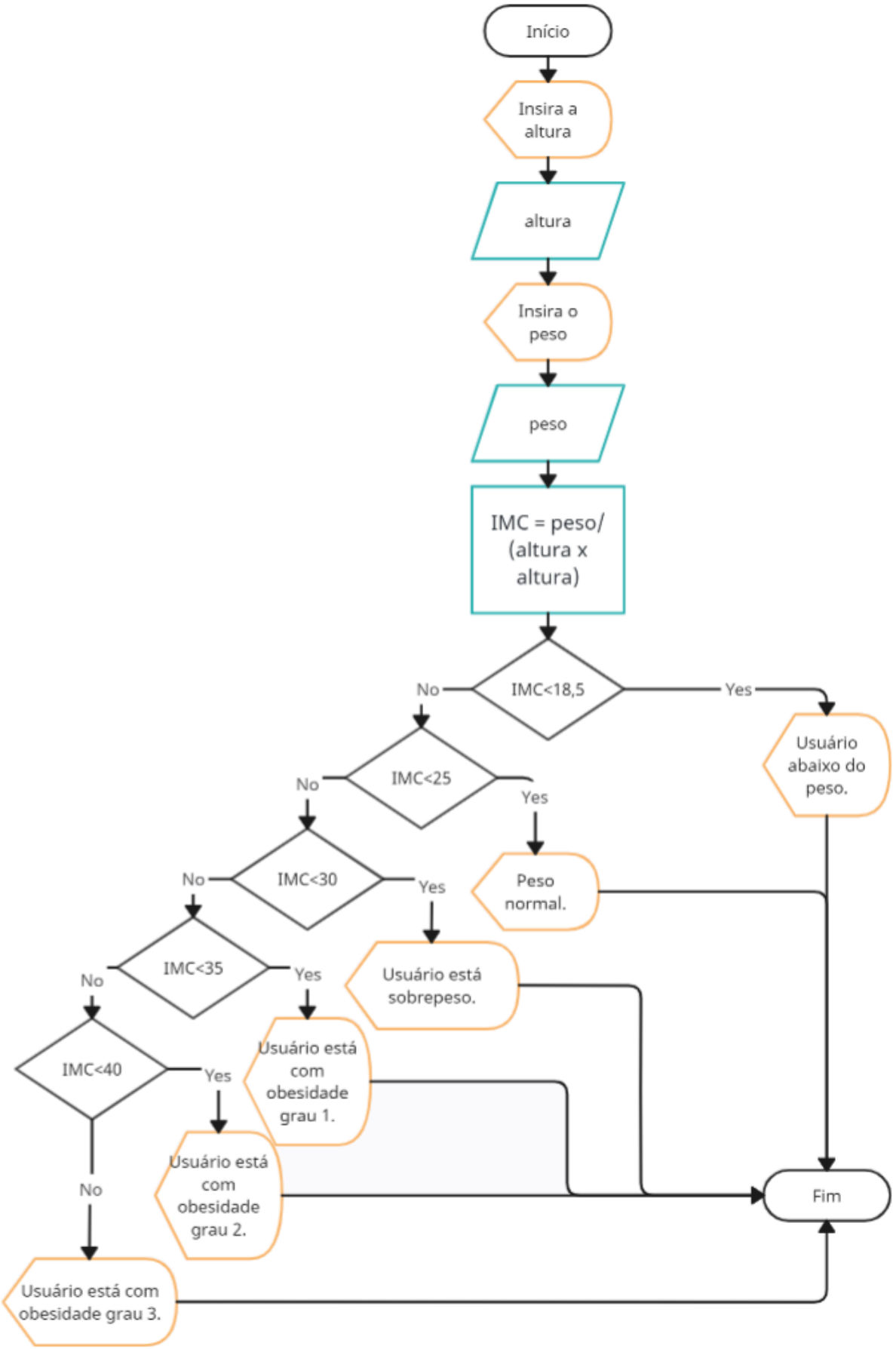

Crie um fluxograma que receba a altura e peso do usuário, calcule seu IMC e exiba sua classificação.
   OBS: Fórmula: IMC = peso/ (altura x altura), a classificação se encontra na imagem abaixo:

IMC	Interpretação
Menor que 18,5	Abaixo do peso
Entre 18,5 e menor que 25	Peso normal
Entre 25 e menor que 30	Sobrepeso
Entre 30 e menor que 35	Obesidade grau 1
Entre 35 e menor que 40	Obesidade grau 2
Maior ou igual a 40	Obesidade grau 3

Início
Insira a altura
altura
Insira o peso
peso
IMC = peso/ (altura x altura)
IMC<18,5
No
Yes
Usuário abaixo do peso.
IMC<25
No
Yes
Peso normal.
IMC<30
No
Yes
Usuário está sobrepeso.
IMC<35
No
Yes
Usuário está com obesidade grau 1.
IMC<40
Yes
Usuário está com obesidade grau 2.
No
Usuário está com obesidade grau 3.
Fim