画像問題

偶数番号の問題は画像を180度反転

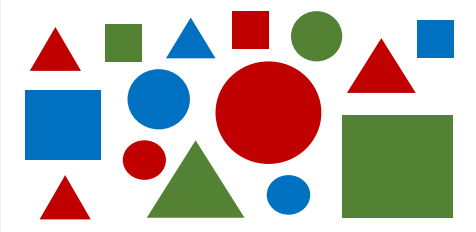

B-1

Q	四角はいくつ？
①	4
②	5
③	6
A	②

B-2

Q	三角はいくつ？
①	4
②	5
③	6
A	①

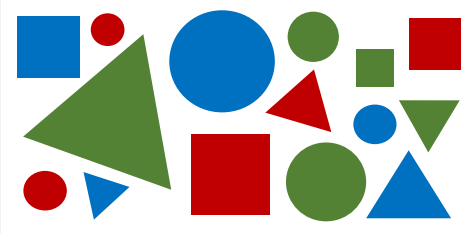

B-3

Q	三角はいくつ？
①	4
②	5
③	6
A	②

B-4

Q	四角はいくつ？
①	4
②	5
③	6
A	①

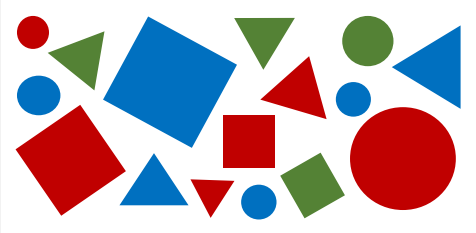

B-5

Q	四角はいくつ？
①	4
②	5
③	6
A	①

B-6

Q	丸はいくつ？
①	4
②	5
③	6
A	③

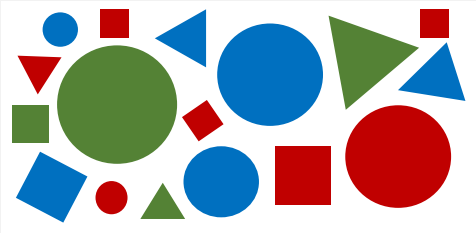

B-7

Q	丸はいくつ？
①	4
②	5
③	6
A	③

B-8

Q	三角はいくつ？
①	5
②	6
③	7
A	①

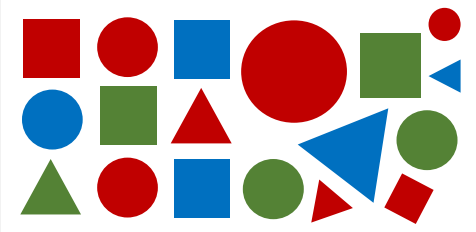

B-9

Q	四角はいくつ？
①	5
②	6
③	7
A	②

B-10

Q	丸はいくつ？
①	5
②	6
③	7
A	③

B-11

Q	
①	
②	
③	
A	

B-12

Q	
①	
②	
③	
A	

B-13

Q

①

②

③

A

B-14

Q

①

②

③

A

B-15

Q

①

②

③

A

B-16

Q

①

②

③

A

B-17

Q

①

②

③

A

B-18

Q

①

②

③

A

B-19

Q	
①	
②	
③	
A	

B-20

Q	
①	
②	
③	
A	