P.184-185

Étude de cas

Population et développement en Inde (1/2)

Compétence

Je connais et j'utilise le vocabulaire adapté

Introduction

L'Inde, pays émergent de 1,3 milliard d'habitants en 2015, sera bientôt le pays le plus peuplé au monde, devant la Chine. Nourrir la population, assurer le développement de tous les habitants, limiter les impacts sur l'environnement : les défis que pose la forte **croissance démographique** du pays sont nombreux.

Problématique

Comment la population indienne évolue-t-elle ?

Doc. 2- Une forte croissance démographique

Dans ce géant d'Asie qui a franchi la barre de 1,3 milliard d'habitants et qui devrait devenir l'État le plus peuplé de la planète autour de 2030, la moitié des habitants a moins de 25 ans. Malgré 50 ans de planification familiale marquée par l'accès à des méthodes contraceptives bon marché (pilule, préservatif, stérilisation), l'Inde est loin d'avoir stabilisé sa population. En un peu plus d'un siècle, les Indiens ont vu leur nombre multiplié par 5 sous l'effet des progrès de la médecine, du recul des épidémies et de la disparition des famines.

Olivier Tallès, *La Croix*, juillet 2015.

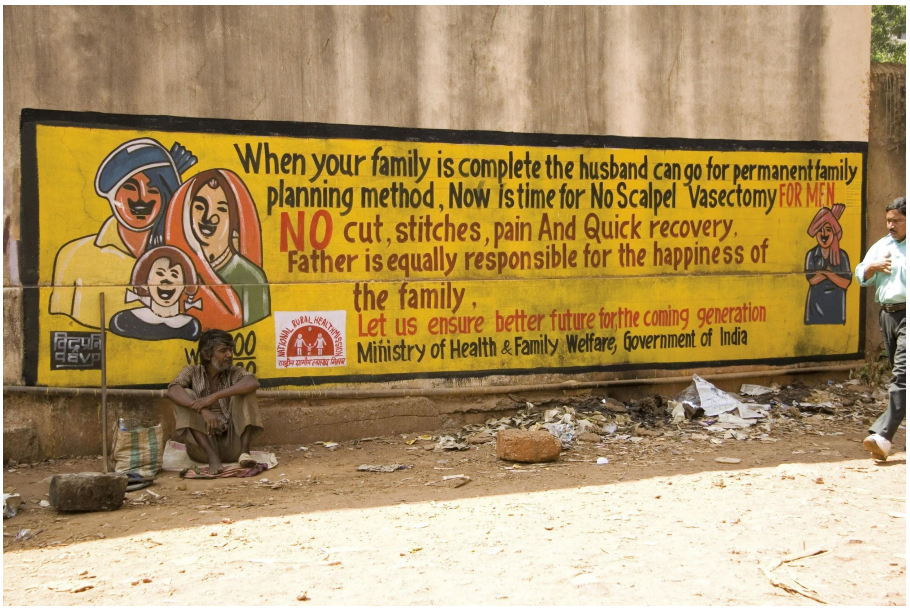

Cette affiche, diffusée par le Ministère de la Santé indien, invite les familles à adopter une méthode de contrôle des naissances.

Affiche du gouvernement pour le contrôle des naissances dans l'État de Goa (Inde).

Vocabulaire

- **La croissance démographique :** augmentation de la population.
- **La fécondité :** nombre moyen d'enfants par femme en âge de procréer.
- **La mortalité infantile :** décès d'enfants de moins de un an.

Doc. 3- Mumbai, métropole en forte croissance

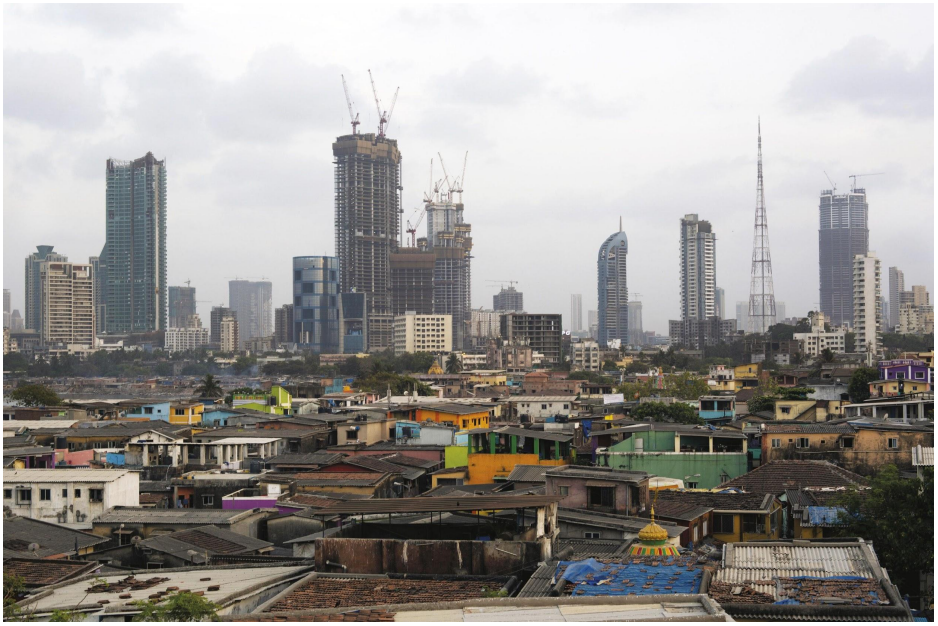

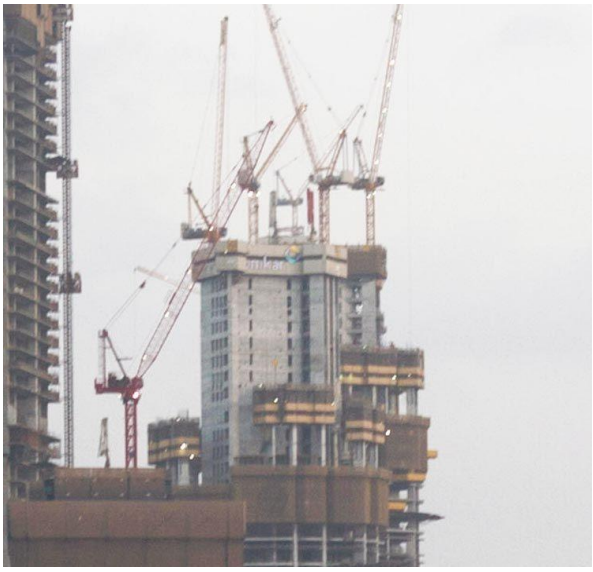

Appartements en construction destinés à une population très aisée.

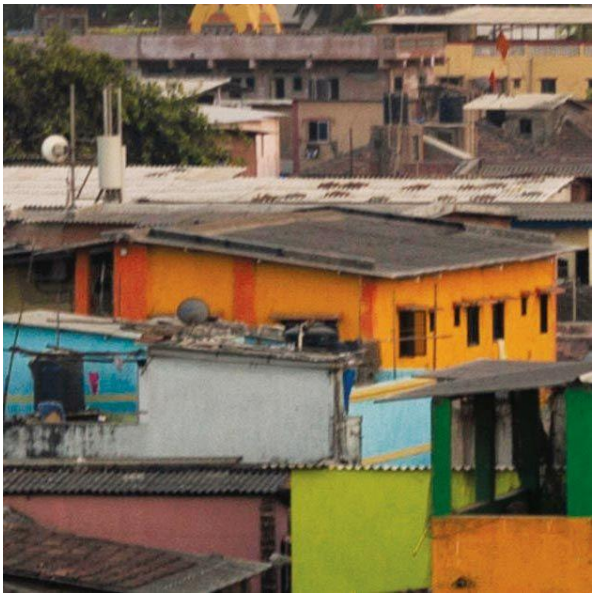

Immeubles anciens et bidonvilles accueillant les populations les plus pauvres.

Exercice 1

1- Doc. 1 (⇧) Décrivez l'évolution de la population indienne entre 1950 et 2015.

2- Doc. 1 et 2 (⇧) Relevez deux facteurs qui expliquent la forte croissance de la population en Inde.

3- Doc. 3 (⇧) Quels éléments du paysage montrent la forte croissance démographique ?

4- Doc. 4 (⇧) Où la fécondité est-elle la plus forte ? La plus faible ? Faites des hypothèses pour expliquer ces différences.

Doc. 4- La fécondité en Inde

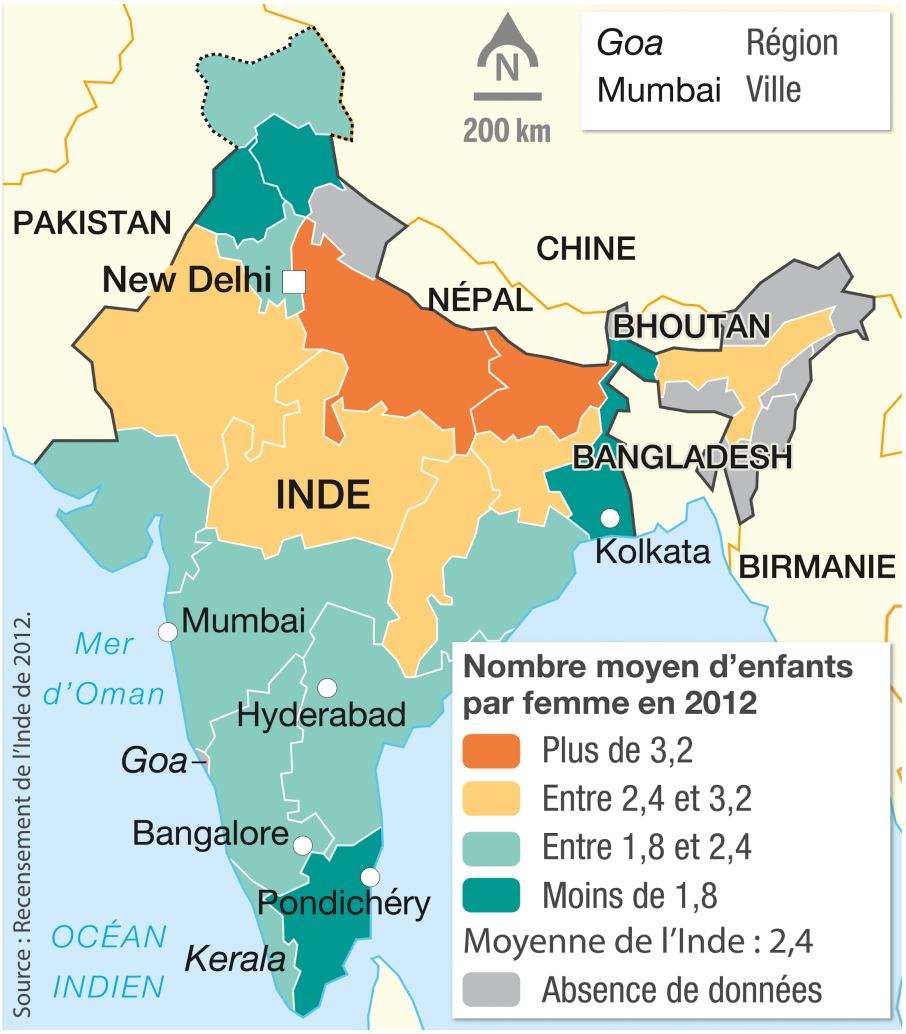

Dans certains États comme le Kerala, la faible **fécondité** s'explique en partie par la progression de l'instruction chez les femmes et les programmes de contraception. Dans les États très peuplés du Nord, le niveau d'instruction des femmes est moins élevé et la **mortalité infantile** est plus importante.