P.190-191

Mise en perspective

La croissance de la population mondiale et ses conséquences

Compétence

Je localise des grands repères et des lieux

Exercice 1

Je fais le bilan des études de cas

1- À l'aide de vos réponses aux études de cas, complétez le tableau suivant.

	Inde	Nigeria
Un chiffre sur la croissance démographique de 1950 à 2015		
Évolution prévue de 2015 à 2050		
Effets de la croissance démographique		

2- À quel type de croissance démographique correspond l'Inde ? Le Nigeria ?

Doc. 3 - Les trois grands types de croissance démographique

La natalité est très supérieure à la mortalité.	**La natalité est en baisse mais elle reste supérieure à la mortalité.**	**La natalité a diminué. Elle est égale ou inférieure à la mortalité.**
L'accroissement naturel (la natalité moins la mortalité) est fort.	L'accroissement naturel (la natalité moins la mortalité) est moyen.	L'accroissement naturel (la natalité moins la mortalité) est faible ou négatif.
La croissance démographique est forte.	**La croissance démographique est moyenne.**	**La croissance démographique est faible ou négative.**

Guide Doc. 1

Tourner

Guide Doc. 2

Tourner